بسم الله الرحمن الرحیم

مدارهای الکتریکی خودرو

پایهٔ یازدهم
دورهٔ دوم متوسطه
شاخهٔ : کاردانش
زمینهٔ : صنعت
گروه تحصیلی : مکانیک
رشته مهارتی : تعمیر موتور و برق خودرو
نام استاندارد مهارتی مبنا : برق خودرو درجهٔ (۲)
کد استاندارد متولی : ۵۵/۴۲/۲/۴ ـ ۸

عنوان و نام پدیدآور : مدارهای الکتریکی خودرو : شاخهٔ کاردانش، زمینهٔ صنعت، گروه تحصیلی مکانیک، زیرگروه عیب‌یابی و تعمیر [کتاب‌های درسی] : ۳۱۱۱۲۳/ برنامه‌ریزی محتوا و نظارت بر تألیف، دفتر تألیف کتاب‌های درسی فنی و حرفه‌ای و کاردانش؛ مؤلفان : داود نجف‌زاده نوبر، محمدتقی معینی، محمد حسن تولّا. وزارت آموزش و پرورش سازمان پژوهش و برنامه‌ریزی آموزشی.
مشخصات نشر : تهران : شرکت چاپ و نشر کتاب‌های درسی ایران، ۱۳۹۶
مشخصات ظاهری : ۲۸۷ ص. : مصور (رنگی).
شابک : ۶ـ۱۵۷۳ـ۰۵ـ ۹۶۴
وضعیت فهرست‌نویسی : فیپا
یادداشت : کتابنامه
موضوع و شناسهٔ افزوده : ۱ـ مدارهـای برقی. الف. نجف‌زاده نوبر، داود،۱۳۳۵ـ ب. معینی، محمدتقی،۱۳۳۶ـ ج. تولّا، محمد حسـن،۱۳۱۳ـ د. سازمان پژوهش و برنامه‌ریزی آموزشی. دفتر تألیف کتاب‌های‌درسی فنی و حرفه‌ای و کاردانش. هـ. ادارهٔ کلّ نظارت بر نشر و توزیع مواد آموزشی.
رده‌بندی دیویی : ۶۰۷/۶ک۳۷۳
شمارهٔ کتاب‌شناسی ملی : ۳۱۵۷۷۹۷

۱۳۹۶

وزارت آموزش و پرورش
سازمان پژوهش و برنامه‌ریزی آموزشی

نام کتاب : مدارهای الکتریکی خودرو ـ ۳۱۱۱۲۳

پدیدآورنده : سازمان پژوهش و برنامه‌ریزی آموزشی

مدیریت برنامه‌ریزی درسی و تألیف : دفتر تألیف کتاب‌های درسی فنی و حرفه‌ای وکاردانش

شناسه افزوده برنامه‌ریزی و تألیف : داود نجف‌زاده نوبر، محمدتقی معینی و محمدحسن تولّا (اعضای گروه تألیف) ـ محسن حاج سیف‌اللهی (ویراستار علمی و تخصصی) ـ ماهدخت عقیقی، حسین داودی (ویراستار زبانی و ادبی)

مدیریت آماده‌سازی هنری : ادارهٔ کلّ نظارت بر نشر و توزیع مواد آموزشی

شناسه افزوده آماده‌سازی : صغریٰ عابدی (صفحه‌آرا) ـ طاهره حسن‌زاده (طراح جلد) ـ مریم دهقان‌زاده (رسام) ـ استودیو عکاسی شرکت صنایع آموزشی (عکاس)

نشانی سازمان : تهران : خیابان ایرانشهر شمالی ـ ساختمان شمارهٔ ۴ آموزش و پرورش (شهیدموسوی)
تلفن : ۹ـ۸۸۸۳۱۱۶۱ ، دورنگار : ۸۸۳۰۹۲۶۶، کد پستی : ۱۵۸۴۷۴۷۳۵۹
وب‌گاه : www.chap.sch.ir و www.irtextbook.ir

ناشر : شرکت چاپ و نشر کتاب‌های درسی ایران : تهران ـ کیلومتر ۱۷ جادهٔ مخصوص کرج ـ خیابان ۶۱ (داروپخش)
تلفن : ۵ ـ ۴۴۹۸۵۱۶۱، دورنگار : ۴۴۹۸۵۱۶۰، صندوق پستی : ۱۳۹ـ ۳۷۵۱۵

چاپخانه : شرکت چاپ و نشر کتاب‌های درسی ایران «سهامی خاص»

سال انتشار و نوبت چاپ : چاپ اول ۱۳۹۶

کلیه حقوق مادی و معنوی این کتاب متعلق به سازمان پژوهش و برنامه‌ریزی آموزشی وزارت آموزش و پرورش است و هرگونه استفاده از کتاب و اجزای آن به‌صورت چاپی و الکترونیکی و ارائه در پایگاه‌های مجازی، نمایش، اقتباس، تلخیص، تبدیل، ترجمه، عکس‌برداری، نقاشی، تهیه فیلم و تکثیر به هر شکل و نوع بدون کسب مجوز ممنوع است و متخلفان تحت پیگرد قانونی قرار می‌گیرند.

شابک ۶-۱۵۷۳-۰۵-۹۶۴ ISBN 964-05-1573-6

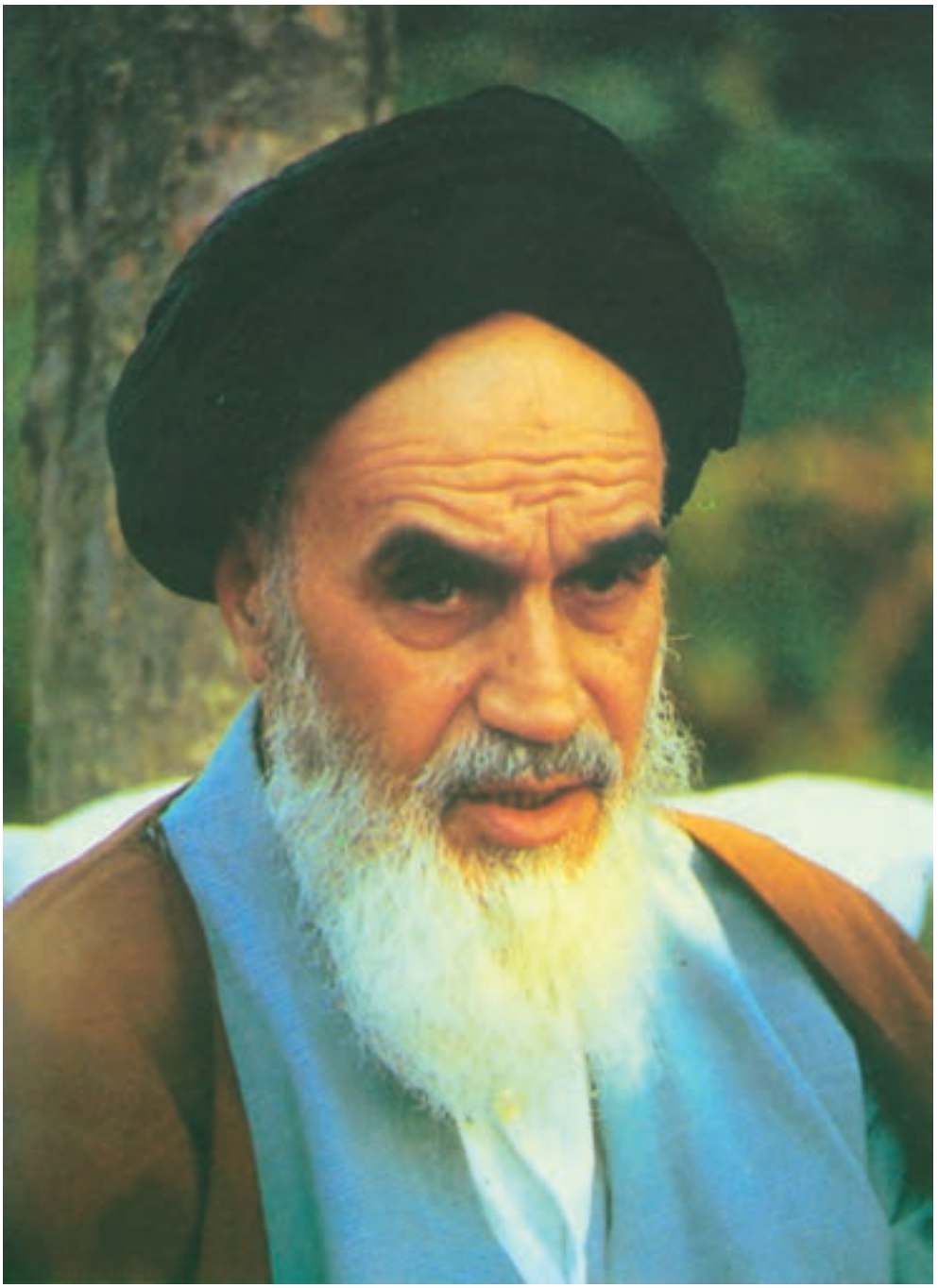

شما عزیزان کوشش کنید که از این وابستگی بیرون آیید و احتیاجات کشور خودتان را برآورده سازید، از نیروی انسانی ایمانی خودتان غافل نباشید و از اتّکای به اجانب بپرهیزید.

امام خمینی «قدّس سرّه الشّریف»

مقدمه ای بر چگونگی برنامه‌ریزی کتاب‌های پودمانی

برنامه‌ریزی تألیف «**پودمان‌های مهارت**» یا «**کتاب‌های تخصصی شاخه کاردانش**» بر مبنای استانداردهای «**مجموعه برنامه‌های درسی رشته‌های مهارتی شاخه کاردانش، مجموعه هشتم**» صورت گرفته است. براین اساس، ابتدا توانایی‌های هم‌خانواده (Power Harmonic) مورد مطالعه و بررسی قرارگرفته است. سپس مجموعه مهارت‌های هم‌خانواده به‌صورت واحدهای کار تحت عنوان (Unit) دسته‌بندی می‌شوند. در نهایت واحدهای کار هم‌خانواده با هم مجدداً دسته‌بندی شده و پودمان مهارتی (Module) را شکل می‌دهند.

دسته‌بندی «**توانایی‌ها**» و «**واحدهای کار**» توسط کمیسیون‌های تخصصی با یک نگرش علمی انجام شده است به گونه‌ای که یک سیستم پویا بر برنامه‌ریزی و تألیف پودمان‌های مهارت نظارت دائمی دارد.

با روش مذکور یک «پودمان» به‌عنوان کتاب درسی مورد تأیید وزارت آموزش و پرورش در «شاخه کاردانش» چاپ‌سپاری می‌شود.

به‌طور کلی هر استاندارد مهارت به تعدادی پودمان مهارت (M_1 و M_2 و ...) و هر پودمان نیز به تعدادی واحد کار (U_1 و U_2 و...) هر واحد کار نیز به تعدادی توانایی (P_1 و P_2 و ...) تقسیم می‌شوند. به‌طوری که هنرجویان در پایان آموزش واحدهای کار (مجموع توانایی‌های استاندارد مربوطه) و کلیه پودمان‌های هر استاندارد، تسلط و مهارت کافی در بخش نظری و علمی را به‌گونه‌ای کسب خواهند نمود که آمادگی کامل را برای شرکت در آزمون جامع نهایی جهت دریافت گواهینامه مهارت به‌دست آورند.

بدیهی است هنرآموزان و هنرجویان ارجمند شاخه کاردانش و کلیه عزیزانی که در امر توسعه آموزش‌های مهارتی فعالیت دارند، می‌توانند ما را در غنای کیفی پودمان‌ها که برای توسعه آموزش‌های مهارتی تدوین شده است رهنمون و یاور باشند.

سازمان پژوهش و برنامه‌ریزی آموزشی
دفتر تألیف کتاب‌های درسی
فنی و حرفه‌ای و کاردانش

مقدمه

پودمان حاضر در مورد نصب، پیاده کردن و سیم‌کشی مدار الکتریکی (نشان‌دهنده‌های درجه‌ی آب، بنزین و روغن، برف پاک‌کن و شیشه‌شوی، شیشه‌گرم‌کن، دستگاه‌های صوتی خودرو، آنتن الکتریکی، ساعت، بوق، پمپ‌بنزین الکتریکی، کویل، دلکو، سوئیچ جرقه، سرعت‌سنج و دورسنج و گرم‌کن موتور دیزل) و روش عیب‌یابی و رفع عیب آن‌ها، منطبق بر اهداف آموزشی شاخه‌ی کاردانش بر مبنای توانایی‌های شماره‌ی : ۱۷ـ۱۸ـ۲۱ـ۲۲ـ۲۳ـ۲۴ـ۲۵ـ۲۶ـ۳۰ـ۳۱ـ۳۲ـ۳۳ و ۳۵ استاندارد مهارت و آموزش «تعمیر کار برق خودرو درجه‌ی ۲» به شماره‌ی کد بین‌المللی ۵۵/۴۲/۲/۱ ـ ۸ سال ۱۳۸۴ رشته‌ی اتومکانیک سازمان آموزش فنی و حرفه‌ای کشور تألیف شده است. این مجموعه می‌تواند، علاوه بر هنرجویان شاخه‌ی کاردانش، برای سایر علاقه‌مندانی که فعالیت‌های آن‌ها به سیستم الکتریکی خودرو مربوط است، مفید واقع شود. پرسش‌های پیش‌آزمون، به‌منظور ایجاد انگیزه و علاقه‌مندی و فراهم نمودن بستر مناسبی برای یادگیری، هم‌چنین سؤالات آزمون پایانی، برای ارزیابی آموخته‌های مخاطبین، طراحی و در ابتدا و انتهای هر واحد کار آورده شده است. بدیهی است اظهارات و رهنمودهای صاحب‌نظرانی که در امر توسعه‌ی آموزش‌های مهارتی فعالیت دارند، چراغ راه مؤلفان خواهد بود.

با تشکر ــ مؤلفان

فهرست

عنوان

واحد کار اوّل ۱
پیش‌آزمون (۱) ۲
۱ـ۱ـ نشان‌دهنده‌ها ۴
۲ـ۱ـ نشان‌دهنده‌ی درجه‌ی حرارت آب موتور ۴
۱ـ۲ـ ۱ـ نشان‌دهنده‌ی درجه‌ی آب دو بوبینه ۶
۲ـ۲ـ۱ـ نشان‌دهنده‌ی درجه ی آب بی‌متالی ۶
۳ـ۱ـ رگلاتور تنظیم ولتاژ ۷
۴ـ۱ـ نشان‌دهنده‌ی درجه بنزین (سوخت نما) ۸
۱ـ۴ـ۱ـ نشان دهنده‌ی درجه‌ی بنزین دو بوبینه ۹
۲ـ۴ـ۱ـ نشان‌دهنده‌ی درجه‌ی بنزین بی‌متالی ۱۱
۵ـ۱ـ نشان دهنده‌ی فشار روغن ۱۲
۱ـ۵ـ۱ـ نشان‌دهنده‌ی فشار روغن دو بوبینه ۱۳
۲ـ۵ـ۱ـ نشان‌دهنده‌ی فشار روغن بی‌متالی ۱۴
۳ـ۵ـ۱ـ نشان‌دهنده‌ی فشار روغن نوع انبساطی ۱۴
۶ـ۱ـ دستورالعمل پیاده و سوار کردن نشان‌دهنده‌ی درجه‌ی آب، بنزین و فشار روغن ۱۵
۷ـ۱ـ دستورالعمل پیاده و سوار کردن شمع آب، شمع روغن و واحد درجه‌ی باک ۲۱
۸ـ۱ـ مدار الکتریکی نشان‌دهنده‌ها ۲۵
۹ـ۱ـ دستورالعمل سیم کشی مدار نشان‌دهنده‌ها ۲۵
۱۰ـ۱ـ عیب‌یابی مدار نشان‌دهنده‌ها ۲۶
۱۱ـ۱ـ دستورالعمل آزمایش واحد درجه‌ی باک ۲۸
آزمون پایانی (۱) ۳۳

واحد کار دوم ۳۵
پیش‌آزمون (۲) ۳۶
۱ـ۲ـ آشنایی با برف‌پاک‌کن، انواع و کاربرد آن ۳۷
۲ـ۲ـ ساختمان سیستم برف‌پاک‌کن ۳۸
۱ ـ۲ـ۲ـ تیغه‌ی برف‌پاک‌کن ۳۸
۲ـ۲ـ۲ـ موتور برف‌پاک‌کن و اهرم‌بندی آن ۳۹
۳ـ۲ـ۲ـ مدار شیشه‌شوی ۴۰
۳ـ۲ـ طرز کار موتور برف پاک‌کن دو سرعتی ۴۱
۴ـ۲ـ دستورالعمل پیاده و سوار کردن برف‌پاک‌کن‌ها و شیشه‌شوی ۴۲

۵ـ۲ـ مدار تایمر برف‌پاک‌کن و جدول رنگ سیم‌ها ۵۳
۶ـ۲ـ دستورالعمل پیاده و سوار کردن سیستم برف‌پاک‌کن شیشه جلو و عقب خودرو ۵۵
۷ـ۲ـ تنظیم محل توقف تیغه‌های برف‌پاک‌کن ۵۶
۸ـ۲ـ عیب‌یابی برف‌پاک‌کن تایمردار و شیشه‌شوی ۵۸
۹ـ۲ـ دستورالعمل سیم‌کشی مدار برف‌پاک‌کن و شیشه‌شوی ۶۲
آزمون پایانی (۲) ۶۴

واحد کار سوم **۶۶**
پیش آزمون (۳) ۶۷
۱ـ۳ـ آشنایی با شیشه‌گرم‌کن و المنت‌های حرارتی ۶۸
۲ـ۳ـ مدار الکتریکی شیشه گرم‌کن ۶۸
۳ـ۳ـ دستورالعمل نصب، سیم‌کشی و راه‌اندازی شیشه‌ی گرم‌کن خودرو ۷۰
۴ـ۳ـ دستورالعمل عیب‌یابی و تعمیر گرم‌کن شیشه ی عقب ۷۱
۵ـ۳ـ سیم‌کشی مدار الکتریکی گرم‌کن شیشه‌ی عقب ۷۸
آزمون پایانی (۳) ۷۹

واحد کار چهارم **۸۱**
پیش آزمون (۴) ۸۲
۱ـ۴ـ سیستم صوتی خودرو ۸۴
۲ـ۴ـ انواع سیستم‌های صوتی خودرو ۸۵
۱ـ۲ـ۴ـ رادیوپخش صوت ۸۵
۲ـ۲ـ۴ـ رادیوپخش سی‌دی (CD) ۸۵
۳ـ۲ـ۴ـ پخش دی‌وی‌دی (DVD) ۸۵
۳ـ۴ـ بلندگوهای سیستم صوتی ۸۸
۴ـ۴ـ مدار الکتریکی رادیو پخش صوت ۹۰
۵ ـ۴ـ دستورالعمل پیاده و سوار کردن سیستم صوتی خودرو، سیم‌کشی و عیب‌یابی مدار آن ۹۰
۶ـ۴ـ پارازیت‌گیر (متوقف‌کننده‌ی نویز) ۱۰۰
آزمون پایانی (۴) ۱۰۲

واحد کار پنجم **۱۰۴**
پیش آزمون (۵) ۱۰۵
۱ـ۵ ـ آشنایی با آنتن خودرو؛ انواع و کاربرد آن ۱۰۷
۲ـ۵ ـ راه‌اندازی آنتن الکتریکی ۱۱۰
۳ـ۵ـ مدار الکتریکی آنتن ۱۱۳

۴ـ۵ـ دستورالعمل پیاده و سوار کردن آنتن الکتریکی ۱۱۳
۵ـ۵ـ عیب‌یابی و تعمیر آنتن الکتریکی ۱۱۵
۶ـ۵ـ دستورالعمل سیم‌کشی مدار الکتریکی آنتن ۱۱۸
۷ـ۵ـ عیب‌یابی مدار الکتریکی آنتن..... ۱۲۰
آزمون پایانی (۵) ۱۲۴

واحد کار ششم ۱۲۶
پیش آزمون (۶) ۱۲۷
۱ـ۶ـ آشنایی با ساعت خودروها و انواع آن ۱۲۸
۲ـ۶ـ مدار الکتریکی ساعت خودرو ۱۲۹
۳ـ۶ـ دستورالعمل پیاده، نصب کردن و آزمایش ساعت الکتریکی خودرو..... ۱۳۰
۴ـ۶ـ دستورالعمل سیم‌کشی مدار ساعت الکتریکی خودرو ۱۳۴
آزمون پایانی (۶) ۱۳۶

واحد کار هفتم ۱۳۷
پیش آزمون (۷) ۱۳۸
۱ـ۷ـ بوق ۱۳۹
۲ـ۷ـ انواع بوق و کاربرد آن‌ها ۱۳۹
۳ـ۷ـ رله یا آفتامات بوق ۱۴۲
۴ـ۷ـ شستی بوق ۱۴۳
۵ـ۷ـ نقشه‌ی مدار الکتریکی بوق ۱۴۴
۶ ـ۷ـ دستورالعمل پیاده و سوار کردن و راه‌اندازی بوق ۱۴۵
۷ـ۷ـ اصول نصب بوق ۱۴۶
۸ـ۷ـ دستورالعمل سیم‌کشی و آزمایش و عیب‌یابی مدار بوق ۱۴۹
آزمون پایانی (۷) ۱۵۷

واحد کار هشتم..... ۱۵۹
پیش آزمون (۸) ۱۶۰
۱ـ۸ـ پمپ بنزین الکتریکی، انواع و کاربرد آن ۱۶۱
۲ـ۸ـ ساختمان و طرز کار پمپ بنزین الکتریکی..... ۱۶۲
۳ـ۸ـ مدار الکتریکی پمپ بنزین ۱۶۵
۴ـ۸ـ ساختمان و اصول کار پمپ بنزین الکتریکی دیافراگمی..... ۱۶۶
۵ـ۸ـ دستورالعمل پیاده و سوار کردن پمپ بنزین الکتریکی ۱۶۷
۶ـ۸ـ دستورالعمل سیم‌کشی مدار پمپ بنزین الکتریکی ۱۷۵

۷ـ۸ـ دستورالعمل آزمایش و عیب‌یابی مدار الکتریکی پمپ‌بنزین ۱۷۶
آزمون پایانی (۸) ۱۷۸

واحد کار نهم ۱۸۰
پیش آزمون (۹) ۱۸۱
۱ـ۹ـ کویل ۱۸۳
۲ـ۹ـ ساختمان کویل ۱۸۴
۱ـ۲ـ۹ـ بدنه یا پوسته ۱۸۴
۲ـ۲ـ۹ـ هسته‌ی کویل ۱۸۵
۳ـ۲ـ۹ـ سیم‌پیچ‌های اولیه و ثانویه‌ی کویل ۱۸۵
۴ـ۲ـ۹ـ مقاومت کویل ۱۸۵
۳ـ۹ـ ترمینال‌های کویل ۱۸۶
۴ـ۹ـ طرز کار کویل ۱۸۶
۵ـ۹ـ پلاریته‌ی کویل ۱۸۷
۶ـ۹ـ دستورالعمل آزمایش کویل به وسیله‌ی اهم‌متر ۱۸۹
۷ـ۹ـ دستورالعمل آزمایش کویل به وسیله‌ی لامپ آزمایش ۱۹۰
۸ـ۹ـ دستورالعمل پیاده و سوارکردن کویل ۱۹۲
۹ـ۹ـ اصول نگه‌داری از کویل ۱۹۴
آزمون پایانی (۹) ۱۹۶

واحد کار دهم ۱۹۹
پیش آزمون (۱۰) ۲۰۰
۱ـ۱۰ـ دلکو ۲۰۴
۲ـ۱۰ـ ساختمان دلکو ۲۰۵
۱ـ۲ـ۱۰ـ درِ دلکو ۲۰۵
۲ـ۲ـ۱۰ـ چکش برق ۲۰۵
۳ـ۲ـ۱۰ـ پلاتین ۲۰۶
۴ـ۲ـ۱۰ـ خازن دلکو ۲۰۸
۵ـ۲ـ۱۰ـ صفحه‌های دلکو ۲۰۹
۶ـ۲ـ۱۰ـ بادامک میل دلکو ۲۱۱
۳ـ۱۰ـ مکانیزم آوانس وزنه‌ای دلکو ۲۱۱
۴ـ۱۰ـ مکانیزم آوانس خلئی دلکو ۲۱۲
۵ـ۱۰ـ دستورالعمل پیاده و سوارکردن دلکو از روی خودرو و تعویض پلاتین و خازن ۲۱۵
۶ـ۱۰ـ دلکوهای الکترونیکی ۲۲۵

آزمون پایانی (۱۰) ۲۳۰

واحد کار یازدهم ۲۳۳
پیش آزمون (۱۱) ۲۳۴
۱ـ۱۱ـ آشنایی با سوئیچ موتور ۲۳۵
۲ـ۱۱ـ ساختمان سوئیچ موتور ۲۳۶
۳ـ۱۱ـ دستورالعمل پیاده و سوار کردن و عیب‌یابی سوئیچ اصلی موتور (سوئیچ جرقه) ۲۳۷
۴ـ۱۱ـ دستورالعمل آزمایش و عیب‌یابی سوئیچ اصلی موتور ۲۳۸
آزمون پایانی (۱۱) ۲۴۵

واحد کار دوازدهم ۲۴۷
پیش آزمون (۱۲) ۲۴۸
۱ـ۱۲ـ آشنایی با سرعت‌سنج خودرو ۲۵۰
۲ـ۱۲ـ ساختمان و طرز کار سرعت‌سنج ۲۵۲
۳ـ۱۲ـ ساختمان و مکانیزم کار کیلومترشمار ۲۵۳
۴ـ۱۲ـ دستورالعمل پیاده و سوار کردن چرخ‌دنده‌ی کیلومترشمار ۲۵۵
۵ـ۱۲ـ مدار اخطار و سرعت‌سنج ۲۵۶
۶ـ۱۲ـ دورسنج موتور ۲۵۷
۷ـ۱۲ـ دستگاه دورسنج ۲۵۸
۸ـ۱۲ـ عوامل مؤثر بر دور موتور ۲۵۹
۹ـ۱۲ـ دستورالعمل اندازه‌گیری دور آرام موتور ۲۶۰
۱۰ـ۱۲ـ دستورالعمل پیاده و سوار کردن سرعت‌سنج و دورسنج خودرو و
عیب‌یابی و رفع عیب آن‌ها ۲۶۱
آزمون پایانی (۱۲) ۲۷۰

واحد کار سیزدهم ۲۷۲
پیش آزمون (۱۳) ۲۷۳
۱ـ۱۳ـ شمع گرم‌کن موتور دیزل ۲۷۴
۲ـ۱۳ـ ساختمان شمع گرم‌کن، انواع و طرز کار آن ۲۷۴
۳ـ۱۳ـ دستورالعمل پیاده و سوار کردن، آزمایش و عیب‌یابی شمع گرم‌کن ۲۷۵

منابع و مآخذ ۲۸۷

هدف کلی پودمان

پیاده و سوار کردن، سیم‌کشی، آزمایش و عیب‌یابی مدار الکتریکی نشان‌دهنده‌های : درجه‌ی آب، درجه‌ی بنزین و فشارسنج روغن، برف‌پاک‌کن و شیشه‌شوی، شیشه گرم‌کن، دستگاه‌های صوتی، آنتن الکتریکی، ساعت، بوق، پمپ بنزین برقی، کویل، دلکو، سوئیچ جرقه، سرعت‌سنج و دورسنج خودروهای سواری و گرم‌کن موتور دیزل

شماره‌ی واحد کار	شماره‌ی توانایی	عنوان توانایی	ساعت		
			نظری	عملی	جمع
۱	۱۷	توانایی سیم‌کشی مدار نشان‌دهنده‌های درجه‌ی آب، درجه‌ی بنزین و فشارسنج روغن موتور خودرو	۴	۱۲	۱۶
۲	۱۸	توانایی نصب و پیاده کردن و سیم‌کشی مدار برف‌پاک‌کن و شیشه‌شوی	۲	۱۰	۱۲
۳	۱۹	توانایی نصب، پیاده کردن المنت حرارتی و سیم‌کشی مدار شیشه گرم‌کن خودروها	۱	۳	۴
۴	۲۲	توانایی نصب، پیاده‌کردن و سیم‌کشی مدار دستگاه‌های صوتی خودرو	۲	۶	۸
۵	۲۳	توانایی نصب، پیاده‌کردن و سیم کشی مدار آنتن برقی خودروها	۱	۳	۴
۶	۲۴	توانایی نصب، پیاده‌کردن و سیم‌کشی مدار الکتریکی ساعت خودرو	۱	۳	۴
۷	۲۵	توانایی پیاده و نصب و سیم‌کشی بوق خودروها	۱	۳	۴
۸	۲۶	توانایی سیم‌کشی مدار پمپ بنزین برقی	۲	۶	۸
۹	۳۰	توانایی پیاده و سوار کردن کویل خودروها	۱	۳	۴
۱۰	۳۱	توانایی پیاده و سوار کردن و عیب‌یابی انواع دلکو خودروها	۴	۱۲	۱۶
۱۱	۳۲	توانایی پیاده و سوار کردن، عیب‌یابی و رفع عیوب سوییچ خودرو	۲	۶	۸
۱۲	۳۳	توانایی پیاده و سوار کردن، آزمایش و عیب‌یابی سرعت‌سنج و دورسنج خودروها	۲	۶	۸
۱۳	۳۵	توانایی آزمایش و تعویض گرم‌کن موتور دیزل	۱	۳	۴
جمع کل			۲۴	۷۶	۱۰۰

همکاران محترم و دانش‌آموزان عزیز :

پیشنهادات و نظرات خود را دربارهٔ محتوای این کتاب به نشانی تهران ـ صندوق پستی شمارهٔ ۴۸۷۴/۱۵ دفتر تألیف کتاب‌های درسی فنی و حرفه‌ای و کاردانش، ارسال فرمایند.

پیام‌نگار (ایمیل) **info@tvoccd.sch.ir**

وب‌گاه (وب سایت) **www.tvoccd.sch.ir**

محتوای این کتاب در سال تحصیلی ۸۷-۱۳۸۶ توسط آقای داود نجف‌زاده نوبر بازسازی و اصلاح شده است.

واحد کار اوّل

توانایی سیم‌کشی مدار نشان‌دهنده‌های درجه‌ی آب، درجه بنزین و فشارسنج روغن موتور خودرو

هدف کلی

سیم‌کشی مدارهای درجه‌ی آب، درجه‌ی بنزین، درجه‌ی روغن

هدف‌های رفتاری: فراگیرنده پس از آموزش این واحد کار قادر خواهد بود:

۱ــ انواع نشان‌دهنده‌های مورد استفاده در خودرو را نام ببرد.
۲ــ ساختمان و اصول کار نشان‌دهنده‌ی دمای آب را توضیح دهد.
۳ــ ساختمان و اصول کار نشان‌دهنده‌ی درجه‌ی بنزین را توضیح دهد.
۴ــ ساختمان و اصول کار نشان‌دهنده‌ی درجه‌ی فشار روغن را توضیح دهد.
۵ــ وظیفه‌ی رگلاتور کنترل ولتاژ درجه‌ی آب و درجه بنزین را توضیح دهد.
۶ــ اصول کار نشان‌دهنده‌ی انواع انبساطی را توضیح دهد.
۷ــ شمع آب را توضیح دهد.
۸ــ شمع روغن را توضیح دهد.
۹ــ واحد باک (مجموعه‌ی شناور) را توضیح دهد.
۱۰ــ مدار الکتریکی نشان‌دهنده‌های آب و بنزین و فشار روغن را سیم‌کشی کند.
۱۱ــ نشان‌دهنده‌های درجه‌ی آب و فشار روغن و درجه‌ی بنزین را پیاده و سوار کند.
۱۲ــ شمع آب، شمع روغن و واحد باک را پیاده و سوار کند.
۱۳ــ مدار الکتریکی نشان‌دهنده‌های آب و بنزین و فشار روغن را آزمایش و عیب‌یابی کند.

ساعات آموزش		
نظری	عملی	جمع
۴	۱۲	۱۶

پیش‌آزمون (۱)

۱ــ نشان‌دهنده‌های درجه‌ی آب و بنزین و فشار روغن به چه منظوری طراحی و در خودروها نصب می‌شوند؟

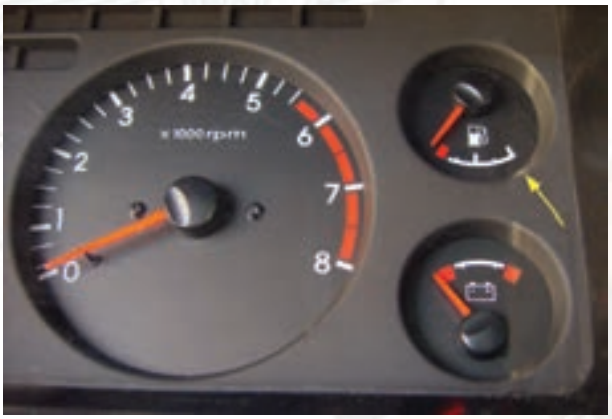

۲ــ فلش کدام گزینه را نشان می‌دهد؟

الف ــ درجه‌ی آب　　ب ــ درجه‌ی شارژ

ج ــ درجه‌ی بنزین　　د ــ درجه‌ی فشار روغن

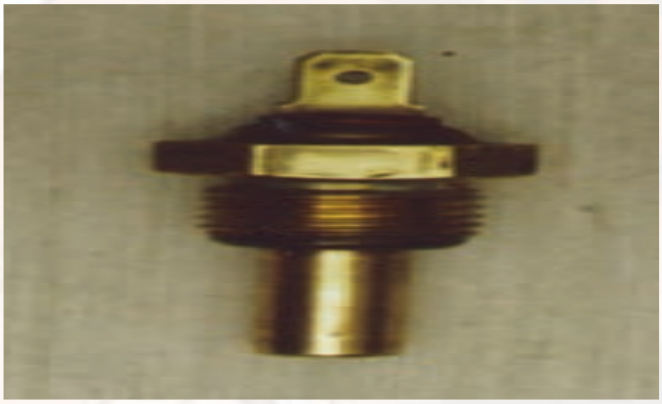

۳ــ نام قطعه‌ی نشان داده شده در شکل کدام است؟

الف ــ شمع آب

ب ــ درجه‌ی آب

ج ــ شمع روغن

د ــ درجه‌ی روغن

۴ــ قبل از شروع به‌کار با سیستم‌های الکتریکی خودرو ابتدا باید :

الف ــ سوییچ اصلی را در حالت خاموش قرار داد.

ب ــ ابزار مورد نیاز را آماده کرد.

ج ــ مدار آتش‌گیر را از محیط کار دور کرد.

د ــ اتصال قطب منفی باتری را جدا کرد.

۵ــ قطعه‌های شماره‌ی (۱)، (۲) و (۳) نشان داده شده در شکل را نام ببرید.

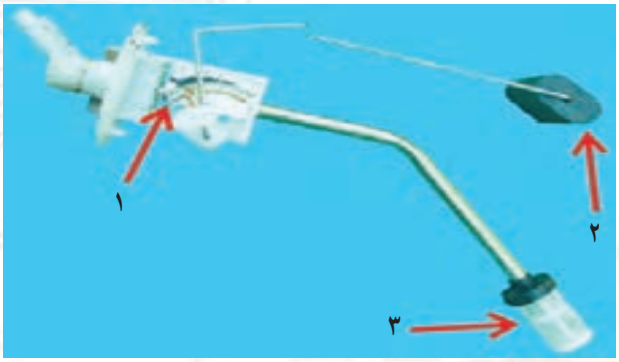

۶ــ شمع روغن در کدام قسمت نصب می‌شود؟

الف ــ روی پنل جلوی راننده (صفحه‌ی داشبورد)

ب ــ روی بلوکه‌ی سیلندر در مدار روغن‌کاری

ج ــ سرسیلندر موتور

د ــ روی محفظه‌ی ترموستات

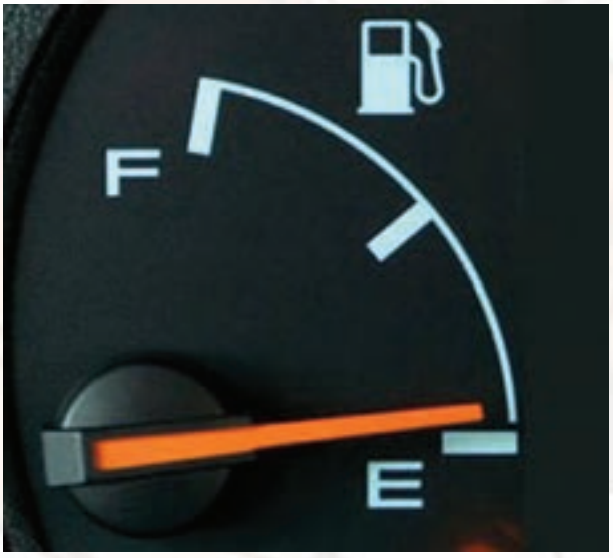

۷ــ نشان‌دهنده‌ی شکل مقابل چه وضعیتی را نشان می‌دهد؟ توضیح دهید.

۱ــ۱ــ نشان‌دهنده‌ها

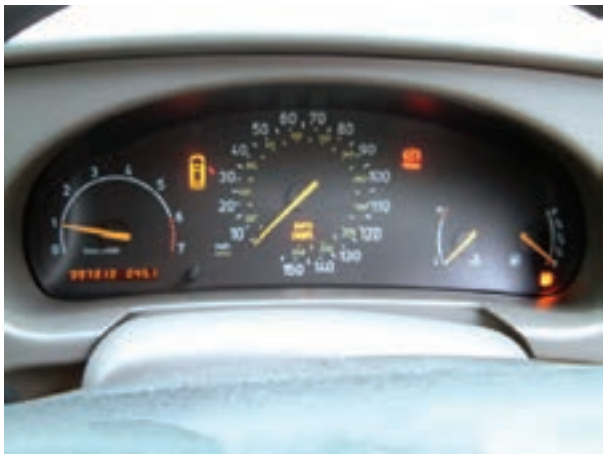

برای اعلام وضعیت و چگونگی کار بعضی از قسمت‌های خودرو، مانند درجه‌ی حرارت آب موتور، مقدار سوخت باک، فشار روغن، سیستم شارژ، سرعت خودرو، دور موتور و... از واحدهای نشان‌دهنده در صفحه‌ی جلوی راننده (صفحه‌ی داشبورد) استفاده می‌شود. درشکل ۱ــ۱، صفحه‌ی نشان‌دهنده‌های روی پانل یک نوع خودرو نشان داده شده است.

با طراحی و نصب این واحدها، امکان دسترسی آسان به اطلاعات مورد نیاز راننده امکان‌پذیر می‌شود. صفحه‌ی نشان‌دهنده‌ها در طرح‌های مختلفی (از نظر شکل ظاهری) ساخته و در خودروها نصب می‌شود.

شکل ۱ــ۱

۲ــ۱ــ نشان‌دهنده‌ی درجه حرارت آب موتور

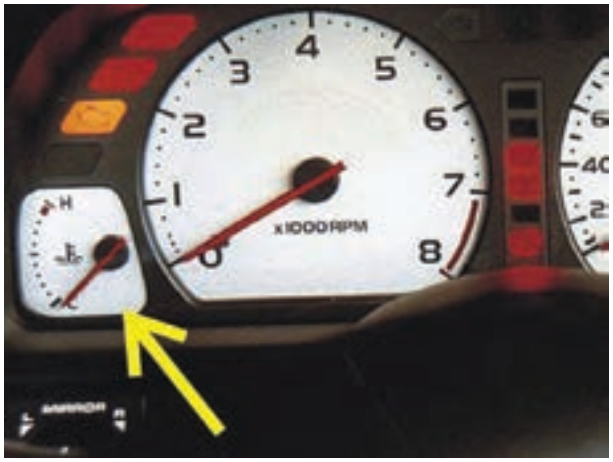

نشان‌دهنده‌ی درجه آب دمای سیستم خنک‌کاری خودرو را اندازه‌گیری می‌کند و برحسب درجه‌ی سانتی‌گراد نمایش می‌دهد. در بعضی از خودروها درجه‌ی آب را برحسب فارنهایت نیز مدرج می‌کنند. درشکل ۲ــ۱ نشان‌دهنده‌ی درجه‌ی آب یک نوع خودرو، که با علایم C (سرد) و H (گرم) درجه‌بندی شده است، دیده می‌شود.

شکل ۲ــ۱

مدار الکتریکی نشان‌دهنده‌ی درجه‌ی آب از دو قسمت اصلی تشکیل یافته است :

الف ــ واحد روی پانل جلوی راننده

ب ــ واحد نصب شده در روی بدنه‌ی موتور

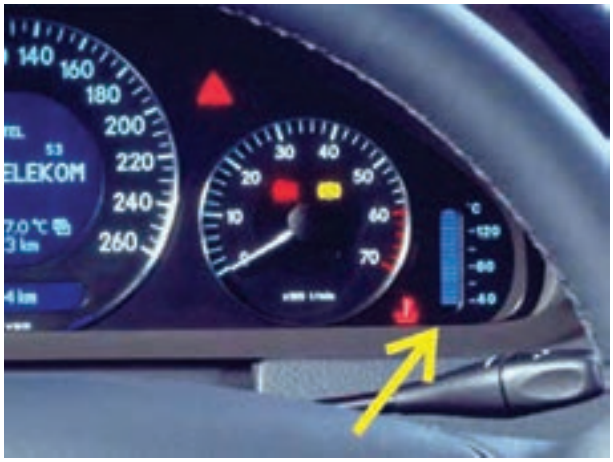

واحد نصب شده در پانل جلوی راننده بعضی از خودروها از نوع دیجیتالی است، که گرمای آب موتور را به‌صورت عددی و یا نمودار میله‌ای نمایش می‌دهد. درشکل ۳ــ۱، نمایشگر درجه‌ی آب در پانل جلوی راننده یک نوع خودرو دیده می‌شود.

شکل ۳ــ۱

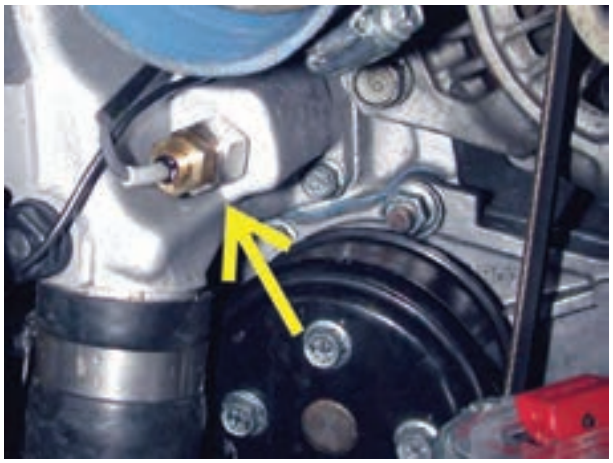

واحد روی بدنه‌ی موتور با سنسور آب، که شمع آب نیز نامیده می‌شود، در مسیر کانال آب موتور به رادیاتور قرار گرفته است و به بدنه‌ی موتور بسته می‌شود. درشکل ۴ــ۱، سنسور آب یک نوع خودرو و محل نصب آن، با فلش نشان داده شده است.

شکل ۴ــ۱ــ محل نصب سنسور آب

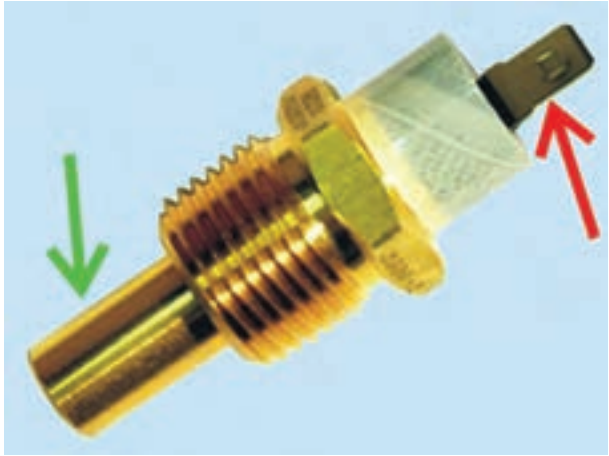

در کپسول شمع، آب آلیاژی به‌کار رفته که در حالت سرد بودن آب دارای مقاومت الکتریکی زیاد است و در موقع گرم شدن آب از مقاومت الکتریکی آن کاسته می‌شود. درنتیجه، موقع سرد بودن آب موتور، در مقابل عبور جریان مقاومت می‌کند و با افزایش گرمای موتور اجازه می‌دهد جریان بیش‌تری عبور کند. شکل ۵ــ۱، یک نوع سنسور آب را نشان می‌دهد که در آن کپسول شمع آب با فلش سبز رنگ و ترمینال الکتریکی آن با فلش قرمز رنگ مشخص شده است.

شکل ۵ــ۱

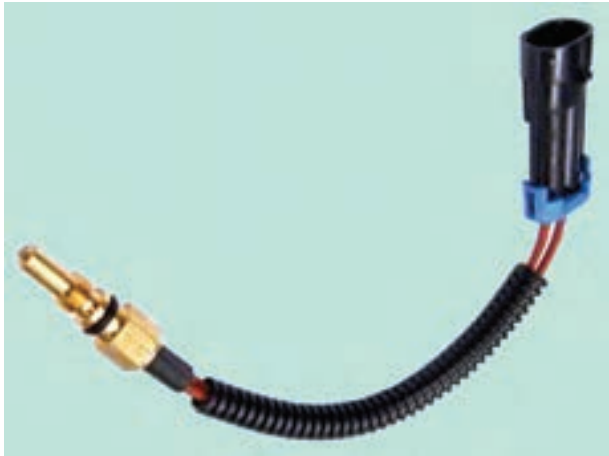

بعضی از سنسورهای سنجش حرارت آب موتور دارای یک ترمینال ورودی جریان الکتریکی است و سیم مثبت مدار به آن وصل می‌شود. در نوع دیگری از سنسورها سوکت دو ترمینالی، سنسور را به سیم‌کشی مدار الکتریکی نشان‌دهنده متصل می‌کند. درشکل ۶ــ۱، نوع دو ترمینالی آن دیده می‌شود.

شکل ۶ــ۱ــ شمع آب

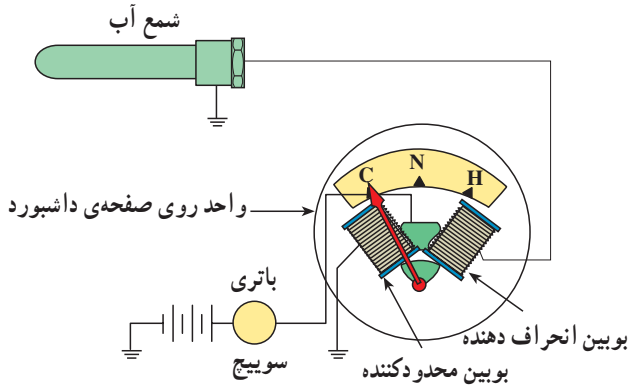

۱ــ۲ــ۱ــ نشان‌دهنده‌ی درجه‌ی آب دو بوبینه: در این نوع نشان‌دهنده‌ی گرمای آب موتور، شمع آب به‌طور سری با بوبین انحراف‌دهنده قرار گرفته است و در موقع سرد بودن آب موتور، به‌علت مقاومت الکتریکی زیاد شمع آب جریان کم‌تری از بوبین انحراف‌دهنده عبور می‌کند. در این حالت بیش‌ترین جریان از بوبین محدودکننده می‌گذرد و حوزه‌ی مغناطیسی ایجاد شده باعث انحراف عقربه به سمت C (سرد بودن آب) می‌شود (شکل ۷ــ۱).

شکل ۷ــ۱

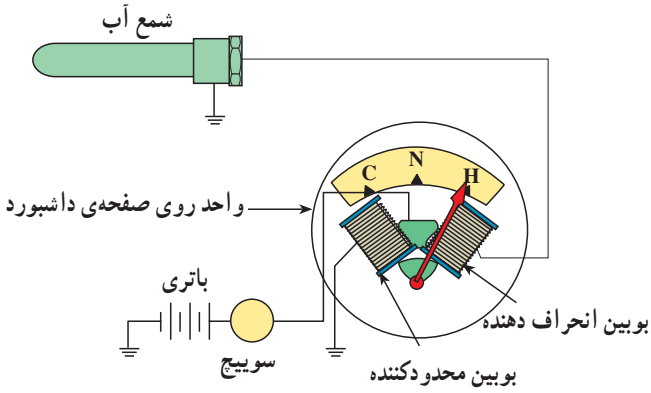

با افزایش گرمای موتور، مقاومت الکتریکی شمع آب کم‌تر می‌شود و متناسب با آن، شدت جریان بیش‌تری از بوبینِ انحراف عبور می‌کند. با افزایش حوزه‌ی مغناطیسی در بوبینِ انحراف، عقربه به سمت H (گرم بودن آب) حرکت می‌کند، (شکل ۸ــ۱).

شکل ۸ــ۱

۲ــ۲ــ۱ــ نشان‌دهنده‌ی درجه‌ی آب بی‌متالی: در ساختمان این نوع درجه‌ی آب، از تیغه‌ی (نوار) بی‌متالی استفاده شده که در مقابل حرارت حساس است و تغییر طول می‌دهد. سیم‌پیچ حرارتی نصب شده در روی تیغه، تغییرات دمای لازم را برحسب مقدار جریان الکتریکی مصرفی ایجاد می‌کند.

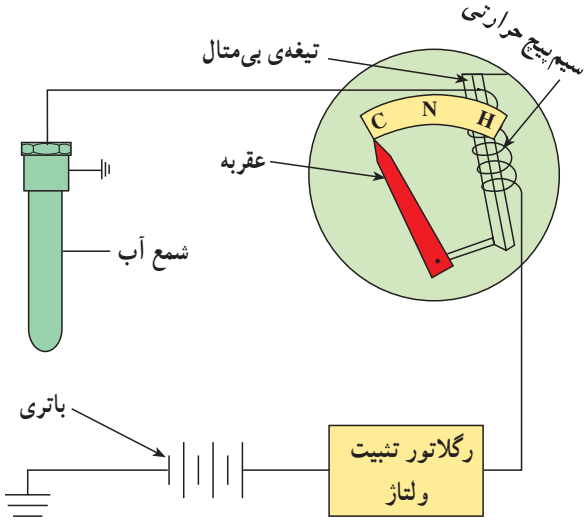

در حالت سرد بودن آب موتور، به سبب مقاومت الکتریکی شمع آب، جریان بسیار کمی از سیم‌پیچ حرارتی عبور می‌کند و تغییر طول تیغه‌ی بی‌متال در حدّی است که عقربه‌ی نشان‌دهنده، روی C (سرد بودن آب) قرار می‌گیرد (شکل ۹ــ۱).

شکل ۹ــ۱ــ (C) سرد (N) نرمال (H) گرم

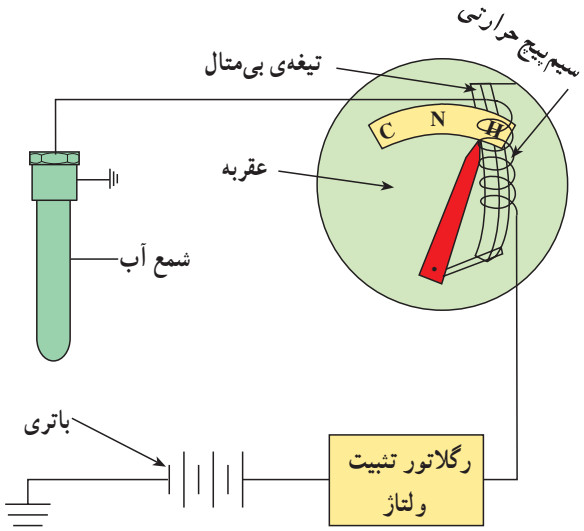

افزایش گرمای آب موتور باعث کاهش مقاومت الکتریکی در شمع آب (واحد روی موتور) می‌شود و متناسب با آن جریان مصرفی دستگاه افزایش می‌یابد. عبور جریان الکتریکی از سیم‌پیچ حرارتی باعث گرم شدن تیغه‌ی بی‌متال و درنتیجه افزایش طول آن می‌شود. افزایش طول تیغه باعث تغییر موقعیت عقربه‌ی دستگاه می‌شود و عقربه به سمت H (گرم شدن آب) حرکت می‌کند (شکل ۱۰ــ۱).

شکل ۱۰ــ۱

۳ــ۱ــ رگلاتور تنظیم ولتاژ

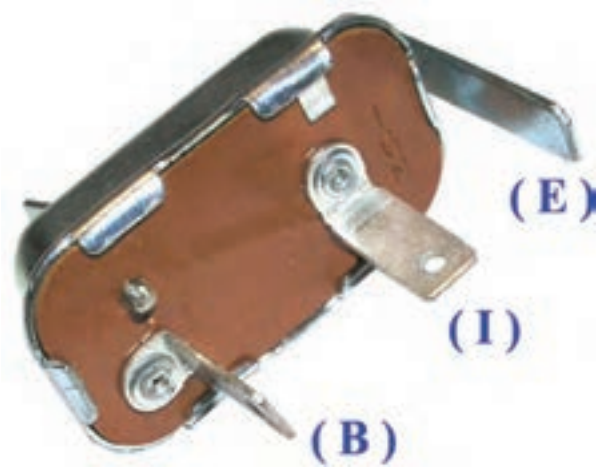

نشان‌دهنده‌های درجه‌ی آب و درجه‌ی بنزین نیاز به ولتاژ ثابت دارند. در مدار این نشان‌دهنده‌ها از تثبیت‌کننده‌ی ولتاژ، که وظیفه دارد ولتاژ مؤثر بر نشان‌دهنده‌ها را ثابت نگه دارد استفاده می‌شود. کنترل‌کننده‌ی ولتاژ دارای سه عدد ترمینال است که با علائم اختصاری B، I و E نام‌گذاری شده‌اند. درشکل ۱۱ــ۱، یک نوع رگلاتور تنظیم ولتاژ مورد استفاده در خودروها نشان داده شده است.

ترمینال B رگلاتور ورودی جریان الکتریکی، ترمینال I خروجی جریان به نشان‌دهنده‌ها و ترمینال E اتصال بدنه است.

شکل ۱۱ــ۱ــ رگلاتور تنظیم ولتاژ

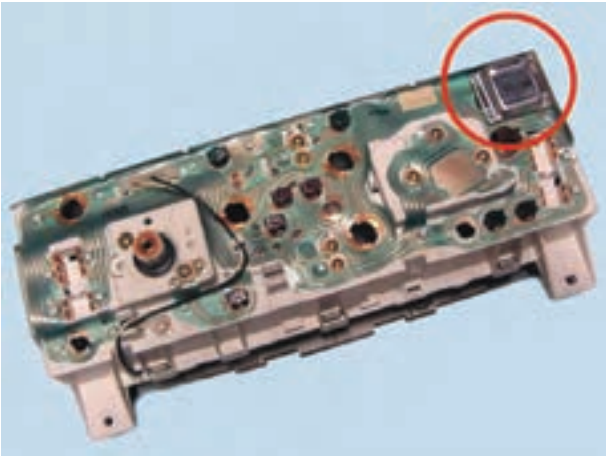

رگلاتور تنظیم ولتاژ در مدار صفحه چاپی دستگاه‌های نشان‌دهنده‌ی خودرو قرار می‌گیرد. درشکل ۱۲ــ۱، یک نوع کنترل‌کننده‌ی ولتاژ نصب شده در مدار الکتریکی صفحه‌ی نشان‌دهنده‌های پانل جلوی خودرویی دیده می‌شود.

شکل ۱۲ــ۱ــ صفحه‌ی نشان‌دهنده‌ها و محل نصب رگلاتور کنترل ولتاژ

۴ــ۱ــ نشان‌دهنده‌ی درجه‌ی بنزین (سوخت‌نما)

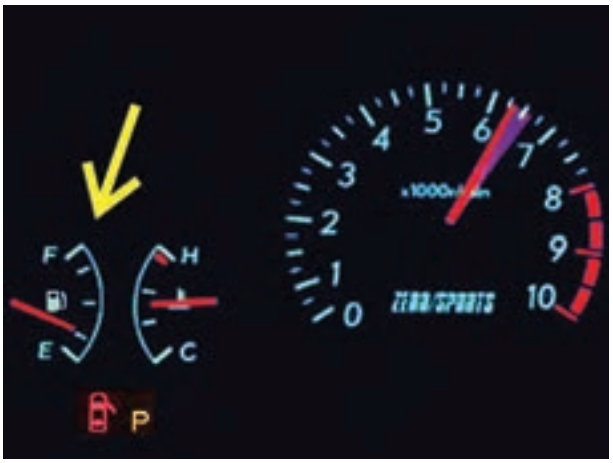

برای نمایش مقدار حجم سوخت داخل باک خودروها از سوخت نما (نشان‌دهنده‌ی درجه‌ی بنزین) استفاده می‌شود که در طرح‌های متنوعی ساخته شده است و در کنار سایر نشان‌دهنده‌ها در پانل جلوی راننده نصب می‌شود. صفحه‌ی نمایش سوخت‌نما معمولاً با علائم E[1] (خالی بودن باک)، $\frac{1}{2}$ و F[2] (پُر بودن باک) تقسیم‌بندی می‌شود. شکل ۱۳ــ۱، نشان‌دهنده‌ی حجم سوخت باک در پانل جلوی راننده‌ی یک نوع خودرو را نشان می‌دهد.

شکل ۱۳ــ۱ــ سوخت‌نما

مدار الکتریکی سیستم سوخت‌نما نیز از دو قسمت عمده تشکیل یافته است :

الف ــ واحد روی پانل جلوی راننده

ب ــ واحد باک

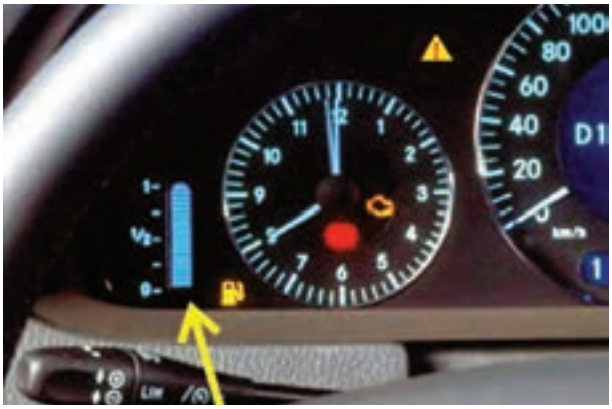

مکانیزم نمایش حجم سوخت باک خودرو در دو نوع عقربه‌ای و دیجیتالی طراحی و ساخته شده است که در نوع دیجیتالی مقدار حجم سوخت به‌صورت نمودار میله‌ای نشان داده می‌شود. تقسیم‌بندی روی نمودار به‌صورت عددی و معمولاً با مقادیر صفر، $\frac{1}{4}$، $\frac{1}{2}$، $\frac{3}{4}$ و ۱ علامت‌گذاری می‌شود. در شکل ۱۴ــ۱ سوخت نمای دیجیتالی یک نوع خودرو دیده می‌شود.

شکل ۱۴ــ۱ــ سوخت نمای دیجیتالی

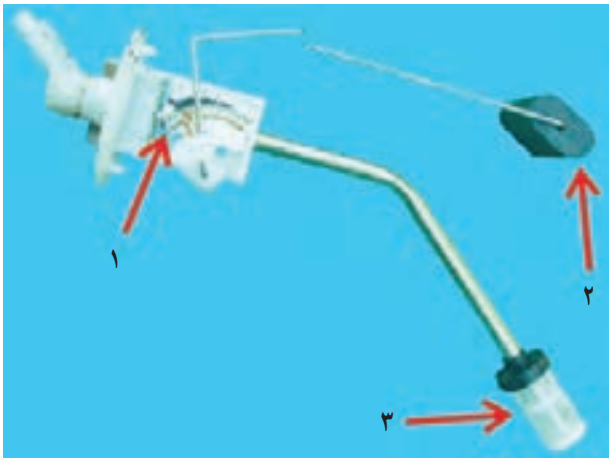

واحد باک (شکل ۱۵ــ۱) از شناور، لوله‌ی خروجی بنزین، جاروبک و رئوستا تشکیل یافته است. شناور در روی سطح بنزین قرار می‌گیرد و با کم یا زیاد شدن حجم سوخت، جاروبک شناور روی رئوستا حرکت می‌کند و باعث کاهش یا افزایش مقاومت در واحد باک می‌شود.

۱ــ جاروبک ۲ــ شناور ۳ــ لوله‌ی خروجی بنزین

شکل ۱۵ــ۱ــ واحد باک

۱ــ Empty ۲ــ Full

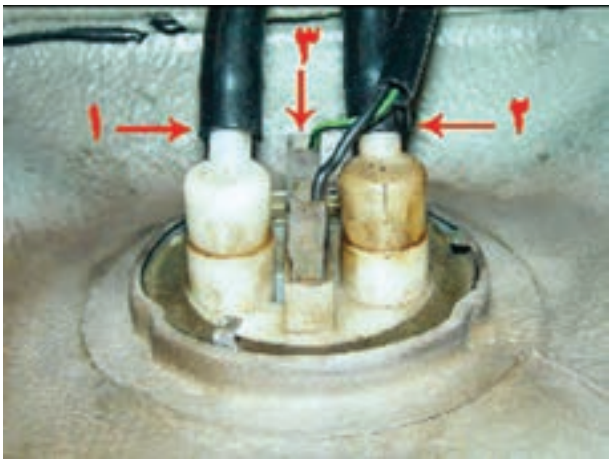

در شکل ۱۶ــ۱ محل نصب واحد باک و قسمت خارجی شناور نشان داده شده است.

۱ــ لوله‌ی خروجی سوخت

۲ــ لوله‌ی ورودی سوخت

۳ــ پایه‌های الکتریکی متصل به مقاومت متغیر

شکل ۱۶ــ۱ــ قسمت خارجی شناور

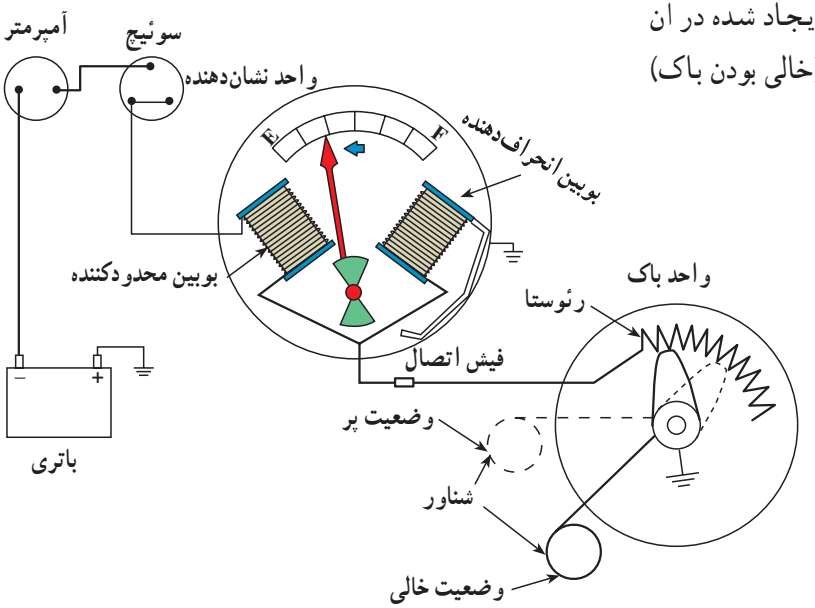

۱ــ۴ــ۱ــ نشان‌دهنده‌ی درجه‌ی بنزین دو بوبینه: این نوع نشان‌دهنده دارای بوبین انحراف‌دهنده و بوبین محدودکننده است. بوبین محدودکننده با واحد باک به‌صورت سری و بوبین انحراف‌دهنده با واحد سنجش باک به‌صورت موازی وصل شده است. در حالت خالی بودن باک (شکل ۱۷ــ۱)، شناور به کف باک نزدیک می‌شود و جاروبک را در ابتدای رئوستا قرار می‌دهد. در این وضعیت مقاومت واحد باک کم می‌شود. با کاهش مقاومت باک، جریان بیش‌تری از سیم‌پیچ (بوبین) محدودکننده می‌گذرد و حوزه‌ی مغناطیسی ایجاد شده در آن باعث جذب عقربه‌ی نشان‌دهنده به سمت E (خالی بودن باک) می‌شود.

شکل ۱۷ــ۱

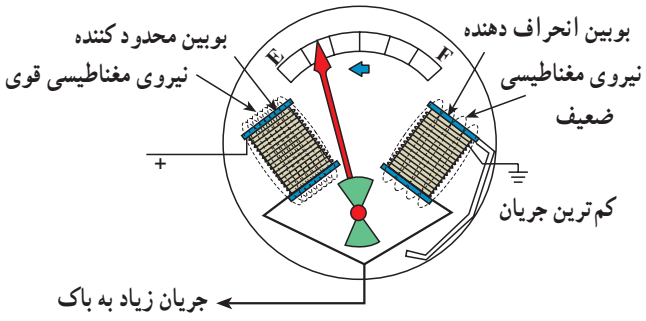

در شکل ۱۸ــ۱، کاهش جریان الکتریکی و در نتیجه کاهش حوزه‌ی مغناطیسی در بوبین انحراف‌دهنده نشان داده شده است.

شکل ۱۸ــ۱

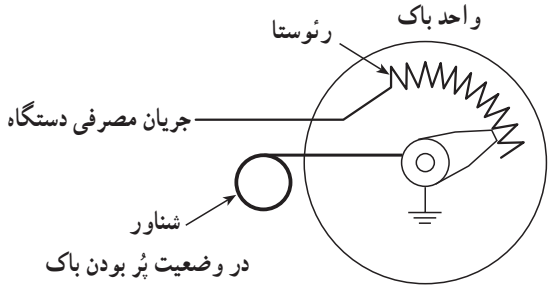

در حالت پر بودن باک، شناور همراه سوخت بالا می‌آید و در روی سطح سوخت قرار می‌گیرد (شکل ۱۹ــ۱).

شکل ۱۹ــ۱

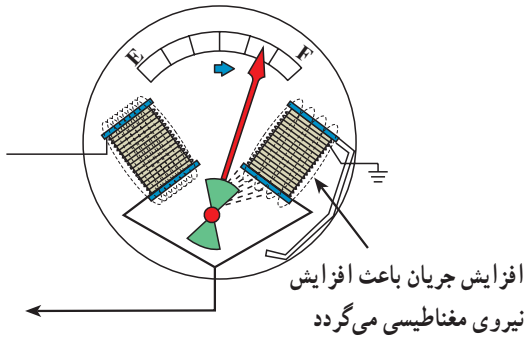

در این وضعیت جاروبک در انتهای رئوستا قرار می‌گیرد و مقدار مقاومت باک افزایش می‌یابد. با بیش‌تر شدن مقاومت باک، جریان مدار از بوبین انحراف‌دهنده عبور می‌کند و باعث افزایش حوزه‌ی مغناطیسی بوبین می‌شود. تأثیر حوزه‌ی مغناطیسی در عقربه‌ی نشان‌دهنده باعث حرکت آن به سمت F (پر بودن باک) می‌شود (شکل ۲۰ــ۱).

شکل ۲۰ــ۱

۲ــ۴ــ۱ــ نشان‌دهنده‌ی درجه‌ی بنزین بی‌متالی:

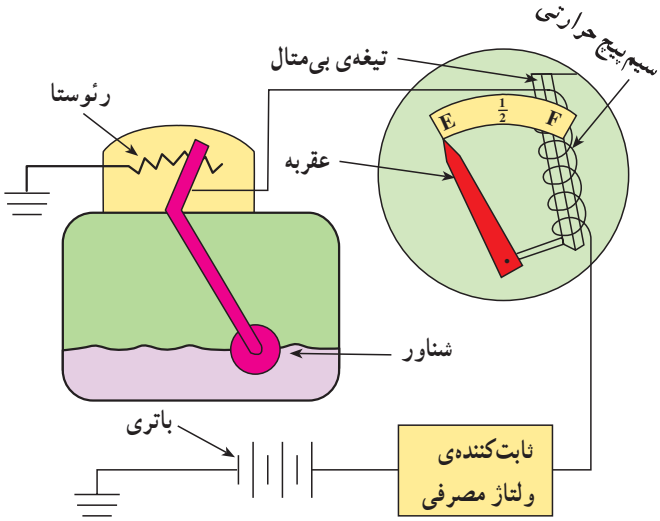

مکانیزم ساختمان سوخت نمای بی‌متالی مانند نشان‌دهنده‌ی درجه‌ی آب نوع بی‌متالی است که در آن از تیغه‌ی بی‌متالی و سیم‌پیچ حرارتی استفاده شده است. در حالت‌های پُر و خالی بودن باک، مقدار مقاومت باک تغییر می‌کند و برحسب مقدار جریان مصرفی و حرارت ایجاد شده در سیم‌پیچ حرارتی، تیغه‌ی بی‌متالی تغییر طول می‌دهد و عقربه‌ی نشان‌دهنده در فاصله‌ی E (خالی بودن باک) و F (پر بودن باک) مقدار حجم سوخت اندازه‌گیری شده‌ی داخل باک را نشان می‌دهد. در شکل ۲۱ــ۱ نشان‌دهنده‌ی درجه‌ی بنزین نوع بی‌متالی به‌صورت نمادین دیده می‌شود.

شکل ۲۱ــ۱

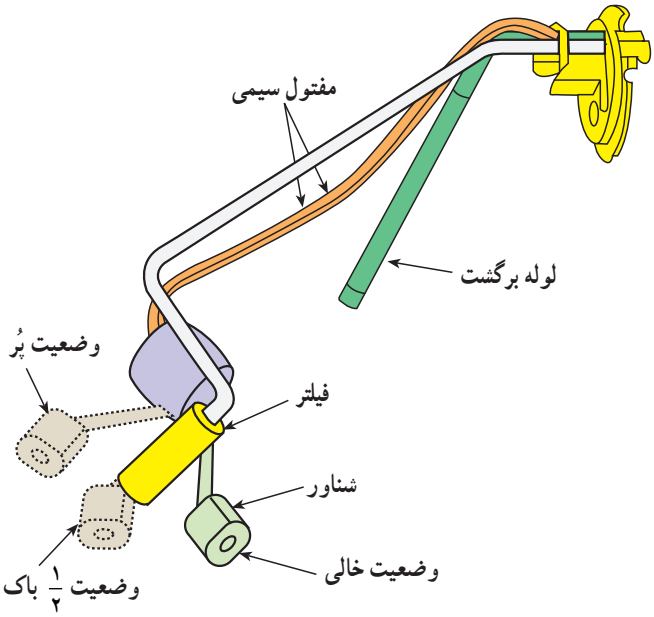

در شکل نمادین ۲۲ــ۱ وضعیت شناور در حالت‌های پر بودن باک، پر بودن $\frac{1}{2}$ حجم باک و خالی بودن باک نشان داده شده است.

شکل ۲۲ــ۱

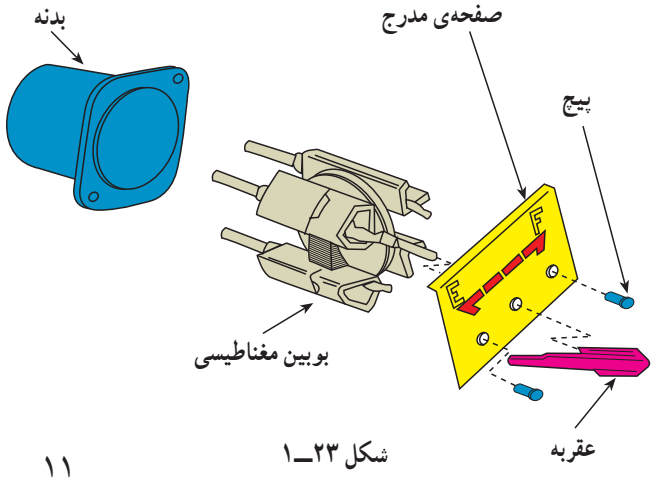

در شکل نمادین ۲۳ــ۱، یک نوع نشان‌دهنده‌ی درجه‌ی بنزین با بوبین مغناطیسی دیده می‌شود.

شکل ۲۳ــ۱

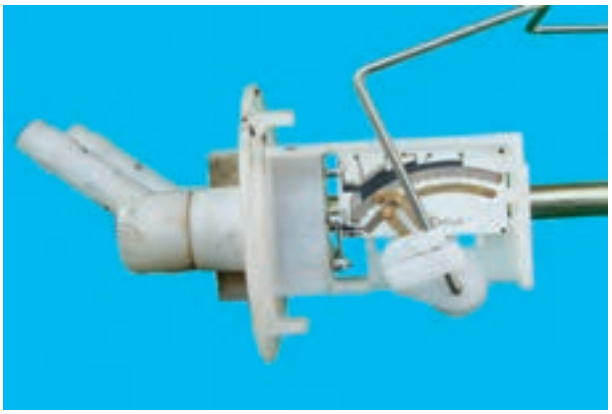

در شکل ۲۴ــ۱، واحد متغیر مقاومت در داخل باک نشان داده شده است.

شکل ۲۴ــ۱

۵ــ۱ــ نشان‌دهنده‌ی فشار روغن

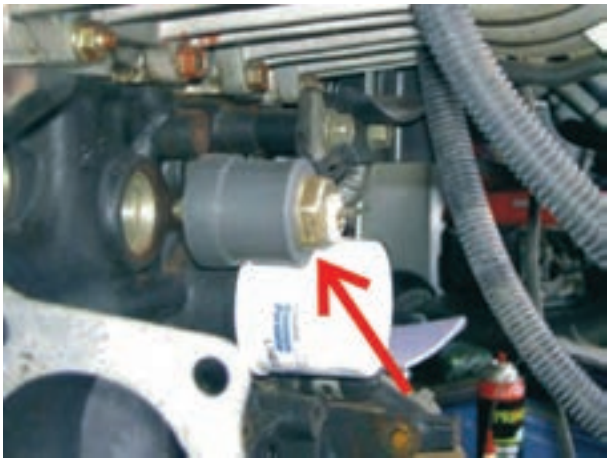

اطلاع از عملکرد سیستم روغن‌کاری در خودرو بسیار مهمّ و ضروری است. برای این منظور از نشان‌دهنده‌ی فشار روغن در خودروها استفاده می‌شود. مدار سنجش فشار روغن از واحد روی پانل جلوی راننده و واحد روی موتور تشکیل یافته است. واحد روی بدنه‌ی موتور در مسیر مدار روغن قرار می‌گیرد (شکل ۲۵ــ۱).

شکل ۲۵ــ۱

نشان‌دهنده‌ی فشار روغن به دو صورت طراحی و در پانل جلوی راننده نصب می‌شود :

الف ــ نشان‌دهنده‌ی عقربه‌ای

ب ــ چراغ اخطار

نشان‌دهنده‌ی عقربه‌ای مقدار فشار روغن در مدار روغن‌کاری موثور را به‌صورت عددی نمایش می‌دهد.

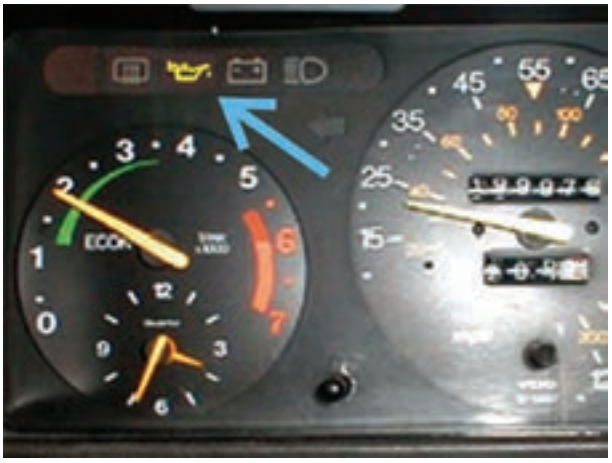

در اکثر خودروها معمولاً از چراغ اخطار که به همین منظور در صفحه‌ی نشان‌دهنده‌های خودرو تعبیه می‌شود برای آگاهی راننده استفاده می‌کنند. شکل ۲۶ــ۱، چراغ اخطار روی پانل یک نوع خودرو را نشان می‌دهد.

شکل ۲۶ــ۱

در ساختمان واحد موتور، که شمع روغن یا فشنگی روغن نیز نامیده می‌شود، از دیافراگم، جاروبک و رئوستا استفاده شده است.

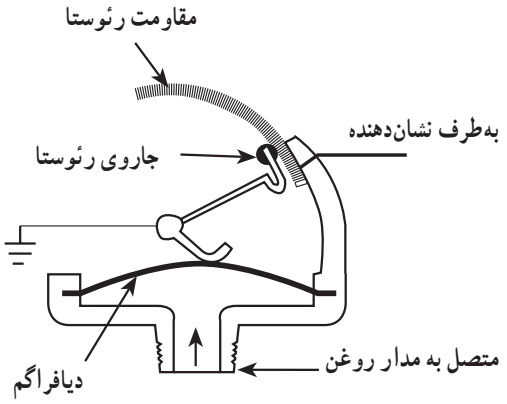

بر مبنای مقدار فشار پشت دیاگرام و انتقال حرکت آن به اهرم جاروبک و جابه‌جا شدن جاروبک در روی رئوستا مقدار مقاومت در واحد شمع روغن افزایش و یا کاهش می‌یابد. درشکل ۲۷ــ۱، جاروی رئوستا، به‌دلیل فشار کم روغن مدار روغن‌کاری موتور، در ابتدای رئوستا قرار گرفته است.

شکل ۲۷ــ۱ــ حالت مقاومت کم

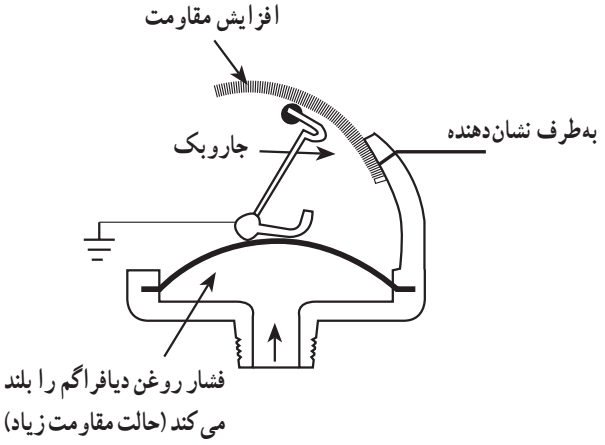

زمانی که فشار روغن در مدار روغن‌کاری موتور افزایش یابد به دیافراگم داخل شمع روغن اثر می‌کند و باعث جابه‌جا شدن جاروبک در روی رئوستا می‌شود و مقاومت واحد شمع روغن را افزایش می‌دهد. شکل ۲۸ــ۱، افزایش مقاومت واحد شمع روغن را درحالت افزایش فشار مدار روغن‌کاری نشان می‌دهد.

شکل ۲۸ــ۱ــ حالت مقاومت زیاد

۱ــ۵ــ۱ــ نشان‌دهنده‌ی فشار روغن دو بوبینه:

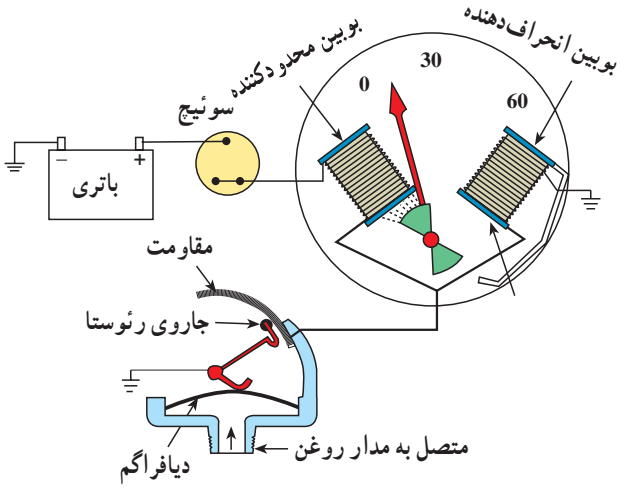

در این نوع نشان‌دهنده عامل تعیین‌کننده در اندازه‌گیری، فشار روغن مدار روغن‌کاری موتور است. در حالت کم بودن فشار روغن مدار، فشار مؤثر بر دیافراگم کم است و جاروبک در ابتدای رئوستا قرار می‌گیرد. در این وضعیت مقاومت در شمع روغن کم است و جریان بیش‌تری از بوبین محدودکننده می‌گذرد. حوزه‌ی مغناطیسی ایجاد شده در بوبین، باعث جذب عقربه‌ی نشان‌دهنده به سمت فشار کم می‌شود (شکل ۲۹ــ۱).

شکل ۲۹ــ۱

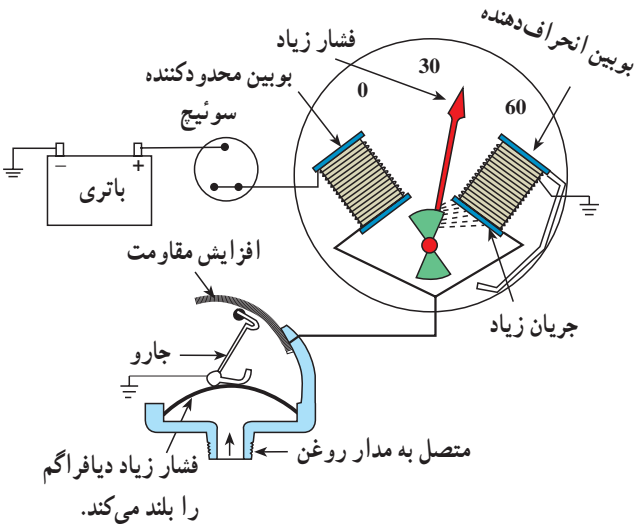

وقتی فشار روغن افزایش یابد فشار مؤثر بر دیافراگم زیاد می‌شود. درنتیجه جاروبک روی رئوستا حرکت می‌کند و باعث افزایش مقاومت شمع روغن می‌شود. در این حالت، جریان زیادی از بوبین انحراف‌دهنده عبور می‌کند و حوزه‌ی مغناطیسی ایجاد شده در آن، باعث انحراف عقربه می‌شود و نشان‌دهنده، افزایش فشار مدار را نشان می‌دهد (شکل ۳۰ــ۱).

شکل ۳۰ــ۱

۲ــ۵ــ۱ــ نشان‌دهنده‌ی فشار روغن بی‌متالی:

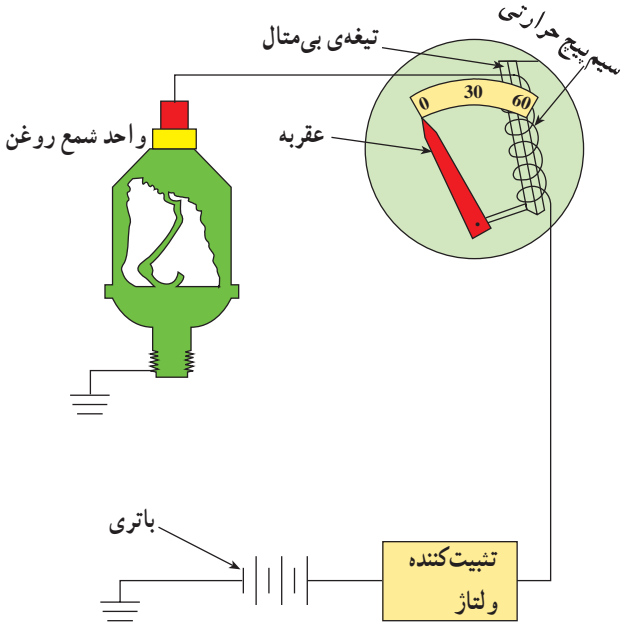

نشان‌دهنده‌ی فشار روغن، از نظر مکانیزم و طرز کار، مانند نشان‌دهنده‌های بی‌متالی درجه‌ی آب و درجه‌ی بنزین است و عامل حرکت عقربه، مقدار جریان گذرنده از سیم‌پیچ حرارتی است. واحد روی موتور یا شمع روغن از نوع دیافراگمی است که، برحسب فشار وارد شده از طرف مدار روغن، مقدار مقاومت را تعیین می‌کند. در شکل ۳۱ــ۱، مدار سنجش فشار روغن بی‌متالی دیده می‌شود.

شکل ۳۱ــ۱

۳ــ۵ــ۱ــ نشان‌دهنده‌ی فشار روغن نوع انبساطی:

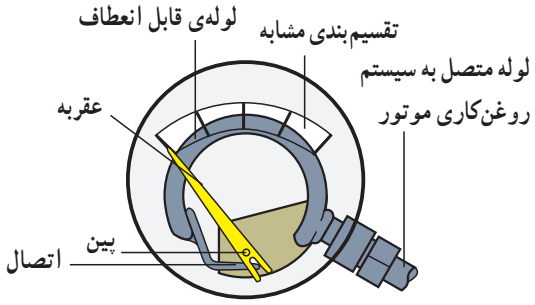

در این نوع نشان‌دهنده، از یک لوله‌ی قابل انعطاف استفاده شده است که از یک طرف به‌وسیله‌ی لوله‌ای به مدار روغن‌کاری موتور وصل شده و از طرف دیگر به عقربه‌ی نشان‌دهنده متصل است. درحال خاموش موتور، عقربه در ابتدای صفحه‌ی مدرج فشار روغن قرار می‌گیرد (شکل ۳۲ــ۱). پس از روشن شدن موتور، فشار مؤثر بر لوله‌ی قابل انعطاف، آن را منبسط می‌کند و با حرکت عقربه، مقدار فشار اندازه‌گیری می‌شود.

شکل ۳۲ــ۱

زمان : ۴ ساعت

۶ــ۱ــ دستورالعمل پیاده و سوار کردن نشان‌دهنده‌ی درجه‌ی آب، درجه‌ی بنزین و فشار روغن

به ترتیب زیر برای خارج کردن مجموعه‌ی نشان‌دهنده‌ها عمل کنید (قبل از شروع به‌کار به توصیه‌های کارخانه‌ی سازنده در دفترچه راهنمای خودرو دقت کنید).

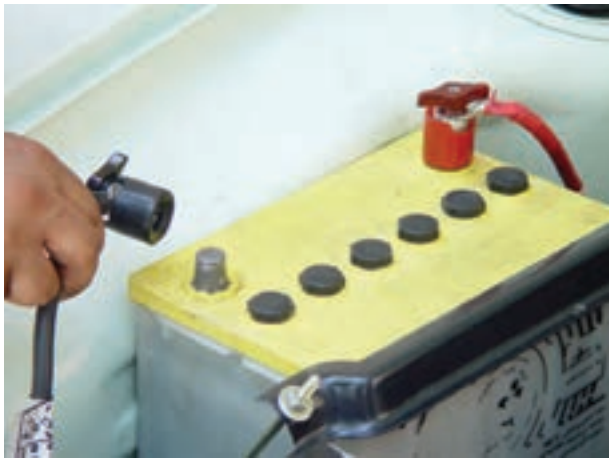

ــ کابل اتصال منفی (بدنه) باتری را جدا کنید (شکل ۳۳ــ۱).

شکل ۳۳ــ۱

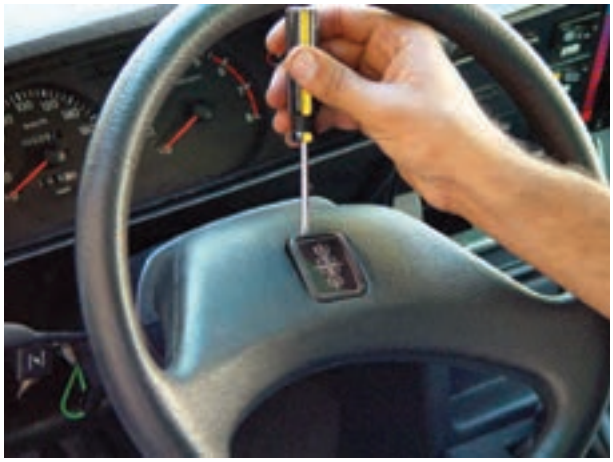

ــ در این نوع خودرو برای پیاده کردن مجموعه‌ی نشان‌دهنده‌ها لازم است ابتدا فلکه‌ی فرمان (غربیلک فرمان) از محل خود باز و پیاده شود. درپوش مهره‌ی فلکه فرمان را از محل خود خارج کنید (شکل ۳۴ــ۱).

شکل ۳۴ــ۱

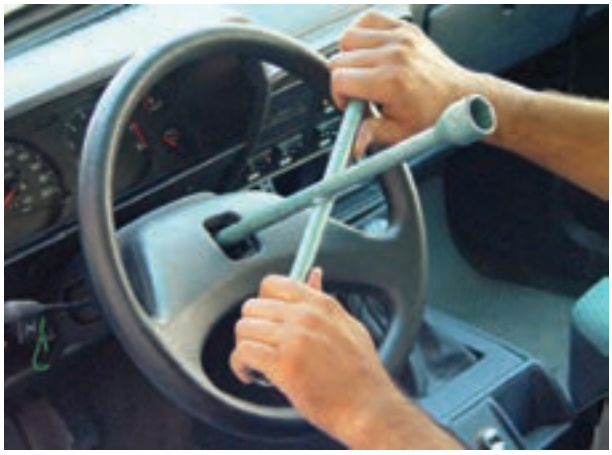

ــ به‌وسیله‌ی آچار بکس، مهره‌ی فلکه‌ی فرمان را باز کنید (شکل ۳۵ــ۱).

شکل ۳۵ــ۱

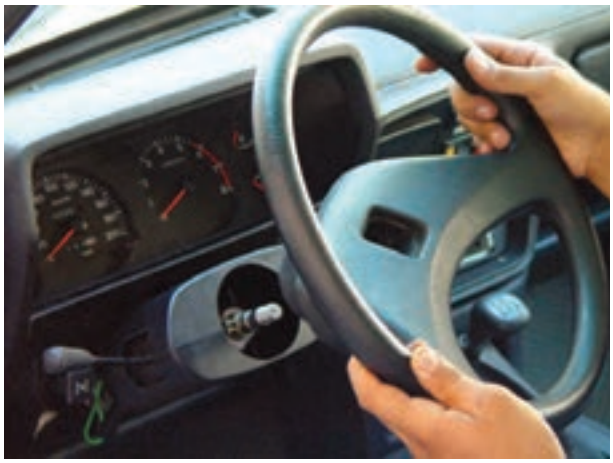

ــ فلکه‌ی فرمان را در موقعیتی از محل خود خارج کنید که چرخ‌های جلو در امتداد چرخ‌های عقب خودرو قرار گرفته باشد (شکل ۳۶ــ۱).

شکل ۳۶ــ۱

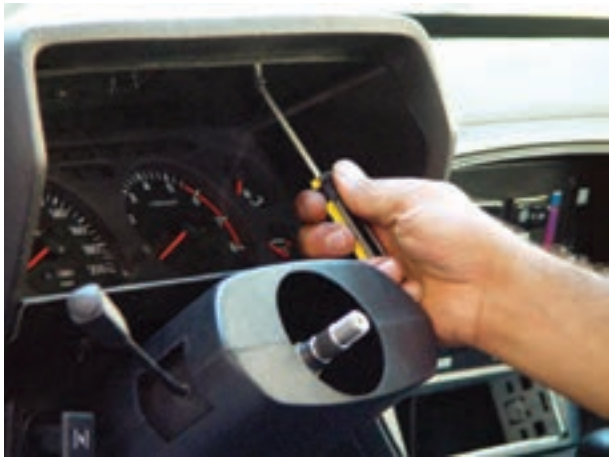

ــ دو عدد پیچ بالای صفحه را به‌وسیله‌ی آچار پیچ‌گوشتی باز کنید (شکل ۳۷ــ۱).

شکل ۳۷ــ۱

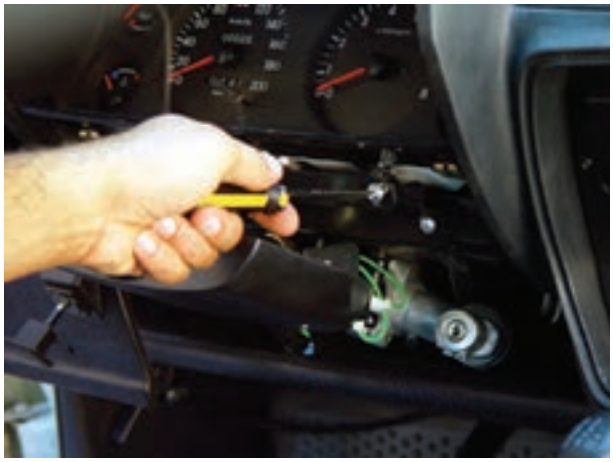

ــ دو عدد پیچ پایین صفحه‌ی نگه‌دارنده را به‌وسیله‌ی آچار پیچ‌گوشتی باز کنید (شکل ۳۸ــ۱).

شکل ۳۸ــ۱

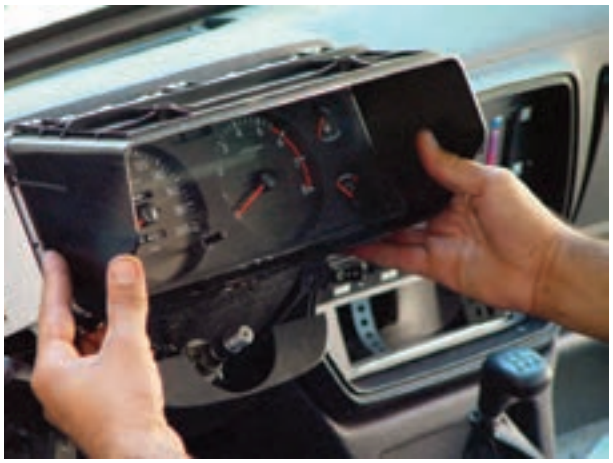

ـ با احتیاط مجموعه‌ی نشان‌دهنده‌ها را از محل خود خارج کنید (شکل ۳۹ـ۱).

شکل ۳۹ـ۱

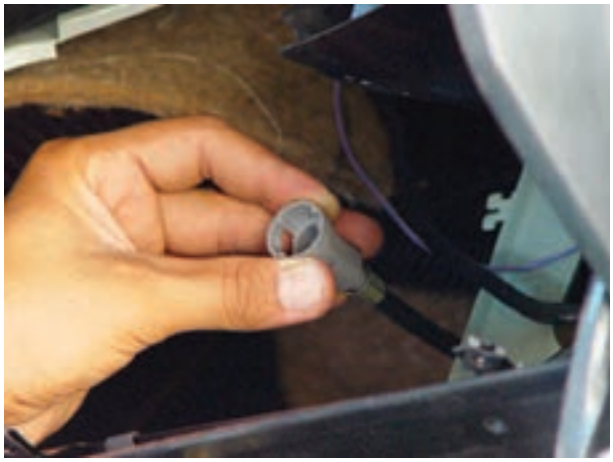

ـ اتصال سیم کیلومتر را با فشردن ضامن آن، در جهتی که در شکل ۴۰ـ۱ دیده می‌شود، از محل خود خارج کنید.

شکل ۴۰ـ۱

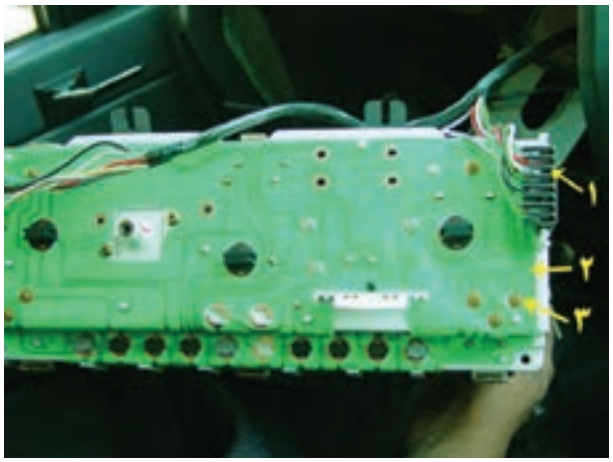

ـ مدار چاپی (بُرد) نشان‌دهنده‌ها به‌وسیله‌ی دو عدد سوکت به سیم‌کشی خودرو متصل است (شکل ۴۱ـ۱).

۱ـ اتصال سیم‌ها به‌وسیله‌ی سوکت به مدار چاپی

۲ـ بُرد یا مدار چاپی

۳ـ پیچ‌های اتصال نشان‌دهنده به مدار چاپی

شکل ۴۱ـ۱

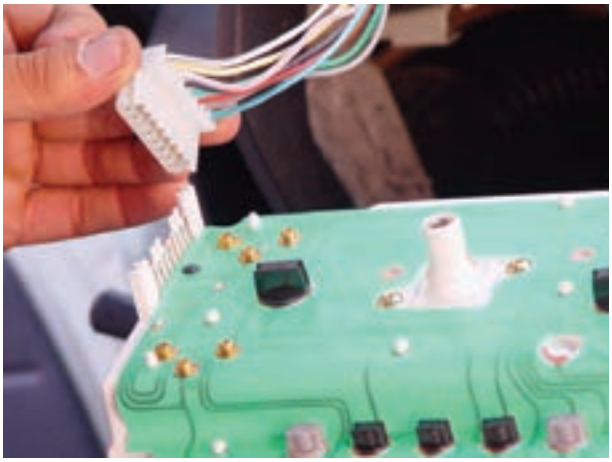

ــ سوکت اتصال سیم‌کشی مدار الکتریکی به صفحه‌ی چاپی نشان‌دهنده‌ها را، مطابق با شکل ۴۲ــ۱ جدا کنید.

شکل ۴۲ــ۱

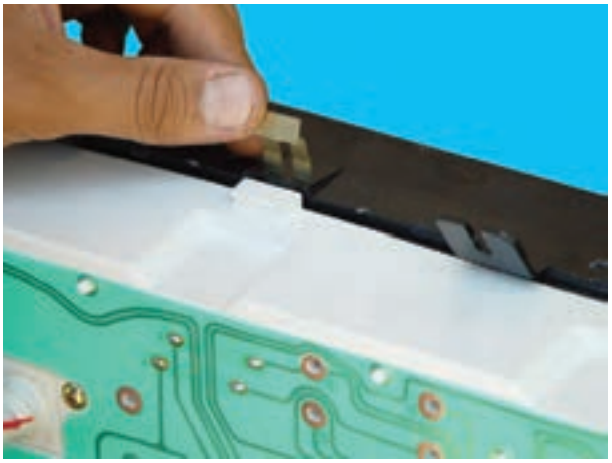

ــ خارهای فنری نگه‌دارنده‌ی تلق صفحه‌ی کیلومتر و نشان‌دهنده‌ها را، مطابق با شکل ۴۳ــ۱، جدا کنید.

شکل ۴۳ــ۱

ــ تلق شیشه‌ای و ملحقات آن‌را، مطابق شکل ۴۴ــ۱، جدا کنید.

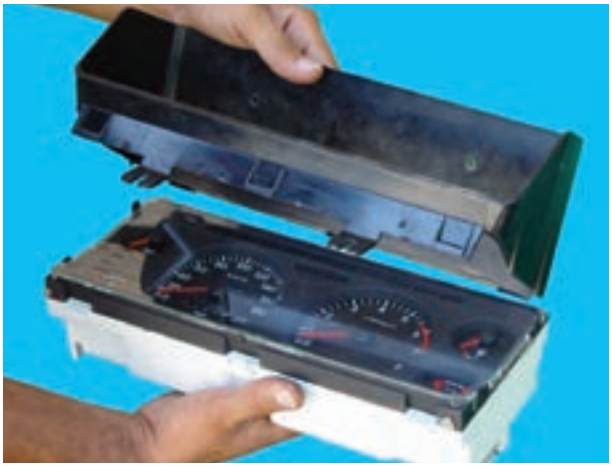

(الف)

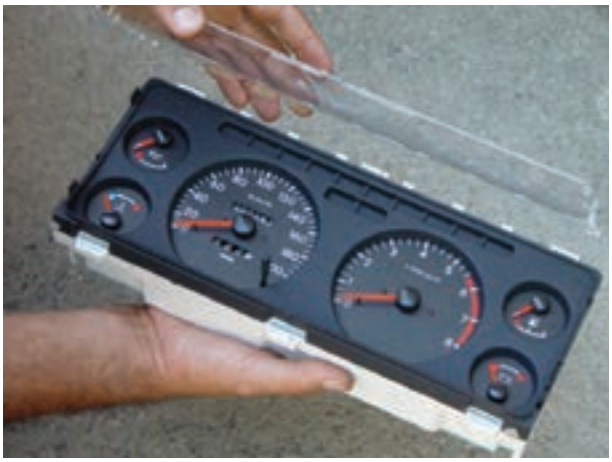

(ب)

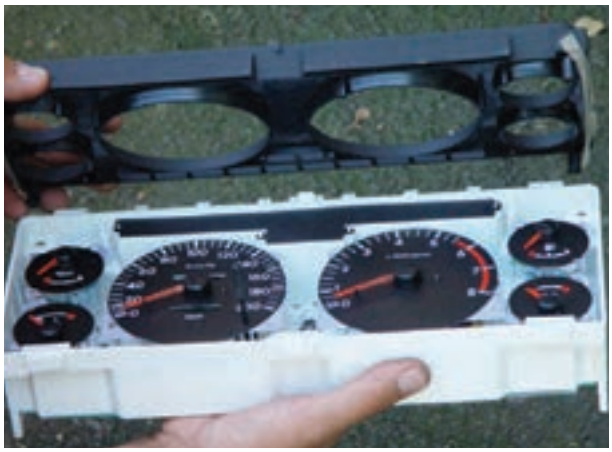

(ج)

شکل ۴۴ــ۱

توجه:

نشان‌دهنده‌ها در مقابل ضربه حساس و آسیب‌پذیرند لذا، هنگام پیاده و سوار کردن آن‌ها، دقت و احتیاط لازم را به عمل آورید.

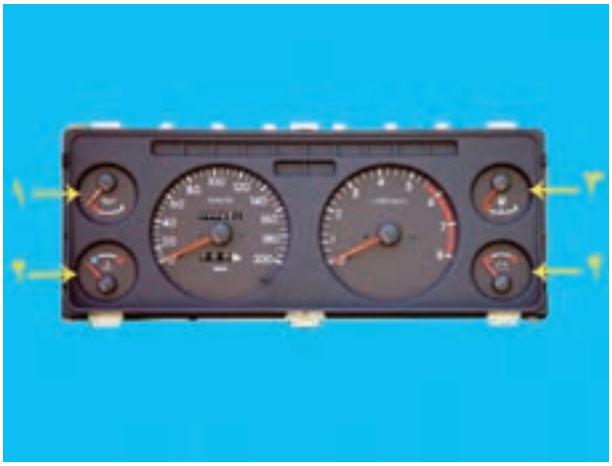

شکل ۴۵ــ۱

ــ در شکل ۴۵ــ۱، نشان‌دهنده‌های درجه‌ی روغن با شماره‌ی (۱) و درجه‌ی دمای آب با شماره‌ی (۲) و درجه‌ی بنزین با شماره‌ی (۳) و درجه‌ی شارژ با شماره‌ی (۴) نشان داده شده است.

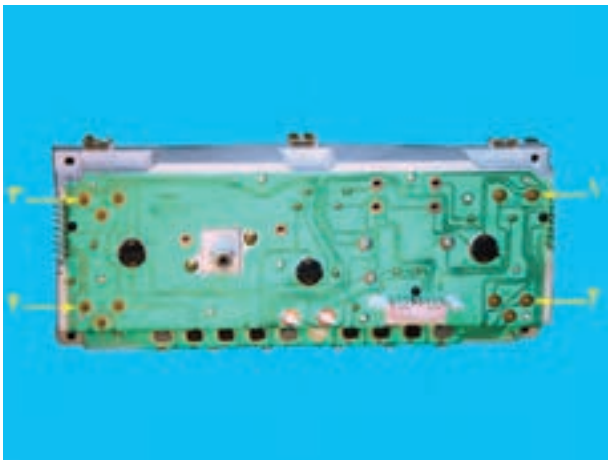

ــ هریک از نشان‌دهنده‌ها به‌وسیله‌ی سه عدد پیچ به بُرد متصل است (شکل ۴۶ــ۱). با باز کردن پیچ‌ها می‌توان آن‌ها را خارج کرد. شماره‌ی (۱) سه عدد پیچ درجه‌ی روغن و شماره‌ی (۲) سه عدد پیچ درجه‌ی دمای آب و شماره‌ی (۳) سه عدد پیچ سوخت‌نما و شماره‌ی (۴) سه عدد پیچ اتصال درجه‌ی شارژ را نشان می‌دهد.

شکل ۴۶ــ۱

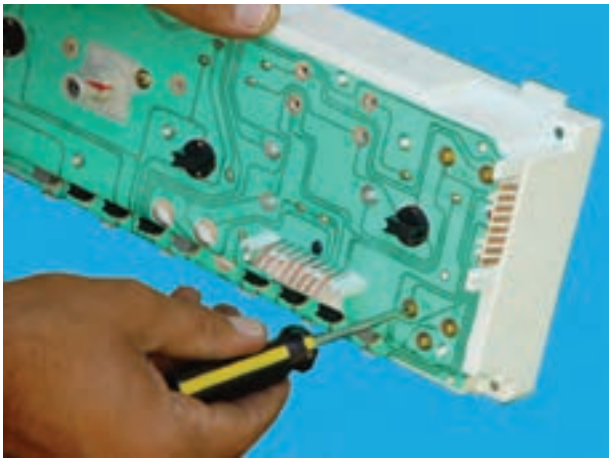

ــ با آچار پیچ‌گوشتی پیچ‌های نشان‌دهنده را باز و آن را از محل خود خارج کنید (شکل ۴۷ــ۱).

شکل ۴۷ــ۱

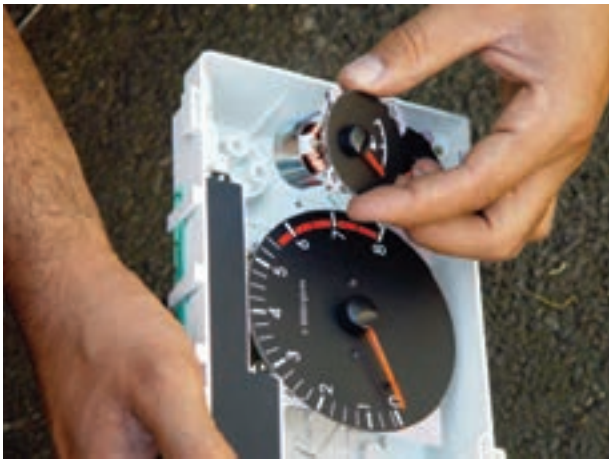

در شکل ۴۸ــ۱ نحوه‌ی خارج کردن نشان‌دهنده دیده می‌شود.

ــ سوار کردن نشان‌دهنده‌ها و بستن مجموعه‌ی پانل جلوی راننده، عکس مراحل پیاده کردن آن‌ها است.

شکل ۴۸ــ۱

زمان : ۲ ساعت

۷ــ۱ــ دستورالعمل پیاده و سوار کردن شمع آب، شمع روغن و واحد درجه‌ی باک

وسایل لازم: جعبه آچار

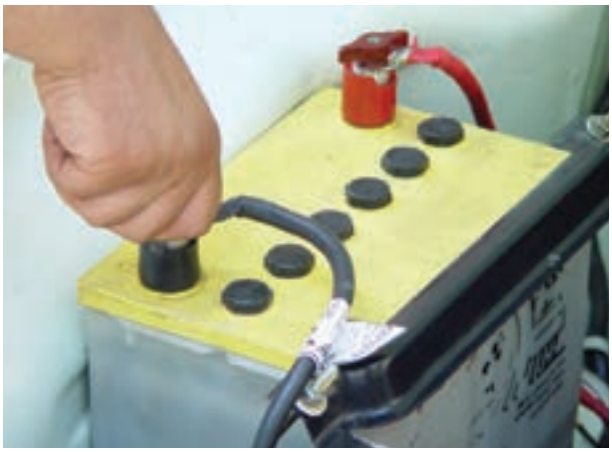

به منظور ایمنی در کار ابتدا کابل اتصال بدنه‌ی باتری را جدا کنید (شکل ۴۹ــ۱).

شکل ۴۹ــ۱ــ باز کردن اتصال بدنه باتری

به‌ترتیب زیر برای پیاده کردن شمع آب (واحد روی موتور)، که در روی سرسیلندر بسته می‌شود، اقدام کنید :

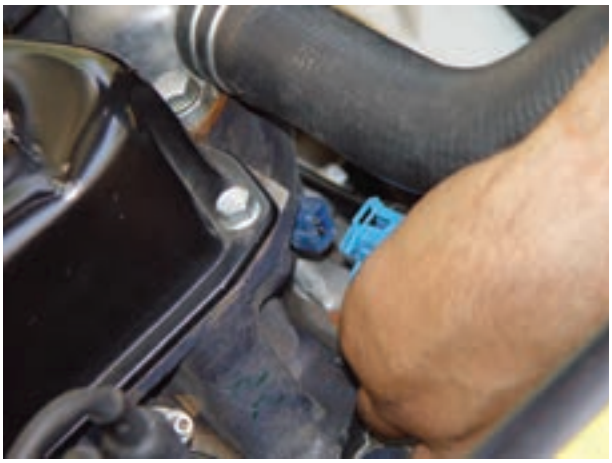

ــ سوکت اتصال سیم مدار نشان‌دهنده‌ی دمای آب را از روی شمع آب (فشنگی) جدا کنید (شکل ۵۰ــ۱).

شکل ۵۰ــ۱

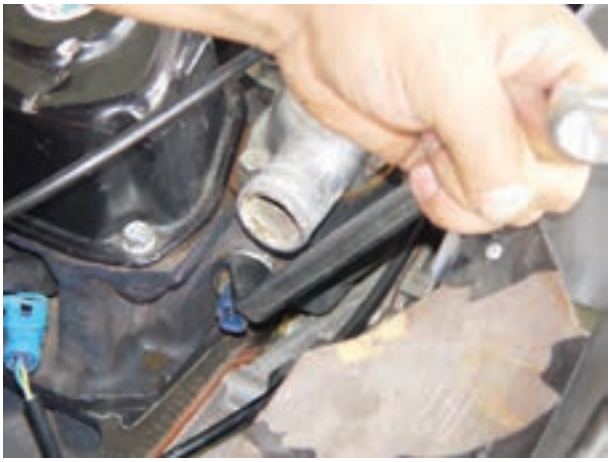

ــ به‌وسیله‌ی آچار مناسب، شمع آب را از محل خود باز کنید (شکل ۵۱ــ۱ــالف).

(الف)

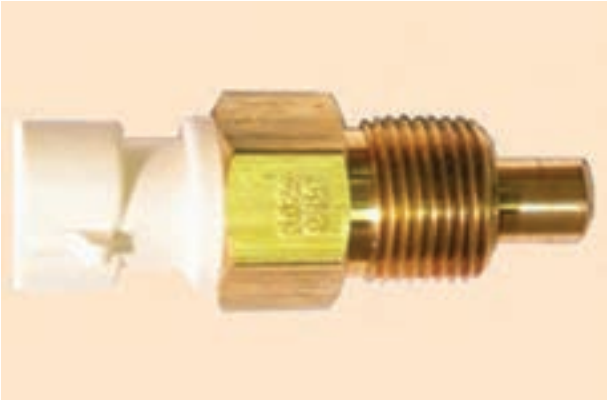

ــ در شکل ۵۱ــ۱ــب یک نوع شمع آب نشان داده شده است.

(ب)

شکل ۵۱ــ۱

به‌ترتیب زیر برای پیاده کردن شمع روغن (فشنگی روغن) اقدام کنید :

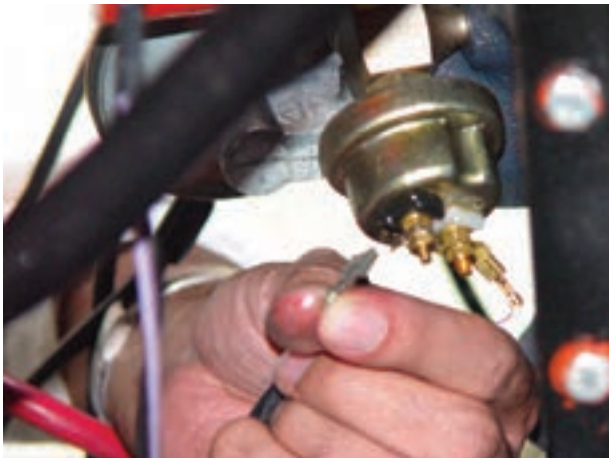

ــ سیم متصل به شمع فشار روغن را جدا کنید (شکل ۵۲ــ۱).

شکل ۵۲ــ۱

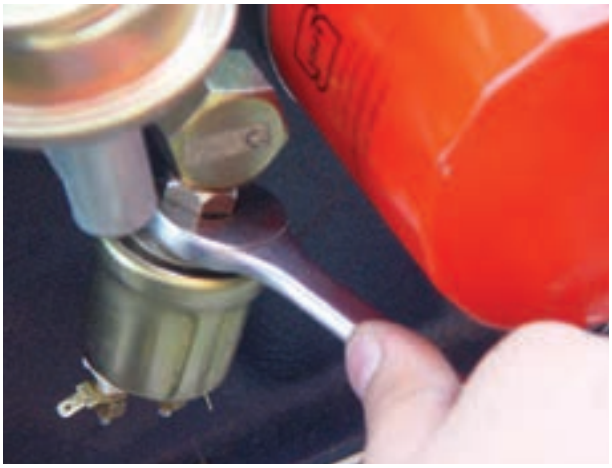

ــ با آچار مناسب واحد شمع روغن (مجموعه‌ی دیافراگم و اجزای داخلی آن) را باز کنید (شکل ۵۳ــ۱).

شکل ۵۳ــ۱

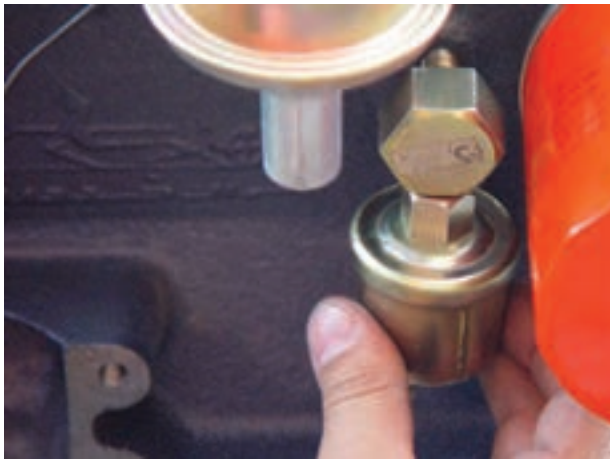

ـ شمع روغن را از روی پایه جدا کنید (شکل ۵۴ـ۱).

شکل ۵۴ـ۱

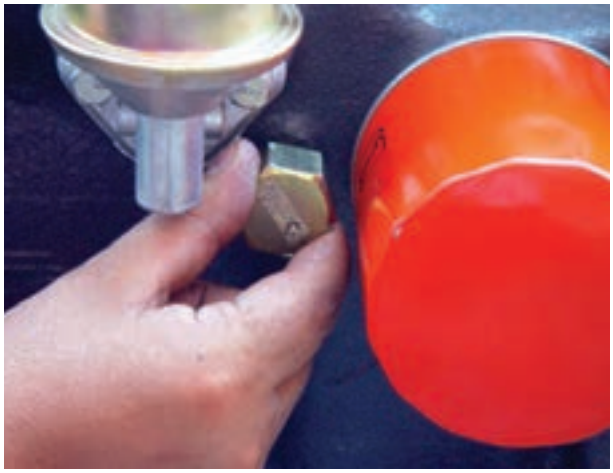

ـ پایه شمع روغن را از روی بلوکه‌ی سیلندر باز کنید (شکل ۵۵ـ۱).

شکل ۵۵ـ۱

به‌ترتیب زیر برای پیاده کردن واحد درجه‌ی باک (مجموعه‌ی شناور) اقدام کنید.

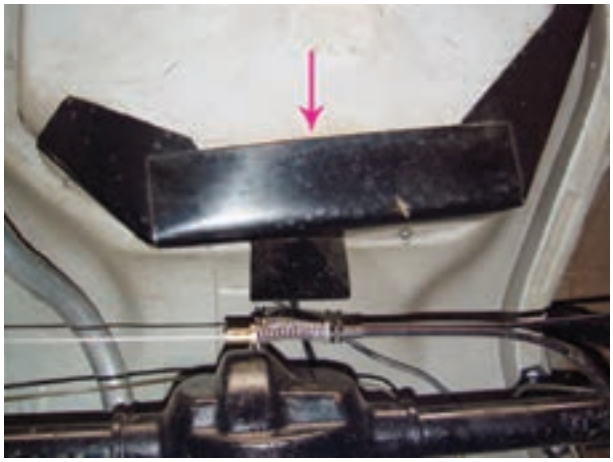

ـ مجموعه‌ی شناور (واحد درجه‌ی باک) در موقعیتی قرار دارد که بدون باز کردن سپر محافظ باک نمی‌توان آن را از محل خود در روی باک خودرو جدا کرد (شکل ۵۶ـ۱).

شکل ۵۶ـ۱

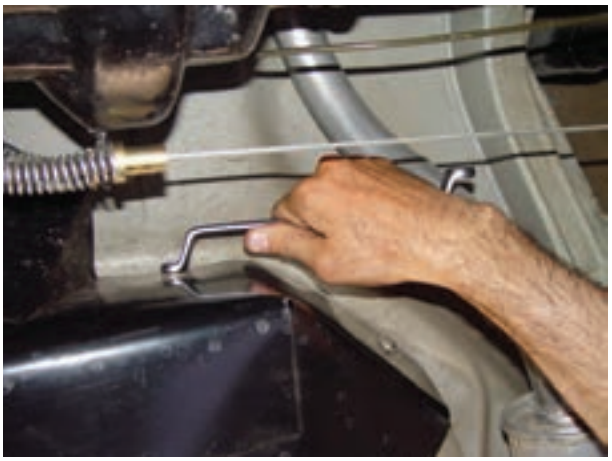

ــ به منظور دسترسی به مجموعه‌ی شناور واحد باک پیچ‌های سپر محافظتی را، مطابق شکل ۵۷ــ۱، باز و آن را پیاده کنید.

شکل ۵۷ــ۱

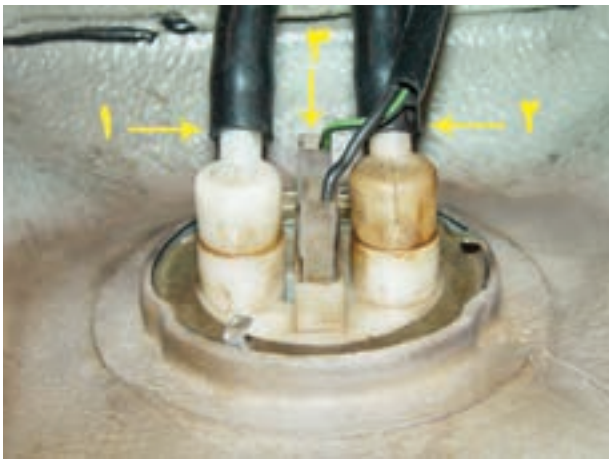

ــ شیلنگ لوله‌ی خروجی (۱) و لوله‌ی ورودی بنزین (۲) و دو فیش متصل به پایه‌های الکتریکی (۳) را جدا کنید (شکل ۵۸ــ۱).

شکل ۵۸ــ۱

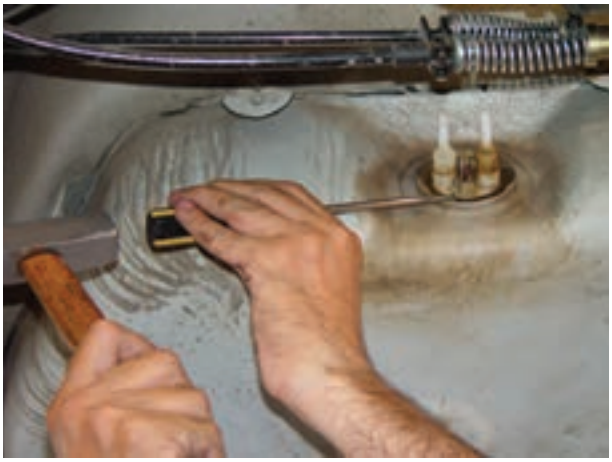

ــ مطابق شکل ۵۹ــ۱، حلقه‌ی نگه‌دارنده‌ی واحد شناور را باز و مجموعه‌ی شناور را خارج کنید.

شکل ۵۹ــ۱

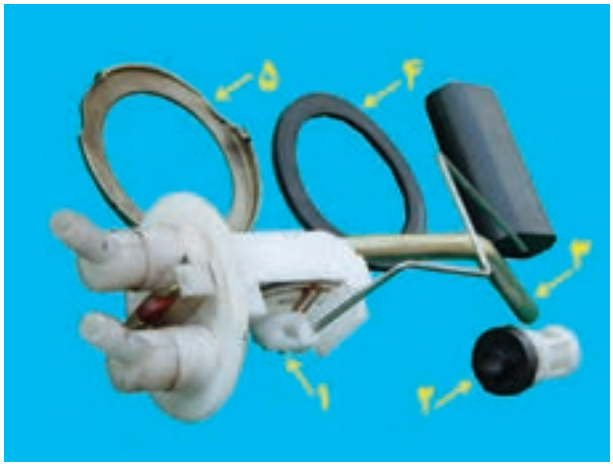

ــ در شکل ۶۰ــ۱ اجزای مجموعه‌ی شناور نشان داده شده است.

۱ــ بدنه‌ی اصلی

۲ــ فیلتر توری (که در ابتدای لوله‌ی ورودی نصب می‌شود.)

۳ــ لوله‌ی ورودی سوخت

۴ــ واشر آب‌بندی

۵ــ حلقه‌ی نگه‌دارنده

ــ برای سوار کردن قطعات، عکس مراحل پیاده کردن آن‌ها، عمل کنید.

شکل ۶۰ــ۱

۸ــ۱ــ مدار الکتریکی نشان‌دهنده‌ها

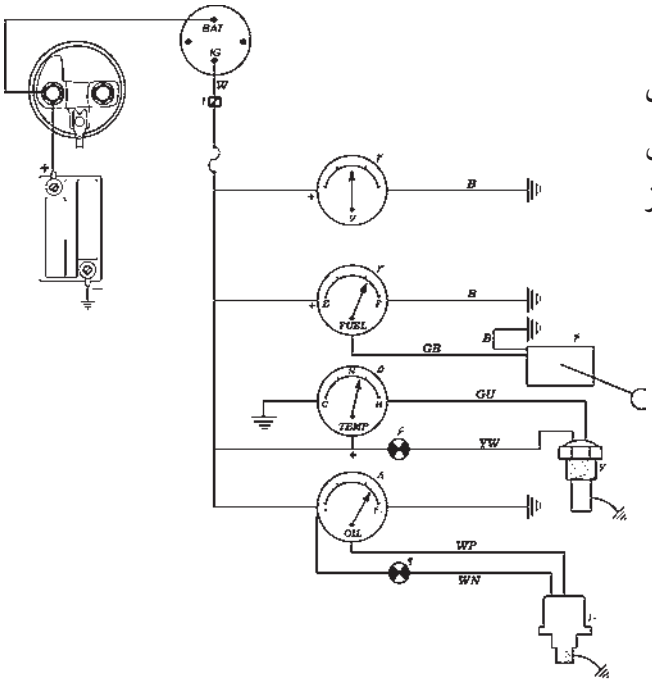

مدار الکتریکی نشان‌دهنده‌های نصب شده در پانل جلوی راننده در شکل ۶۱ــ۱ دیده می‌شود. در مدار الکتریکی نشان‌دهنده‌های دمای آب و فشار روغن از لامپ اخطار نیز استفاده می‌شود.

۱ــ اتصال مدار چاپی

۲ــ ولت‌متر

۳ــ درجه‌ی بنزین

۴ــ واحد سنجش بنزین باک

۵ــ درجه‌ی دمای آب

۶ــ لامپ اخطار دمای آب

۷ــ فشنگی دمای آب (شمع آب)

۸ــ درجه‌ی فشار روغن

۹ــ لامپ اخطار فشار روغن

۱۰ــ شمع روغن(فشنگی روغن)

شکل ۶۱ــ۱

زمان : ۴ ساعت

۹ــ۱ــ دستورالعمل سیم‌کشی مدار نشان‌دهنده‌ها

وسایل لازم:

سیم، سرسیم، فیوز، نشان‌دهنده‌های دمای آب، شمع آب، درجه‌ی فشار روغن، شمع روغن، درجه‌ی بنزین، مجموعه‌ی شناور (واحد درجه‌ی باک)، جعبه ابزار، موتور و تابلوی برق

آموزشی.

سیم‌کشی مدارهای نشان‌دهنده‌ها را در تابلوی برق کارگاه به‌ترتیب زیر اجرا کنید :

ــ قطعه سیم‌های مورد نیاز را در اندازه‌های لازم ببُرید و سرسیم‌های مناسب را به آن‌ها متصل کنید.

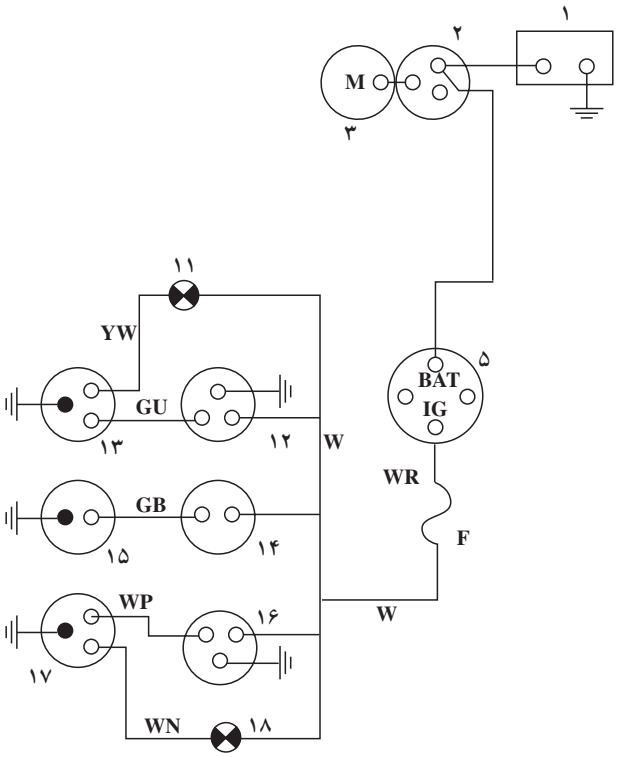

ــ با استفاده از مدار شکل ۶۲ــ۱، نشان‌دهنده‌ها را سیم‌کشی کنید.

ــ قطب‌های باتری را متصل و موتور را روشن کنید. با کنترل نشان‌دهنده‌ها صحت سیم‌کشی را مشاهده کنید.

۱ــ باتری ۲ــ اتوماتیک استارتر ۳ــ موتور استارتر ۵ــ سوئیچ ۱۱ــ چراغ اخطار دمای آب ۱۲ــ درجه‌ی حرارت‌سنج آب ۱۳ــ شمع آب ۱۴ــ درجه‌ی سوخت‌نما ۱۵ــ واحد شناور باک ۱۶ــ درجه‌ی فشارسنج روغن ۱۷ــ فشنگی یا شمع روغن ۱۸ــ لامپ اخطار فشار روغن

شکل ۶۲ــ۱

۱۰ــ۱ــ عیب‌یابی مدار نشان‌دهنده‌ها

عیوب متداول در مدارها نشان‌دهنده‌ی درجه آب، درجه‌ی بنزین (سوخت‌نما) و درجه‌ی فشار روغن (مطابق با جدول ۱ــ۱) است.

توجه:
قبل از عیب‌یابی فیوز مدار را کنترل کنید.

عیب	مراحل کنترل و عیب‌یابی
عقربه‌ی نشان‌دهنده‌ی درجه‌ی آب در شرایط مختلف از دمای آب موتور روی علامت (C) ثابت می‌ماند.	ــ سیم‌کشی و اتصالات مدار را کنترل کنید. ــ سیم متصل به شمع آب را اتصال بدنه کنید و عقربه‌ی نشان‌دهنده را کنترل نمایید. تغییر وضعیت در عقربه دلیل بر معیوب بودن شمع آب است. ــ در صورت سالم بودن شمع آب و سیم‌کشی مدار، می‌توان نتیجه گرفت که درجه‌ی آب معیوب است.
با روشن شدن موتور و برقراری مدار، عقربه‌ی نشان‌دهنده‌ی درجه‌ی آب روی علامت H قرار می‌گیرد.	ــ سیم بین نشان‌دهنده و شمع آب را کنترل و بررسی کنید تا اتصال بدنه نشده باشد. ــ سیم متصل به شمع آب را جدا کنید. حرکت عقربه به سمت علامت (C) نشان‌دهنده‌ی معیوب بودن شمع آب است. ــ سالم بودن شمع آب و سیم‌کشی مدار، نشان‌دهنده‌ی معیوب بودن درجه‌ی آب است.
عقربه‌ی نشان‌دهنده‌ی بنزین (سوخت‌نما) همواره روی علامت E (خالی بودن باک) قرار دارد.	ــ سیم بین سوخت‌نما و واحد باک را کنترل کنید تا اتصال بدنه نشده باشد. ــ سیم متصل به واحد باک را جدا کنید. حرکت عقربه‌ی نشان‌دهنده به سمت F دلیل معیوب بودن واحد درجه‌ی باک است. در غیر این‌صورت اتصالات سوخت‌نما را کنترل کنید. ــ در صورت سالم بودن سیم‌کشی مدار و واحد درجه‌ی باک، می‌توان نتیجه گرفت که واحد نشان‌دهنده‌ی روی پانل معیوب است.
عقربه‌ی نشان‌دهنده‌ی سوخت همواره روی F قرار دارد.	ــ سیم‌کشی مدار را از نظر قطع بودن کنترل کنید. ــ سیم متصل به واحد باک را اتصال بدنه کنید. حرکت عقربه به سمت E نشان‌دهنده‌ی معیوب بودن واحد درجه باک است. ــ سالم بودن واحد باک و مدار سیم‌کشی دلیل بر معیوب بودن سوخت‌نما است.
عقربه‌ی نشان‌دهنده‌ی فشار روغن همواره حداقل فشار را نشان می‌دهد.	ــ سیم متصل به شمع روغن را جدا کنید. اگر عقربه به سمت فشار زیاد حرکت کند نشان‌دهنده‌ی معیوب بودن شمع روغن است. ولی اگر عقربه روی حداقل فشار ثابت بماند اتصالات مدار را کنترل کنید. ــ سالم بودن شمع روغن و اتصالات مدار نشان‌دهنده‌ی معیوب بودن درجه‌ی فشارسنج است.

درجه‌ی فشار روغن همواره حداکثر فشار را نشان می‌دهد.	ــ سیم متصل به شمع روغن را اتصال بدنه نمایید. حرکت عقربه به سمت حداقل فشار، نشان‌دهنده‌ی سالم بودن درجه روغن و معیوب بودن شمع روغن است. در غیر این صورت اتصالات مدار را کنترل کنید. ــ در صورت سالم بودن شمع روغن و مدار سیم‌کشی می‌توان نتیجه گرفت که درجه‌ی روغن معیوب است.
لامپ اخطار فشار روغن در کلیه‌ی شرایط از کار موتور خاموش است.	ــ سیم اتصال لامپ به شمع روغن را جدا و اتصال بدنه کنید. درصورتی که لامپ روشن شود دلیل معیوب بودن شمع روغن است. ــ مدار لامپ به شمع روغن را کنترل کنید تا قطعی نداشته باشد. ــ با اتصال بدنه نمودن سیم متصل به شمع روغن، درصورتی که لامپ روشن نشود، دلیل سوختن لامپ است لذا لامپ را کنترل نمایید.
لامپ اخطار فشار روغن همواره روشن است.	ــ سیم متصل به شمع روغن را جدا کنید. درصورتی که لامپ خاموش شود دلیل آن معیوب بودن شمع روغن است. ــ با جدا کردن سیم شمع روغن اگر لامپ روشن بماند دلیل اتصال بدنه‌ی مدار است. سیم بین لامپ اخطار تا شمع روغن را بازدید و عیب آن را رفع کنید.

۱۱ــ۱ــ دستورالعمل آزمایش واحد درجه باک

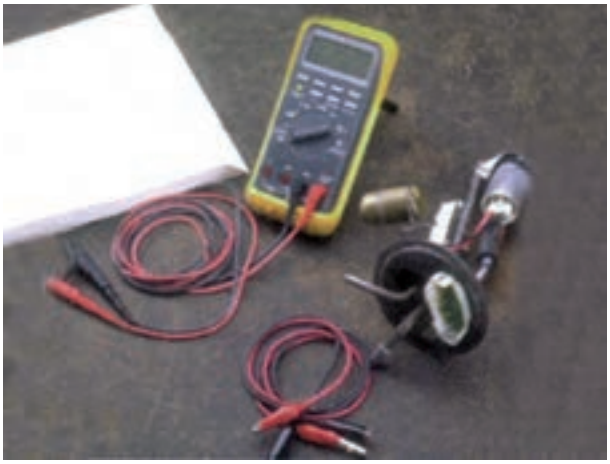

زمان : ۲ ساعت

وسایل لازم:

واحد درجه باک،

اهم‌متر،

کتاب راهنمای سرویس خودرو (شکل ۶۳ــ۱).

شکل ۶۳ــ۱

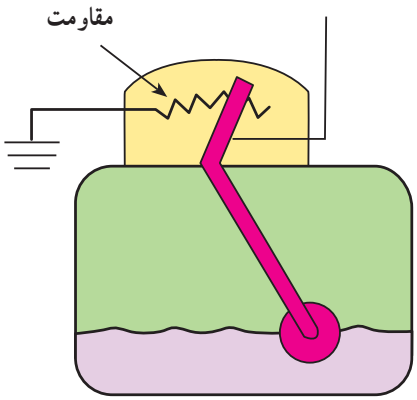

ـ مکانیزم واحد درجه‌ی باک در شکل شماتیک ۶۴ـ۱ نشان داده شده است.

شکل ۶۴ـ۱

ـ به‌ترتیب زیر برای آزمایش واحد درجه‌ی باک عمل کنید :

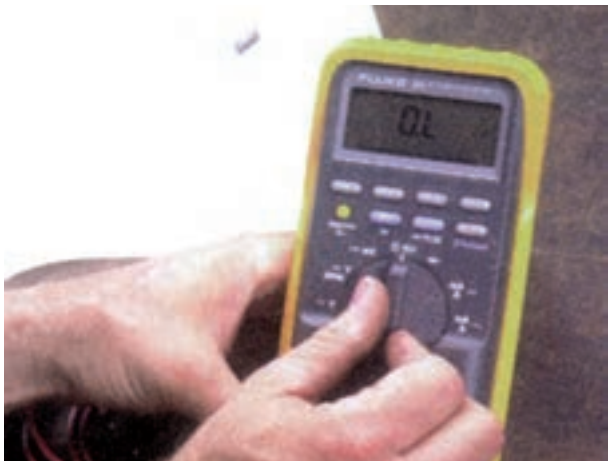

ـ سلکتور اهم‌متر را روی درجه‌ی اندازه‌گیری اهم قرار دهید (شکل ۶۵ـ۱).

شکل ۶۵ـ۱

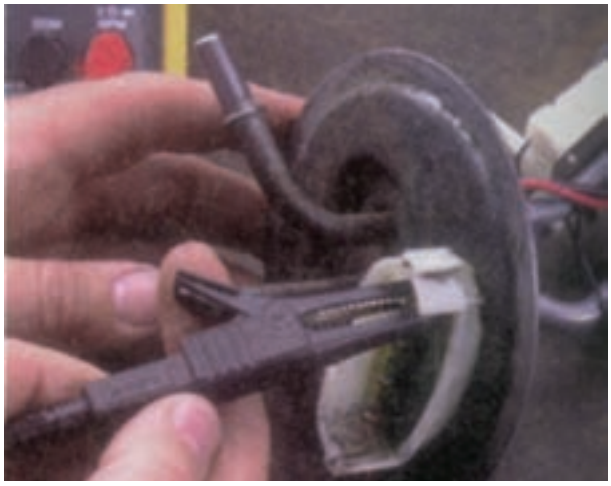

ـ سیم مشکی اهم‌متر را به ترمینال منفی (اتصال بدنه) واحد باک متصل کنید (شکل ۶۶ـ۱).

شکل ۶۶ـ۱

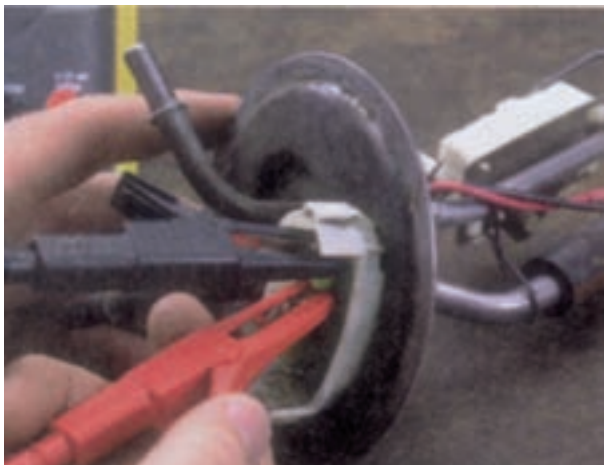

ــ سیم قرمز رنگ اهم‌متر را به ترمینال مثبت واحد باک متصل کنید (شکل ۶۷ــ۱).

شکل ۶۷ــ۱

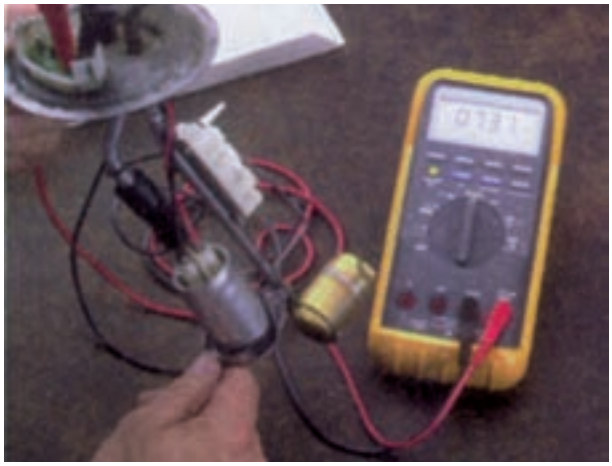

ــ مجموعه‌ی شناور (واحد درجه‌ی باک) را با دست نگه‌دارید. سپس شناور را در وضعیت E (خالی بودن باک) قرار دهید و مقدار مقاومت اندازه‌گیری شده توسط اهم‌متر را یادداشت کنید (شکل ۶۸ــ۱).

شکل ۶۸ــ۱

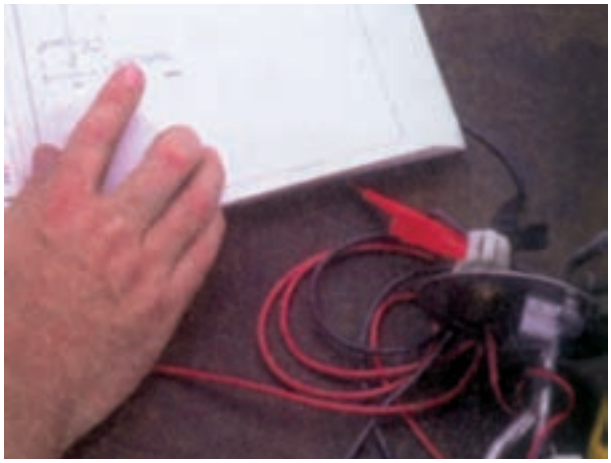

ــ مقدار اهم اندازه‌گیری شده را با مقدار توصیه شده، در دفترچه‌ی راهنمای تعمیراتی خودرو، مقایسه کنید (شکل ۶۹ــ۱).

شکل ۶۹ــ۱

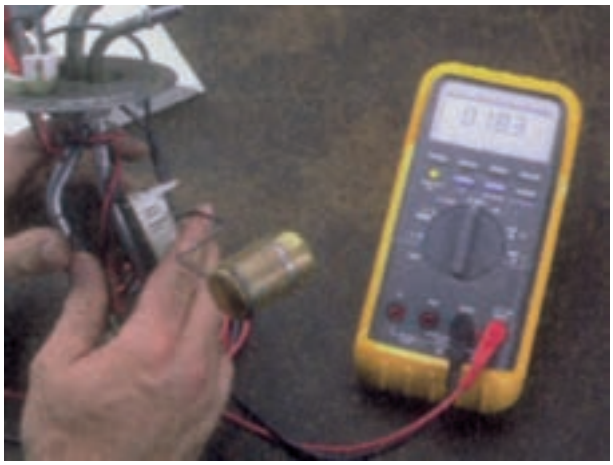

ــ شناور را به سمت حالت پُر بودن باک به آرامی حرکت دهید و هم‌زمان، مقدار اهم اندازه‌گیری شده را مشاهده کنید. تغییر در مقدار اندازه‌گیری شده سالم بودن رئوستا را نشان می‌دهد (شکل ۷۰ــ۱).

شکل ۷۰ــ۱

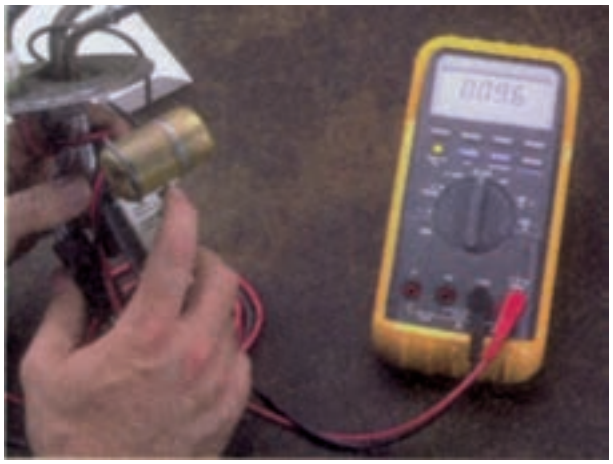

ــ شناور را در حالت F (پر بودن باک) قرار دهید و مقدار اهم اندازه‌گیری شده توسط اهم‌متر را(با مقدار توصیه شده‌ی کارخانه‌ی سازنده) مقایسه کنید (شکل ۷۱ــ۱).

شکل ۷۱ــ۱

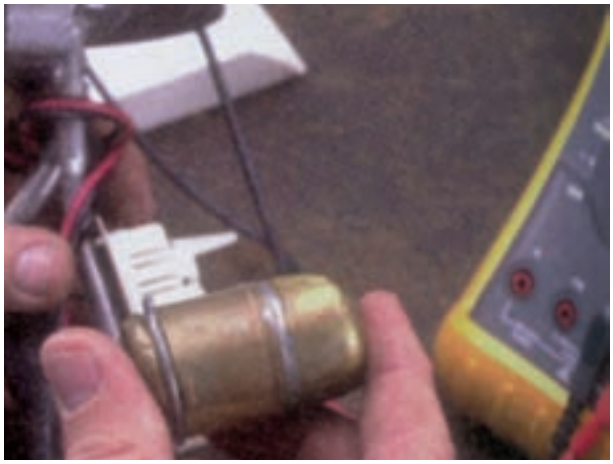

ــ شناور را، به‌منظور اطمینان از نداشتن سوراخ و تاب، کنترل و بررسی کنید (شکل ۷۲ــ۱).

شکل ۷۲ــ۱

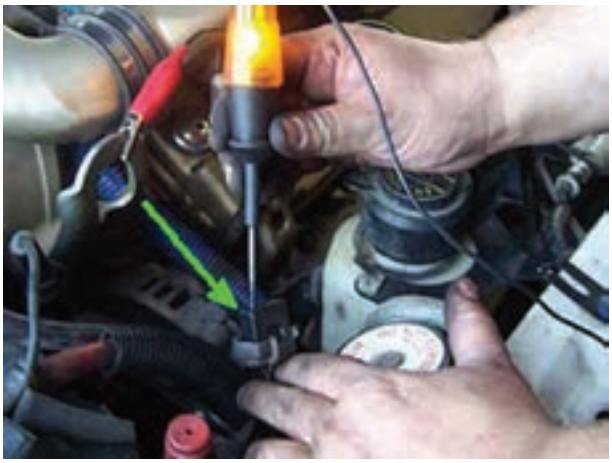

برای آزمایش سالم بودن سیم‌کشی مدار الکتریکی (پس از جدا کردن سوکت اتصال سیم‌کشی به شمع آب یا شمع روغن و یا واحد باک)، با استفاده از چراغ آزمایش، برقراری جریان الکتریکی باتری را در ترمینال مثبت سوکت یا کائوچویی آزمایش و بررسی کنید. شکل ۷۳ــ۱، نحوه‌ی انجام آزمایش را نشان می‌دهد.

شکل ۷۳ــ۱ــ آزمایش سیم‌کشی مدار

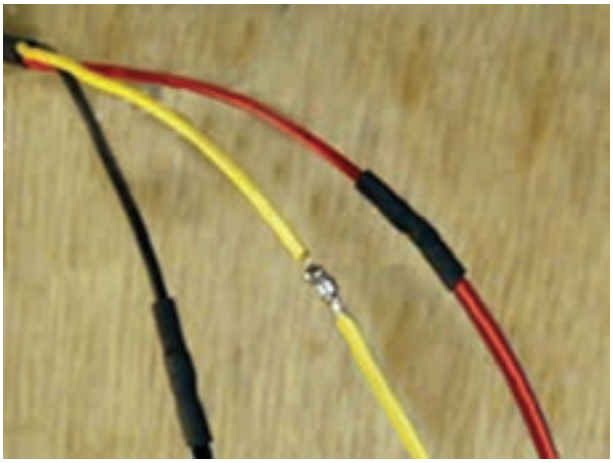

در صورت قطع شدن سیم مدار الکتریکی و یا آسیب دیدن روکش عایق سیم‌ها، ابتدا دو سر سیم قطع شده را به‌وسیله هویه لحیم‌کاری کنید. سپس محل اتصال را با استفاده از عایق تیوبی عایق‌کاری کنید. در شکل ۷۴ــ۱، اتصال سیم‌های قطع شده و عایق‌کاری آن‌ها نشان داده شده است.

شکل ۷۴ــ۱ــ رفع عیب سیم‌کشی مدار الکتریکی

آزمون پایانی (۱)

۱ــ طرز کار نشان‌دهنده‌ی درجه آب دو بوبینه را در حالت‌های سرد و گرم بودن آب موتور، توضیح دهید.

۲ــ در مدار شماتیک نشان داده شده در شکل، نام قسمت‌های مختلف را بنویسید و طرز کار آن‌را توضیح دهید.

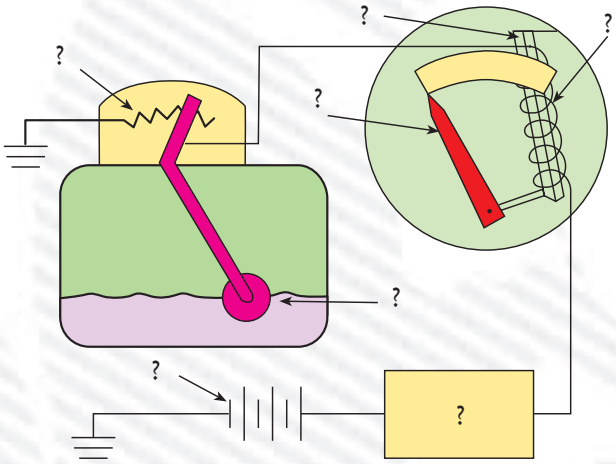

۳ــ قطعه نشان داده شده در شکل را نام ببرید و عملکرد آن را توضیح دهید.

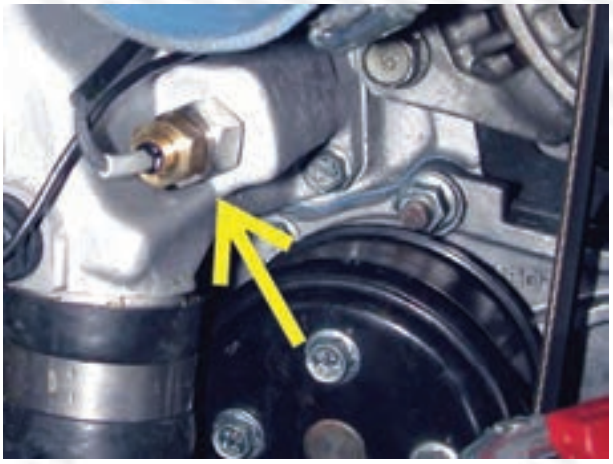

۴ــ وظیفه‌ی رگلاتور تنظیم ولتاژ را توضیح دهید.

۵ــ اصول کار نشان‌دهنده‌ی فشار روغن نوع انبساطی را توضیح دهید.

۶ــ اگر سیم بین نشان‌دهنده‌ی درجه‌ی آب و شمع آب اتصال بدنه شود :

الف ــ عقربه‌ی نشان‌دهنده روی علامت C قرار می‌گیرد.

ب ــ عقربه‌ی نشان‌دهنده روی علامت N قرار می‌گیرد.

ج ــ عقربه‌ی نشان‌دهنده روی علامت H قرار می‌گیرد.

د ــ عقربه‌ی نشان‌دهنده نوسان می‌کند.

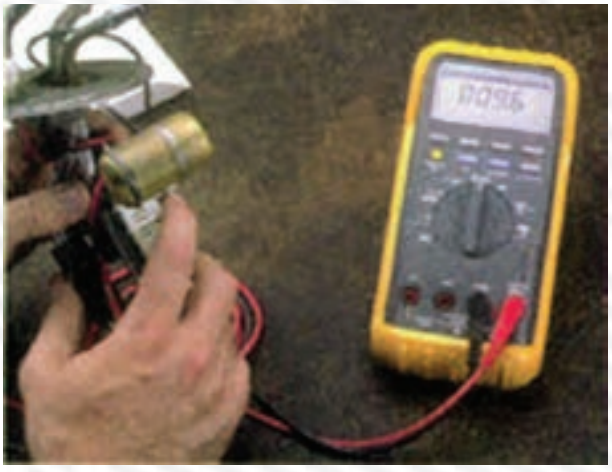

۷ــ نحوه‌ی آزمایش واحد باک را توضیح دهید.

واحد کار دوم

توانایی نصب و پیاده کردن و سیم‌کشی مدار برف‌پاک‌کن و شیشه‌شوی

هدف کلی

پیاده و نصب، عیب‌یابی و رفع عیب و سیم‌کشی مدار برف‌پاک‌کن و شیشه‌شوی

هدف‌های رفتاری: فراگیرنده پس از آموزش این واحد کار قادر خواهد بود:

- اصول کار و ساختمان انواع برف‌پاک‌کن را شرح دهد.
- برف‌پاک‌کن را پیاده و سوار کند.
- مدار الکتریکی سیستم برف‌پاک‌کن را عیب‌یابی کند.
- اصول کار و ساختمان شیشه‌شوی را شرح دهد.
- شیشه‌شوی را پیاده و سوار کند.
- مدار الکتریکی شیشه‌شوی را عیب‌یابی کند.
- مدار الکتریکی شیشه‌شوی و برف‌پاک‌کن را سیم‌کشی کند.

ساعات آموزش		
نظری	عملی	جمع
۲	۱۰	۱۲

پیش‌آزمون (۲)

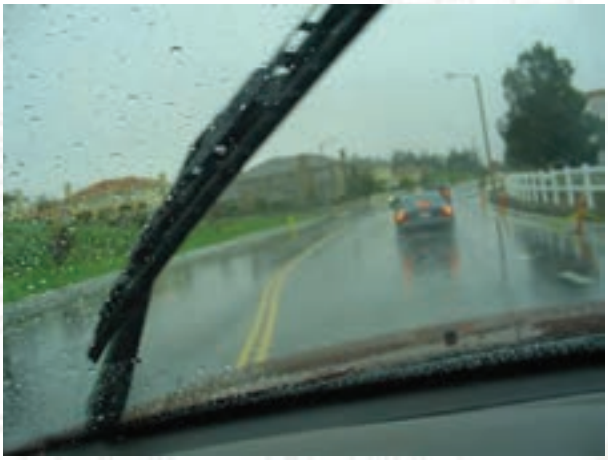

۱ــ سیستم برف‌پاک‌کن به چه منظوری طراحی و در خودروها نصب می‌شود؟ با توجه به شکل، عملکرد آن را توضیح دهید.

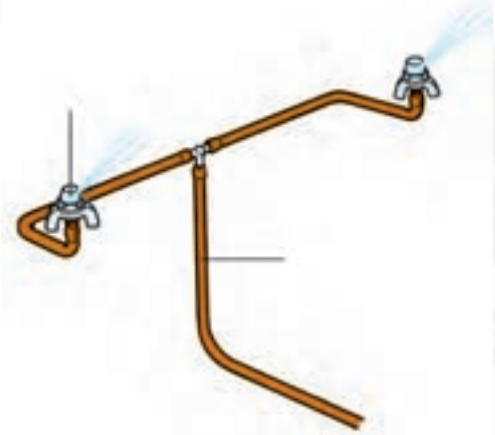

۲ــ آن‌چه را که از شکل متوجه می‌شوید بیان کنید.

۳ــ در کدام قسمت‌های خودرو از سیستم برف‌پاک‌کن استفاده می‌شود؟

۴ــ برای جدا کردن لاستیک تیغه‌ی برف‌پاک‌کن از روی شیشه‌ی خودرو، در زمان برودت هوا و یخ‌زدگی آن، کدام عمل صحیح است؟

الف) به‌کار انداختن سیستم برف‌پاک‌کن
ب) استفاده از آب ولرم و بخاری خودرو
ج) استفاده از آب جوش
د) اعمال نیرو به تیغه برف‌پاک‌کن

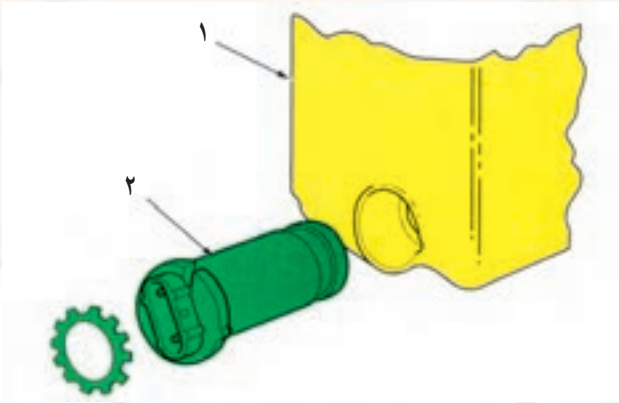

۵ــ قطعه‌های شماره‌ی ۱ و ۲ نشان داده شده در شکل را نام ببرید.

۱ــ۲ــ آشنایی با برف‌پاک‌کن، انواع و کاربرد آن

سیستم برف‌پاک‌کن برای تمیزکردن شیشه‌ی جلو و عقب خودروها در شرایط بارش برف و باران و موقعیت‌های خاص مانند پاشیده شدن آب‌های موجود در مسیر حرکت و ...، به‌منظور افزایش دید راننده، طراحی و نصب می‌شود (شکل ۱ــ۲ الف و ب).

سیستم برف‌پاک‌کن‌های نصب شده در خودروها عموماً دوسرعته یا چند سرعته و تایمردار هستند. نوع تایمردار به راننده‌ی خودرو امکان می‌دهد تا برحسب شرایط موجود از سیستم برف‌پاک‌کن استفاده کند.

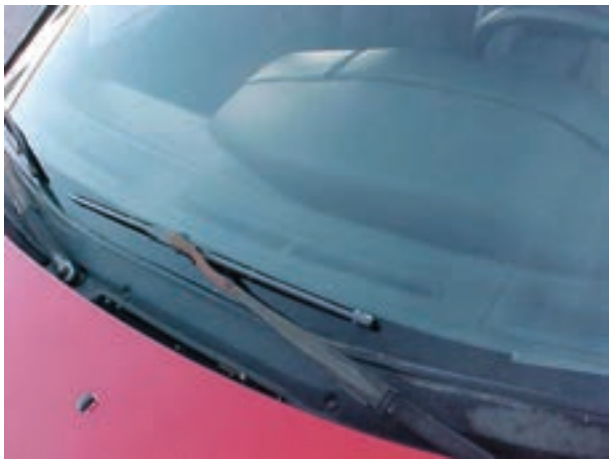

الف) برف‌پاک‌کن شیشه جلو در یک نوع خودرو

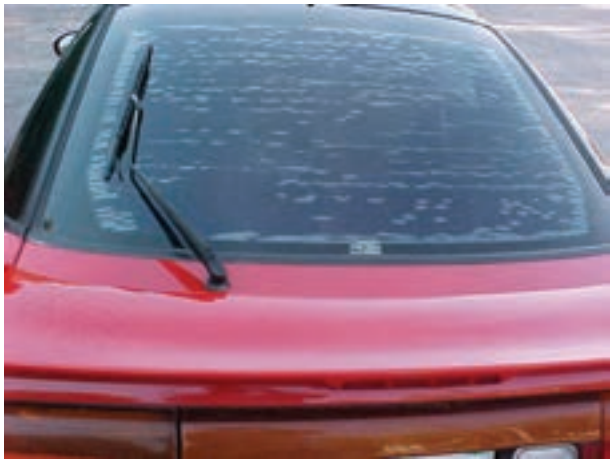

ب) برف‌پاک‌کن عقب یک نوع خودرو

توجه:

زمانی که لاستیک تیغه‌های برف‌پاک‌کن در اثر برودت هوا در زمستان به شیشه‌ی خودرو چسبیده باشد از ریختن آب جوش به روی تیغه‌های برف پاک‌کن و یا اعمال نیروی مکانیکی، به منظور جدا کردن آن‌ها از روی شیشه، خودداری کنید. روش صحیح برای این‌کار روشن نمودن بخاری و استفاده از حرارت آن است.

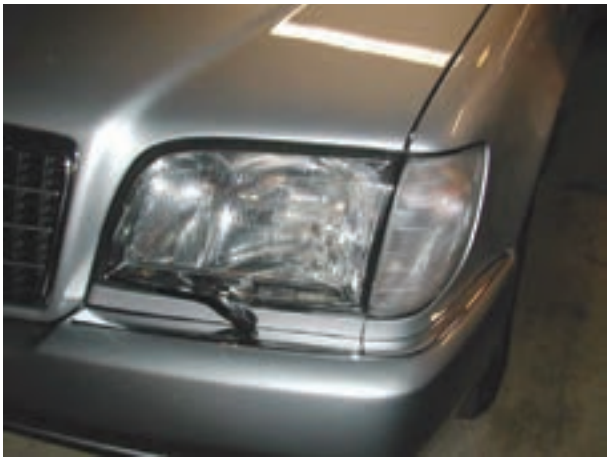

در بعضی از خودروها، برای تمیزکردن بلوری چراغ‌های جلو (به‌منظور جلوگیری از کاهش تابش نور لامپ‌ها)، تجهیزات برف‌پاک‌کن پیش‌بینی و نصب می‌شود (شکل ۱ــ۲ــ ج).

ج) برف‌پاک‌کن چراغ های جلو

شکل ۱ــ۲

۲ــ۲ــ ساختمان سیستم برف‌پاک‌کن

سیستم برف‌پاک‌کن از قسمت‌های زیر تشکیل یافته است :

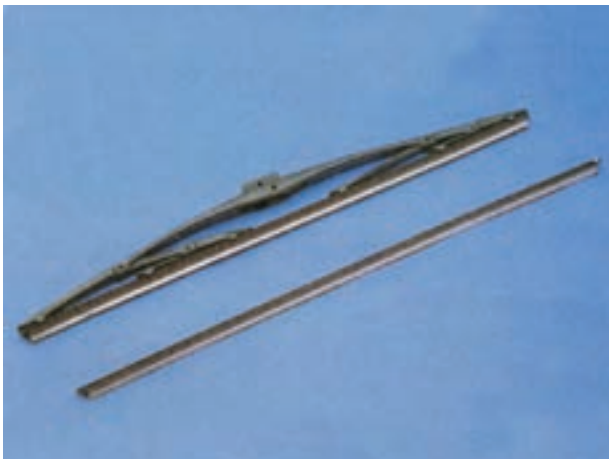

۱ــ۲ــ۲ــ تیغه‌ی برف‌پاک‌کن: تیغه‌ی برف‌پاک‌کن روی بازوها نصب می‌شود و دارای لاستیکی است که هنگام حرکت تیغه، با سطح شیشه‌ی خودرو تماس می‌یابد و برف و باران روی شیشه را برای بهتر شدن دید راننده جارو می‌کند. درشکل ۲ــ۲، تیغه‌ی برف‌پاک‌کن یک نوع خودرو دیده می‌شود.

حوزه‌ی عمل برف‌پاک‌کن محدود است و برحسب طول تیغه، قسمتی از شیشه پاک می‌شود.

شکل ۲ــ۲

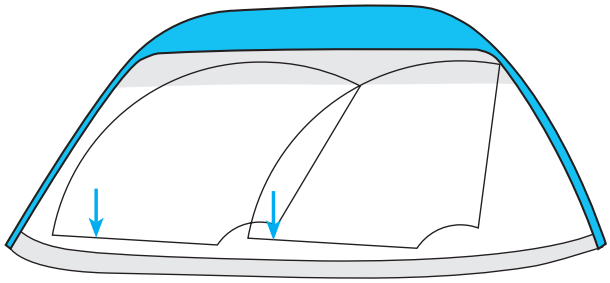

درشکل ۳ــ۲ محدوده‌ی عمل برف پاک‌کن به‌صورت شماتیک نشان داده شده است.

شکل ۳ــ۲

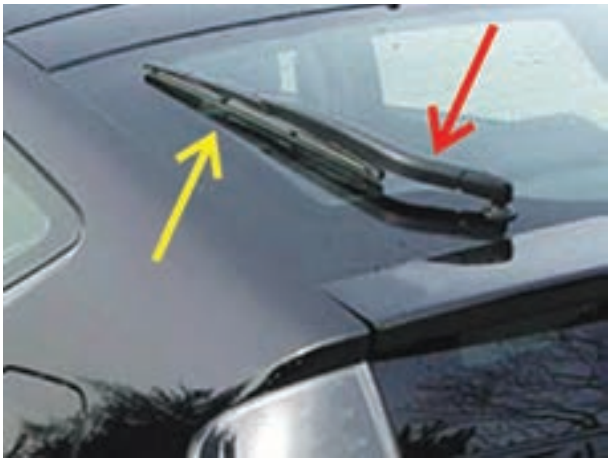

در شکل ۴ــ۲ تیغه‌ی برف‌پاک‌کن با فلش زرد رنگ و بازوی برف‌پاک‌کن با فلش قرمز نشان داده شده است.

شکل ۴ــ۲

۲ــ۲ــ۲ــ موتور برف‌پاک‌کن و اهرم‌بندی آن:

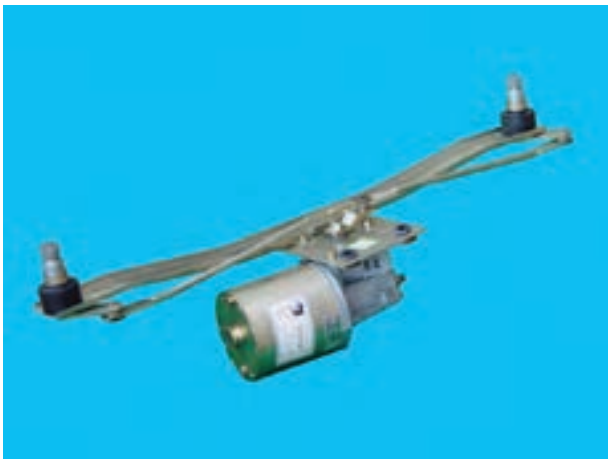

موتور برف‌پاک‌کن یک موتورالکتریکی است که حرکت دورانی محور آن توسط اهرم‌بندی خاصی به بازوهای برف‌پاک‌کن منتقل می‌شود. مکانیزم اهرم‌بندی به‌نحوی طراحی شده که بازوها چرخش پیش‌بینی شده‌ای را اجرا می‌کنند. در شکل ۵ــ۲، موتور یک نوع برف‌پاک‌کن و اهرم‌بندی آن نشان داده شده است.

شکل ۵ــ۲

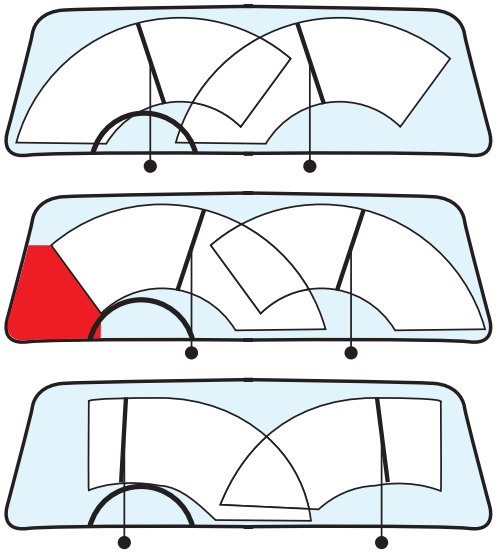

جهت چرخش بازوها و تیغه‌های برف‌پاک‌کن در همه‌ی خودروها یکسان نیست و تحت‌تأثیر مکانیزم اهرم‌بندی سیستم برف‌پاک‌کن، با یکدیگر متفاوت‌اند. درشکل ۶ ــ۲ــ الف، سه نوع طرح سیستم برف‌پاک‌کن خودروهای سواری، از نظر جهت چرخش تیغه‌های برف‌پاک‌کن و محدوده‌ی عملکرد هر کدام، به‌صورت شماتیک نشان داده شده است.

(الف)

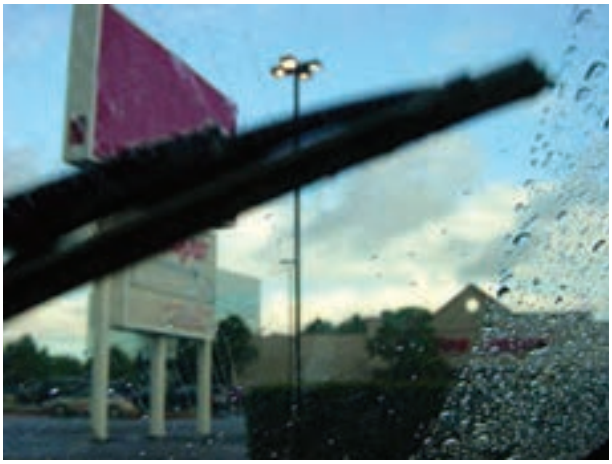

در روی بازوهای برف‌پاک‌کن، فنری تعبیه شده است که همواره تیغه‌ی برف‌پاک‌کن را به سطح شیشه‌ی خودرو فشار می‌دهد. اعمال نیرو از طریق فنر و خاصیت ارتجاعی لاستیک تیغه‌های برف‌پاک‌کن باعث می‌شود که هنگام حرکت تیغه بر روی سطح شیشه، لاستیک تیغه‌ها با فرم منحنی شیشه‌ی خودرو منطبق شود و قطره‌های آب و برف را از روی سطح شیشه به‌خوبی پاک کند. درشکل ۶ــ۲ــ ب، عملکرد برف‌پاک‌کن یک نوع خودرو دیده می‌شود.

(ب)

شکل ۶ــ۲

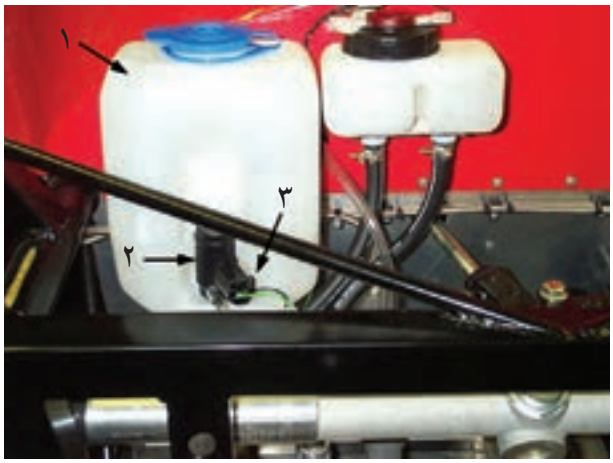

۳ــ۲ــ۲ــ مدار شیشه‌شوی: مدار شیشه‌شوی شامل مخزن آب، موتور الکتریکی و پمپ آب، لوله‌های پلاستیکی انتقال آب و نازل‌ها است. پمپ الکتریکی کوچکی در روی مخزن آب مدار شیشه‌شوی تعبیه شده است که مقدار آب مورد نیاز برای شست‌وشوی شیشه‌ی جلوی راننده را، تحت فشار به داخل لوله‌های پلاستیکی متصل به نازل‌ها ارسال می‌کند. درشکل شماره‌ی ۷ــ۲ مخزن آب شیشه‌شوی با شماره‌ی (۱)، پمپ الکتریکی با شماره‌ی (۲) و سوکت اتصال سیم‌کشی مدار به پمپ الکتریکی با شماره‌ی (۳) نشان داده شده است.

شکل ۷ــ۲ــ مخزن و پمپ آب شیشه‌شوی

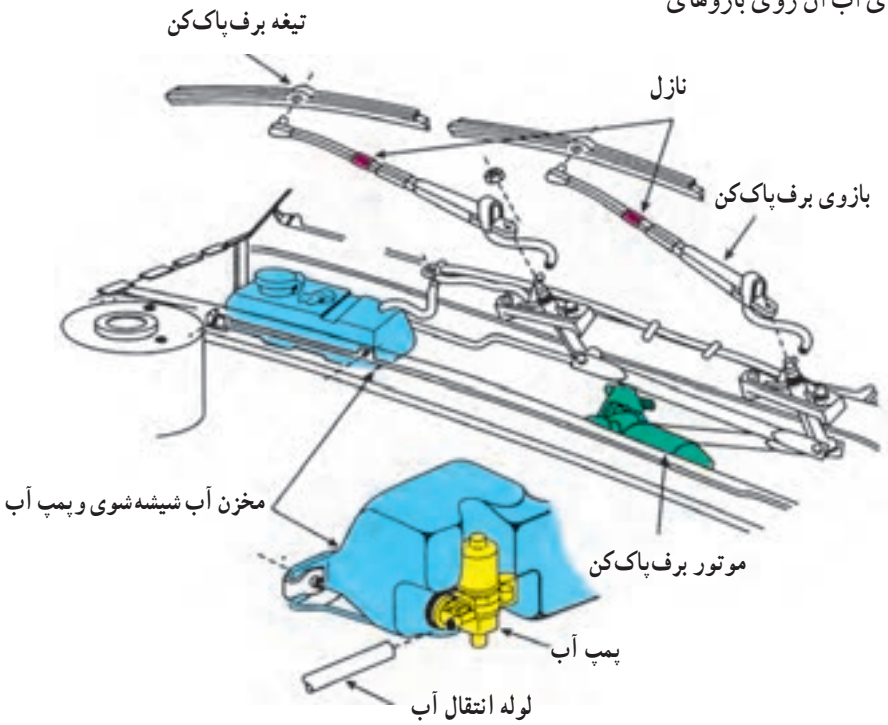

نازل‌ها معمولاً در روی درِ موتور و یا روی بازوهای برف‌پاک‌کن نصب می‌شود. در شکل ۸ــ۲، سیستم برف‌پاک‌کن خودرویی نشان داده شده است که نازل‌های آب آن روی بازوهای برف‌پاک‌کن‌ها تعبیه شده است.

شکل ۸ ــ۲

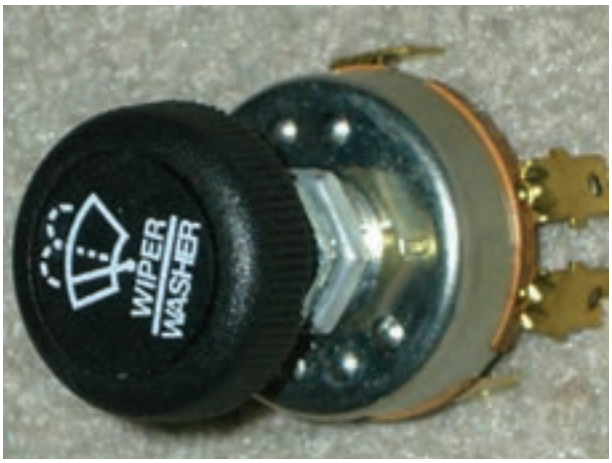

ــ سوییچ راه‌انداز برف‌پاک‌کن خودروهای سواری، معمولاً روی پانل جلوی راننده و یا روی دسته‌ی راهنما قرار دارد، که می‌توان با انتخاب وضعیت‌های مختلف برای کار برف‌پاک‌کن از آن استفاده نمود. درشکل ۹ــ۲، یک نوع از سوئیچ‌های برف‌پاک‌کن قابل نصب در روی پانل جلوی راننده نشان داده شده است.

شکل ۹ــ۲ــ سوئیچ برف‌پاک‌کن

در اکثر خودروهای جدید، سوئیچ برف‌پاک‌کن روی دسته راهنما و یا به‌صورت مستقل روی میله‌ی فرمان خودرو نصب می‌شود. مدار برف‌پاک‌کن این خودروها تایمردار است و می‌توان آهنگ حرکت تیغه‌های برف‌پاک‌کن (سرعت حرکت تیغه‌ها) و تناوب کارکرد آن‌ها را (برحسب امکانات طراحی شده در سیستم راه‌انداز خودرو) تعیین نمود. درشکل ۱۰ــ۲، سوئیچ راه‌انداز برف‌پاک‌کن‌های یک نوع خودرو نشان داده شده است. این نوع سوئیچ‌ها بر مبنای طراحی کارخانه‌ی سازنده در سمت راست و یا سمت چپ قاب فرمان نصب می‌شود.

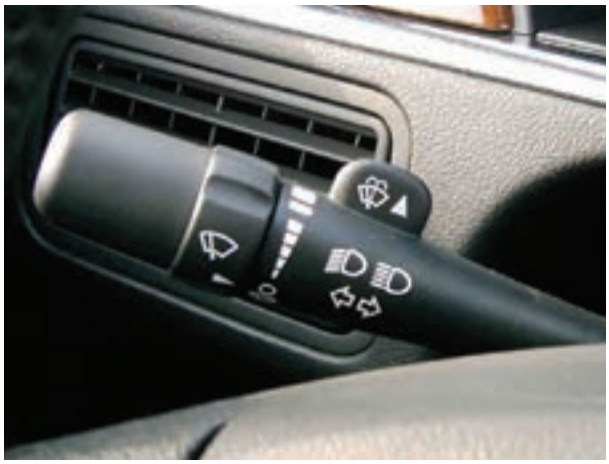

در شکل ۱۰ــ۲ نمونه‌هایی از سوئیچ‌ها نشان داده شده است.

شکل ۱۰ــ۲ــ سوئیچ برف‌پاک‌کن تایمردار

۳ــ۲ــ طرز کار موتور برف‌پاک‌کن دوسرعتی

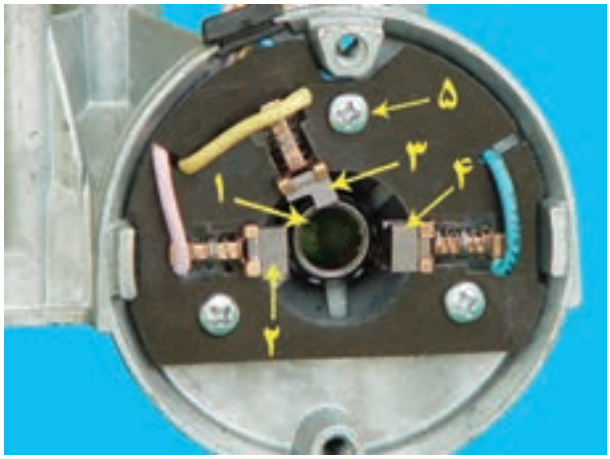

در این نوع موتور، بالشتک‌ها آهنربای دائم است و در روی کلکتور آن سه عدد زغال قرار دارد که یکی از زغال‌ها منفی و دو زغال دیگر مثبت هستند (شکل ۱۱ــ۲).

۱ــ بوش آرمیچر ۲ــ زغال مثبت ۳ــ زغال کمکی (دور تند) ۴ــ زغال منفی ۵ــ پیچ صفحه زغال‌ها (سه عدد)

شکل ۱۱ــ۲

وقتی که سوئیچ برف‌پاک‌کن در حالت دورِ کُند قرار گیرد، جریان باتری از طریق iG سوئیچ جرقه، ترمینال شماره‌ی ۲ و شماره‌ی ۳ سوئیچ برف‌پاک‌کن، شماره‌ی ۵ ترمینال موتور برف پاک‌کن به زغال مثبت (۹) می‌رسد و موتور برف‌پاک‌کن را به چرخش درمی‌آورد (شکل ۱۲ــ۲). در حالت دور تند سوئیچ برف‌پاک‌کن، علاوه بر مدار حالت دور تند جریان باتری، از طریق iG سوئیچ جرقه، ترمینال شماره‌ی ۲ و شماره‌ی ۱ سوئیچ برف‌پاک‌کن، شماره ۵ ترمینال موتور برف‌پاک‌کن به زغال کمکی دور تند (۱۰) می‌رسد، که با افزایش جریان، دور برف‌پاک‌کن نیز افزایش می‌یابد و به سرعت حرکت تیغه‌های برف‌پاک‌کن افزوده می‌شود (شکل ۱۲ــ۲). زمانی که سوئیچ برف‌پاک‌کن در حالت خاموش قرار می‌گیرد ارتباط ترمینال شماره‌ی ۲ سوئیچ برف‌پاک‌کن با ترمینال‌های شماره‌ی (۳) و (۱) سوئیچ قطع می‌شود در این حالت برای متوقف شدن تیغه‌های برف‌پاک‌کن در ابتدای کورس خود، از یک پلاتین و بادامک استفاده شده است که اگر تیغه‌ها در ابتدای کورس خود قرار نگرفته باشند جریان باتری را از طریق iG سوئیچ ترمینال شماره‌ی ۲ سوئیچ برف‌پاک‌کن، شماره‌ی ۴ ترمینال موتور برف‌پاک‌کن، پلاتین شماره‌ی ۲ ترمینال موتور برف‌پاک‌کن، ترمینال شماره‌ی ۵ و ۳ سوئیچ برف‌پاک‌کن و شماره‌ی ۵ ترمینال روی موتور برف‌پاک‌کن به زغال مثبت ۹ (دور کند) می‌رود و قطع شدن حرکت موتور جلوگیری می‌کند. زمانی که تیغه‌ها به ابتدای کورس خود برسند بادامک، زائده‌ی روی پلاتین را حرکت می‌دهد و با بازشدن دهانه‌ی پلاتین، برف‌پاک‌کن‌ها متوقف می‌شوند.

۴ــ۲ــ دستورالعمل پیاده و سوار کردن برف‌پاک‌کن‌ها و شیشه‌شوی

وسایل لازم:

آچار پیچ‌گوشتی تخت و چهارسو

آچار یکسر تخت و رینگی

خودرو

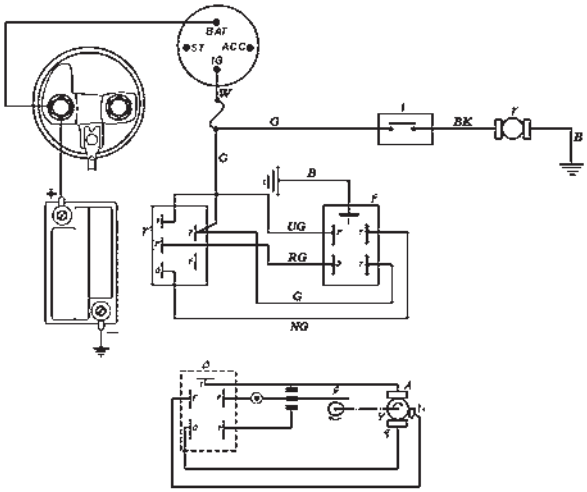

به ترتیب زیر برای پیاده کردن مجموعه‌ی برف‌پاک‌کن‌ها

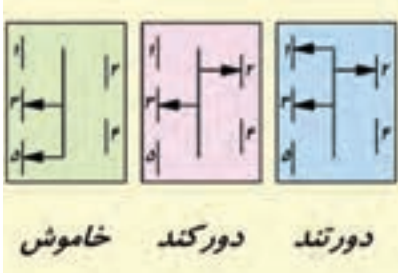

۱ــ سوئیچ فشاری ۲ــ موتور پمپ آب ۳ــ سوئیچ برف‌پاک‌کن ۴ــ ترمینال موتور برف‌پاک‌کن ۵ــ تصویر پشت ترمینال برف‌پاک‌کن ۶ــ پلاتین و بادامک برگردان تیغه ۷ــ آرمیچر برف‌پاک‌کن ۸ــ زغال منفی ۹ــ زغال مثبت

شکل ۱۲ــ۲ــ مدار برف‌پاک‌کن و شیشه‌شوی و حالت‌های مختلف سوئیچ برف‌پاک‌کن

زمان : ۳ساعت

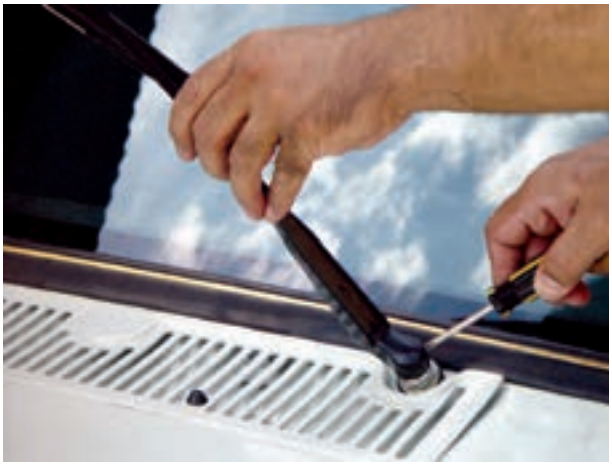

شکل ۱۳ــ۲

اقدام کنید :

ــ اتصال بدنه‌ی باتری را جدا کنید.

ــ بازوی برف‌پاک‌کن را بالا بیاورید و با اهرم کردن پیچ‌گوشتی (مطابق شکل ۱۳ــ۲) مجموعه‌ی بازو و تیغه را از روی پایه جدا کنید.

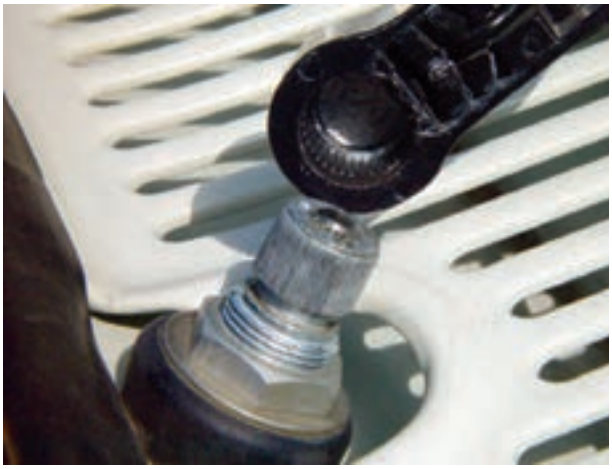

شکل ۱۴ــ۲

ــ اگر اتصال پایه به بازو به‌صورت هزار خار باشد، در صورت ساییدگی و خوردگی هزار خار، آن را تعویض کنید (شکل ۱۴ــ۲).

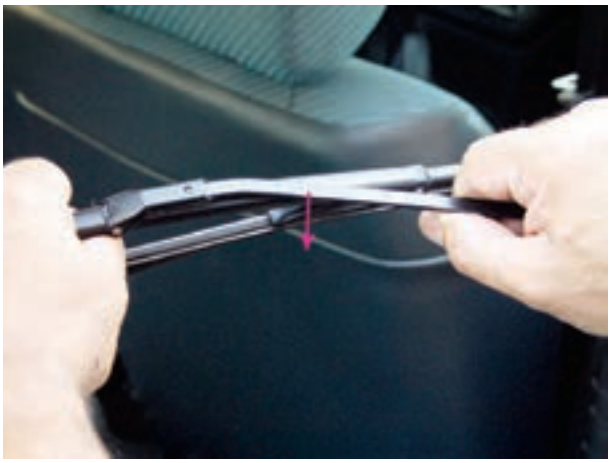

(الف)

ــ تیغه‌ی برف پاک‌کن را، با آزاد کردن خار روی بازو، جدا کنید (شکل ۱۵ــ۲).

در حالت عادی فنر طراحی شده در محل اتصال بازو به تیغه‌ی برف‌پاک‌کن باعث درگیری و ثابت شدن تیغه در روی بازوی برف پاک‌کن می‌شود. ابتدا با وارد نمودن نیرو به بازوی برف پاک‌کن در جهت فلش شکل۱۵ــ۲ــ الف، فنر تحت تأثیر قرار می‌گیرد و خار روی بازو از محل خود در روی اهرم‌بندی تیغه‌ی برف پاک‌کن آزاد می‌شود.

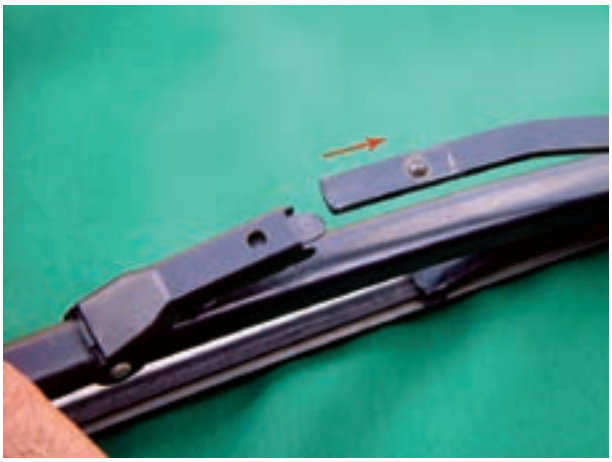

(ب)

شکل ۱۵ــ۲

در جهت فلش نشان داده شده در شکل۱۵ــ۲ــب تیغه را از روی بازو جدا کنید.

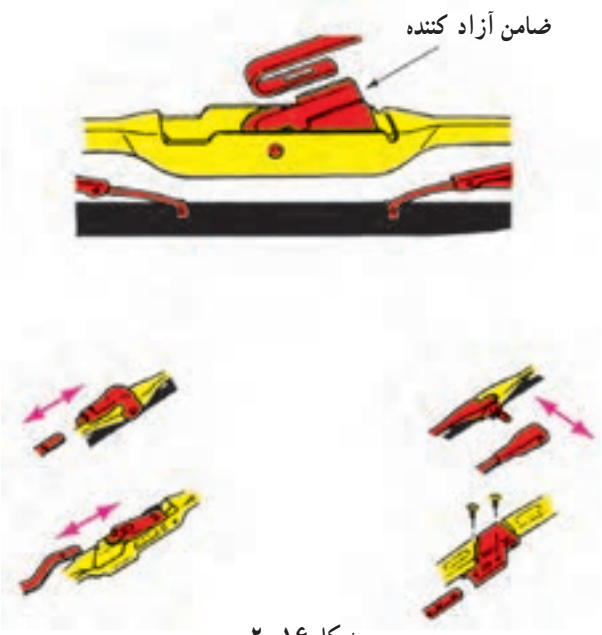

اتصال تیغه‌ی برف‌پاک‌کن‌ها به بازوی آن در طرح‌های مختلفی ساخته می‌شود. نمونه‌هایی از اتصال در شکل ۱۶ـ۲ نشان داده شده است.

شکل ۱۶ـ۲

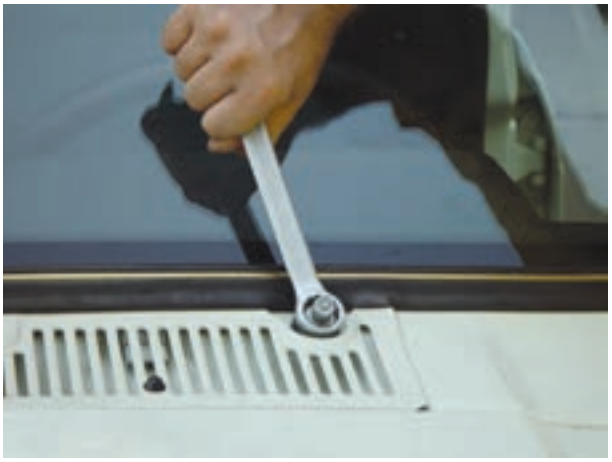

ـ با آچار مناسب مهره‌ی پایه‌ی تیغه‌ها را بازکنید (شکل ۱۷ـ۲).

شکل ۱۷ـ۲

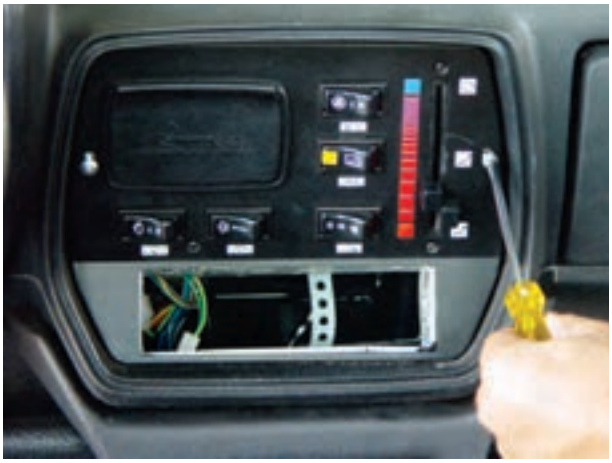

ـ صفحه سوئیچ‌های روی داشبورد جلوی راننده را با بازکردن دو عدد پیچ نگه‌دارنده‌ی آن خارج کنید تا دسترسی به موتور و اهرم‌بندی برف‌پاک‌کن‌ها ساده‌تر شود (شکل ۱۸ـ۲).

شکل ۱۸ـ۲

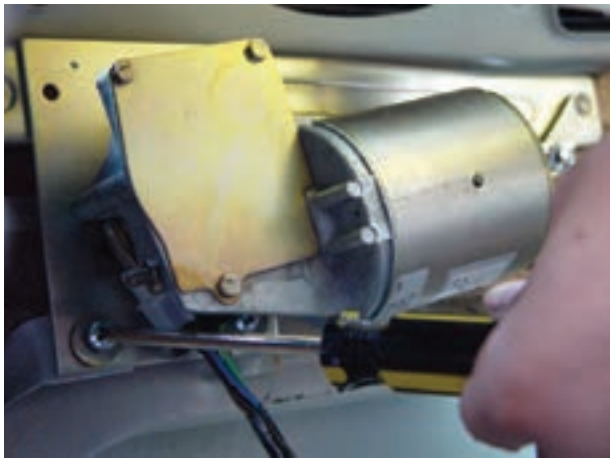

ــ با پیچ‌گوشتی چهارسو، پیچ‌های نگه‌دارنده‌ی مجموعه‌ی موتور و اهرم‌بندی را باز کنید (شکل ۱۹ــ۲).

شکل ۱۹ــ۲

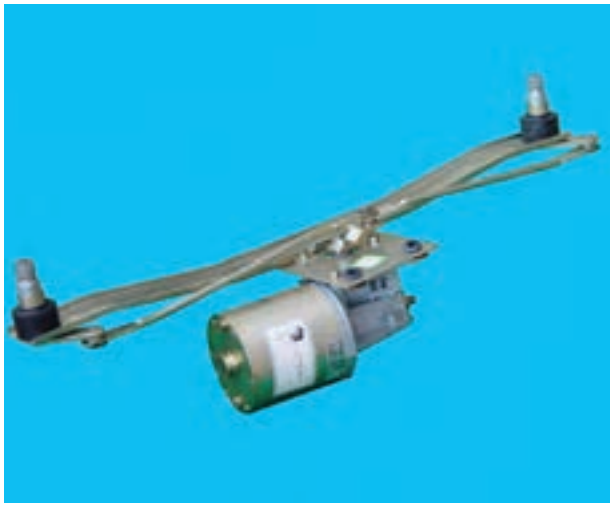

ــ کائوچویی اتصال الکتریکی برف‌پاک‌کن را جدا کنید. سپس مجموعه‌ی موتور و اهرم‌بندی‌ها را خارج نمایید (شکل ۲۰ــ۲).

شکل ۲۰ــ۲

به ترتیب زیر برای جدا کردن اجزای موتور و اهرم‌بندی اقدام کنید :

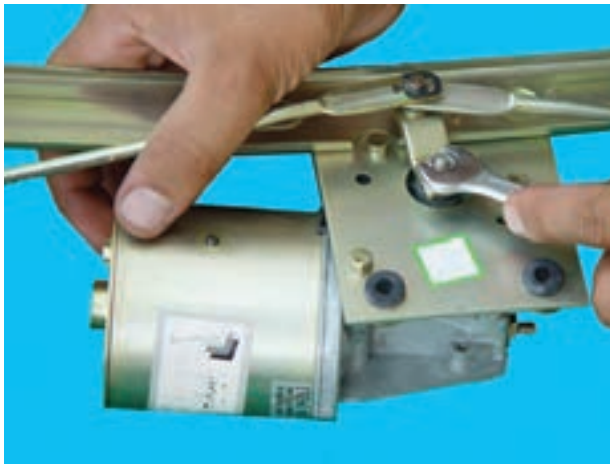

ــ مهره‌ی پیچ نگه‌دارنده اهرم‌بندی بازوها را بازکنید (شکل ۲۱ــ۲).

شکل ۲۱ــ۲

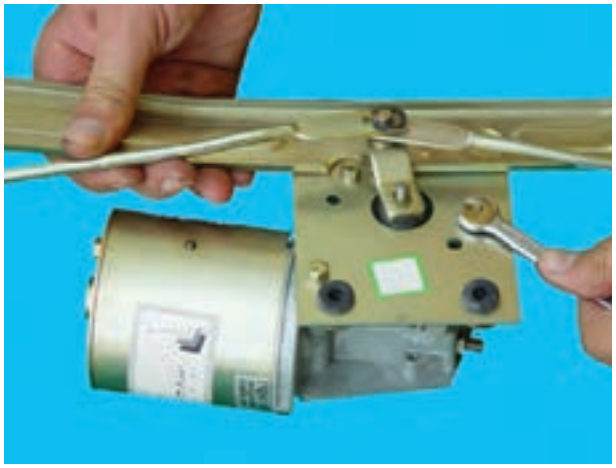

ــ با آچار مناسب پیچ‌های صفحه‌ی اهرم‌بندی را باز کنید (شکل ۲۲ــ۲ــ الف).

(الف)

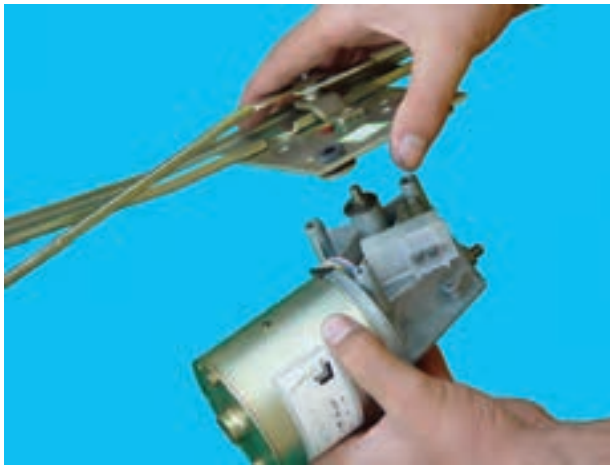

ــ موتور برف پاک‌کن را از صفحه‌ی اهرم بندی جدا کنید (شکل ۲۲ــ۲ــ ب).

(ب)

شکل ۲۲ــ۲

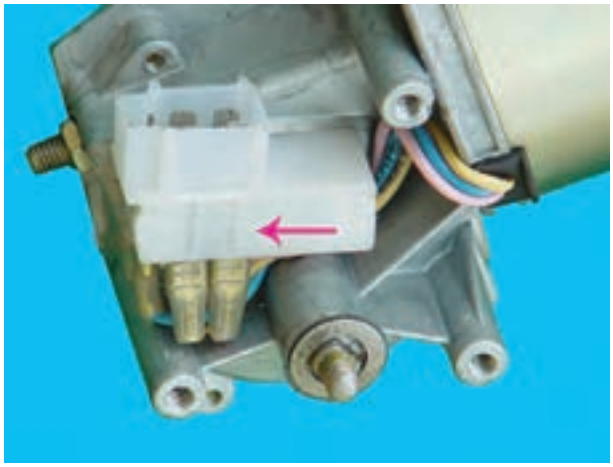

ــ ترمینال روی موتور را، درجهت فلش، اندکی حرکت دهید و با آزاد شدن خار نگه‌دارنده، آن را از روی موتور جدا کنید (شکل ۲۳ــ۲ــ الف).

الف) ترمینال موتور و جهت جداکردن آن

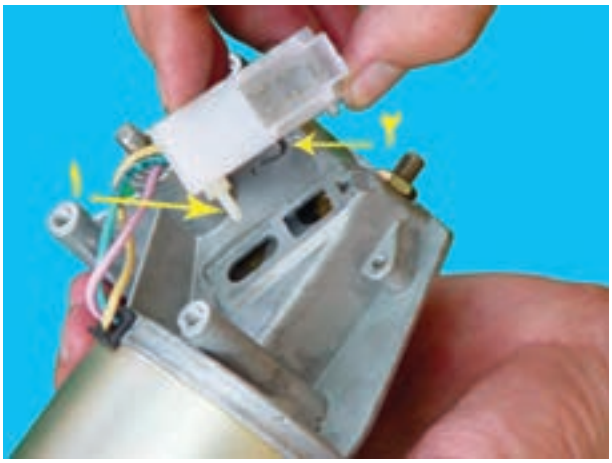

ــ در شکل۲۳ــ۲ــب زائده‌ی محرک و خار نگه‌دارنده و نحوه‌ی جدا کردن مجموعه از روی موتور برف‌پاک‌کن دیده می‌شود.

ب) ۱ــ زائده محرک پلاتین ۲ــ خار نگه‌دارنده ترمینال

شکل ۲۳ــ۲ــ ترمینال موتور و بازکردن آن

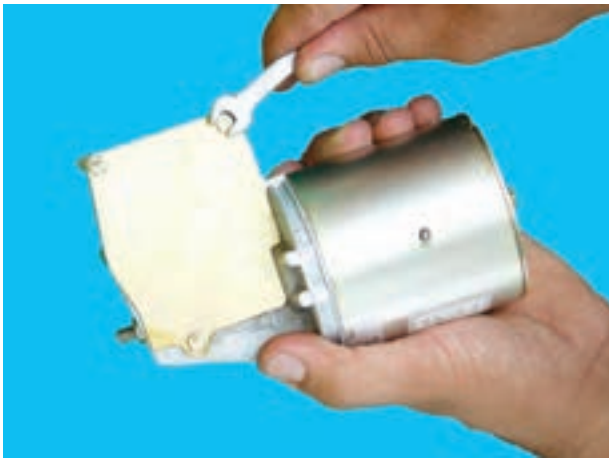

ــ پیچ‌های صفحه محفظه چرخ‌دنده‌ها را با آچار مناسب باز کنید (شکل ۲۴ــ۲ــ الف).

(الف)

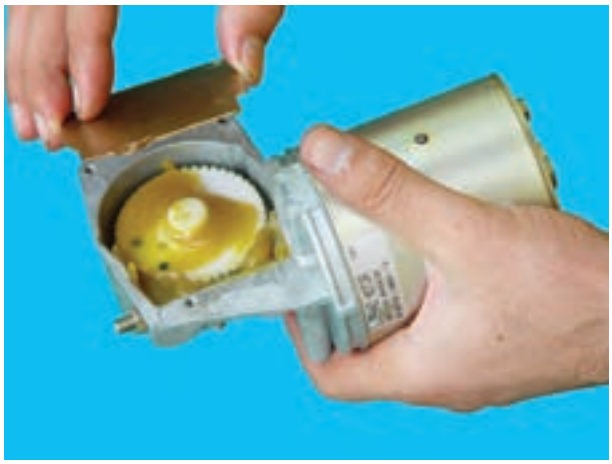

ــ صفحه‌ی روی محفظه‌ی چرخ دنده‌ها را جدا کنید (شکل ۲۴ــ۲ــ ب).

(ب)

شکل ۲۴ــ۲

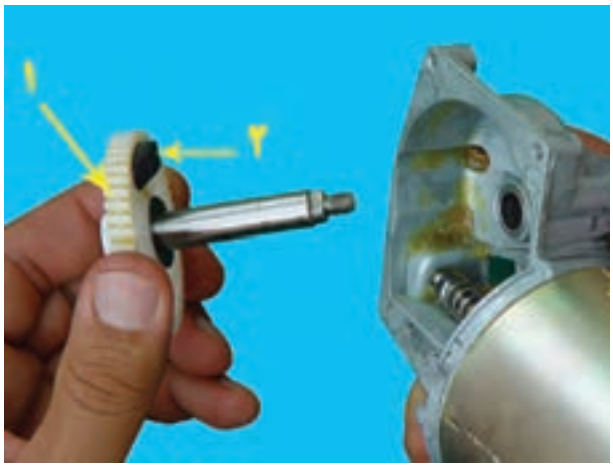

ــ درشکل ۲۵ــ۲، چرخ دنده‌ی تعدیل دور و بادامک محرک زائده‌ی پلاتین نشان داده شده است.آن را از داخل محفظه خارج کنید.

۱ــ چرخ‌دنده ۲ــ بادامک محرک زائدهٔ پلاتین

شکل ۲۵ــ۲

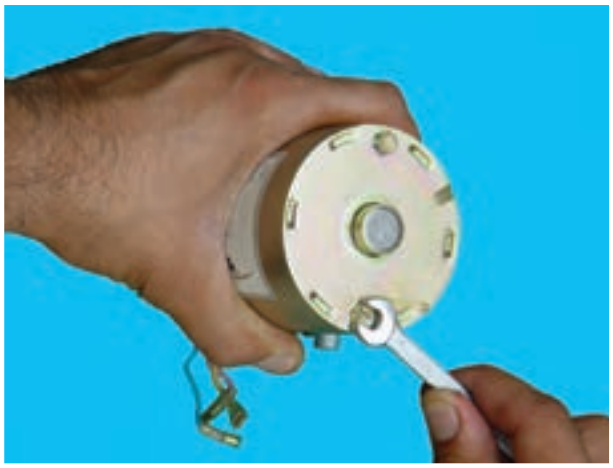

ــ دو عدد پیچ روی درپوش موتور را با آچار مناسب باز کنید (شکل ۲۶ــ۲ــ الف).

(الف)

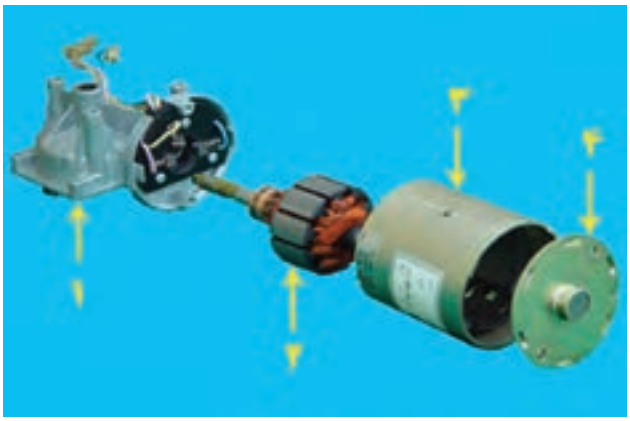

ــ قسمت‌های تشکیل دهنده‌ی موتور برف پاک‌کن (به ترتیب نشان داده شده در شکل ۲۶ــ۲ــ ب) با یک‌دیگر در ارتباط‌اند. آن‌ها را از هم جدا کنید.

۱ــ درپوش جلو

۲ــ آرمیچر

۳ــ بدنه و بالشتک‌ها

۴ــدرپوش عقب

ــ مراحل سوار کردن اجزای موتور و اهرم بندی سیستم برف پاک‌کن، عکس پیاده کردن آن است.

(ب)

شکل ۲۶ــ۲ــ اجزای موتور برف‌پاک‌کن

برای پیاده کردن شیشه‌شوی و متعلقات آن، به ترتیب زیر اقدام کنید :

ــ درِ موتور را باز کنید.

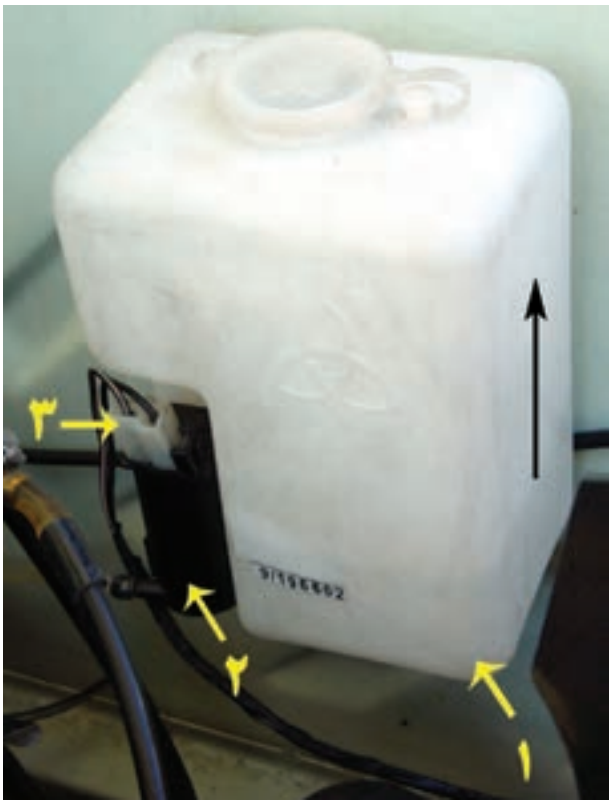

ــ شیلنگ آب و سیم‌های مثبت و منفی را از روی موتور و پمپ شیشه‌شوی جدا کنید (شکل ۲۷ــ۲).

۱ــ مخزن آب

۲ــ موتور و پمپ آب شیشه‌شوی

۳ــ سیم‌های مثبت و منفی پمپ آب

ــ مخزن آب، به‌صورت کشویی روی پایه‌ی نگه‌دارنده‌ی متصل به بدنه‌ی خودرو، ثابت می‌شود. با حرکت دادن، در جهت فلش سیاه رنگ، مخزن را از محل خود خارج کنید.

شکل ۲۷ــ۲ــ مخزن آب و پمپ شیشه‌شوی

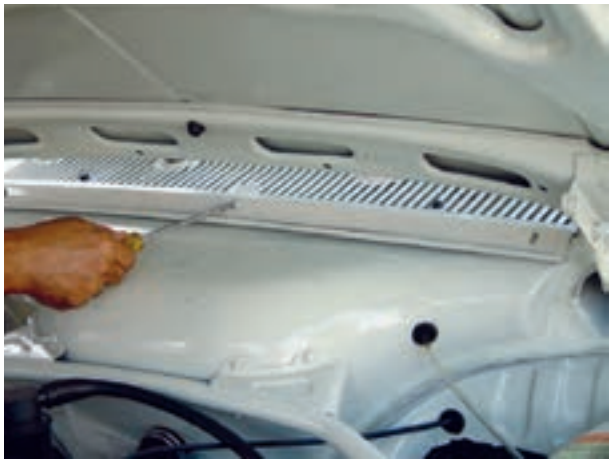

با آچار و پیچ‌گوشتی چهارسو سه عدد پیچ اتصال شبکه هواکش را باز کنید (شکل ۲۸ــ۲).

شکل ۲۸ــ۲

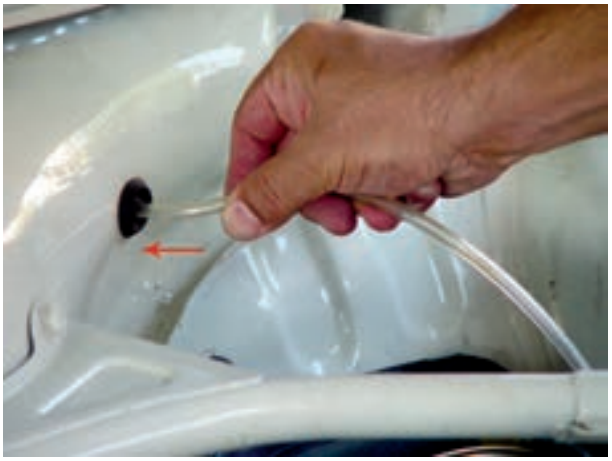

ــ با هدایت شیلنگ آب شیشه‌شوی به داخل محفظه‌ی هواکش و افزایش طول آن، امکان خارج نمودن شبکه را از محل خود، فراهم سازید (شکل ۲۹ــ۲ــ الف).

(الف)

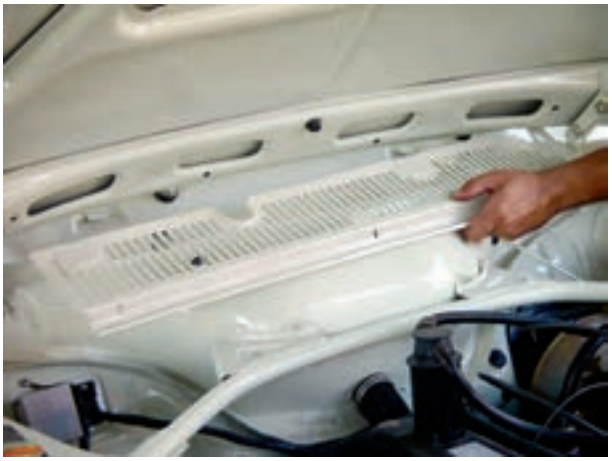

ــ شبکه را مطابق شکل ۲۹ــ۲ــ ب از محل خود جدا کنید.

(ب)

شکل ۲۹ــ۲

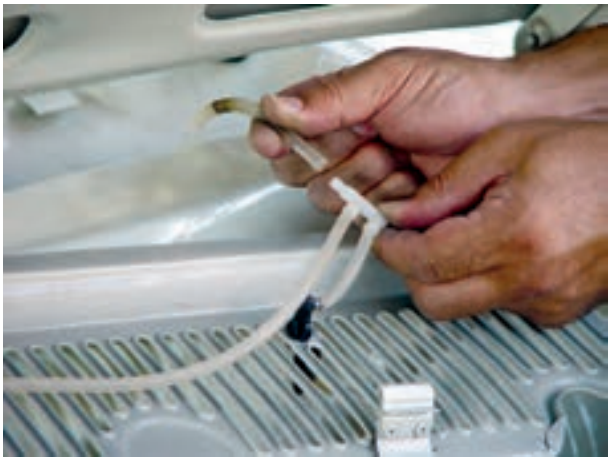

ــ شیلنگ اصلی به لوله‌ی سه‌راهی متصل به نازل‌ها را جدا کنید (شکل ۳۰ــ۲). اکنون می‌توانید شبکه را به‌طور کامل بیرون بیاورید.

شکل ۳۰ــ۲

ــ شیلنگ انتقال آب از سه راهی به نازل را جدا کنید (شکل ۳۱ــ۲ــ الف).

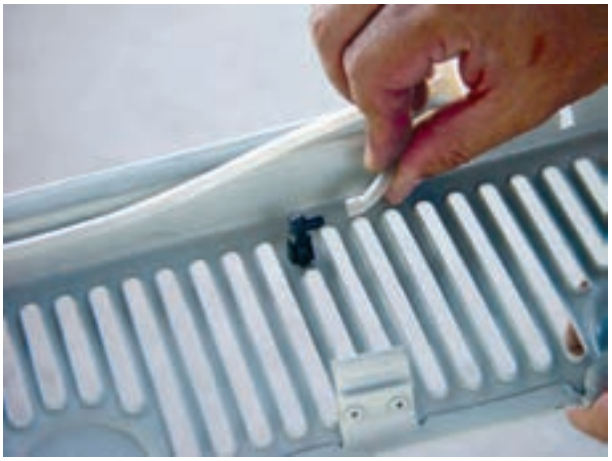

(الف)

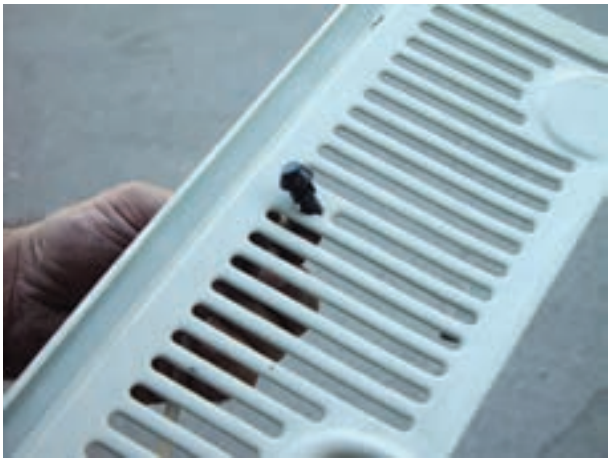

(ب)

شکل ۳۱ــ۲

ــ نازل را از محل خود خارج کنید (شکل ۳۱ــ۲ــب).

ــ مراحل سوار کردن شیشه‌شوی عکس مراحل پیاده کردن آن است.

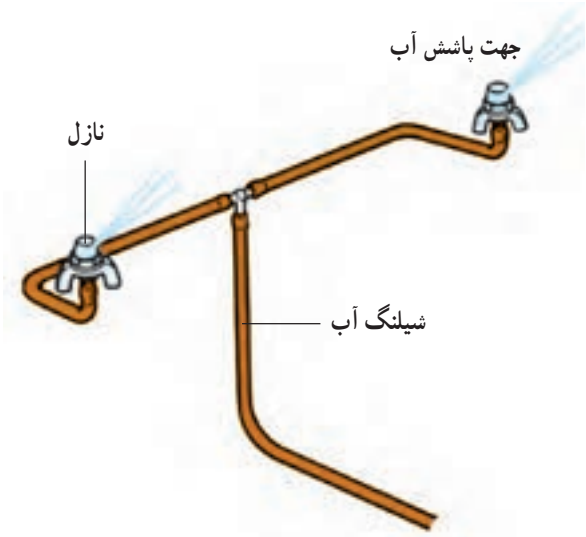

ــ در صورت تنظیم بودن جهت پاشش نازل‌ها، آب پاشیده شده، سطحی از شیشه‌ی خودرو را که تیغه‌ی برف‌پاک‌کن‌ها در روی آن حرکت می‌کنند هدف قرار می‌دهد (شکل ۳۲ــ۲). در غیراین‌صورت با قرار دادن سوزن ته‌گرد در مجرای نازل و ایجاد تغییر در جهت آن، مسیر پاشش آب را اصلاح کنید.

شکل ۳۲ــ۲

ــ جدول شماره‌ی ۱ــ۲ مراحل عیب‌یابی سیستم برف‌پاک‌کن بدون تایمر را نشان می‌دهد.

جدول ۱ــ۲

عیب	مراحل عیب‌یابی
ــ برف‌پاک‌کن در هیچ یک از حالت‌های سوئیچ کار نمی‌کند.	ــ فیوز مدار را از نظر سالم بودن کنترل کنید. ــ اتصالات مدار را کنترل کنید. ــ سوییچ برف‌پاک‌کن را از نظر سالم بودن کنترل کنید. ــ موتور برف‌پاک‌کن را باز و طول زغال‌ها را کنترل نمایید و در صورت کوتاه شدن، آن‌ها را تعویض کنید. ــ آرمیچر را از نظر سالم بودن کنترل کنید. ــ بوش دوطرف آرمیچر را کنترل و در صورت لق بودن محور در بوش‌ها، آن‌ها را تعویض کنید.
ــ برف‌پاک‌کن در دور تند کار نمی‌کند.	ــ سوئیچ را از نظر سالم بودن کنترل کنید. ــ سیم‌کشی مدار را کنترل کنید. ــ زغال کمکی دور تند را، از نظر کوتاه شدن طول آن و یا گیرکردن زغال، کنترل کنید.
ــ در حالت خاموش سوئیچ، تیغه‌های برف‌پاک‌کن در ابتدای کورس خود متوقف نمی‌شوند.	ــ سوئیچ را از نظر سالم بودن کنترل کنید. ــ ترمینال‌موتور برف پاک‌کن را بیرون آورید و سالم بودن پلاتین و زائده‌ی محرک را کنترل کنید. ــ بادامک محرک زائده‌ی پلاتین را کنترل کنید.
شیشه‌شوی کار نمی‌کند.	ــ مخزن آب شیشه‌شوی را ازنظر سالم بودن و داشتن آب کنترل کنید. ــ فیوز مدار را از نظرسالم بودن کنترل کنید. ــ اتصالات و سیم‌کشی مدار را کنترل کنید. ــ سوئیچ شیشه‌شوی را از نظر سالم بودن کنترل کنید. ــ سالم بودن پمپ و موتور شیشه‌شوی را کنترل کنید. ــ باز بودن مجرای پاشش آب نازل را کنترل کنید. ــ سالم بودن شیلنگ مدار شیشه‌شوی را کنترل کنید.

۵ــ۲ــ مدار تایمر برف‌پاک‌کن و جدول رنگ سیم‌ها

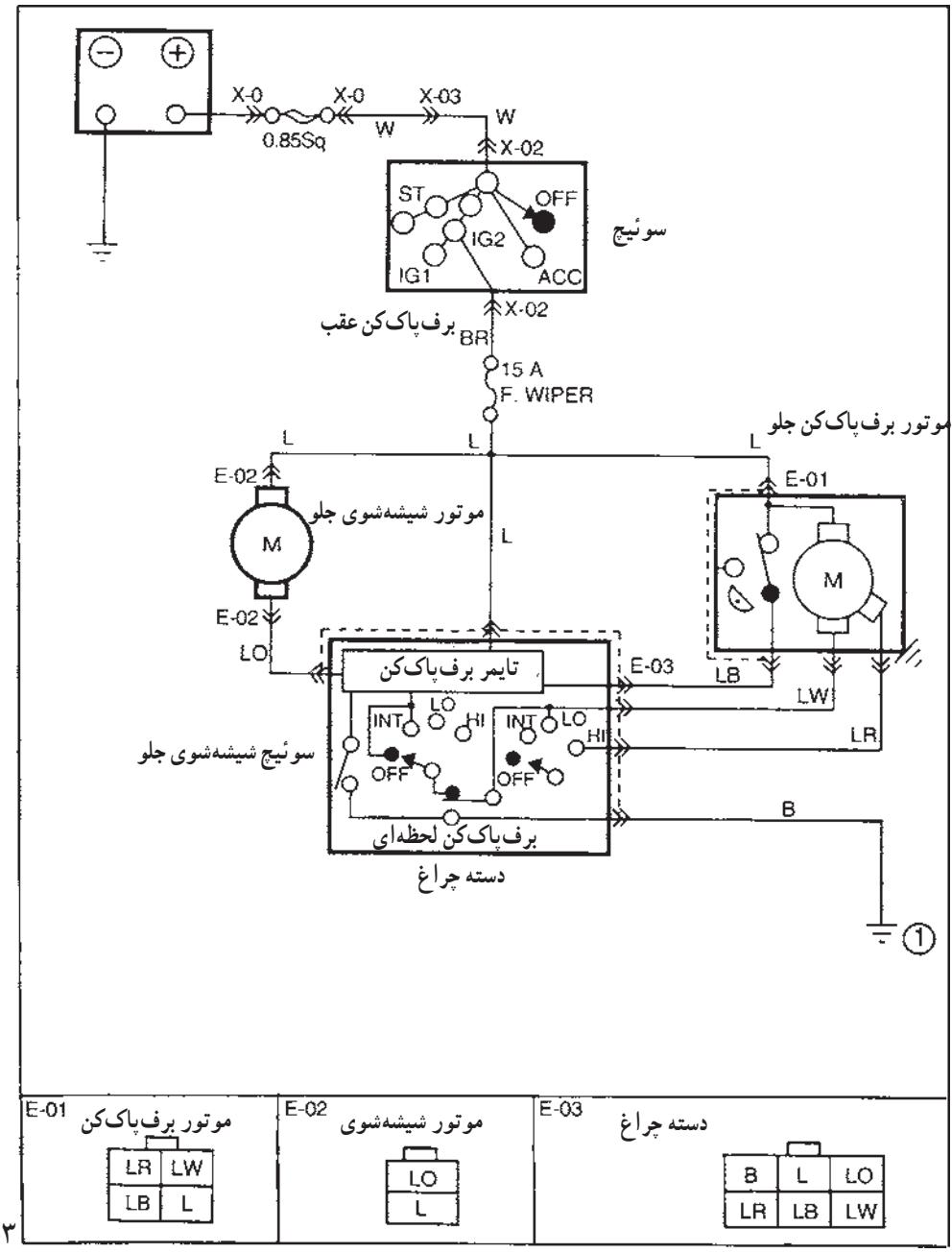

وجود تایمر در مدار الکتریکی سیستم برف‌پاک‌کن به راننده‌ی خودرو این امکان را می‌دهد، در شرایطی که استفاده‌ی مداوم از برف‌پاک‌کن مورد نیاز نباشد (مانند بارش خفیف برف و باران)، سرعت حرکت تیغه‌ها را برحسب شرایط موجود و مورد نیاز تعیین کند. بنابراین، تأخیر و مکث در تداوم حرکت برف‌پاک‌کن‌ها را با طراحی و نصب تایمر در مدار الکتریکی تأمین می‌کنند. در شکل ۳۳ــ۲ مدار شیشه‌شوی و برف‌پاک‌کن تایمردار یک نوع خودرو دیده می‌شود.

شکل ۳۳ــ۲ــ مدار شیشه‌شوی و برف پاک‌کن جلو

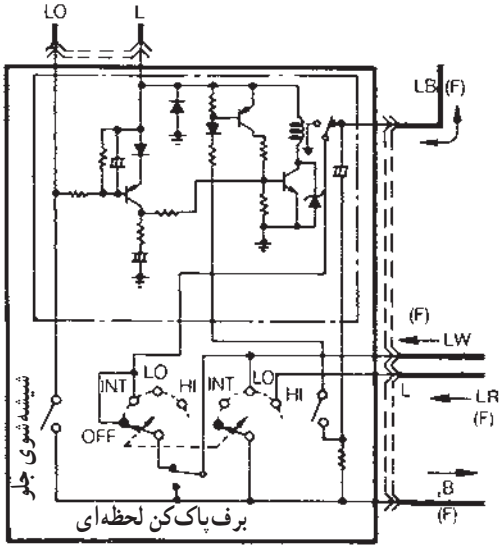

در شکل ۳۴ـ۲ مدار داخلی تایمر در روی دسته چراغ نشان داده شده است.

شکل ۳۴ـ۲ـ دسته چراغ و مدار داخلی تایمر

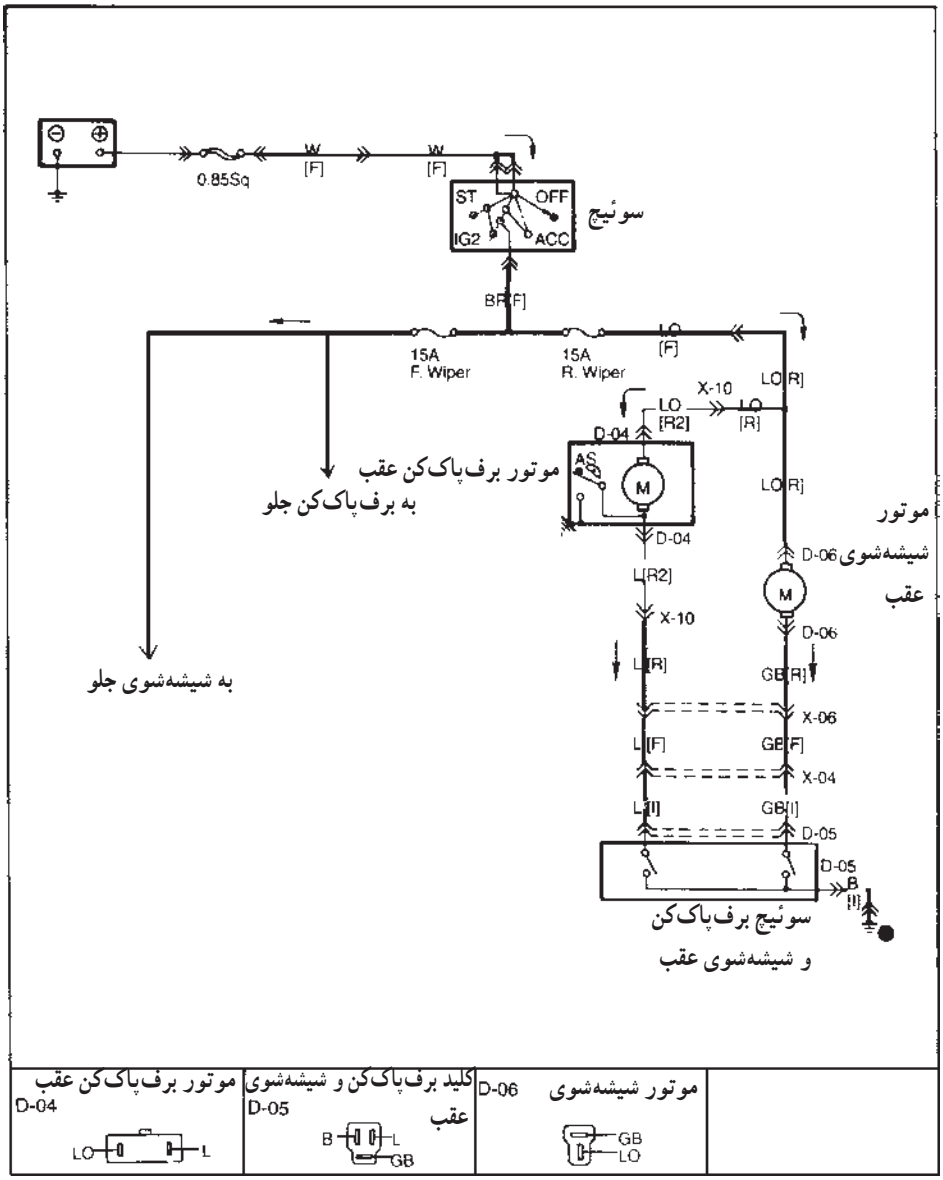

مدار الکتریکی شیشه‌شوی و برف‌پاک‌کن عقب خودرو در شکل ۳۵ـ۲ دیده می‌شود.

شکل ۳۵ـ۲ـ مدار شیشه‌شوی و برف‌پاک‌کن عقب

۶ــ۲ــ دستورالعمل پیاده و سوار کردن سیستم برف‌پاک‌کن شیشه‌ی جلو و عقب خودرو

زمان : ۳ساعت

وسایل لازم: جعبه ابزار

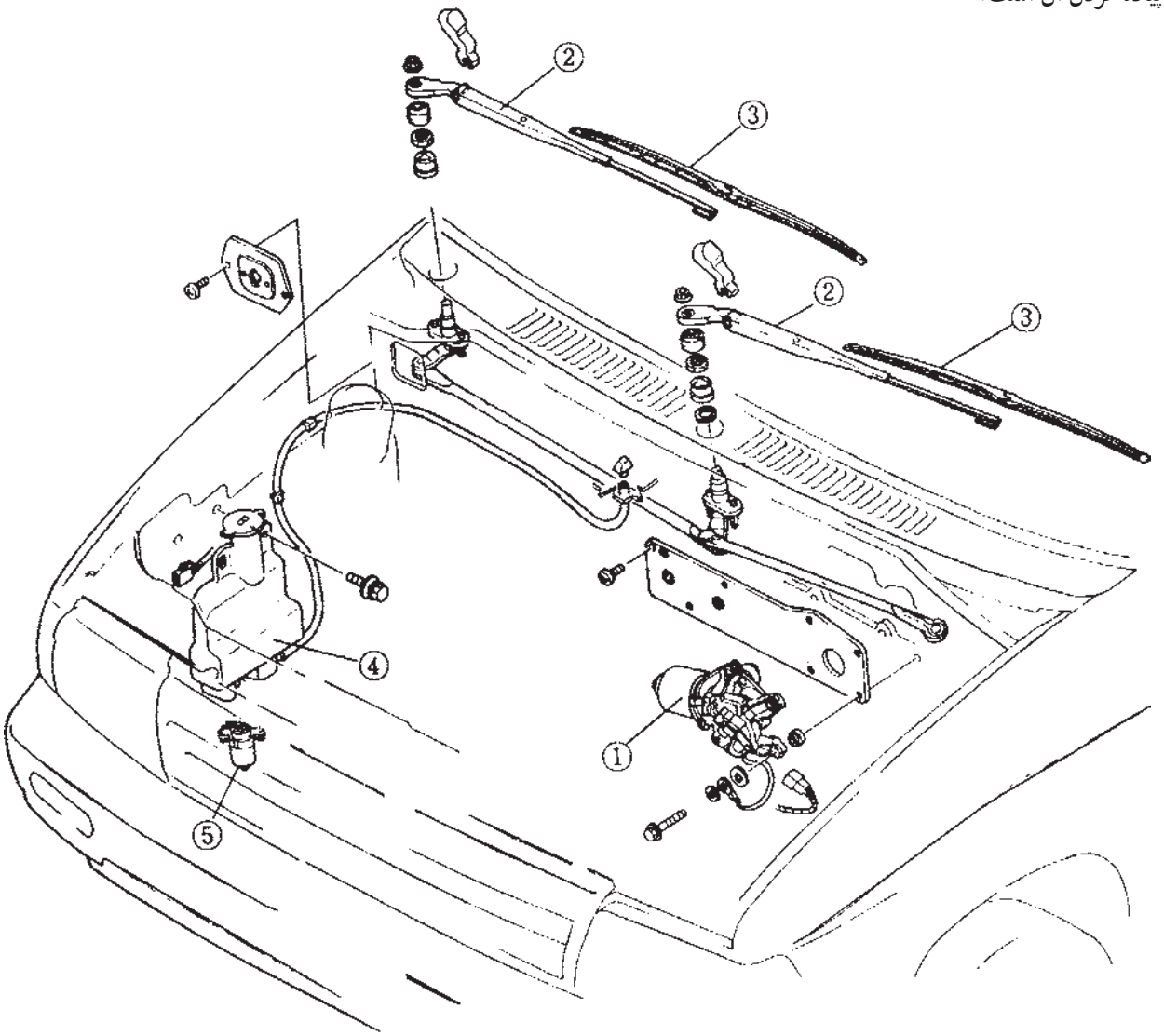

جهت پیاده و سوار کردن سیستم برف‌پاک‌کن شیشه‌ی جلو خودرو، به ترتیب زیر اقدام کنید :

ــ اتصال بدنه‌ی باتری را جدا کنید.

ــ قطعات را به ترتیب عددی شماره‌های ذکر شده در شکل ۳۶ــ۲ از یک‌دیگر جدا کنید.

ــ روش و مراحل سوار کردن برف‌پاک‌کن، عکس مراحل پیاده کردن آن است.

۱ــ موتور برف‌پاک‌کن
۲ــ بازوی برف‌پاک‌کن
۳ــ تیغه‌ی برف‌پاک‌کن
۴ــ مخزن آب شیشه‌شوی
۵ــ موتور شیشه‌شوی

شکل ۳۶ــ۲

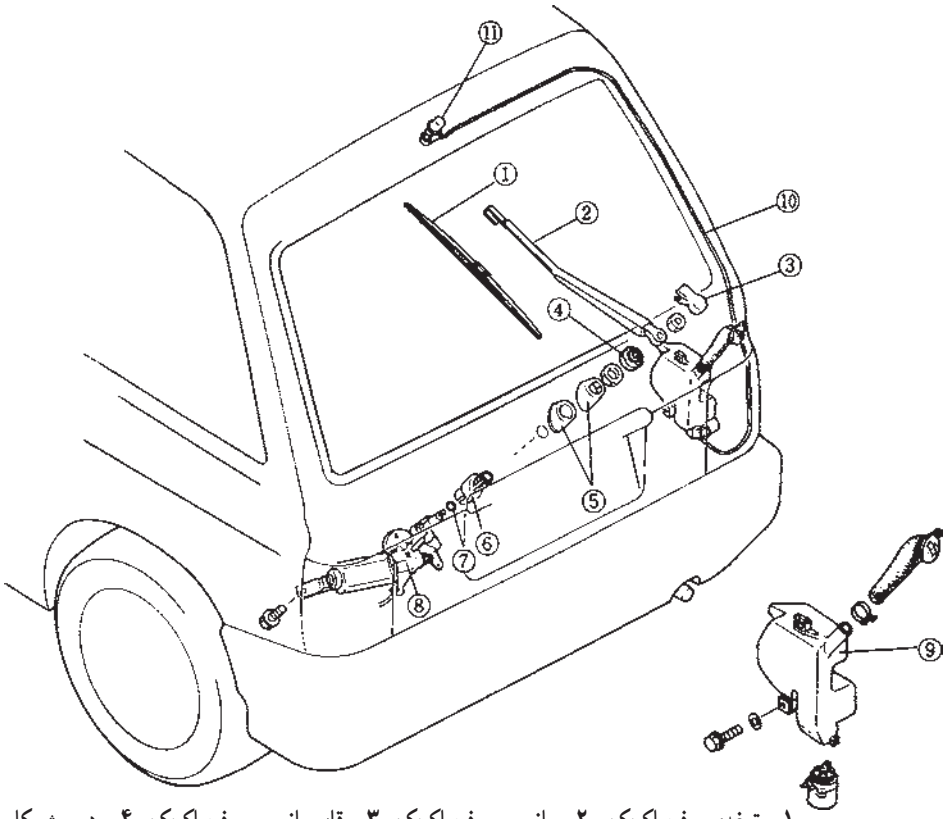

ــ جهت پیاده کردن سیستم برف‌پاک‌کن شیشه‌ی عقب، به‌ترتیب زیر اقدام کنید :

ــ قطعات را به ترتیب عددی شماره‌های ذکر شده در شکل ۳۷ــ۲ از یک‌دیگر جداکنید.

ــ روش سوارکردن برف‌پاک‌کن و شیشه‌شوی، عکس مراحل پیاده کردن آن است.

توجه:
قبل از هر نوع عملیات کارگاهی بر روی سیستم الکتریکی خودرو، از قطع بودن اتصال منفی باتری مطمئن شوید.

۱ــ تیغه‌ی برف‌پاک‌کن ۲ــ بازویی برف‌پاک‌کن ۳ــ قاب بازویی برف‌پاک‌کن ۴ــ درپوش کاسه نمد ۵ــ بوش بیرونی ۶ــ بوش داخلی ۷ــ اورینگ ۸ــ موتور برف‌پاک‌کن ۹ــ مخزن شیشه‌شوی و متعلقات آن ۱۰ــ شیلنگ شیشه‌شوی ۱۱ــ نازل

شکل ۳۷ــ۲

۷ــ۲ــ تنظیم محل توقف تیغه‌های برف‌پاک‌کن

برای تنظیم محل توقف تیغه‌های برف‌پاک‌کن، در حالت خاموش بودن سیستم برف‌پاک‌کن، به ترتیب زیر عمل کنید :

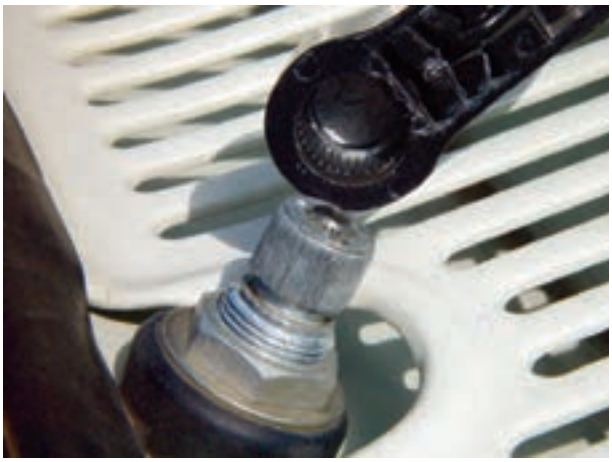

ــ شیار هزار خار روی بازوی برف‌پاک‌کن را با هزار خار روی پایه (مطابق با شکل ۳۸ــ۲ و با توجه به موقعیت تیغه در روی شیشه‌ی خودرو) میزان و با ضربه‌ی ملایم اتصال آن‌ها را برقرار کنید.

شکل ۳۸ــ۲

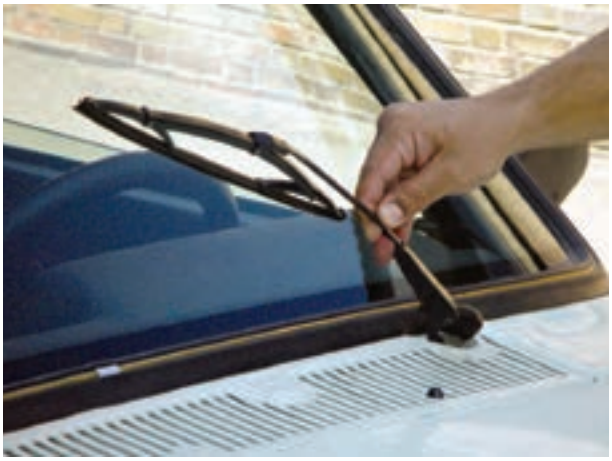

ـ بازو را به سمت شیشه‌ی خودرو حرکت دهید (شکل ۳۹ـ۲)، تا تیغه روی شیشه‌ی خودرو قرار گیرد (حرکت بازو با فنر کنترل می‌شود).

شکل ۳۹ـ۲

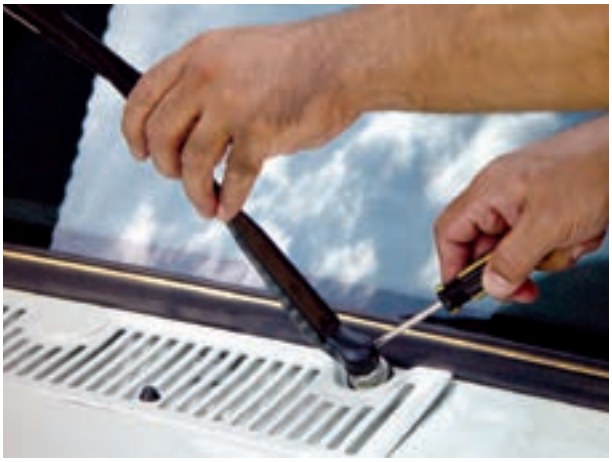

در صورتی که محل قرار گرفتن تیغه روی شیشه‌ی خودرو مطابق با وضعیت اعلام شده در دفترچه‌ی تعمیراتی خودرو نباشد با اهرم کردن آچار پیچ‌گوشتی، بازو را از پایه جدا نمایید (شکل ۴۰ـ۲) و با تغییر موقعیت درگیری شیار و هزار خار، نسبت به تنظیم صحیح قرار گرفتن محل تیغه‌ی برف‌پاک‌کن، اقدام کنید.

شکل ۴۰ـ۲

مقدار فاصله‌ی تیغه‌ی برف‌پاک‌کن شیشه‌ی جلو و شیشه‌ی عقب یک نوع خودرو، که در دفترچه‌ی راهنمای تعمیر و نگه‌داری آن ذکر شده است، در شکل ۴۱ـ۲ دیده می‌شود (میزان سفتی مهره‌ی اتصال بازو به پایه در این خودرو ۰/۶ الی ۱ کیلوگرم متر است).

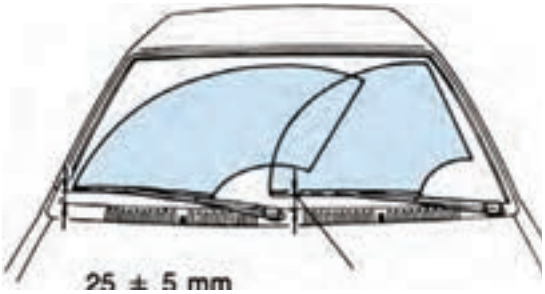

(الف)

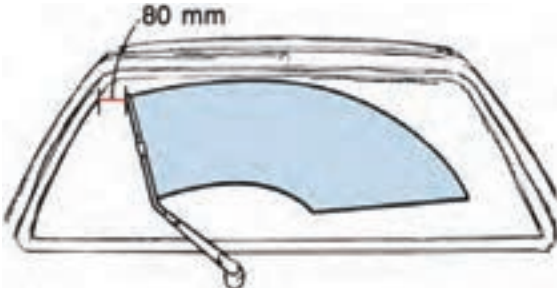

(ب)

شکل ۴۱ـ۲

۸ــ۲ــ عیب‌یابی برف‌پاک‌کن تایمردار و شیشه‌شوی

در شرایط مختلف، برای عیب‌یابی برف‌پاک‌کن و شیشه‌شوی جلو به ترتیب زیر اقدام کنید :

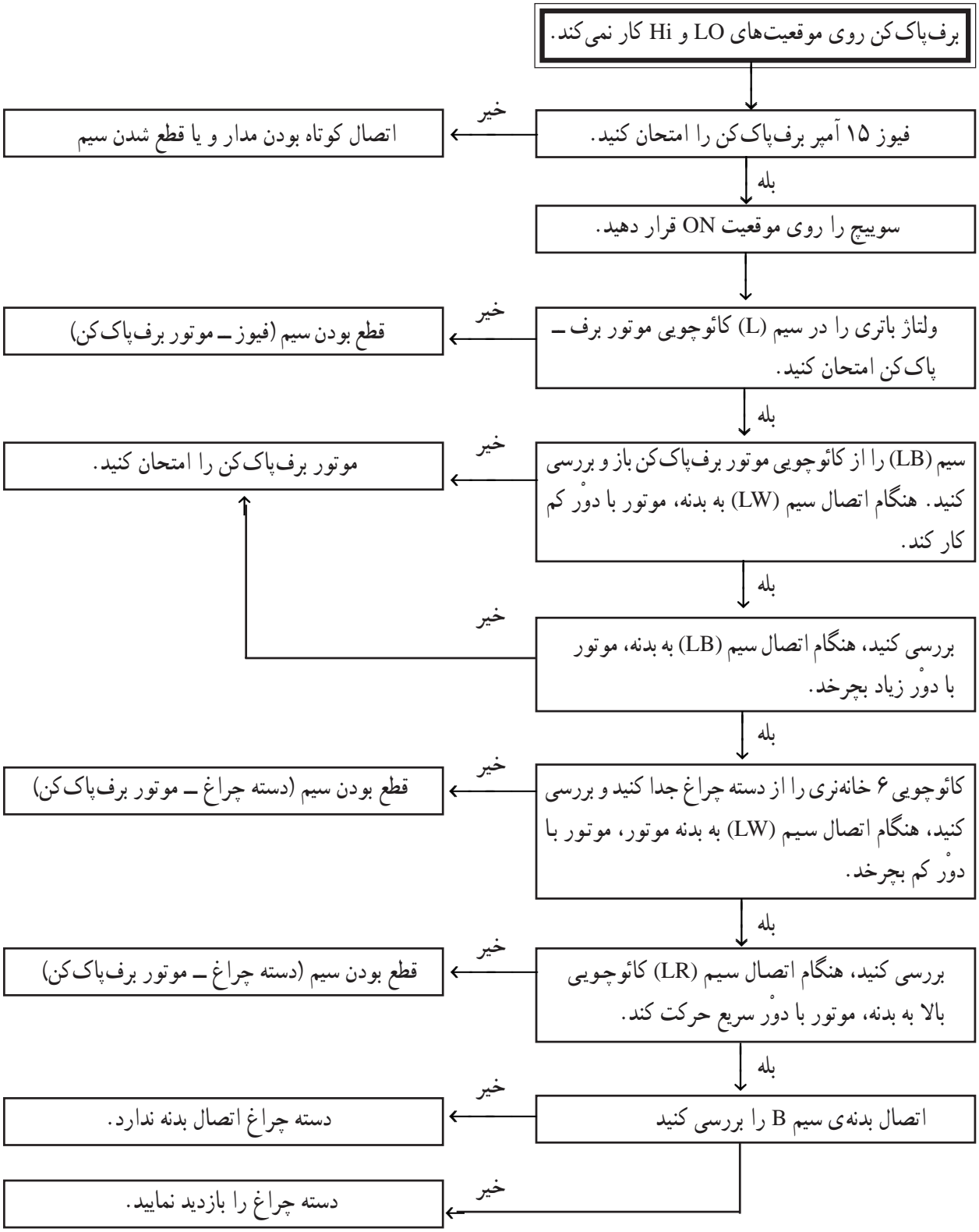

برف‌پاک‌کن به‌طور اتوماتیک نمی‌ایستد.

↓

سوئیچ را روی موقعیت (ON) قرار دهید.

↓

در حالی‌که موتور برف پاک‌کن خاموش است، اتصال دسته چراغ را قطع و ولتاژ ۱۲ ولت را در سیم (LB) کائوچویی موتور برف‌پاک‌کن امتحان کنید.

خیر ← بررسی کنید که آیا موتور برف‌پاک‌کن به‌طور اتوماتیک می‌ایستد؟ یا نه؟

↓ بله

ولتاژ ۱۲ باتری را در سیم (LB) کائوچویی دسته چراغ امتحان کنید.

خیر ← قطع بودن سیم LB (دسته چراغ ــ موتور برف‌پاک‌کن)

↓ بله

برف‌پاک‌کن تأخیری را در دسته چراغ امتحان کنید.

برف‌پاک‌کن تأخیری کار نمی‌کند.

↓

کائوچویی ۶ خانه‌نری را از دسته چراغ قطع و ولتاژ ۱۲ ولت را در سیم (L) کائوچویی امتحان کنید.

خیر ← قطع بودن سیم L (فیوز ــ دسته چراغ)

↓ بله

دسته چراغ را امتحان کنید.

برف‌پاک‌کن لحظه‌ای کار نمی‌کند.

خیر ← دسته چراغ را آزمایش نمایید.

شیشه‌شوی کار نمی‌کند (اما برف پاک‌کن کار می‌کند).

↓

ولتاژ ۱۲ ولت را در سیم (L) کائوچویی موتور شیشه‌شوی امتحان کنید.

خیر ← قطع بودن سیم L (فیوز ــ موتور شیشه‌شوی)

↓ بله

ولتاژ ۱۲ باتری در سیم (LO) کائوچویی موتور شیشه‌شوی امتحان کنید.

خیر ← موتور شیشه‌شوی را بازدید نمایید.

↓ بله

دقت کنید، هنگام اتصال سیم (LO) از کائوچویی دسته چراغ به بدنه، موتور شیشه‌شوی کار می‌کند.

خیر ← قطع بودن سیم LO (دسته چراغ ــ موتور شیشه‌شوی)

خیر ← دسته چراغ را امتحان نمایید.

برف پاک‌کن عقب کار نمی‌کند.

↓

فیوز ۱۵ آمپر برف‌پاک‌کن عقب را آزمایش کنید.

خیر ← مدار اتصال کوتاه و یا قطع شده است.

بله ↓

سوئیچ را روی موقعیت ON قرار دهید.

↓

ولتاژ ۱۲ باتری را، در سیم (LO) کائوچویی ۲ خانه‌نری موتور برف‌پاک‌کن عقب، امتحان کنید.

خیر ← قطع بودن سیم (LO) (فیوز ــ موتور برف‌پاک‌کن عقب)

بله ↓

ولتاژ ۱۲ باتری را در سیم (L) کائوچویی بالا، امتحان کنید.

خیر ← موتور را امتحان کنید.

بله ↓

ولتاژ ۱۲ باتری را، در کائوچویی ۳ خانه‌نری سوئیچ برف‌پاک‌کن عقب، امتحان کنید.

خیر ← قطع شدن سیم (L) (موتور برف‌پاک‌کن عقب ــ سوئیچ برف‌پاک‌کن عقب)

بله ↓

کائوچویی را از سوئیچ برف‌پاک‌کن عقب جدا کنید و اتصال بدنه‌ی سیم (B) کائوچویی را امتحان کنید.

خیر ← سوئیچ برف پاک‌کن عقب اتصال بدنه ندارد.

بله ← سوئیچ برف‌پاک‌کن عقب را امتحان کنید.

پاروهای برف‌پاک‌کن اتوماتیک به‌جای خود برنمی‌گردند.

↓

اتصال بدنه موتور را بررسی کنید.

خیر ← موتور برف‌پاک‌کن اتصال بدنه ندارد.

بله ← موتور را آزمایش کنید.

در صورت خاموش بودن سوئیچ، برف‌پاک‌کن با دوْر کم کار می‌کند.

↓

دقت کنید که بعد از بازکردن سیم (LB) کائوچویی موتور برف‌پاک‌کن، برف‌پاک‌کن از حرکت می‌ایستد.

بله ← توقف اتوماتیک موتور برف‌پاک‌کن را امتحان کنید.

خیر ↓

دقت کنید که بعد از قطع کائوچویی دسته چراغ، برف‌پاک‌کن از حرکت متوقف شود.

بله ← معیوب بودن برف پاک‌کن تأخیری، برف پاک‌کن تأخیری را در دسته چراغ امتحان کنید.

خیر ← اتصال کوتاه و قطع بودن سیم LW (دسته چراغ ــ موتور برف‌پاک‌کن)

در صورت خاموش بودن سوییچ، برف‌پاک‌کن با دور زیاد کار می‌کند.

↓

دقت کنید که با قطع کائوچویی دسته چراغ، برف‌پاک‌کن متوقف می‌شود.

بله ← دسته چراغ را امتحان کنید.

خیر ← اتصال کوتاه و قطع بودن سیم LR (دسته چراغ ــ موتور برف‌پاک‌کن)

برای عیب‌یابی برف‌پاک‌کن و شیشه‌شوی عقب خودرو، به ترتیب زیر اقدام کنید.

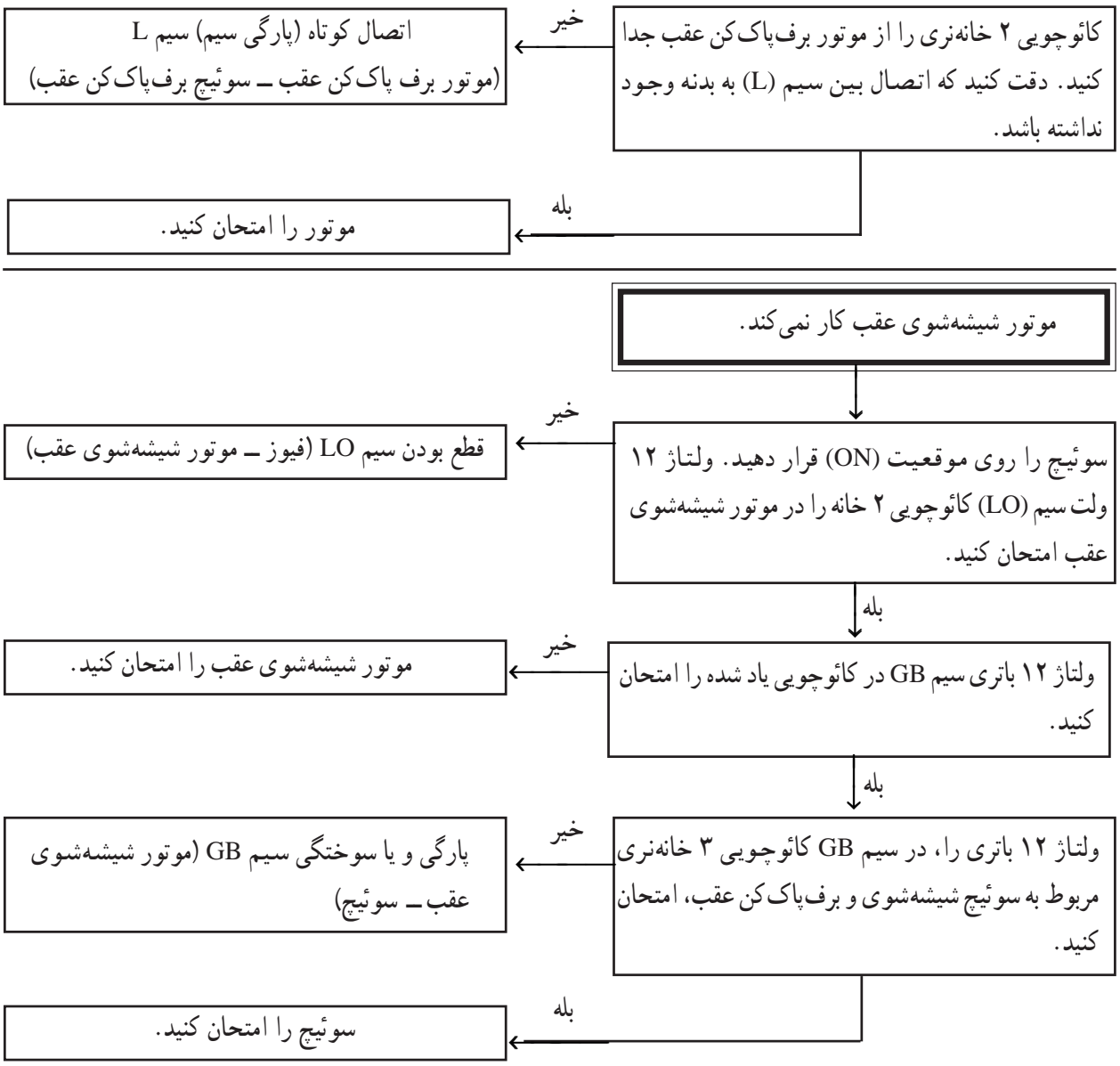

هنگامی که سوئیچ برف‌پاک‌کن خاموش است برف‌پاک‌کن نمی‌ایستد.

↓

سوییچ را روی موقعیت ON قرار دهید و سوئیچ برف‌پاک‌کن را روشن کنید.

↓

دقت کنید که هنگام قطع کائوچویی ۳ خانه‌نری از سوئیچ برف‌پاک‌کن عقب، برف‌پاک‌کن متوقف می‌شود.

بله ← سوئیچ برف‌پاک‌کن عقب خراب است. سوئیچ برف‌پاک‌کن عقب را امتحان کنید.

خیر ↓

۹ــ۲ــ دستورالعمل سیم‌کشی مدار برف‌پاک‌کن و شیشه‌شوی

زمان : ۴ساعت

وسایل لازم: موتور برف‌پاک‌کن جلو و عقب با اهرم‌بندی و برف‌پاک‌کن‌ها

دسته چراغ، سوییچ جرقه ــ باتری، سیم و سرسیم، فیوز، مخزن آب و موتور شیشه‌شوی جلو و عقب، سوئیچ برف‌پاک‌کن و شیشه‌شوی عقب، تابلوی برق آموزشی یا خودرو

سیم‌کشی مدار برف‌پاک‌کن و شیشه‌شوی جلو و عقب خودرو را، روی تابلوی برق کارگاه یا اتاق خودرو، به ترتیب زیر اجرا کنید :

قطعه سیم‌های مورد نیاز را با توجه به رنگ سیم‌های مدار در اندازه‌های لازم بریده و سرسیم‌های مناسب را به آن‌ها وصل کنید.

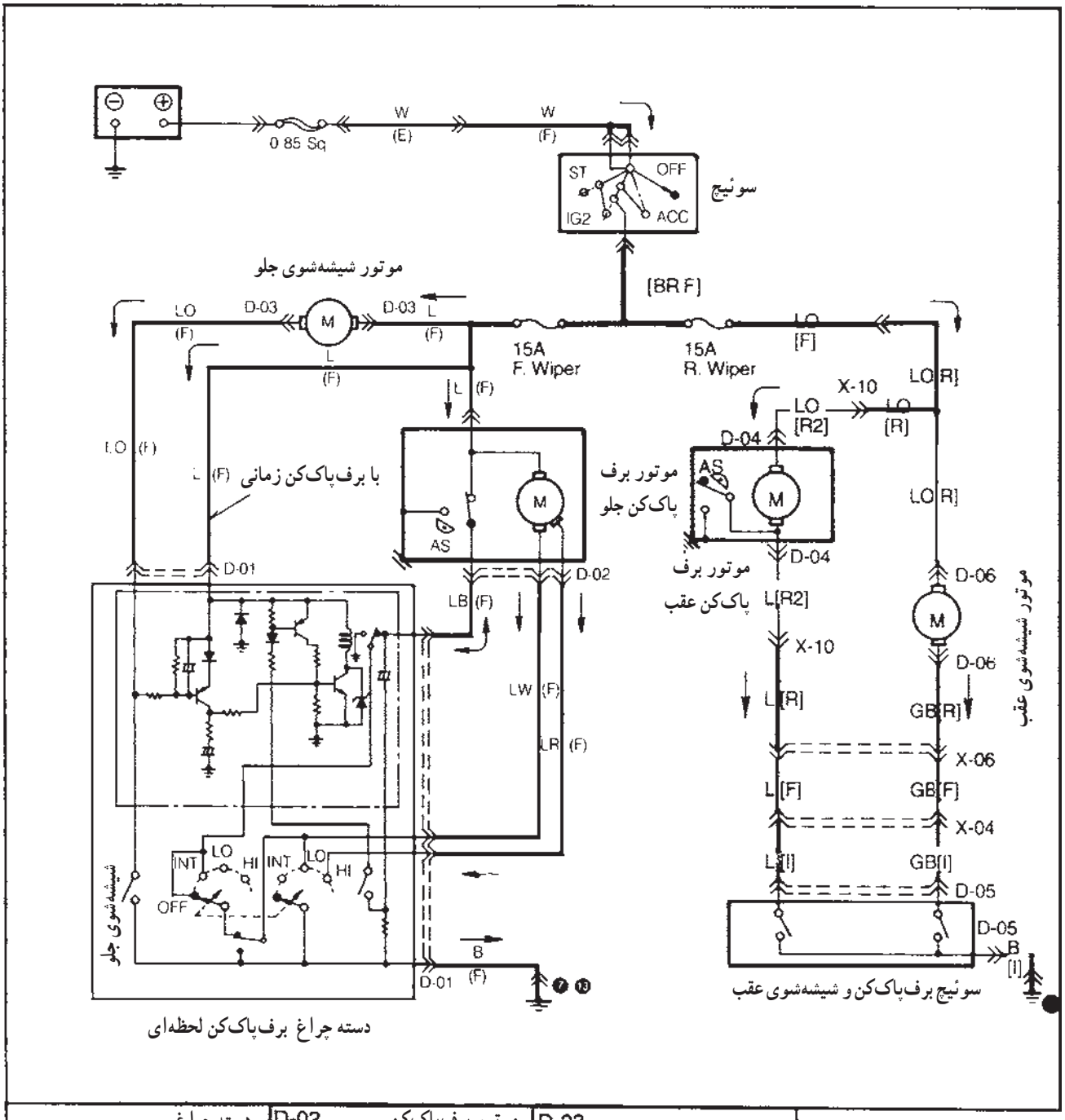

با استفاده از مدار شکل ۴۲ــ۲ سیم‌کشی سیستم برف‌پاک‌کن را انجام دهید.

باتری را در مدار قرار داده با روشن کردن برف‌پاک‌کن‌ها

و شیشه‌شوی، صحت سیم‌کشی را مشاهده کنید.

D-01 دسته چراغ — LO L B / LW LB LR	D-02 موتور برف‌پاک‌کن — LR LW / LB L	D-03 موتور شیشه‌شوی — LO / L
D-04 موتور برف‌پاک‌کن عقب — LO / L	D-05 کلید برف‌پاک‌کن و شیشه‌شوی عقب — B / L / GB	D-06 موتور شیشه‌شوی عقب — GB / LO

شکل ۴۲ـ۲

آزمون پایانی (۲)

۱ــ اجزای تشکیل دهنده‌ی سیستم برف‌پاک‌کن را نام ببرید.

۲ــ نحوه‌ی انتقال حرکت به تیغه‌های برف‌پاک‌کن را توضیح دهید.

۳ــ طرز کار برف پاک‌کن را درحالت دوْر تند توضیح دهید.

۴ــ تیغه‌های برف پاک‌کن در ابتدای کورس (پایین شیشه خودرو) چگونه متوقف می‌شود؟ توضیح دهید.

۵ــ نحوه‌ی پیاده کردن برف پاک‌کن‌ها را توضیح دهید.

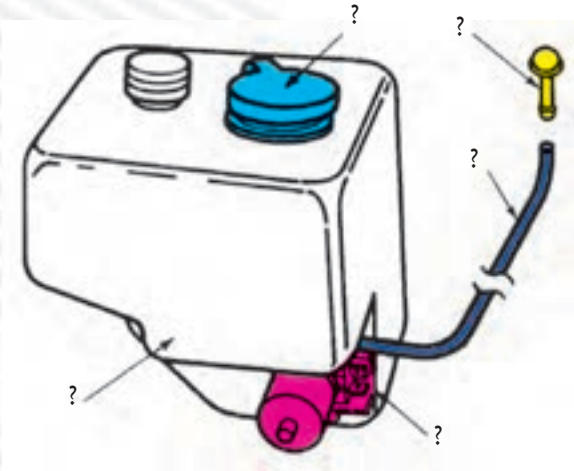

۶ــ اجزای نشان داده شده در شکل را نام ببرید.

۷ــ نحوه‌ی تنظیم پاشش صحیح آب از نازل‌ها را توضیح دهید.

۸ــ در شکل، کدام شماره زغال دور تند را نشان می‌دهد؟

الف) ۱ ب) ۲ ج) ۳ د) ۴

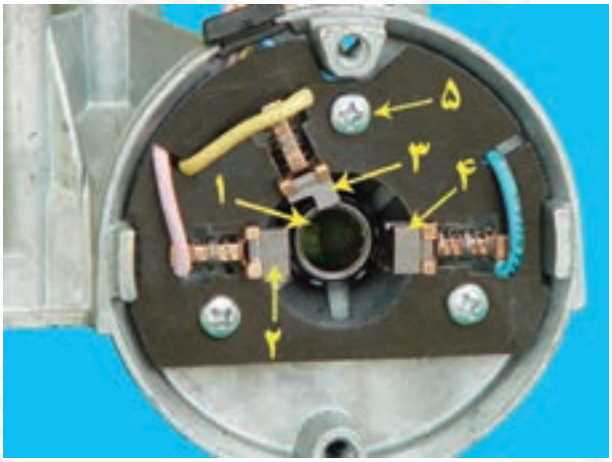

۹ــ وظیفه‌ی قطعه‌ی شماره ۲ نشان داده شده در شکل را توضیح دهید.

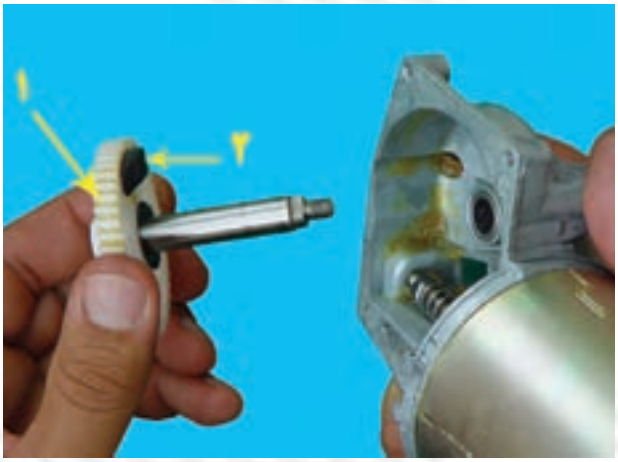

۱۰ــ نحوه‌ی تنظیم پاشش صحیح آب از نازل‌ها را توضیح دهید.

واحد کار سوم

توانایی نصب، پیاده کردن المنت حرارتی و سیم‌کشی مدار شیشه‌گرم‌کن خودروها

هدف کلی

نصب و سیم‌کشی المنت حرارتی شیشه گرم‌کن

هدف‌های رفتاری: فراگیرنده، پس از آموزش این واحد کار، قادر خواهد بود:

۱ــ کاربرد شیشه گرم‌کن را شرح دهد.
۲ــ انواع شیشه گرم‌کن را نام ببرد.
۳ــ اصول نصب و راه‌اندازی شیشه گرم‌کن خودرو و پیاده کردن آن را توضیح دهد.
۴ــ مدار الکتریکی شیشه‌گرم‌کن را از روی نقشه، سیم‌کشی کند.
۵ــ مدار الکتریکی گرم‌کن شیشه‌ی خودرو را آزمایش و رفع عیب کند.

ساعات آموزش

نظری	عملی	جمع
۱	۳	۴

پیش‌آزمون (۳)

۱ــ المنت حرارتی شیشه گرم‌کن روی شیشه ..... نصب می‌شود.

الف) جلو　　ب) عقب　　ج) سمت راست　　د) سمت چپ

۲ــ بهترین روش برای جلوگیری از تقطیر بخار روی شیشه‌ی خودرو ..... است.

الف) بالا بردن دمای آن است.　　ب) کاهش دمای آن

ج) بالا بردن برودت آن　　د) افزایش بخار آب روی شیشه

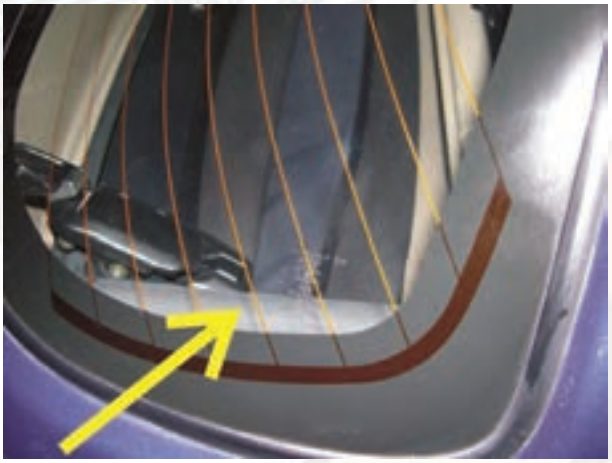

۳ــ در شکل آن‌چه را، که با فلش نشان داده شده است، توضیح دهید.

۴ــ روشن شدن چراغ گرم‌کن نشان‌دهنده‌ی :

الف) عبور جریان الکتریکی از مدار المنت حرارتی شیشه‌ی عقب خودرو است.

ب) علامت خبری برای راننده‌ی خودرو است.　　ج) گرم شدن شیشه‌ی عقب خودرو است.

د) کلیه‌ی موارد فوق است.

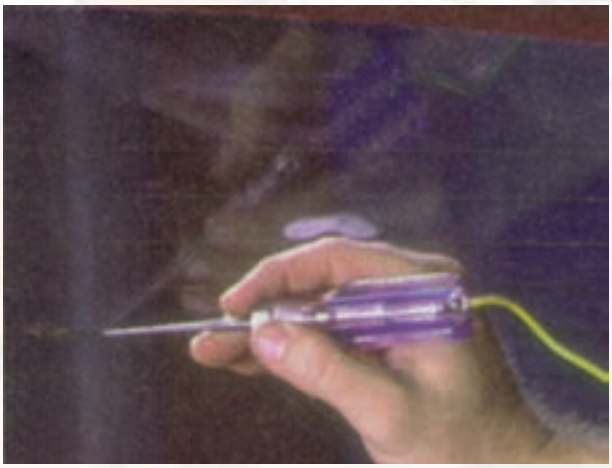

۵ــ در شکل چه عملی انجام می‌شود؟ توضیح دهید.

۶ــ به علت مصرف زیاد جریان توسط گرم‌کن شیشه‌ی عقب، مدار گرم‌کن نیاز به یک ..... دارد.

الف) آمپرمتر　　ب) ولت‌متر　　ج) وات‌متر　　د) فیوز

۱ــ۳ــ آشنایی با شیشه‌گرم‌کن و المنت‌های حرارتی

در زمستان و هنگام سرد بودن محیط، از دمای شیشه‌ی عقب خودرو کاسته می‌شود. به این ترتیب، بخار آب موجود در هوای داخل اتاق، روی سطح داخلی شیشه عقب تقطیر می‌شود و دید عقب خودرو (به کمک آینه) را به ویژه در زمان حرکت به سمت عقب مختل می‌سازد (شکل ۱ــ۳). بهترین روش برای جلوگیری از تقطیر بخار در روی شیشه، بالا بردن دمای آن است. به این منظور، درجداره‌ی شیشه‌ی عقب یا روی سطح داخلی آن سیم‌های حرارتی نازکی (المنت حرارتی) تعبیه شده است که با عبور جریان الکتریکی از این سیم‌ها، شیشه گرم می‌شود و از تقطیر بخار آب جلوگیری می‌نماید و به این ترتیب، دید عقب راننده تأمین می‌شود. در شکل ۲ــ۳ گرم‌کن شیشه‌ی عقب در یک نوع خودرو دیده می‌شود.

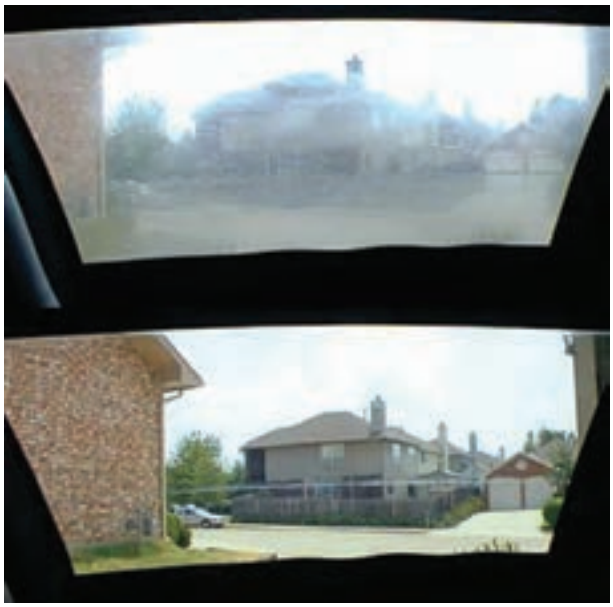

شکل ۱ــ۳

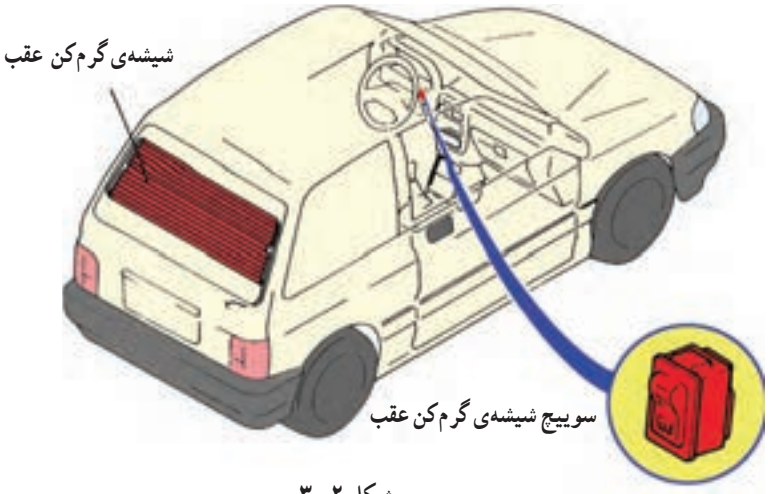

شکل ۲ــ۳

۲ــ۳ــ مدار الکتریکی شیشه‌گرم‌کن

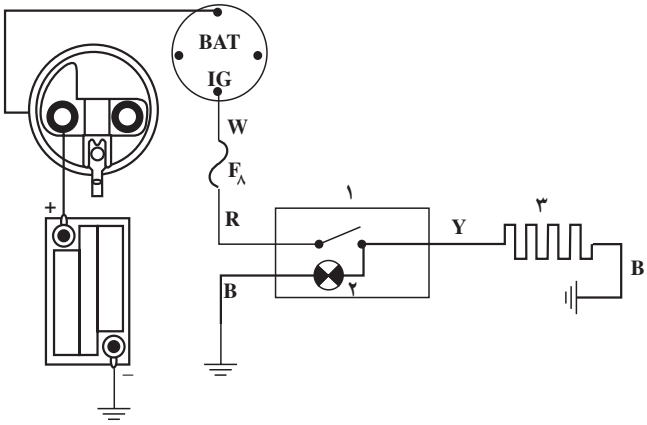

در شکل ۳ــ۳ مدار گرم‌کن شیشه دیده می‌شود. المنت حرارتی گرم‌کن شیشه معمولاً ۱۲ ولت ۶۰ وات است. به سبب این‌که گرم‌کن شیشه‌ی عقب (المنت حرارتی) جریان زیادی مصرف می‌کند، در این مدار از یک فیوز ۱۶ آمپری (FA) استفاده می‌شود.

۱ــ سوییچ گرم‌کن ۲ــ لامپ ۳ــ سیم حرارتی شیشه‌ی عقب (المنت حرارتی)

شکل ۳ــ۳ــ مدار گرم‌کن شیشه‌ی عقب

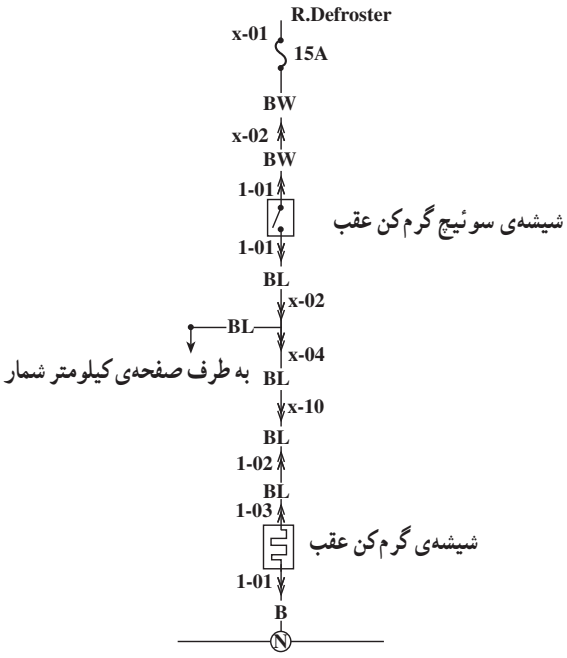

در شکل ۴ــ۳ مدار الکتریکی شیشه گرم‌کن نوع دیگری از خودرو نشان داده شده است.

شکل ۴ــ۳ــ مدار الکتریکی شیشه‌ی گرم‌کن با فیوز حفاظتی ۱۵آمپری

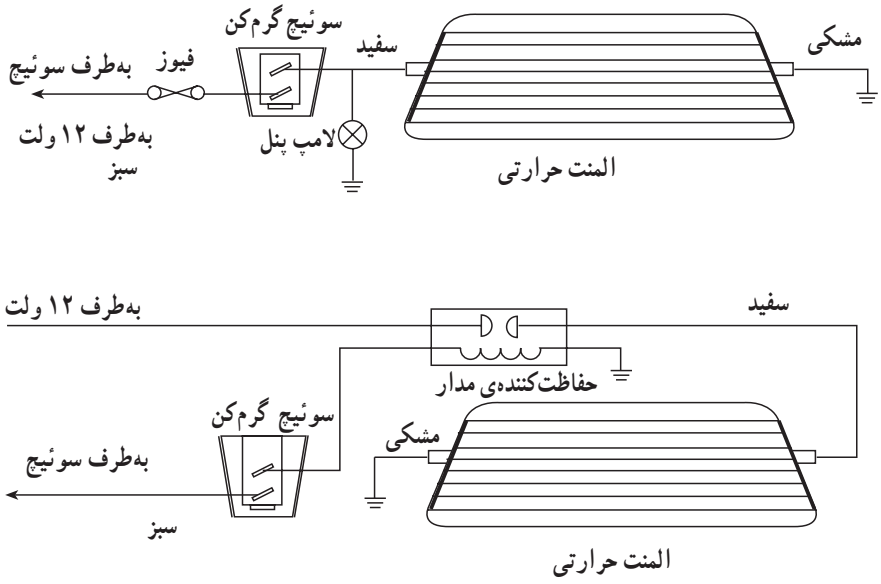

به‌منظور اطلاع راننده از روشن بودن گرم‌کن شیشه‌ی عقب، روی سوئیچ آن لامپی طراحی و نصب می‌شود که در زمان برقراری مدار الکتریکی روشن می‌شود. لازم به توضیح است که جریان برق مدار توسط سوییچ موتور تأمین می‌گردد. در شکل ۵ــ۳ مدار شماتیک دو نوع شیشه گرم‌کن دیده می‌شود.

امروزه، در بعضی از خودروها، آینه‌های بغل نیز مجهز به گرم‌کن‌اند.

شکل ۵ــ۳

زمان : ۱/۵ساعت

۳ــ۳ــ دستورالعمل نصب، سیم‌کشی و راه‌اندازی شیشه گرم‌کن خودرو

امروزه اکثر خودروها به شیشه‌گرم‌کن مجهزند. در صورت نیاز، برای نصب شیشه‌گرم‌کن (المنت حرارتی) و سیم‌کشی آن به ترتیب زیر اقدام کنید.

ابزار و وسایل لازم:

ــ خودرو

ــ شیشه‌گرم‌کن (المنت حرارتی)

جعبه‌ابزار، سیم، کابل، سرسیم، بست، پیچ خودرو، سوئیچ قطع و وصل، فیوز

شکل ۶ــ۳ قطعات و وسایل لازم را نشان می‌دهد (صفحه‌ی پلاستیکی با مدار چاپی).

دو کلاف سیم جهت اتصال المنت حرارتی به فیوز یا جعبه فیوز و سوئیچ ؛

پیچ خودرو جهت برقراری اتصال بدنه ؛

سرسیم و مقوای نازک مستطیل شکل.

ــ کابل اتصال بدنه‌ی باتری را جدا کنید.

ــ شیشه‌ی عقب خودرو را از داخل و خارج کاملاً تمیز و خشک کنید (برای تمیز کردن شیشه از حلّال‌های توصیه شده استفاده کنید).

ــ صفحه یا ورق نازک مقوا را، به‌منظور راهنمای نصب المنت حرارتی در قسمت وسط بیرونی شیشه‌ی عقب، با استفاده از نوارچسب روی لبه‌های آن و شیشه ثابت کنید (شکل ۷ــ۳).

ــ المنت حرارتی را روی یک سطح صاف، خشک وتمیز قرار دهید و در حالی که با یک‌دست روی آن را گرفته‌اید (تا جابه‌جا نشود و مدار الکتریکی آن صدمه نبیند) با دست دیگر نوار دور آن را جدا کنید تا لبه‌ی چسب‌دار آن ظاهر شود (شکل ۸ــ۳).

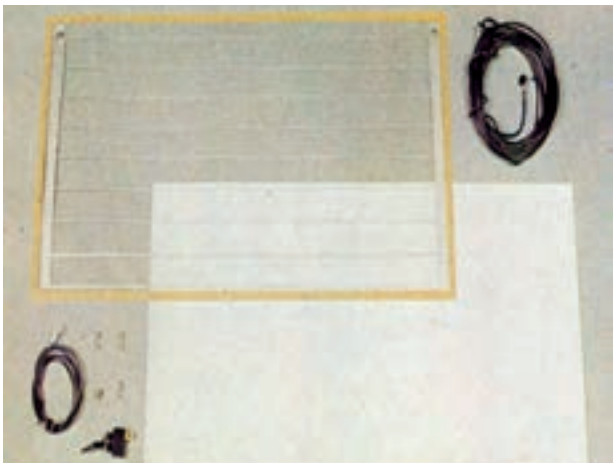

شکل ۶ــ۳ــ مجموعه قطعات گرم‌کن شیشه

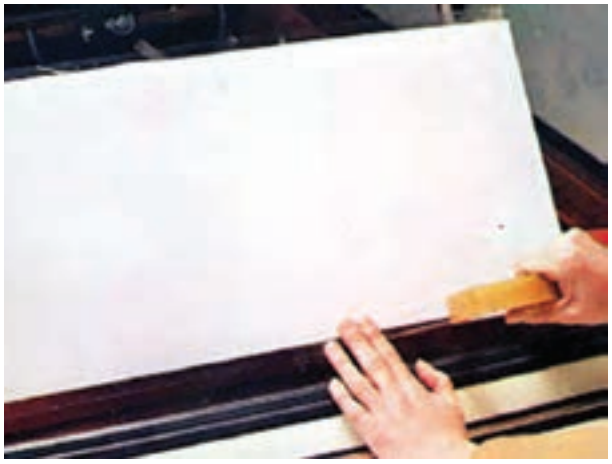

شکل ۷ــ۳ــ صفحه‌ی راهنمای نصب المنت حرارتی

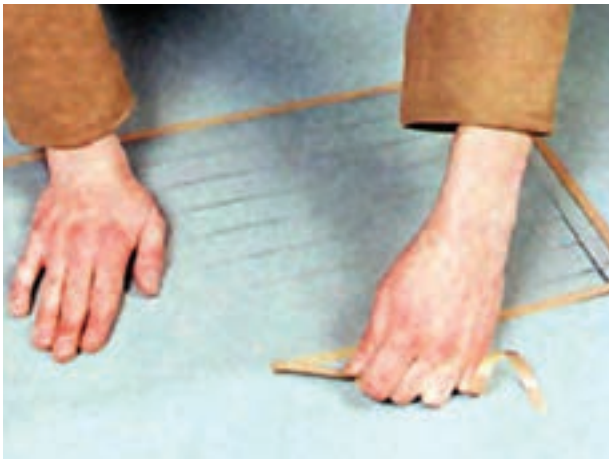

شکل ۸ــ۳

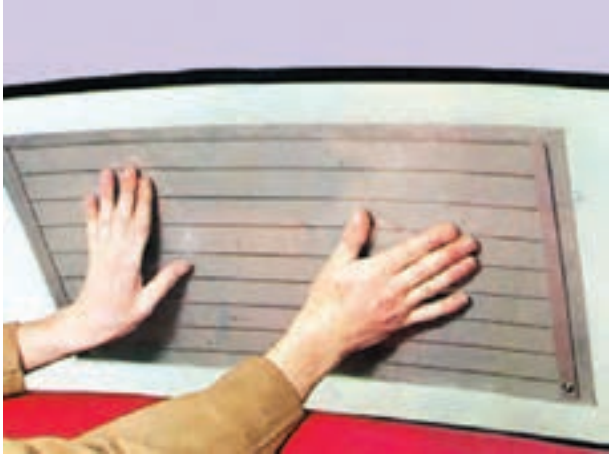

ــ با دقت صفحه‌ی المنت حرارتی را از داخل اتاق روی شیشه‌ی عقب و منطبق با مقوای خارج شیشه قرار دهید به‌نحوی که سرسیم‌های المنت حرارتی به سمت پایین قرار گیرند. درحالی‌که صفحه‌ی المنت حرارتی را با یک‌دست ثابت نگه‌داشته‌اید، با دست دیگر ضمن فشار روی صفحه به طرف دیگر بکشید تا هوای زیر صفحه خارج و صفحه روی شیشه بچسبد (شکل ۹ــ۳).

شکل ۹ــ۳ــ نحوه چسباندن المنت حرارتی

ــ سرسیم‌های دسته سیم مدار الکتریکی گرم‌کن شیشه عقب را به ترمینال‌های المنت حرارتی متصل کنید. دقت کنید که ترمینال‌ها صدمه نبینند.

درشکل ۱۰ــ۳ اتصال ترمینال‌های سیم‌کشی شیشه‌ی گرم‌کن دیده می‌شود.

برای حفاظت مدار الکتریکی شیشه گرم‌کن می‌توان به دو روش از فیوز استفاده نمود :

الف ــ برقراری جریان الکتریکی از طریق فیوز نصب شده در جعبه فیوز

ب ــ اتصال فیوز مستقل به دسته سیم مدار گرم‌کن.

درصورتی که در جعبه فیوز خودرو پایه‌های خالی وجود نداشته باشد از فیوز مستقلی که به سیم‌کشی گرم‌کن شیشه‌ی عقب خودرو متصل می‌گردد استفاده می‌شود. درشکل ۱۱ــ۳ دسته سیم فیوزدار مدار الکتریکی شیشه گرم‌کن دیده می‌شود. در شکل، فیوز با فلش زرد رنگ، سوئیچ گرم‌کن با فلش قرمز رنگ و رله‌ی تعبیه شده در مدار با فلش آبی رنگ، نشان داده شده است.

ــ برای حفاظت دسته سیم، آن را از مسیر کلاف سیم‌کشی خودرو عبور دهید.

ــ سوئیچ راه‌انداز شیشه گرم‌کن را در محل خود در روی پانل جلوی راننده نصب کنید.

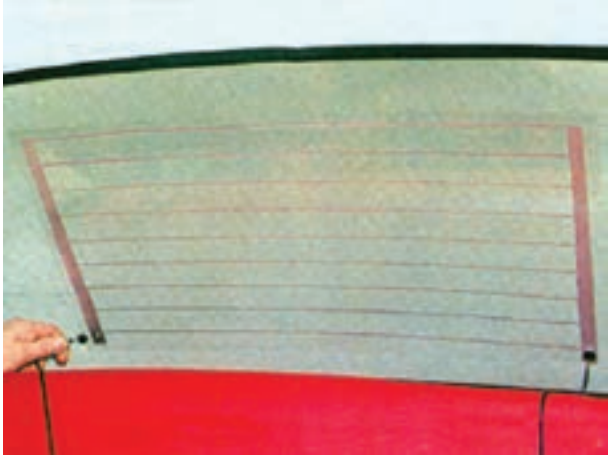

شکل ۱۰ــ۳ــ برقراری اتصالات الکتریکی

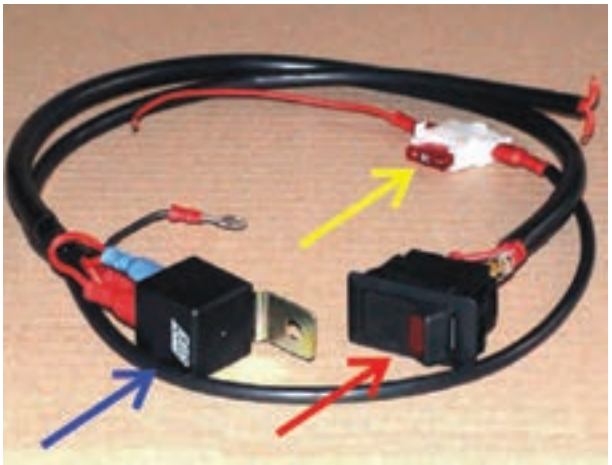

شکل ۱۱ــ۳ــ دسته سیم مدار الکتریکی شیشه گرم‌کن

ــ اتصال سیم مثبت مدار را با ترمینال iG سوئیچ جرقه برقرار کنید.

ــ محل اتصال سر سیم‌ها را عایق‌بندی کنید و یا از سر سیم‌های عایق‌دار استفاده نمایید.

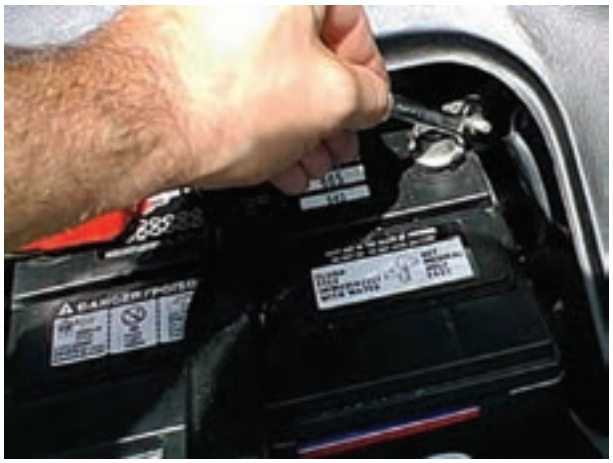

ــ اتصال بدنه‌ی باتری را برقرار کنید. درشکل ۱۲ــ۳، اتصال کابل منفی باتری نشان داده شده است.

ــ موتور خودرو را روشن کنید.

شکل ۱۲ــ۳ــ بستن کابل اتصال بدنه‌ی باتری

ــ سوئیچ شیشه گرم‌کن را درحالت روشن (on) قرار دهید و عملکرد گرم‌کن شیشه‌ی عقب را بررسی نمایید.

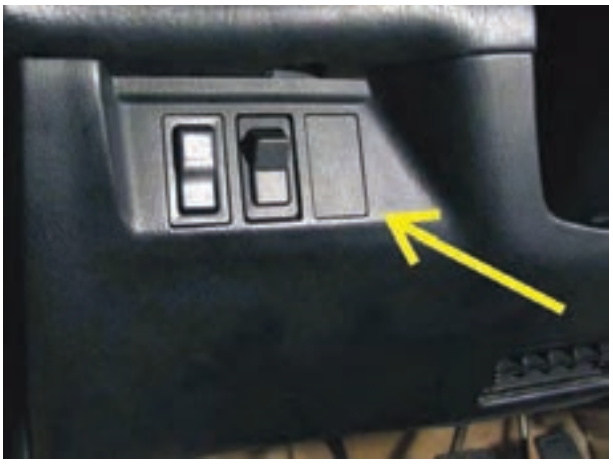

لازم به توضیح است که در روی پانل جلوی راننده‌ی اکثر خودروها محل نصب سوئیچ لوازم جانبی پیش‌بینی می‌شود، که از آن می‌توان برای نصب سوئیچ شیشه گرم‌کن استفاده نمود. درشکل ۱۳ــ۳، محل نصب سوئیچ پیش‌بینی شده در پانل جلوی خودرویی با فلش نشان داده شده است.

شکل ۱۳ــ۳ــ محل نصب سوئیچ در روی پانل جلوی راننده

ــ سوئیچ گرم‌کن شیشه‌ی عقب را در وضعیت (on) قرار دهید و برقراری جریان الکتریکی مدار شیشه گرم‌کن را کنترل کنید.

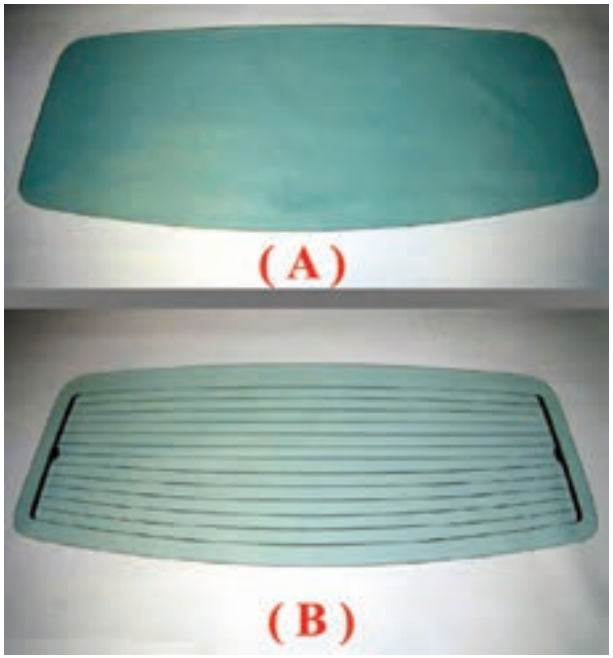

ابعاد شیشه گرم‌کن معمولاً به‌نحوی انتخاب می‌شود که سطح وسیعی از شیشه‌ی خودرو را بپوشاند. در شکل ۱۴ــ۳، شیشه‌ی عقب خودرویی، قبل از نصب المنت‌های حرارتی شیشه گرم‌کن (A) و بعد از نصب آن (B) دیده می‌شود.

شکل ۱۴ــ۳ــ شیشه گرم‌کن نصب شده در روی شیشه‌ی عقب یک نوع خودرو

۴ــ۳ــ دستورالعمل عیب‌یابی و تعمیر گرم‌کن شیشه‌ی عقب

زمان : ۱/۵ساعت

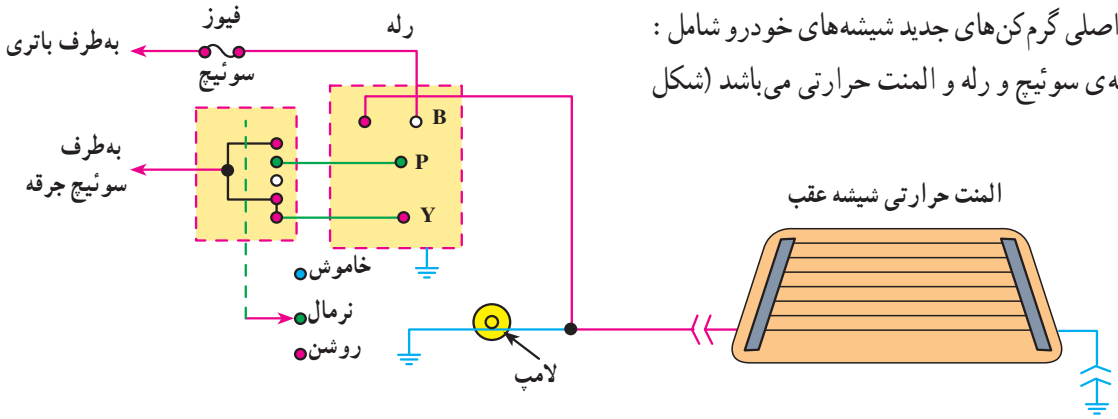

قطعات اصلی گرم‌کن‌های جدید شیشه‌های خودرو شامل : مجموعه‌ی سوئیچ و رله و المنت حرارتی می‌باشد (شکل ۱۵ــ۳).

شکل ۱۵ــ۳ــ شماتیک مدار گرم‌کن

یکی از متداول‌ترین عیوب گرم‌کن شیشه‌های خودرو، صدمه یا قطع شبکه‌ی المنت حرارتی است که ممکن است براثر برخورد جسم خارجی به شیشه یا استفاده از مواد سخت شیمیایی هنگام تمیزکردن شیشه ایجاد شود (شکل ۱۶ــ۳).

چنان‌چه المنت حرارتی قطع شود، مدار گرم‌کن یا مدار عبور جریان در محل فوق، قطع می‌شود. در چنین مواردی راننده شکایت از آن دارد که گرم‌کن تمامی بخار و یخ روی شیشه را از بین نمی‌برد(در این حالت احتمال قطع شدن یک یا چند خط از مدار المنت گرم‌کن وجود دارد).

در خودروهایی که در داخل لایه‌های شیشه‌ی آن‌ها المنت‌های حرارتی طراحی و تعبیه شده است تعمیر المنت قطع شده امکان‌پذیر نیست و در صورت قطع تعداد زیادی از المنت‌ها باید شیشه‌ی عقب خودرو تعویض شود.

در گرم‌کن‌هایی که روی سطح شیشه چسبانیده می‌شوند می‌توان به‌ترتیب زیر نسبت به ازمایش و عیب‌یابی مدار و رفع آن اقدام نمود :

ــ سوئیچ شیشه گرم‌کن شیشه‌ی عقب را در وضعیت روشن (on) قرار دهید (شکل ۱۷ــ۳).

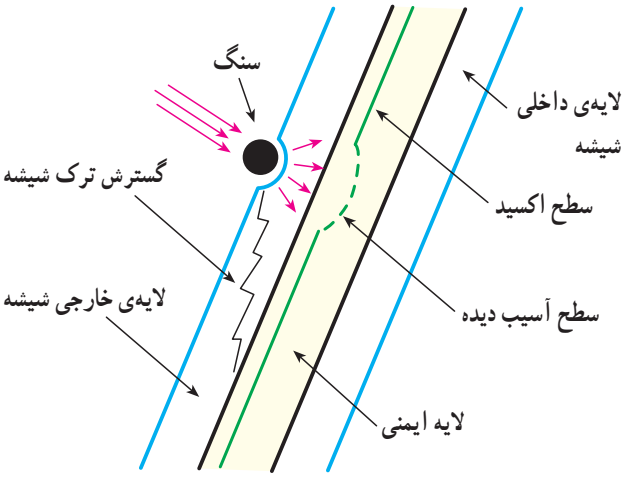

شکل ۱۶ــ۳ــ برخورد سنگ و موآد خارجی به گرم‌کن شیشه عقب باعث قطع مدار المنت می‌گردد.

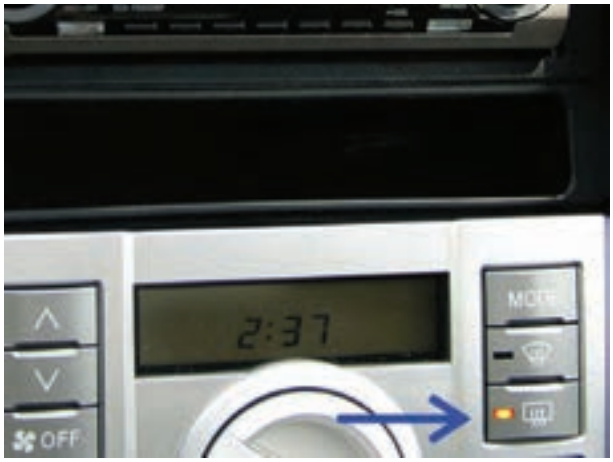

شکل ۱۷ــ۳ــ سوئیچ شیشه گرم‌کن درحالت (on)

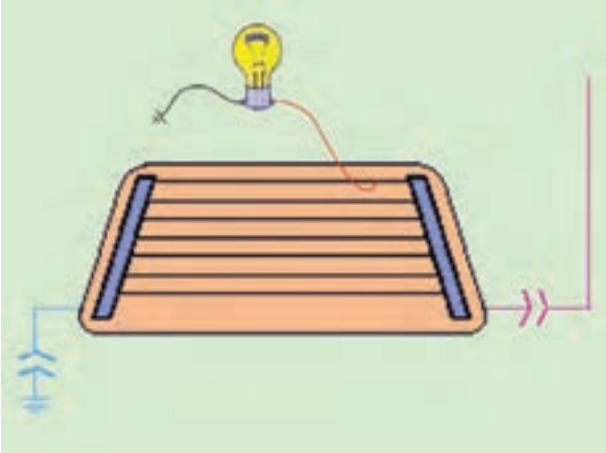

ــ یکی از سیم‌های لامپ آزمایش را اتصال بدنه کنید و سیم دیگرآن را به اولین المنت حرارتی گرم‌کن متصل کنید. روشن شدن لامپ آزمایش نشان‌دهنده‌ی سالم بودن المنت حرارتی است. این عمل را در طول اولین المنت، در فواصل کوتاه از یکدیگر، تکرار کنید. درشکل شماتیک ۱۸ــ۳ نحوه‌ی آزمایش دیده می‌شود.

شکل ۱۸ــ۳ــ آزمایش المنت حرارتی با لامپ

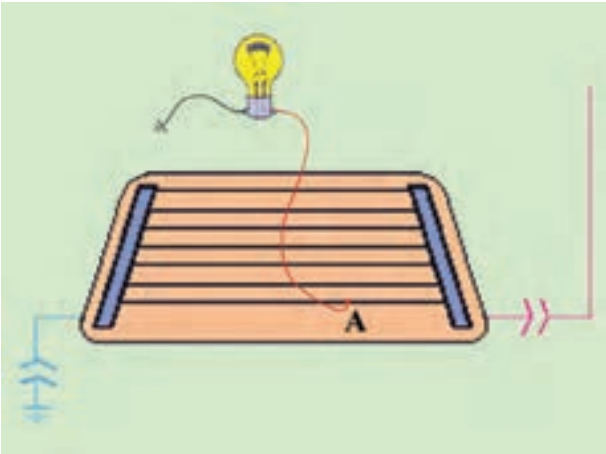

ــ آزمایش را برای کلیه‌ی المنت‌های حرارتی گرم‌کن روی شیشه‌ی عقب خودرو انجام دهید، تا به محل قطع بودن المنت برسید. در صورت سالم بودن المنت حرارتی، در حدّ فاصل ترمینال مثبت و محل اتصال سیم لامپ آزمایش، برقراری جریان الکتریکی باتری به‌وسیله‌ی روشن شدن لامپ مشخص می‌شود. درشکل ۱۹ــ۳ سالم بودن المنت‌های حرارتی تا نقطه‌ی A در روی آخرین المنت و نحوه‌ی آزمایش به‌صورت شماتیک دیده می‌شود.

شکل ۱۹ــ۳ــ آزمایش سالم بودن المنت‌ها

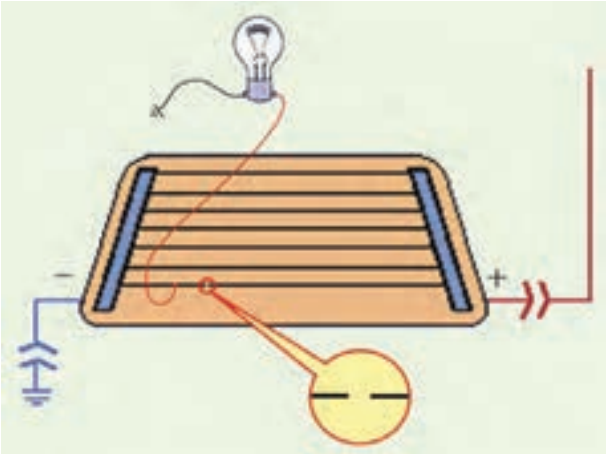

ــ هرگاه اتصال سیم لامپ به المنت حرارتی، بعد از محل قطع بودن المنت صورت گیرد، لامپ به‌دلیل برقرار نشدن جریان الکتریکی در محل مورد آزمایش، روشن نخواهد شد. در این حالت برای تعیین محل دقیق قطع بودن المنت حرارتی آزمایش را در فواصل کوتاه‌تری تکرار و اجرا کنید. درشکل ۲۰ــ۳، نحوه‌ی آزمایش و تعیین محل قطع بودن المنت حرارتی به‌صورت شماتیک نشان داده شده است.

شکل ۲۰ــ۳ــ تعیین محل قطع بودن المنت حرارتی شیشه گرم‌کن

محل قطع شده‌ی المنت حرارتی را با رنگ‌آمیزی به‌وسیله‌ی مواد مخصوص به‌ترتیب زیر تعمیر کنید :

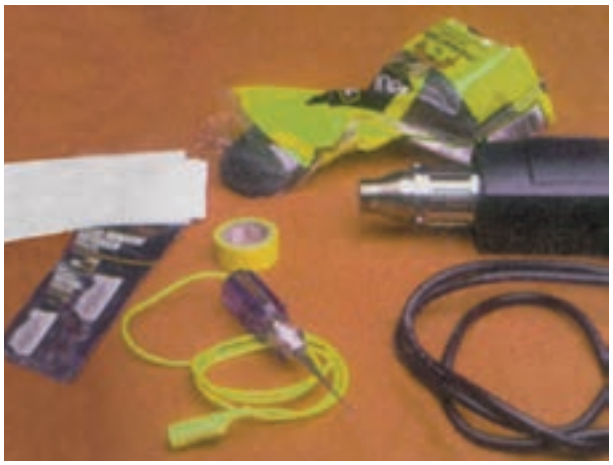

ــ ابزار و وسایل مورد نیاز :

ــ نوارچسب مخصوص

ــ کیت تعمیرات

ــ مشعل حرارتی ۲۶۰°C (۵۰۰°F)

ــ لامپ آزمایش

ــ پارچه‌ی پشمی

ــ الکل

ــ پارچه‌ی تمیز (شکل ۲۱ــ۳).

شکل ۲۱ــ۳ــ ابزار و وسایل مورد نیاز

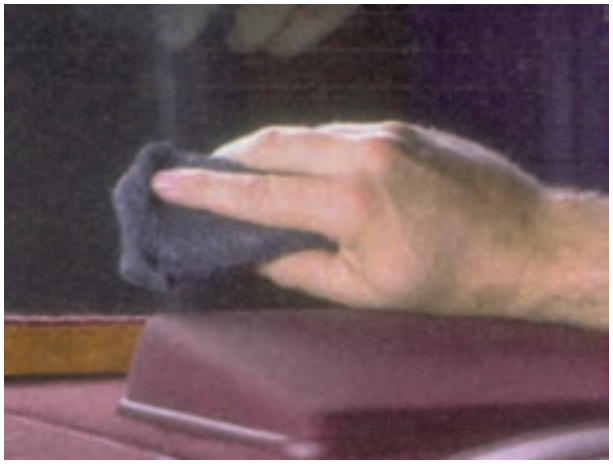

ــ محدوده‌ی قطع شده المنت حرارتی را با پارچه‌ی پشمی کاملاً تمیز کنید (شکل ۲۲ــ۳).

ــ با یک پارچه‌ی آغشته به الکل محل قطع شده‌ی المنت را به شعاع ۶ میلی‌متر مرطوب کنید.

شکل ۲۲ــ۳ــ تمیز کردن محل قطع شده‌ی المنت حرارتی

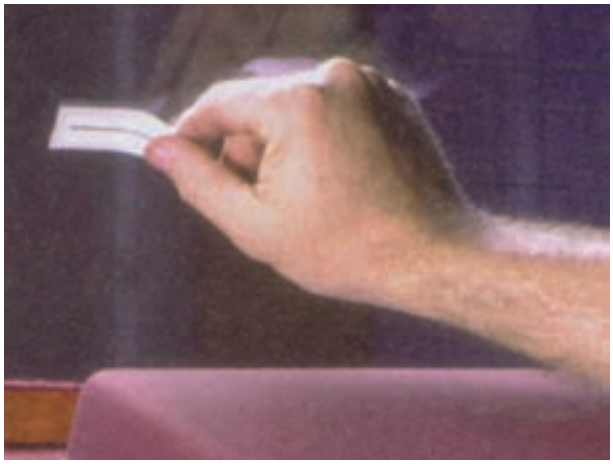

ــ نوار پلاستیکی را به قسمت بالا و پایین محل قطع شده‌ی المنت حرارتی روی شیشه بچسبانید. فاصله‌ی نوار محدوده‌ی تعمیر المنت را مشخص می‌کند (شکل ۲۳ــ۳).

شکل ۲۳ــ۳ــ چسباندن نوار پلاستیکی

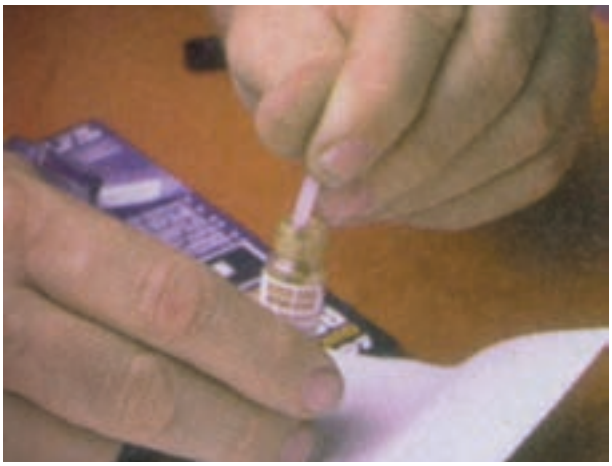

ــ محلول سخت کننده را با پلاستیک نقره‌ای مخلوط کنید. اگر محلول سخت کننده دارای کریستال است ابتدا آن را داخل آب گرم قرار دهید (شکل ۲۴ــ۳).

شکل ۲۴ــ۳ــ درهم کردن محلول

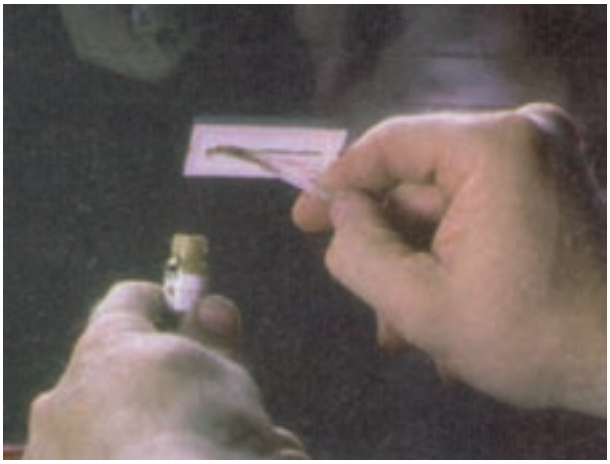

ــ با استفاده از یک قلم‌موی باریک، مواد تهیه‌ی شده را در فاصله‌ی نوار روی شیشه (محل تعمیر المنت) بمالید (شکل ۲۵ــ۳).

شکل ۲۵ــ۳ــ مالیدن مواد بین دو نوار روی شیشه

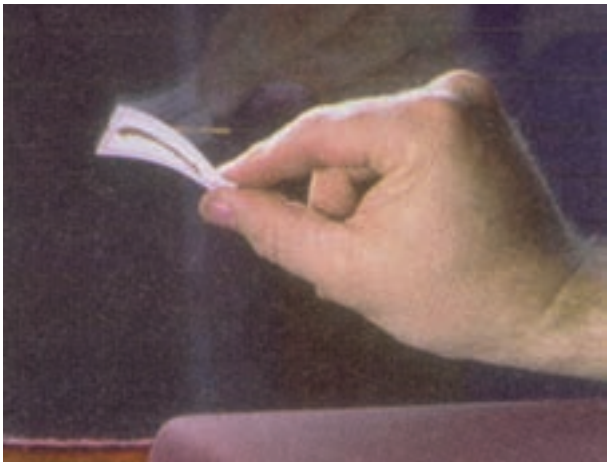

ــ با دقت، نوار پلاستیکی را از روی شیشه جدا کنید (شکل ۲۶ــ۳).

شکل ۲۶ــ۳ــ کندن نوار روی شیشه

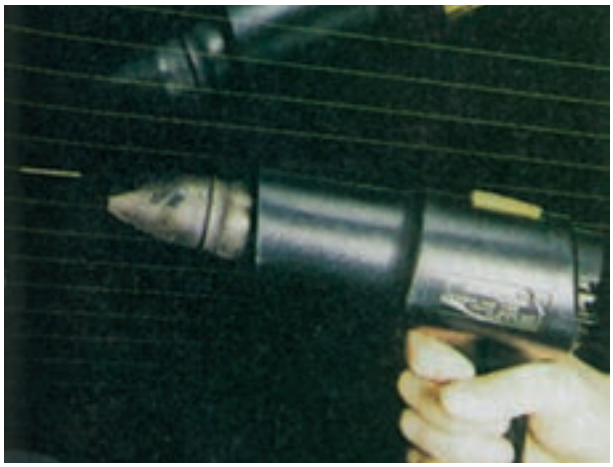

ــ با مشعل حرارتی به مدت دو دقیقه محل تعمیر شده را حرارت دهید. دقت کنید که فاصله سر مشعل تا محل تعمیر حدوداً ۲۵ میلی‌متر باشد (شکل ۲۷ــ۳).

شکل ۲۷ــ۳ــ حرارت دادن محل تعمیر

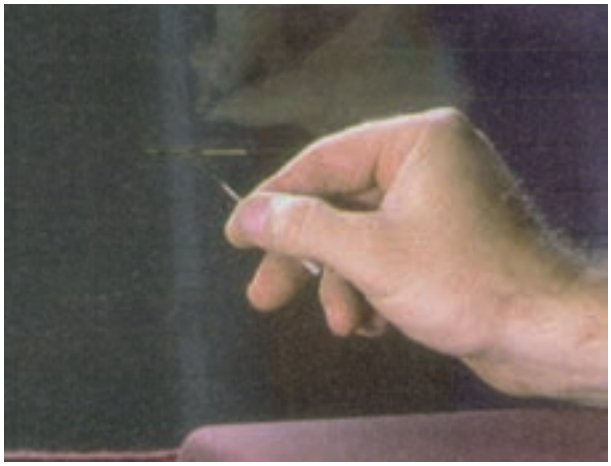

ــ محل تعمیر را بررسی کنید. چنان‌چه خط ایجاد شده کم‌رنگ و یا مقاوم نباشد با استفاده از محلول یُد آن را ثابت کنید. اجازه دهید محل فوق به مدت سی ثانیه خشک شود. سپس با پارچه اطراف آن را کاملاً تمیز کنید (شکل ۲۸ــ۳).

شکل ۲۸ــ۳ــ ثابت کردن محل تعمیر

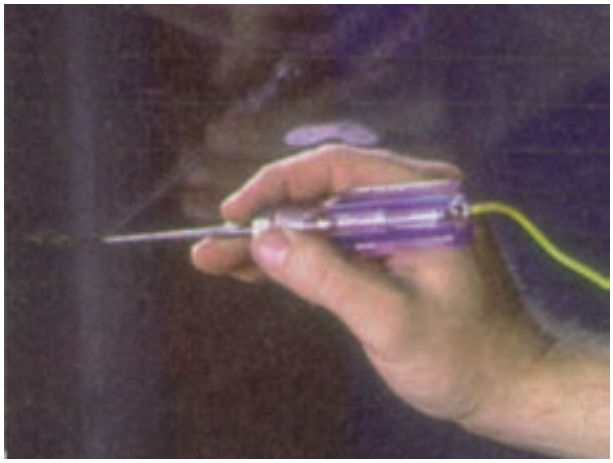

ــ برقراری جریان در مدار قطع شده‌ی المنت حرارتی را (محل تعمیر) با لامپ آزمایش بررسی کنید. حداقل به مدت ۲۴ ساعت از محل تعمیر مراقبت کنید (شکل ۲۹ــ۳).

شکل ۲۹ــ۳ــ آزمایش و بررسی مدار قطع شده‌ی المنت حرارتی

۵ـ۳ـ سیم‌کشی مدار الکتریکی گرم‌کن شیشه‌ی عقب

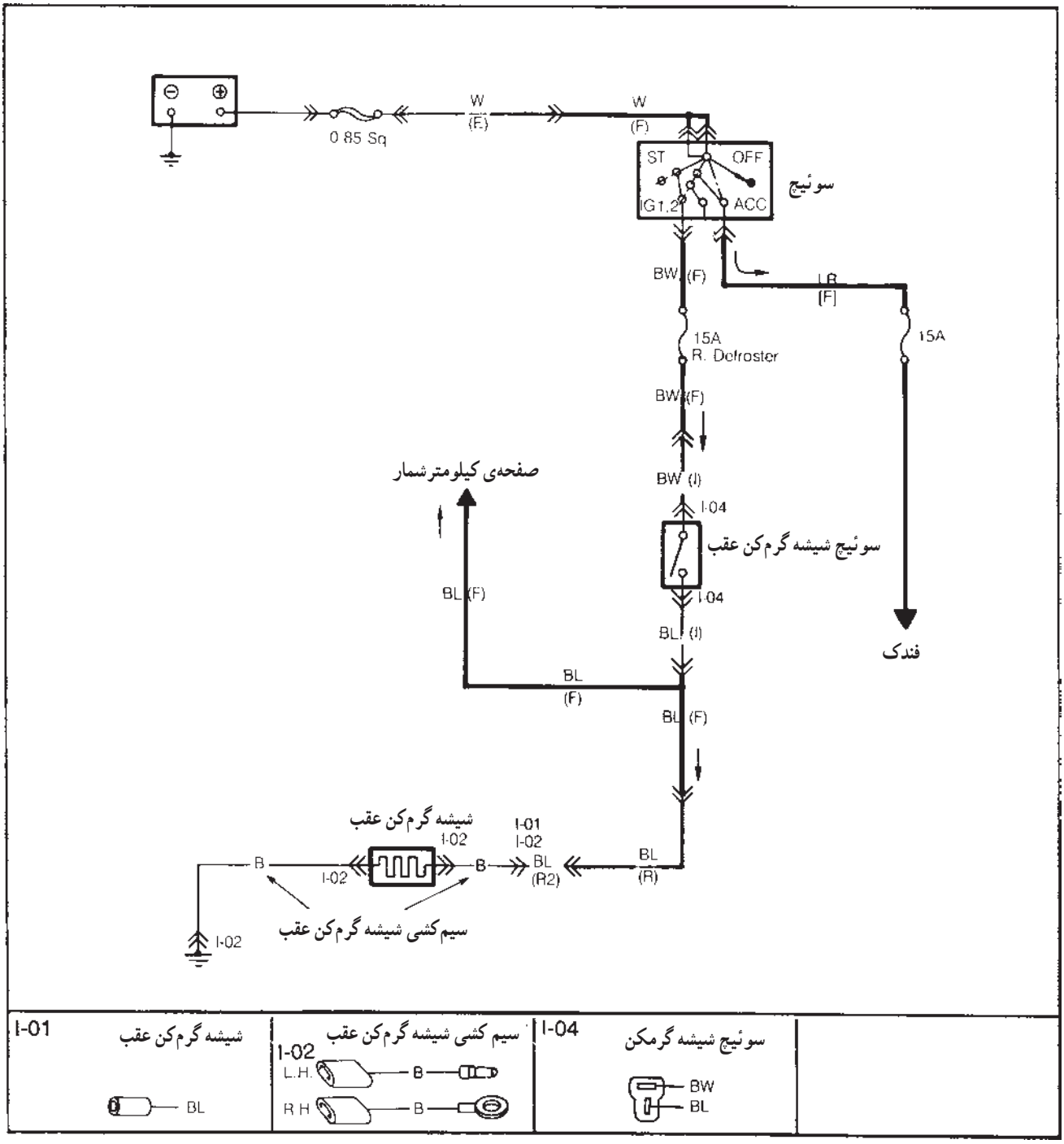

ـ با استفاده از مدار الکتریکی شکل ۳۰ـ۳ سیم‌کشی مدار را اجرا کنید.

شکل ۳۰ـ۳

آزمون پایانی (۳)

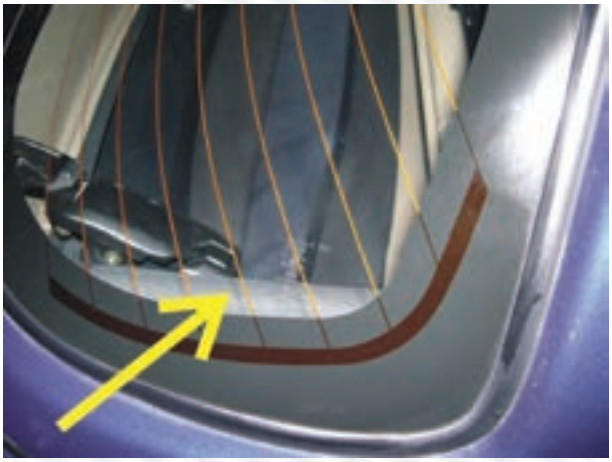

۱ــ عملکرد گرم‌کن شیشه عقب خودرو را توضیح دهید.

۲ــ ترمینال‌های المنت حرارتی به ..... و ..... متصل می‌شوند.

الف) بدنه ــ منفی کویل　　ب) بدنه ــ مثبت کویل

ج) سوئیچ ــ بدنه　　د) D آفتامات و بدنه

۳ــ فاصله‌ی مشعل حرارتی تا محل تعمیر شده‌ی المنت حرارتی باید حدوداً ..... میلی‌متر باشد.

الف) ۶۰　　ب) ۵۰　　ج) ۴۰　　د) ۲۵

۴ــ از متداول‌ترین عیوب المنت حرارتی شیشه‌های خودرو ..... است.

الف) اتصال بدنه‌ی شبکه‌ی المنت حرارتی　　ب) قطع شبکه‌ی المنت حرارتی

ج) معیوب شدن سوئیچ المنت حرارتی　　د) معیوب شدن رله‌ی سوئیچ المنت حرارتی

۵ــ با قطع شدن بخشی از المنت حرارتی شیشه،

الف) تمامی بخار و یخ روی شیشه از بین می‌رود.　　ب) قسمتی از بخار و یخ روی شیشه باقی می‌ماند.

ج) تمامی بخار و یخ روی شیشه باقی می‌ماند.　　د) جریان در مدار الکتریکی قطع می‌شود.

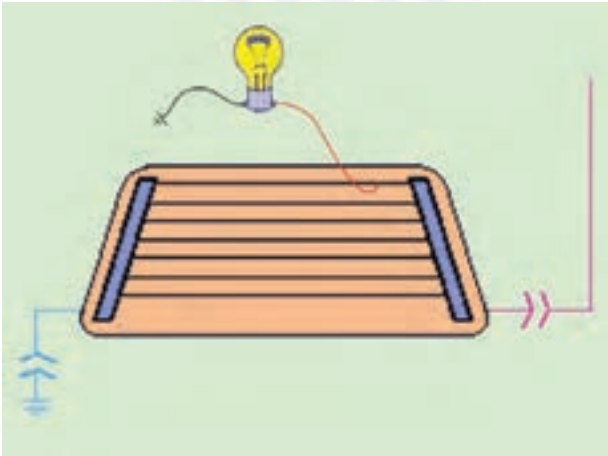

۶ــ مراحل نصب مدار گرم‌کن را توضیح دهید.

۷ــ روش عیب‌یابی مدار گرم‌کن را توضیح دهید.

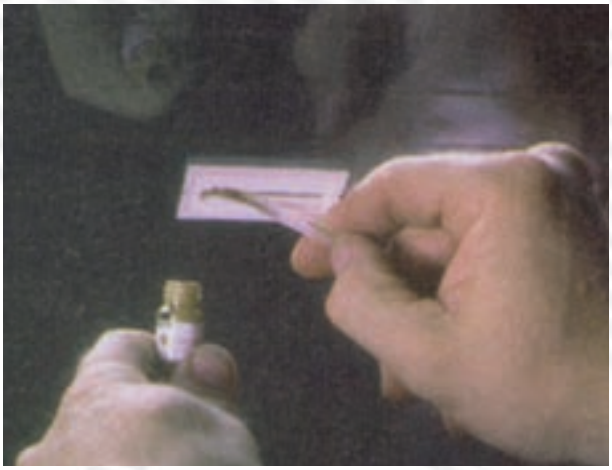

۸ــ در شکل چه عملی اجرا می‌شود توضیح دهید.

واحد کار چهارم

توانایی نصب، پیاده‌کردن و سیم‌کشی مدار دستگاه‌های صوتی خودرو

هدف کلی

پیاده و سوارکردن، سیم‌کشی و عیب‌یابی مدار دستگاه‌های صوتی خودرو

هدف‌های رفتاری: از فراگیرنده انتظار می‌رود پس از آموزش این واحد کار بتواند :

۱ــ انواع دستگاه‌های صوتی خودرو را نام ببرد ؛
۲ــ کاربرد سیستم صوتی خودرو را توضیح دهد ؛
۳ــ سیستم صوتی خودرو را پیاده و سوار کند ؛
۴ــ اجزای مدار الکتریکی سیستم صوتی خودرو را توضیح دهد ؛
۵ــ مدار الکتریکی سیستم صوتی خودرو را عیب‌یابی کند ؛
۶ــ اصول نصب پارازیت‌گیر را توضیح دهد.

ساعات آموزش

نظری	عملی	جمع
۲	۶	۸

پیش‌آزمون (۴)

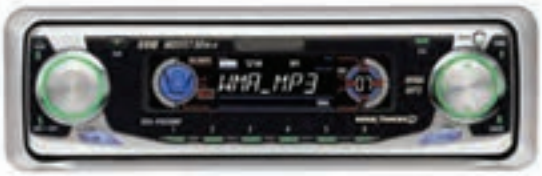

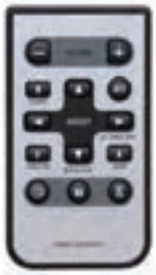

۱ــ در مورد دستگاه صوتی نشان داده شده در شکل، آن‌چه را که می‌دانید توضیح دهید.

۲ــ متداول‌ترین سیستم صوتی خودرو از چه قسمت‌هایی تشکیل شده است؟ توضیح دهید.

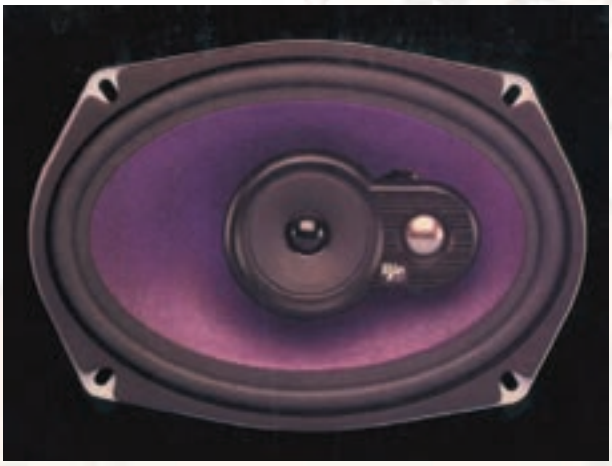

۳ــ شکل زیر کدام قسمت از سیستم صوتی خودرو را نشان می‌دهد؟ به نظر شما محل نصب آن در کدام قسمت از خودرو مناسب‌تر است؟ چرا؟

۴ــ به منظور جلوگیری از سرقت سیستم صوتی خودرو، چه طرح‌هایی در تولید آن متداول است؟

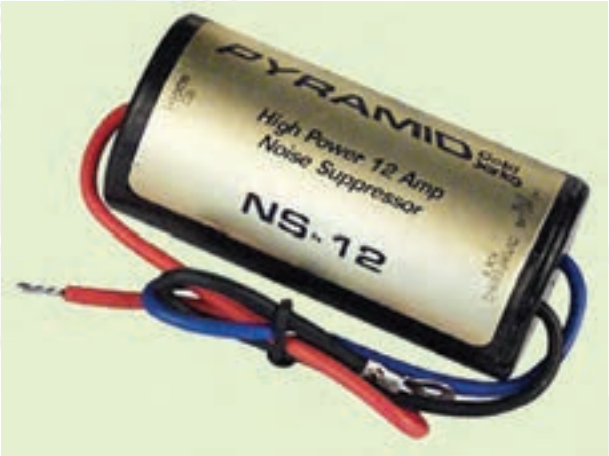

۵ــ نام قطعه‌ی نشان داده شده در شکل کدام است؟

الف ــ خازن دلکو

ب ــ تقویت‌کننده

ج ــ پارازیت‌گیر

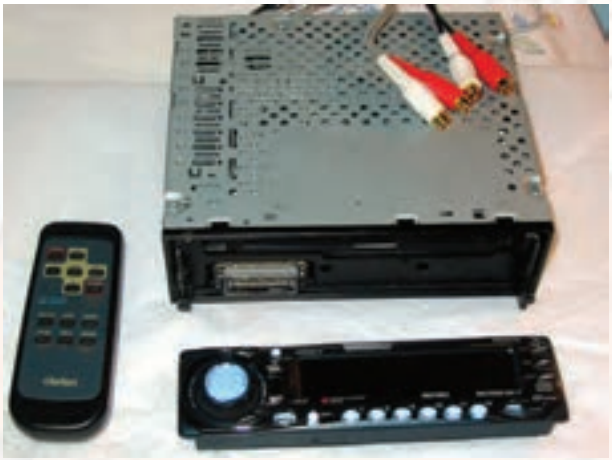

۶ــ سیستم صوتی نشان داده شده در شکل چه تفاوت‌هایی با سایر دستگاه‌های صوتی قابل نصب در خود رو دارد؟ توضیح دهید.

۱ــ۴ــ سیستم صوتی خودرو

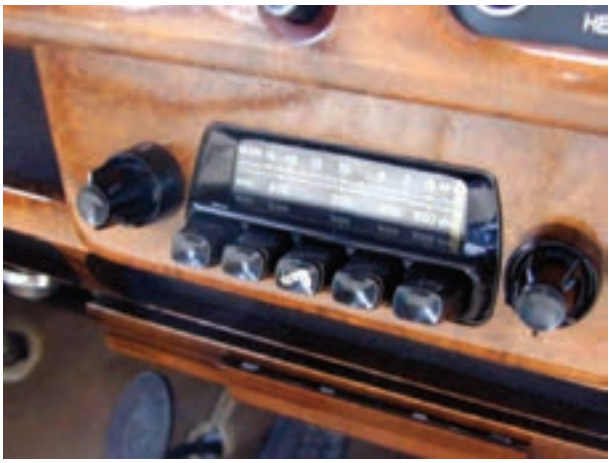

رادیو اولین دستگاه صوتی نصب شده بر روی خودرو به شمار می‌رود که اولین نسل آن به سفارش خریدار در روی خودرو نصب می‌گردید. رادیو، به یک عدد بلندگو مجهز بود که در روی پانل جلوی راننده نصب می‌شد. شکل ۱ــ۴، یک نوع رادیوی نصب شده در خودرو را نشان می‌دهد.

شکل ۱ــ۴

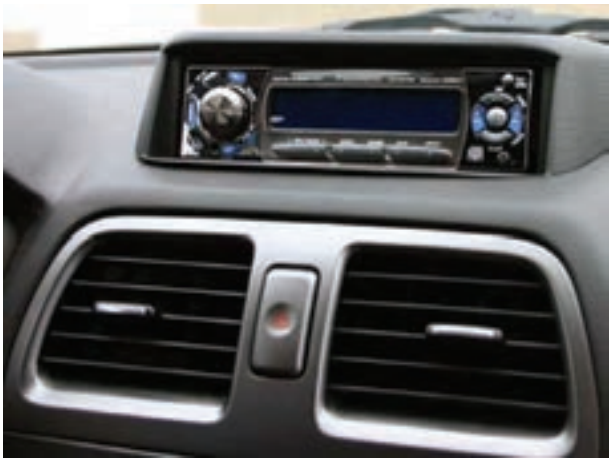

امروزه رادیو پخش صوت معمولی‌ترین سیستم صوتی نصب شده در خودروهاست، که روی پانل جلوی راننده، بر مبنای طراحی کارخانه‌ی سازنده، قرار می‌گیرد (شکل ۲ــ۴). رادیوی سیستم صوتی امکان بهره‌مندی از پیام‌های هشداردهنده، وضعیت ترافیک مسیر حرکت در داخل شهر، وضعیت خاص جاده‌های برون شهری، خبرها و سایر اطلاعات را برای راننده‌ی خودرو فراهم می‌آورد.

شکل ۲ــ۴

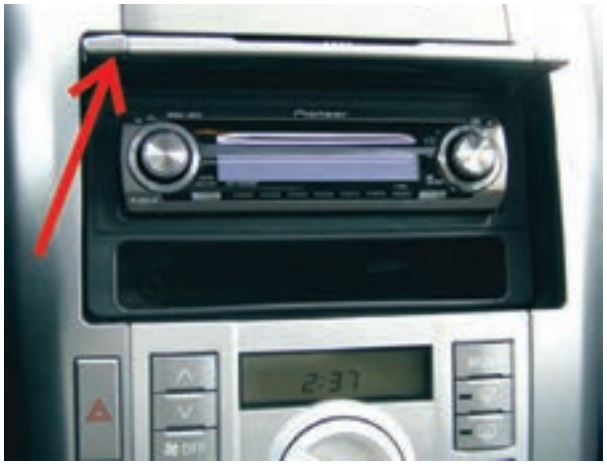

در بعضی از خودروها محل نصب دستگاه صوتی را به‌نحوی طراحی و انتخاب می‌کنند که در معرض دید قرار نداشته باشد. در این طرح صفحه‌ی کشویی به‌عنوان محافظ در جلوی دستگاه صوتی تعبیه می‌شود که راننده پس از استفاده از سیستم صوتی، با قرار دادن صفحه در جلوی پخش صوت، آن را پنهان نگه می‌دارد. درشکل ۳ــ۴، سیستم صوتی یک نوع خودرو دیده می‌شود که صفحه‌ی محافظ دستگاه پخش صوت با فلش قرمز رنگ مشخص شده است.

شکل ۳ــ۴

۲ــ۴ــ انواع سیستم‌های صوتی خودرو

دستگاه‌ها و سیستم‌های صوتی نصب شده در روی خودروها از نظر شکل ظاهری دستگاه، کیفیت و قدرت پخش صوت و... با یکدیگر متفاوت‌اند و در انواع مختلفی طراحی و ساخته می‌شوند.

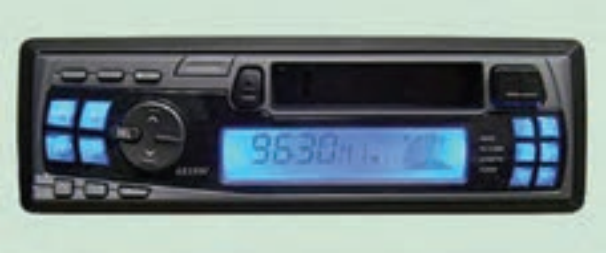

۱ــ۲ــ۴ــ رادیوپخش صوت: این دستگاه قابلیت پخش کاست‌های صوتی را دارد و به رادیوی چند باندی مجهز است و معمولاً از طرف کارخانه‌ی سازنده در محل پیش‌بینی شده در پانل جلوی خودرو نصب می‌شود. در شکل ۴ــ۴ یک نوع رادیوپخش صوت دیده می‌شود.

شکل ۴ــ۴ــ یک نوع دستگاه رادیوپخش

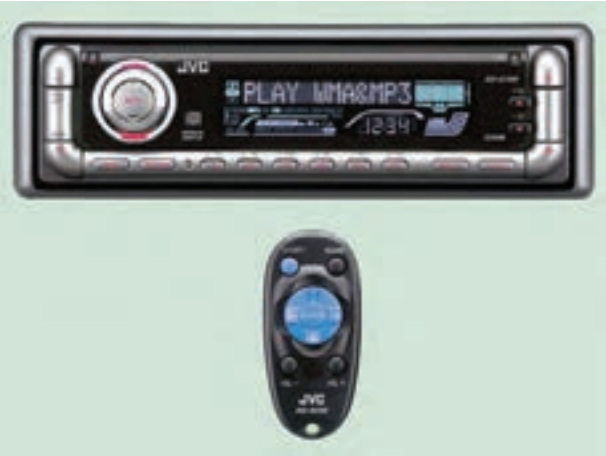

۲ــ۲ــ۴ــ رادیوپخش سی‌دی(CD) : دستگاه رادیوپخش سی‌دی (CD) معمولاً به سفارش مشتری در روی خودروها نصب می‌شود و به رادیو و ریموت کنترل (فرستنده‌ی دستی) مجهز است. این دستگاه توانایی پخش سی‌دی(CD)های صوتی را دارد و در بعضی از آن‌ها امکان پخش سی‌دی(CD)های تصویری نیز فراهم‌آمده است. درشکل ۵ــ۴ یک نوع دستگاه پخش سی‌دی(CD) ریموت‌دار دیده می‌شود.

شکل ۵ ــ۴ــ یک نوع دستگاه پخش سی‌دی (CD)

دستگاه ریموت کنترل معمولاً دارای قابلیت‌های زیر است :

ــ شستی روشن و خاموش‌کن دستگاه (on-off)

ــ شستی افزایش و یا کاهش صدا

ــ شستی‌های تعویض فایل‌های داخل لوح فشرده سی‌دی (CD)

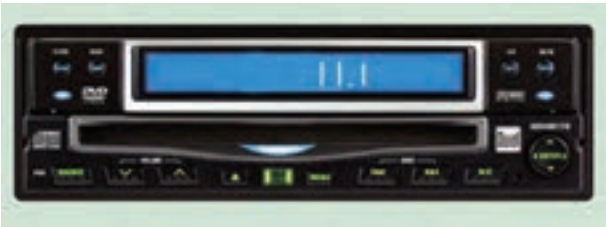

۳ــ۲ــ۴ــ پخش دی، وی، دی (DVD): دستگاه پخش دی، وی، دی (DVD) نیز در بعضی از خودروها به سفارش خریدار در روی خودرو نصب می‌شود و معمولاً توانایی پخش لوح‌های فشرده‌ی سی‌دی (CD) و دی،وی،دی (DVD)های صوتی را داراست. در شکل ۶ــ۴ یک نوع دستگاه پخش دی،وی،دی (DVD) نشان داده شده است. در کنار سیستم‌های صوتی نصب شده در خودروها از دستگاه‌های جانبی نیز برای افزایش توانایی سیستم صوتی استفاده می‌شود، که می‌توان از «سی‌دی‌چنجر[1]» و دستگاه‌های تقویت (آمپلی‌فایر[2]) نام برد. سی‌دی

شکل ۶ــ۴ــ دستگاه پخش دی،وی،دی (DVD)

۱ــCD Changer

۲ــAmplifier

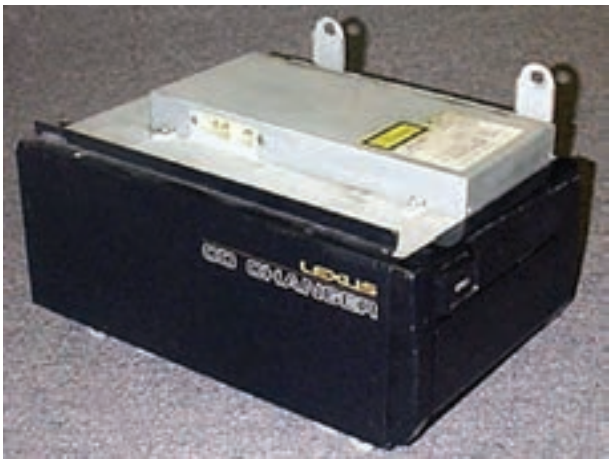

چنجر امکان تعویض سی‌دی(CD)های داخل دستگاه را برای راننده‌ی خودرو امکان‌پذیر می‌سازد. در شکل ۷ـ۴، یک نوع دستگاه سی‌دی چنجر نشان داده شده است.

شکل ۷ـ۴ـ یک نوع دستگاه تعویض سی‌دی (CD)

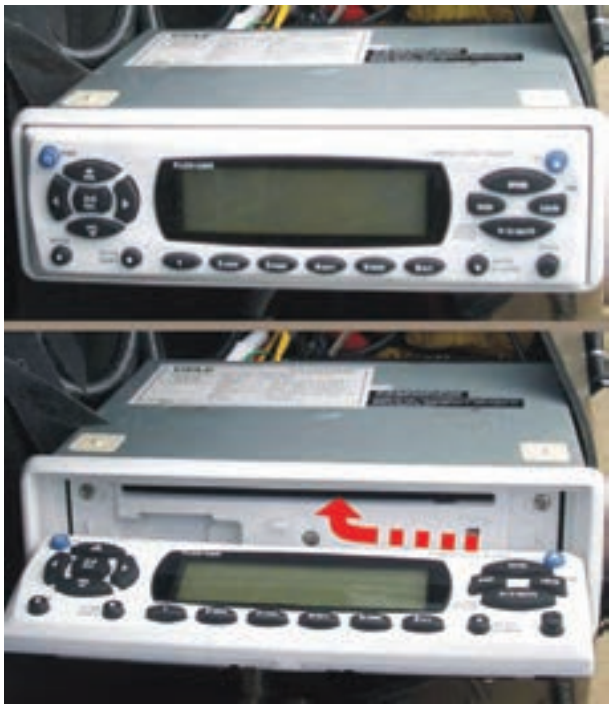

محل قرار گرفتن لوح فشرده در بعضی از دستگاه‌های پخش صوت در روی پانل دستگاه قرار دارد و در نوع و طرح دیگر دستگاه‌های صوتی خودروها ورودی لوح فشرده در پشت پانل دستگاه صوتی طراحی شده است که برای تعویض آن لازم است ابتدا پانل جلوی دستگاه پخش صوت از محل خود جدا شود تا تعویض لوح فشرده امکان‌پذیر گردد. در شکل ۸ـ۴، یک نوع دستگاه صوتی و نحوه‌ی جدا شدن پانل جلوی آن و نیز محل ورود لوح فشرده به داخل دستگاه، که با فلش مشخص شده است، دیده می‌شود.

شکل ۸ـ۴

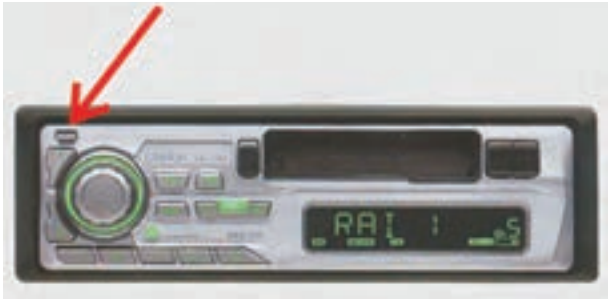

به منظور جلوگیری از سرقت سیستم صوتی، پانل بعضی از پخش صوت‌های نصب شده در خودرو را به گونه‌ای طراحی می‌کنند که قابلیت جدا شدن از دستگاه صوتی را داشته باشد. با این طرح راننده می‌تواند هنگام ترک‌خودرو پانل رادیو پخش را جدا کند و همراه خود ببرد. درشکل ۹ـ۴ یک نوع رادیوپخش نشان داده شده است که شستی آزادکننده‌ی پانل آن با فلش مشخص گردیده است.

شکل ۹ـ۴

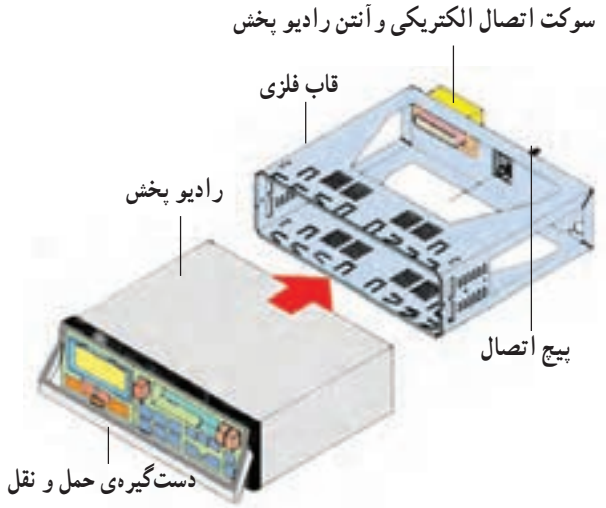

قابلیت جدا شدن آسان رادیو پخش طرح دیگری است که امکان حمل و نقل دستگاه صوتی را فراهم می‌سازد. در این طرح، رادیو پخش به صورت کشویی داخل قاب[1] فلزی قرار می‌گیرد و به وسیله‌ی دو عدد زائده در داخل قاب ثابت می‌شود. این زائده‌ها با نیروی فنر در داخل شیارهای قاب وارد می‌شوند و از حرکت نمودن و خارج شدن رادیو پخش جلوگیری می‌کنند. با بلندکردن دستگیره‌ی حمل و نقل رادیو پخش، برای بیرون آوردن دستگاه از داخل قاب فلزی، خارهای ضامن در اثر فشار زائده‌های داخلی دست‌گیره از محل خود آزاد می‌شوند و رادیو پخش به راحتی از داخل قاب خارج می‌گردد. درشکل ۱۰ــ۴، یک نوع رادیوپخش کشویی مورد استفاده در خودرو به‌صورت شماتیک نشان داده شده است.

شکل ۱۰ــ۴ــ نحوه‌ی قرار گرفتن رادیو پخش در داخل قاب فلزی

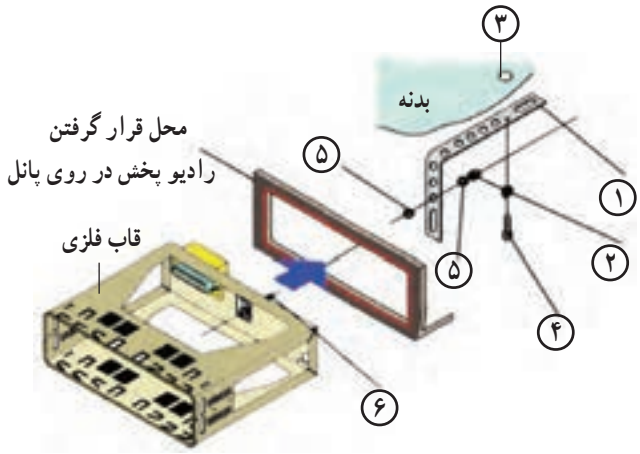

قاب فلزی در محل از پیش تعیین شده در داخل پانل جلوی راننده به وسیله‌ی پیچ و مهره و بست به بدنه بسته می‌شود. در شکل ۱۱ــ۴ بست اتصال قاب به بدنه با شماره‌ی ۱، مهره با شماره‌ی ۲، محل اتصال بست به بدنه با شماره‌ی ۳، پیچ اتصال بست به بدنه با شماره‌ی ۴، واشر با شماره‌ی ۵ و پیچ اتصال بست در روی قاب فلزی با شماره‌ی ۶ نشان داده شده است.

شکل ۱۱ــ۴ــ اتصال قاب فلزی در داخل پانل

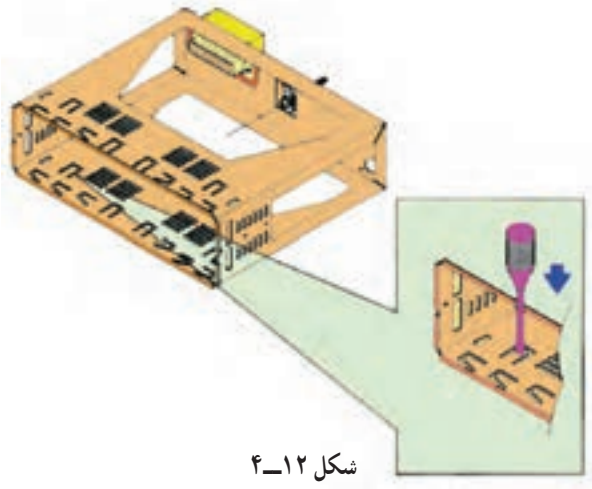

در داخل قاب فلزی برش‌هایی ایجاد شده که امکان اتصال غیردائم (موقت) را فراهم می‌کند. برای ثابت‌کردن قاب در محل خود می‌توان با اعمال نیرو به کمک پیچ‌گوشتی، قسمت برش خورده را با بدنه‌ی پانل درگیر کرد. نحوه‌ی استفاده از برش‌ها برای درگیر کردن قاب و بدنه در شکل ۱۲ــ۴ نشان داده شده است.

شکل ۱۲ــ۴

۱ــSleeve

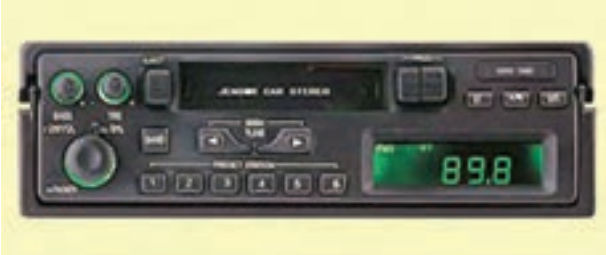

تصویر حقیقی از نمای جلوی یک نوع دستگاه رادیو پخش کشویی قابل حمل در شکل ۱۳ــ۴ دیده می‌شود.

بیش‌تر سیستم‌های صوتی جدید توسط کارخانه‌ی سازنده کد (رمز) گذاری می‌شوند. در این طرح در صورت قطع سیم اصلی جریان الکتریکی و یا جدا کردن اتصالات باتری، رمز یا کد دستگاه غیرفعال می‌شود و سیستم دیگر قابل استفاده نخواهد بود. برای راه‌اندازی مجدد لازم است کُد یا رمز مورد نظر را، که فقط در اختیار صاحب خودرو قرار دارد، به دستگاه وارد نمود.

شکل ۱۳ــ۴

۳ــ۴ــ بلندگوهای سیستم صوتی

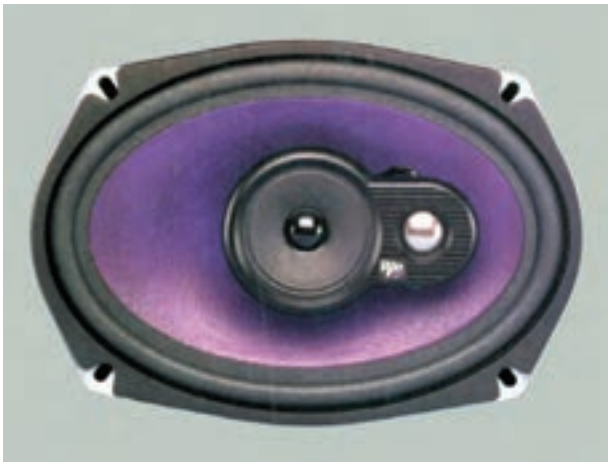

بلندگوهای سیستم صوتی خودروها در ابعاد و اشکال گوناگونی طراحی و برحسب توان خروجی دستگاه‌های صوتی انتخاب می‌شوند و آن‌ها را در مدار الکتریکی سیستم صوتی قرار می‌دهند. صفحه‌ی ارتعاشی بلندگوها معمولاً دایره شکل و یا بیضی شکل تولید و در داخل قاب بلندگو نصب می‌شوند. درشکل ۱۴ــ۴، یک نوع از بلندگوهای استفاده شده در سیستم صوتی خودروها دیده می‌شود.

شکل ۱۴ــ۴ــ یک نوع بلندگوی بیضی شکل

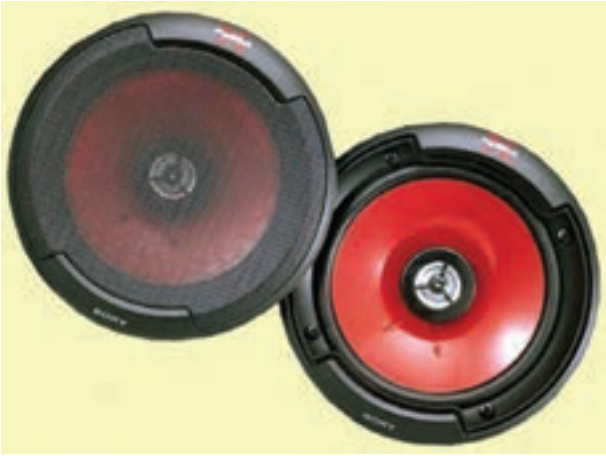

صفحه‌ی ارتعاشی بلندگوها در مقابل ضربه و برخورد اجسام تیز و برنده آسیب‌پذیرند. از این‌رو، برای حفاظت صفحه‌ی ارتعاشی بلندگو از توری‌های سیمی در ساختمان قاب آن‌ها استفاده می‌شود. درشکل ۱۵ــ۴، توری استفاده شده در قاب یک نوع بلندگو نشان داده شده است.

شکل ۱۵ــ۴ــ توری محافظ صفحه‌ی ارتعاشی بلندگو

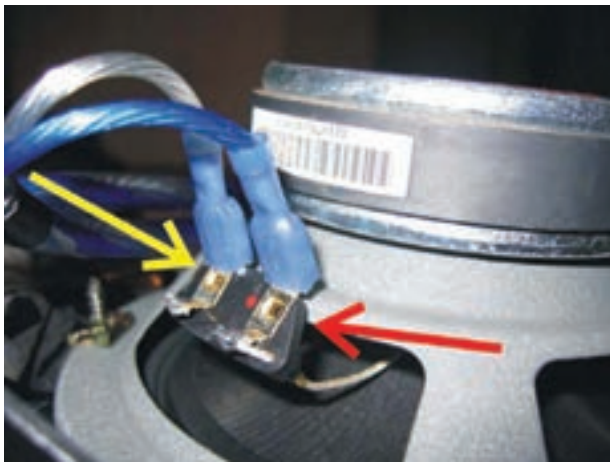

بلندگوها دارای دو عدد ترمینال ورودی هستند. یکی از آن‌ها دارای اتصال مثبت و دیگری دارای اتصال منفی است و به‌وسیله‌ی سیم‌های مخصوص سیم‌کشی سیستم صوتی به مدار الکتریکی متصل می‌شود. درشکل ۱۶ــ۴، ترمینال‌های یک نوع بلندگو دیده می‌شود. ترمینال مثبت آن با فلش قرمز رنگ و ترمینال منفی بلندگو با فلش زرد رنگ مشخص شده است.

شکل ۱۶ــ۴ــ ترمینال‌های بلندگو

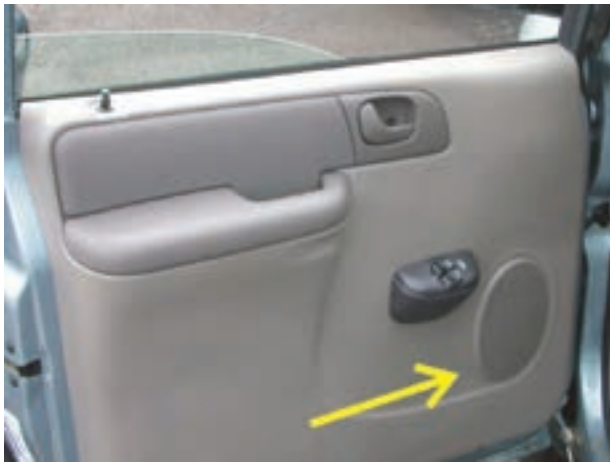

رادیوپخش صوت خودروها معمولاً دارای چهار عدد بلندگو است که تعداد دو بلندگو در دو سمت پانل جلوی راننده و یا در داخل قاب درب‌های جلو خودرو نصب می‌شود. در شکل ۱۷ــ۴ بلندگوی نصب شده در داخل قابِ درِ جلوی یک نوع خودرو با فلش زرد رنگ نشان داده شده است.

شکل ۱۷ــ۴

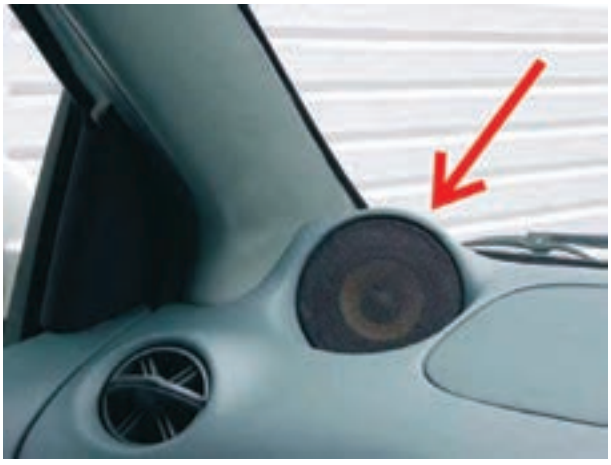

دو عدد بلندگوی دیگر سیستم صوتی روی سینی جلوی شیشه‌ی عقب و یا بر مبنای طراحی کارخانه‌ی سازنده‌ی خودرو، روی ستون‌های عقب اتاق و ... نصب می‌شود. در شکل ۱۸ــ۴ بلندگوهای نصب شده قسمت عقب خودرو با فلش قرمز رنگ نشان داده شده است.

شکل ۱۸ــ۴

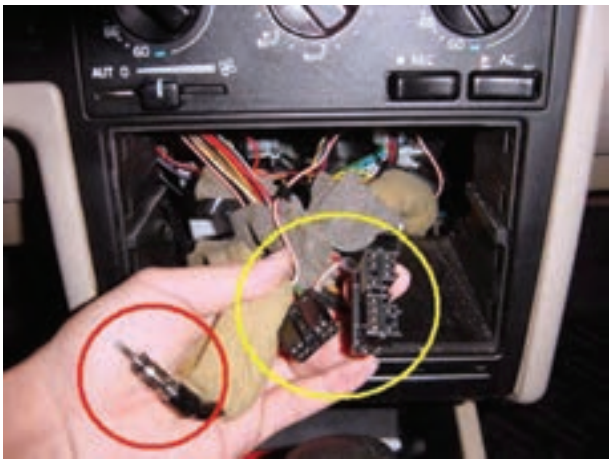

سیستم صوتی به وسیله‌ی سوکت‌هایی به سیم‌کشی خودرو متصل می‌شود. جریان مصرفی سیستم صوتی خودرو در موقع روشن بودن موتور از ترمینال ACC سوئیچ و در زمان خاموش بودن موتور خودرو از باتری تأمین می‌شود. سیم آنتن به وسیله‌ی فیش مخصوص به رادیو پخش متصل می‌شود. درنتیجه امواج رادیویی پخش شده از ایستگاه‌های رادیو را به سیستم صوتی منتقل می‌کند. در شکل ۱۹ــ۴، سوکت‌های اتصال الکتریکی سیستم صوتی یک نوع خودرو به همراه فیش اتصال آنتن رادیو دیده می‌شود.

شکل ۱۹ــ۴

۴ــ۴ــ مدار الکتریکی رادیو پخش صوت

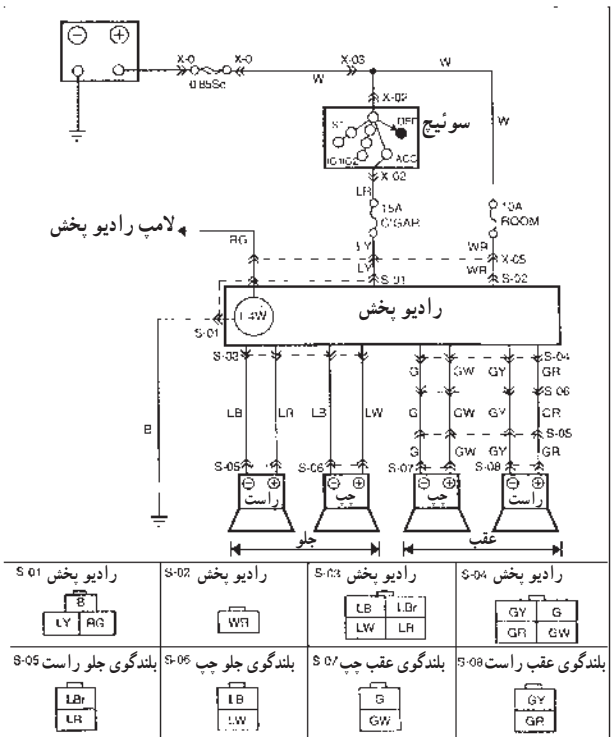

نقشه‌ی مدار الکتریکی رادیو پخش صوت یک نوع خودرو در شکل ۲۰ــ۴ نشان داده شده است. در این سیستم صوتی از چهار عدد بلندگو استفاده شده است. دو عدد بلندگو در سمت راست و چپ پانل جلوی راننده و دو عدد بلندگوی دیگر روی سینی جلوی شیشه عقب خودرو نصب می‌شود. تعداد دو عدد فیوز ۱۰ آمپری و ۱۵ آمپری مدار الکتریکی را حفاظت می‌کند.

شکل ۲۰ــ۴

زمان : ۳ ساعت

۵ــ۴ــ دستورالعمل پیاده و سوار کردن سیستم صوتی خودرو، سیم‌کشی و عیب‌یابی مدار آن

وسایل لازم:

ــ جعبه ابزار برق خودرو

برای پیاده کردن سیستم صوتی خودرو به‌ترتیب زیر عمل کنید :

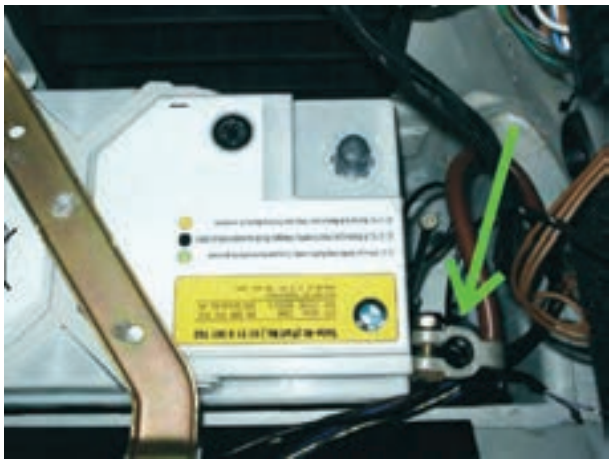

ــ کابل اتصال بدنه‌ی باتری را جدا کنید. در شکل ۲۱ــ۴، بست کابل اتصال بدنه‌ی باتری پس از جدا کردن آن از قطب منفی باتری دیده می‌شود.

شکل ۲۱ــ۴

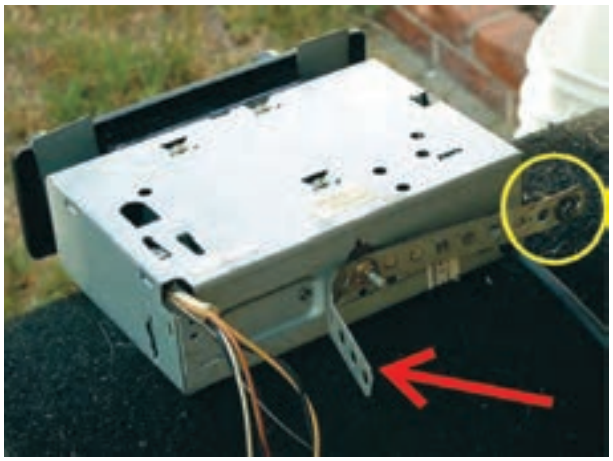

ــ در بعضی از خودروها رادیو پخش صوت به وسیله‌ی بست فلزی و پیچ و مهره در محل پیش‌بینی شده در پانل جلوی راننده نصب و ثابت می‌شود، که می‌توان با بازکردن پیچ و مهره‌ی بست نگه‌دارنده‌ی رادیو پخش، آن را از محل خود خارج نمود. درشکل ۲۲ــ۴، بست فلزی و پیچ اتصال آن به پانل جلوی خودرو نشان داده شده است.

شکل ۲۲ــ۴

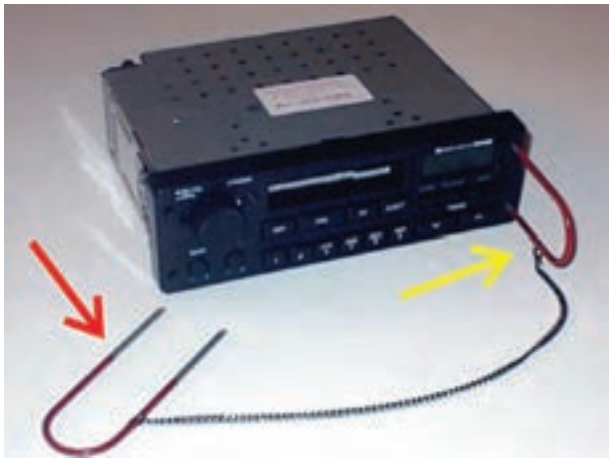

ــ نوعی از رادیو پخش‌ها دارای قاب کشویی هستند، که داخل پانل جلوی راننده نصب می‌شوند. رادیو پخش خودرو در داخل قاب کشویی توسط خارهای ضامن ثابت می‌شود. این خارها (زائده‌ها) را می‌توان به وسیله‌ی میله‌ی مخصوصی، که همراه دستگاه صوتی ارائه می‌شود، از محل درگیری با قاب کشویی آزاد کرد و رادیو پخش صوتی را از محل خود خارج نمود. در شکل ۲۳ــ۴، نحوه‌ی استفاده از میله‌ی آزادکننده و محل آن دیده می‌شود.

شکل ۲۳ــ۴

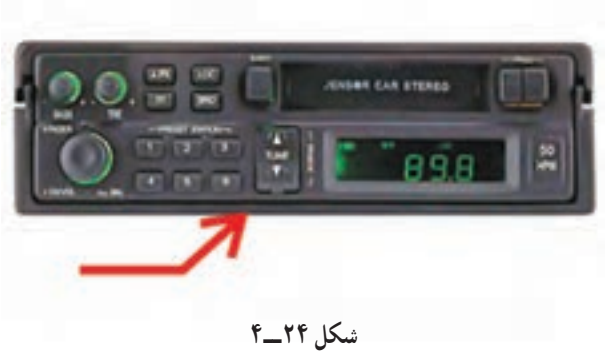

ــ در رادیو پخش‌هایی که مجهز به دست‌گیره‌ی حمل و نقل هستند آزاد کردن خارهای ضامن دستگاه از کشویی به وسیله‌ی زائده‌های طراحی شده در روی دست‌گیره اجرا می‌شود. در شکل ۲۴ــ۴، دست‌گیره‌ی دستگاه پخش صوت با فلش نشان داده شده است.

شکل ۲۴ــ۴

توجه:

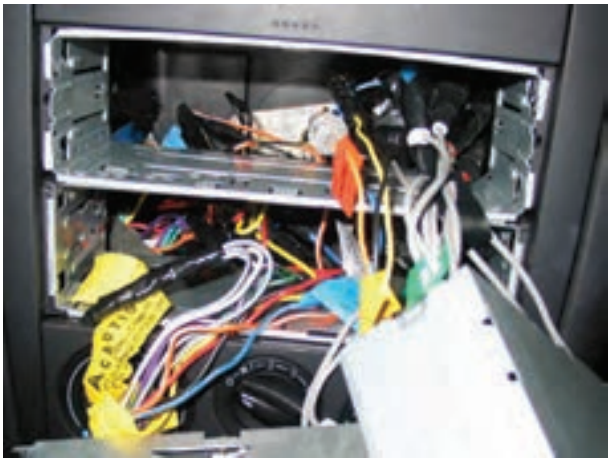

دستگاه صوتی را با احتیاط از محل خود خارج کنید، زیرا قاب روی پانل دارای لبه‌های تیزی است که می‌تواند به روکش عایق سیم‌ها آسیب برساند (شکل ۲۵ــ۴).

شکل ۲۵ــ۴

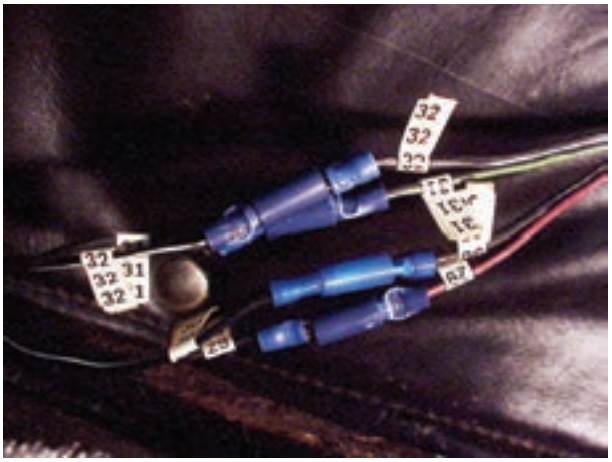

ــ با توجه به تعداد زیاد سیم‌ها و اتصالات در مدارهای الکتریکی خودرو، همیشه امکان اشتباه در اتصال سیم‌ها وجود دارد. لذا به منظور جلوگیری از احتمال خطا در وصل‌کردن دوباره‌ی سیم‌ها، آن‌ها را قبل از جداکردن از یکدیگر شماره‌گذاری کنید. در شکل ۲۶ــ۴، استفاده از برچسب شماره، قبل از جدا کردن اتصال سیم‌های مدار الکتریکی، نشان داده شده است.

شکل ۲۶ــ۴

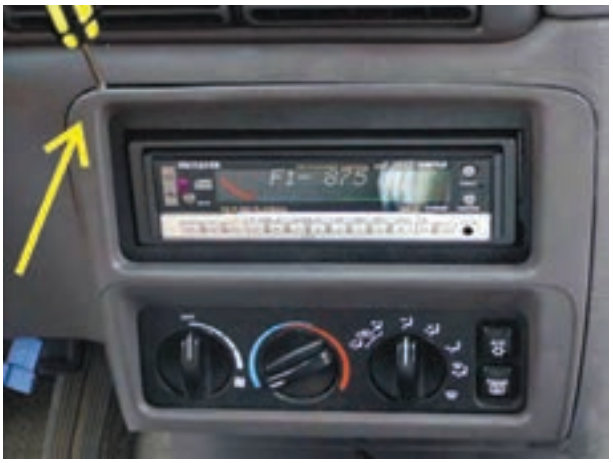

قاب محل نصب دستگاه صوتی به‌وسیله‌ی خارهای پلاستیکی (در محل خودروی پانل جلوی راننده) ثابت می‌شود. با استفاده از آچار و پیچ‌گوشتی تخت و اهرم کردن آن با احتیاط خارهای قاب را از محل خود آزاد کنید و سپس قاب دور دستگاه پخش صوت را بیرون آورید. در شکل ۲۷ــ۴، آزاد کردن خارها نشان داده شده است.

شکل ۲۷ــ۴

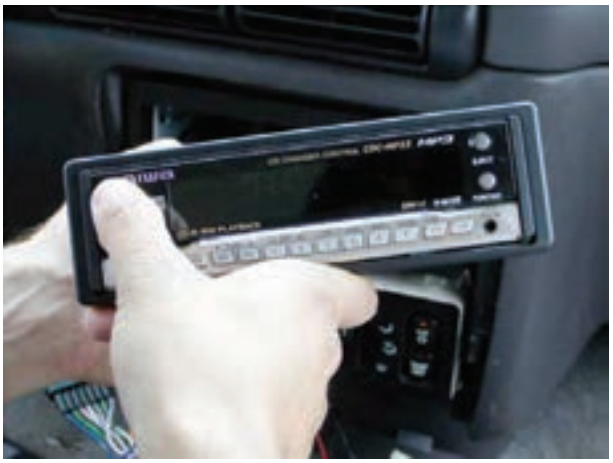

ــ دستگاه رادیوپخش صوت به‌صورت کشویی در داخل قاب تعبیه می‌شود و در پانل جلوی راننده قرار می‌گیرد و به‌وسیله‌ی خار فلزی داخل کشویی ثابت نگه داشته می‌شود. پس از آزاد کردن خار، قاب کشویی رادیوپخش را با احتیاط از محل خود خارج کنید. هنگام بیرون آوردن دستگاه، از آزاد بودن دسته سیم و سوکت‌های مدار الکتریکی و عبور آن از داخل کشویی مطمئن شوید. در شکل ۲۸ــ۴، خارج نمودن رادیوپخش نشان داده شده است.

شکل ۲۸ــ۴ــ خارج نمودن رادیوپخش از داخل قاب کشویی

ــ قاب فلزی یا کشویی رادیوپخش در بعضی از خودروها دارای لبه‌های تیز و برنده است. لذا هنگام خارج کردن دستگاه پخش صوت، از ایجاد کشش در سیم‌ها و آسیب دیدن عایق روکش آن‌ها جلوگیری کنید. در شکل ۲۹ــ۴، سیم آنتن رادیو، دسته سیم و سوکت‌های اتصال الکتریکی مدار سیستم صوتی خودرو دیده می‌شوند.

ــ سوکت اتصال مدار الکتریکی درخت سیم(سیم‌کشی خودرو) به رادیو پخش را جدا کنید.

ــ سوکت اتصال سیم‌های بلندگوها را با آزاد کردن خار پلاستیکی آن از دسته سیم رادیو پخش، جدا کنید.

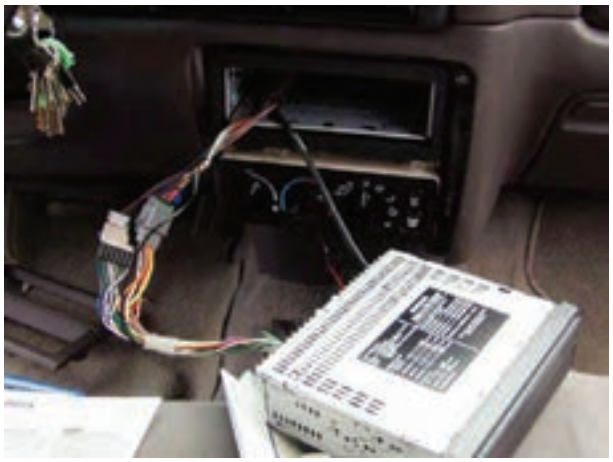

ــ فیش سیم آنتن را از محل خود در روی رادیوپخش جدا کنید.

شکل ۲۹ــ۴

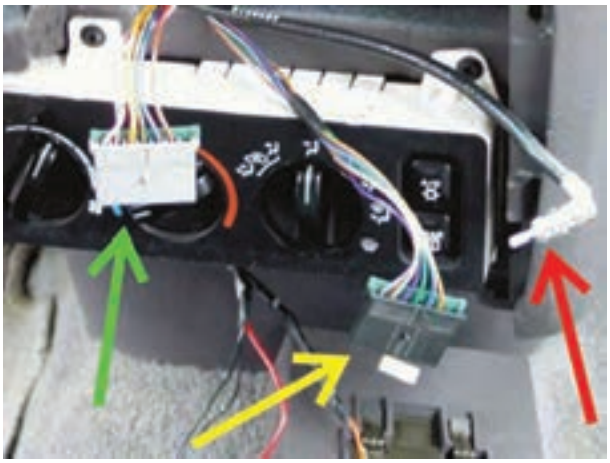

ــ در شکل ۳۰ــ۴، سوکت‌های اتصال تغذیه‌ی الکتریکی رادیوپخش، سیم‌های بلندگوها و فیش سیم آنتن، با فلش نشان داده شده است.

مراحل سوار کردن و یا نصب دستگاه رادیوپخش عکس مراحل پیاده کردن آن است.

شکل ۳۰ــ۴

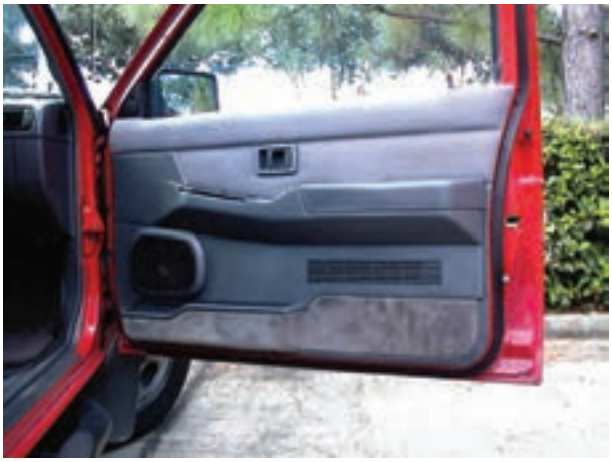

برای پیاده و سوارکردن بلندگوهای نصب شده در داخل درهای جلو خودرو (شکل ۳۱ــ۴) به ترتیب زیر عمل کنید :

شکل ۳۱ــ۴

ــ قطعه‌ی پلاستیکی روی میله‌ی قفل‌کن درِ جلو را با پیچاندن آن در جهت عکس عقربه‌های ساعت از روی میله‌ی قفل‌کن دستی باز کنید و آن را در محل مناسبی قرار دهید.

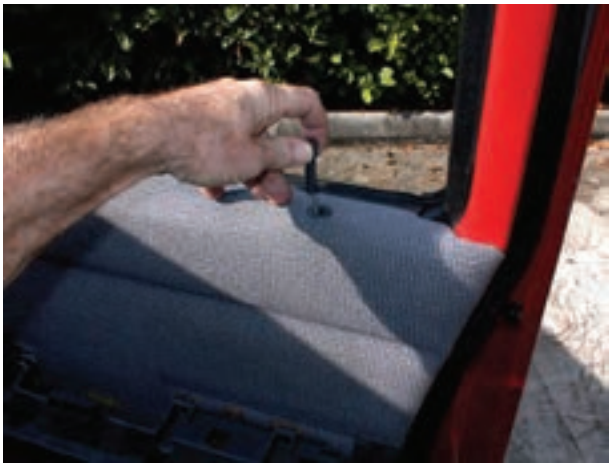

در شکل ۳۲ــ۴ باز کردن قطعه‌ی روی میله‌ی قفل‌کن دستی درِ خودرو دیده می‌شود.

شکل ۳۲ــ۴

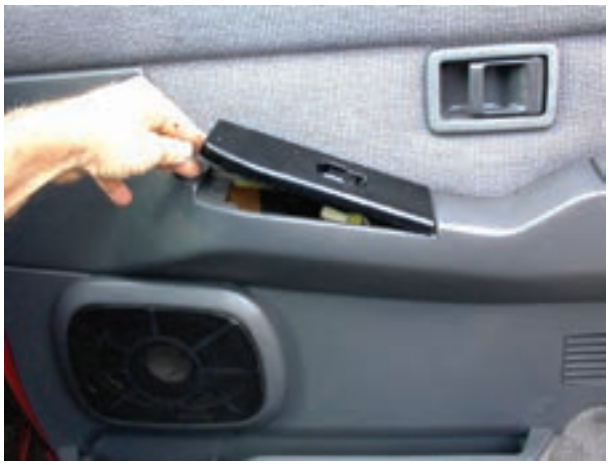

ــ برای جدا کردن رو دری، ابتدا صفحه‌ی درپوش سوئیچ الکتریکی شیشه‌ی بالابر را به آرامی بلند کنید و با احتیاط از محل خود خارج سازید. دقت کنید که به خارهای پلاستیکی آن آسیب نرسد. در شکل ۳۳ــ۴ جدا کردن صفحه‌ی درپوش روی پانل درِ خودرو دیده می‌شود.

شکل ۳۳ــ۴

ــ رودری برحسب موارد استفاده‌ی از آن، در طرح‌های مختلفی ساخته می‌شود. نصب سوئیچ الکتریکی شیشه بالابر، نصب توری محافظ بلندگو، محل اتکای دست سرنشین، ایجاد فضای مناسب برای نگه‌داری کتابچه‌ی یادداشت و ... از جمله مواردی است که در طراحی رودری خودروها موردنظر قرار می‌گیرد. پیچ اتصال روی محل اتکای دست به قسمت زیرین رودری را باز کنید (شکل ۳۴ــ۴ــ الف) و آن را به آرامی به سمت داخل فشار دهید و با بالاکشیدن، از محل خود خارج کنید. در حین اقدام، دقت کنید به خارها (زائده‌های اتصال) آسیب نرسد (شکل ۳۴ــ۴ــب).

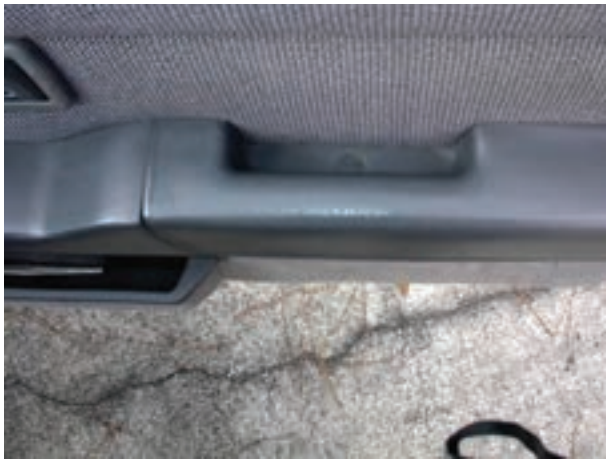

(الف)

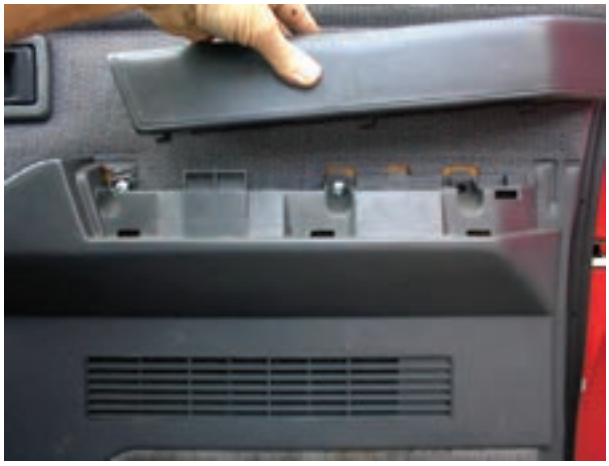

(ب)

شکل ۳۴ــ۴

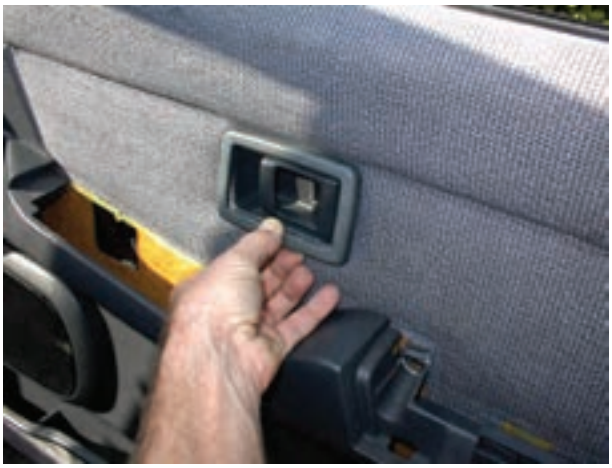

ــ قاب دور اهرم در بازکن را با احتیاط از محل خود خارج کنید. خارهای روی قاب، آن را در محل خود ثابت می‌کند. در شکل ۳۵ــ۴، بیرون آوردن قاب و جدا کردن آن از رو دری درِ خودرو نشان داده شده است.

شکل ۳۵ــ۴

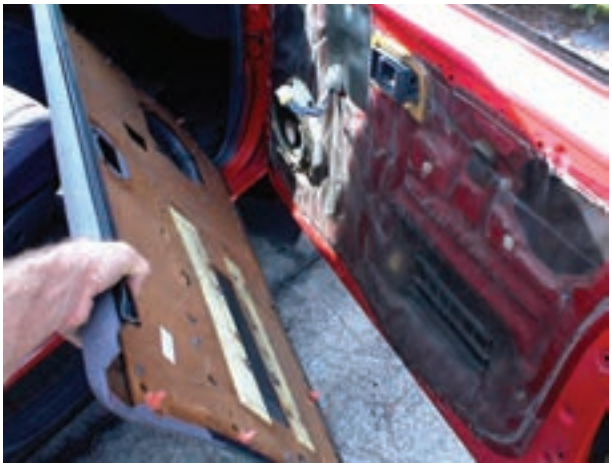

ــ رودری به وسیله‌ی خارهایی در روی بدنه ثابت می‌شود. با ابزار مخصوص خارها را از محل خود آزاد و رودری را از روی بدنه جدا کنید (شکل ۳۶ــ۴). هنگام آزادکردن خارها دقت کنید محل اتصال خار به رودری آسیب نبیند.

شکل ۳۶ــ۴

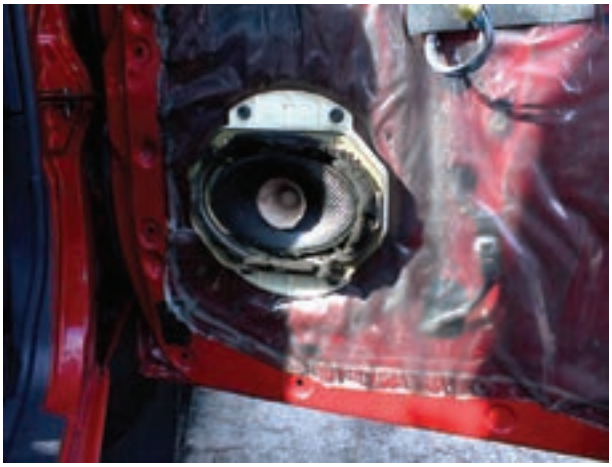

ــ بلندگو به وسیله‌ی چهار عدد پیچ روی بدنه بسته شده است (شکل ۳۷ــ۴). با بازکردن پیچ‌ها آن را از محل خود خارج کنید.

ــ دو عدد فیش الکتریکی متصل به ترمینال‌های پشت بلندگو را جدا کنید.

شکل ۳۷ــ۴

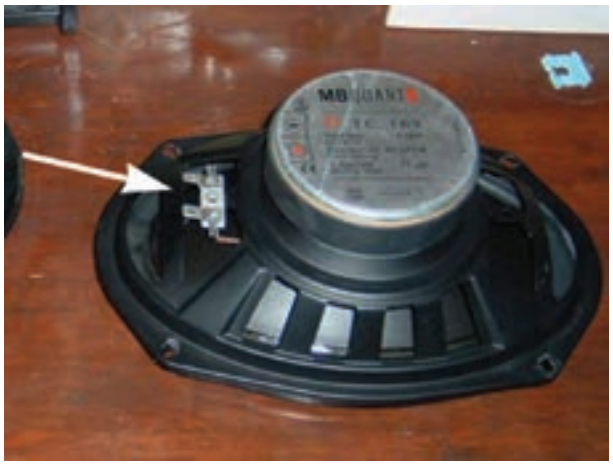

ــ صفحه‌ی ارتعاشی بلندگو در اثر کوچک‌ترین ضربه آسیب می‌بیند، لذا با احتیاط آن را در جای مطمئن قرار دهید. در شکل ۳۸ــ۴، ترمینال‌های اتصال الکتریکی بلندگو با فلش نشان داده شده است.

ــ بلندگوی روی درِ دیگر خودرو را نیز به همین ترتیب از روی در پیاده کنید.

شکل ۳۸ــ۴

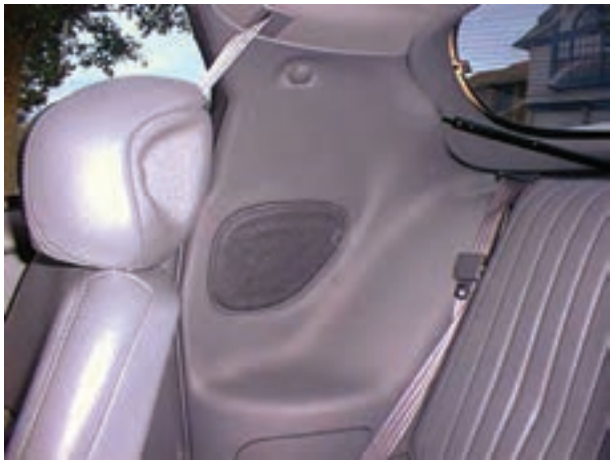

برای پیاده کردن بلندگوهای نصب شده در قسمت عقب خودرو که روی صفحه‌ی جلوی شیشه‌ی عقب یا روی بدنه‌ی خودرو نصب می‌شود (شکل ۳۹ــ۴). به‌ترتیب زیر عمل کنید :

شکل ۳۹ــ۴

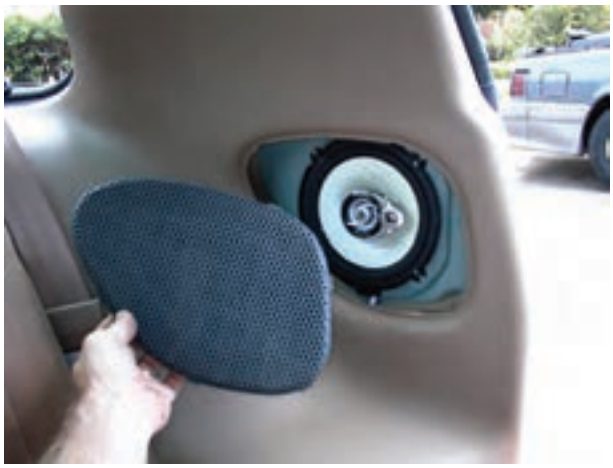

ابتدا، با احتیاط، توری محافظ بلندگو را از محل خود خارج کنید. سپس، با بازکردن پیچ‌های نگه‌دارنده‌ی قاب بلندگو، آن را از روی بدنه‌ی خودرو خارج سازید. درشکل ۴۰ــ۴، چگونگی بیرون آوردن توری محافظ بلندگو دیده می‌شود.

ــ فیش‌های الکتریکی متصل به ترمینال‌های پشت بلندگو را جدا کنید و بلندگو را در محل مناسبی قرار دهید.

ــ بلندگوی دیگر داخل اتاق را نیز به همین ترتیب پیاده کنید.

شکل ۴۰ــ۴

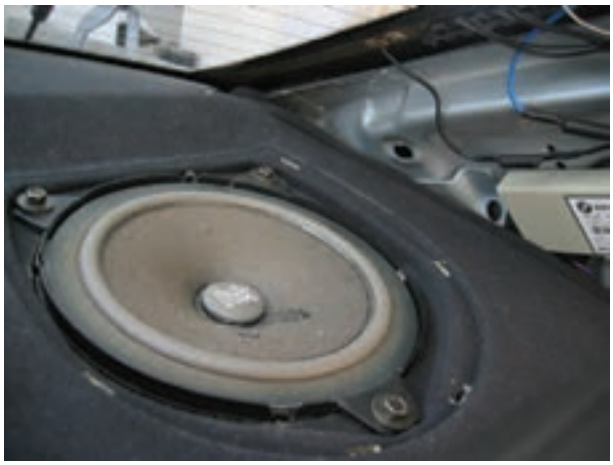

در شکل ۴۱ــ۴، نوع دیگری از بلندگو، که روی سینی جلوی شیشه‌ی عقب خودرو نصب شده است، دیده می‌شود.

مراحل سوارکردن سیستم صوتی خودرو عکس مراحل پیاده‌کردن آن است.

شکل ۴۱ــ۴

سیم‌کشی مدار الکتریکی رادیو پخش را به ترتیب زیر روی تابلوی آموزش برق خودرو اجرا کنید :

وسایل لازم:

باتری، سوییچ اصلی موتور، رادیو پخش، آنتن، ۴ عدد بلندگو، فیوز، سیم‌چین، سیم لخت‌کن، انبردست، آچار پیچ‌گوشتی، سر سیم، سیم در رنگ‌های استفاده شده در مدار الکتریکی

ــ سیم‌ها را در اندازه‌ی مورد نیاز برحسب فاصله‌ی نصب سوئیچ و دستگاه رادیو پخش، با سیم‌چین قطع کنید.

ــ سر سیم‌ها را به وسیله‌ی سیم لخت‌کن در اندازه‌ی مناسب جدا کنید و سر سیم‌ها را روی آن پرچ کنید و سپس محل اتصال را عایق ببندید.

ــ سیم‌های اتصال رادیو پخش به بلندگوها را به اندازه‌ی فاصله‌ی محل نصب بلندگوها و رادیو پخش، مانند مرحله‌ی قبل آماده کنید.

ــ فیش سیم‌آنتن را به ترمینال آنتن رادیو پخش وصل کنید.

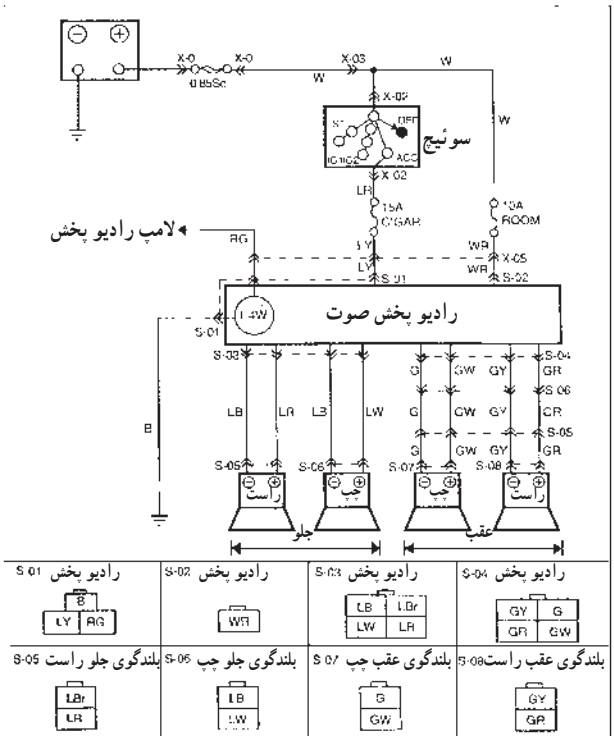

ــ با استفاده از مدار الکتریکی رادیو پخش (شکل ۴۲ــ۴) سیم‌کشی را اجرا کنید.

شکل ۴۲ــ۴

ــ باتری را در مدار قرار دهید و صحت سیم‌کشی را با روشن‌کردن رادیو پخش آزمایش کنید.

عیب‌های سیستم صوتی خودرو می‌تواند در مدار الکترونیکی دستگاه و یا در مدار الکتریکی آن به وجود آید. برای آزمایش مدار الکتریکی، با استفاده از اهم‌متر یا چراغ آزمایش، می‌توان وصل بودن یا قطع بودن مدار را تشخیص داد.

ــ سلکتور اهم‌متر را برای اندازه‌گیری اهم تنظیم کنید.

ــ یکی از سیم‌های اهم‌متر را به ترمینال مثبت یکی از بلندگوها وصل کنید و سیم دیگر اهم‌متر را به ترمینال مثبت همان بلندگو اتصال دهید. مقدار اندازه‌گیری شده‌ی صفر توسط اهم‌متر دلیل برقراری ارتباط، و علامت ∞ نشان‌دهنده‌ی قطع ارتباط بلندگو با رادیو پخش است.

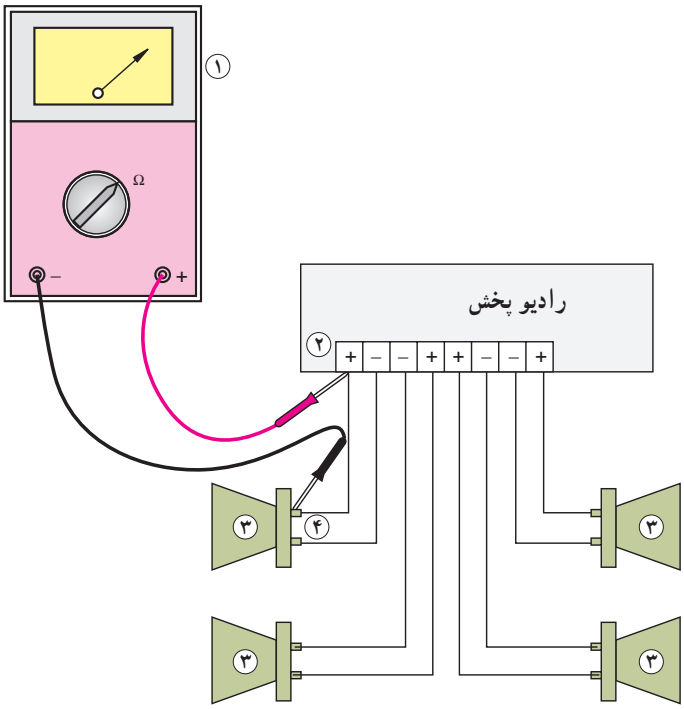

ــ اتصال همه‌ی بلندگوها را به ترتیب مرحله‌ی قبل آزمایش کنید و در صورت قطع بودن هر یک از سیم‌ها بهتر است آن را تعویض کنید. در شکل شماتیک ۴۳ــ۴، نحوه‌ی انجام آزمایش دیده می‌شود.

۱ــ اهم‌متر ۲ــ ترمینال‌های خروجی رادیو پخش ۳ــ بلندگو
۴ــ ترمینال‌های ورودی بلندگو

شکل ۴۳ــ۴

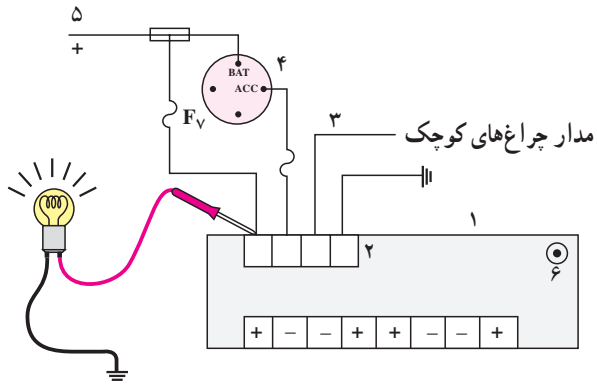

ــ به وسیله‌ی لامپ آزمایش، برقرار بودن جریان ورودی از باتری و سوییچ اصلی به ترمینال‌های تغذیه‌ی رادیو پخش را آزمایش کنید. برای این منظور یکی از سیم‌های لامپ آزمایش را اتصال بدنه کنید و سیم دیگر لامپ را به ترمینال‌های ورودی رادیو پخش متصل کنید (شکل ۴۴ــ۴). روشن شدن لامپ دلیل صحت سیم‌کشی و برقراری جریان الکتریکی به رادیو پخش است. در موقع آزمایش ترمینال ورودی از سوئیچ، دقت کنید که سوئیچ موتور روی ACC قرار گرفته باشد.

هنگام آزمایش ترمینال ورودی لامپ صفحه کلید رادیو پخش، جریان الکتریکی مدار را برقرار کنید.

۱ــ رادیو پخش ۲ــ ترمینال‌های تغذیه‌ی جریان الکتریکی
۳ــ سیم تغذیه‌ی لامپ صفحه کلید رادیو پخش ۴ــ سوئیچ اصلی
۵ــ جریان باتری ۶ــ ورودی آنتن F_V ــ فیوز

شکل ۴۴ــ۴

۶ــ۴ــ پارازیت‌گیر[1] (متوقف‌کننده‌ی نویز)

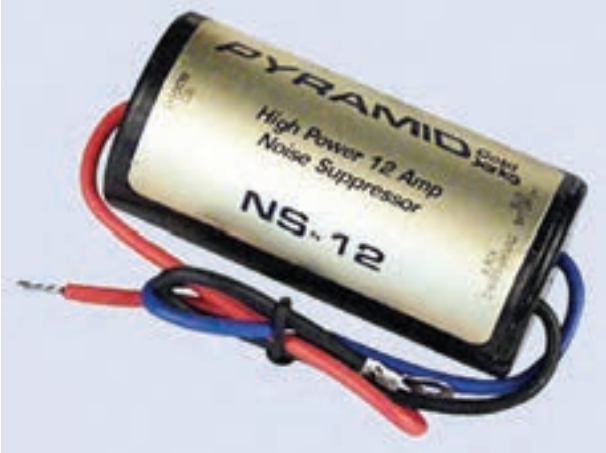

سیستم جرقه‌زنی، سیستم شارژ، الکتروموتورهای برف‌پاک‌کن و پمپ بنزین الکتریکی و بخاری و هم‌چنین تخلیه‌ی الکتریسیته‌ی ساکن، از عوامل ایجاد پارازیت (نویز) در سیستم صوتی خودرو هستند (الکتریسیته‌ی ساکن بر اثر اصطکاک خودرو با هوا و لاستیک چرخ‌ها با سطح جاده تولید می‌شود). به منظور کاهش نویز نامطلوب ایجاد شده در بلندگوها از پارازیت‌گیر استفاده می‌شود. شکل ۴۵ــ۴، یک نوع پارازیت‌گیر را نشان می‌دهد.

شکل ۴۵ــ۴

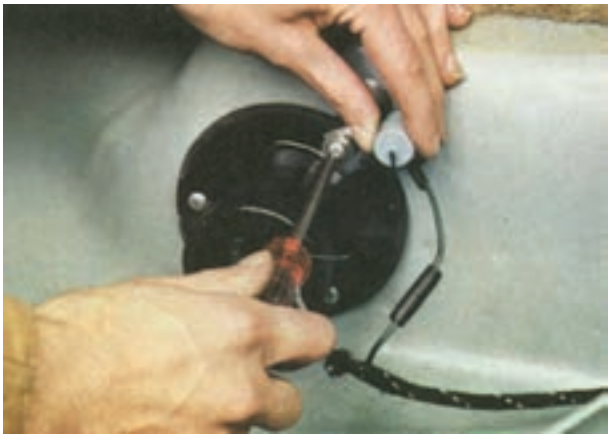

برای نصب پارازیت‌گیر به پمپ بنزین الکتریکی ابتدا اتصال بدنه‌ی پایه‌ی پارازیت‌گیر را برقرار کنید (شکل ۴۶ــ۴).

شکل ۴۶ــ۴

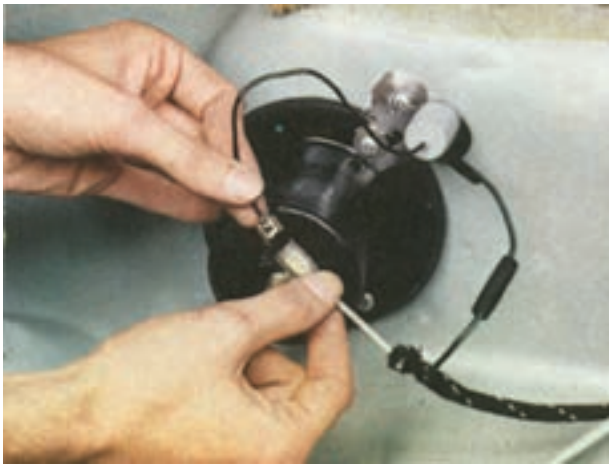

ــ سپس سیم اتصال جریان الکتریکی به ترمینال پمپ بنزین را جدا کنید و پس از اتصال سیم خروجی پارازیت‌گیر (شکل ۴۷ــ۴) آن را مجدداً به ترمینال مثبت پمپ بنزین وصل کنید.

ــ اکثر وایرهای سیستم جرقه در خودروها بی‌نیاز از نصب پارازیت‌گیر هستند ولی در خودروهایی که وایرهای سیستم جرقه‌ی آن فاقد خاصیت نویزگیر باشد از پارازیت‌گیرهای خطی برای جلوگیری از انتقال نویز[2] ایجاد شده در زمان جرقه زدن شمع استفاده می‌شود.

شکل ۴۷ــ۴

---

۱ ــ Suppressor

۲ــ Noise

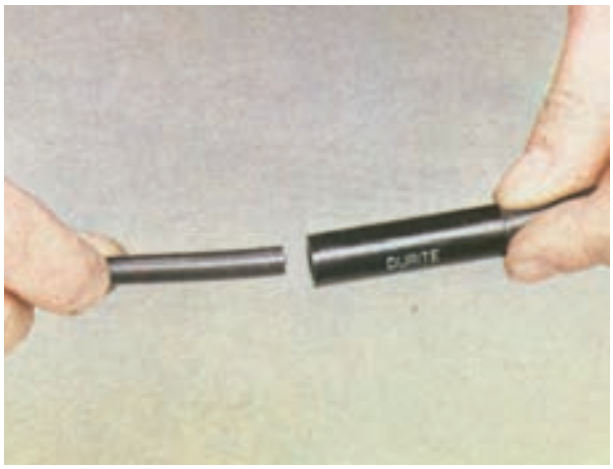

در شکل ۴۸ــ۴، نحوه‌ی نصب پارازیت‌گیر به وایر شمع نشان داده شده است.

توجه:
محل نصب پارازیت‌گیر در وایرها باید نزدیک به شمع موتور انتخاب شود.

شکل ۴۸ــ۴ــ نصب پارازیت‌گیر به وایر شمع

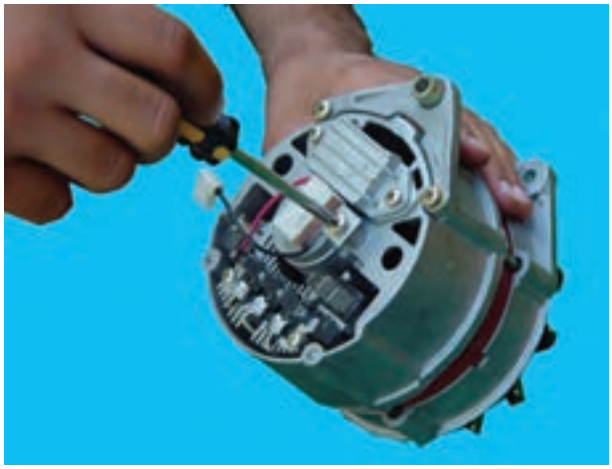

آلترناتور خودروها از لحظه‌ی استارت تا خاموش شدن موتور، به‌طور مداوم، فعال است و نویز تولید شده در آن می‌تواند عامل تداخل در سیستم صوتی (رادیو) خودرو باشد. لذا به جهت کاهش تداخل و حذف آن از نویزگیر استفاده می‌شود. برای نصب نوزیر، ابتدا ترمینال اتصال بدنه‌ی آن را به بدنه‌ی آلترناتور متصل و سپس سیم مثبت نویزگیر را به ذغال مثبت آلترناتور وصل نمایید. در شکل ۴۹ــ۴، اتصال نویزگیر به آلترناتور یک نوع خودرو نشان داده شده است.

شکل ۴۹ــ۴

آزمون پایانی (۴)

۱ــ انواع دستگاه‌های صوتی خودرو را نام ببرید.

۲ــ انواع روش‌های اتصال دستگاه‌های صوتی خودرو را توضیح دهید.

۳ــ محل نصب بلندگوها در خودرو را توضیح دهید.

۴ــ مورد استفاده‌ی ابزار نشان داده شده در شکل را توضیح دهید.

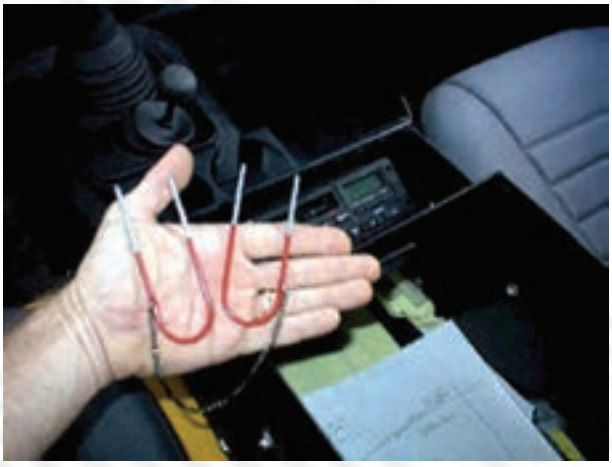

۵ــ وظیفه‌ی قطعه‌ی نشان داده شده در شکل را توضیح دهید.

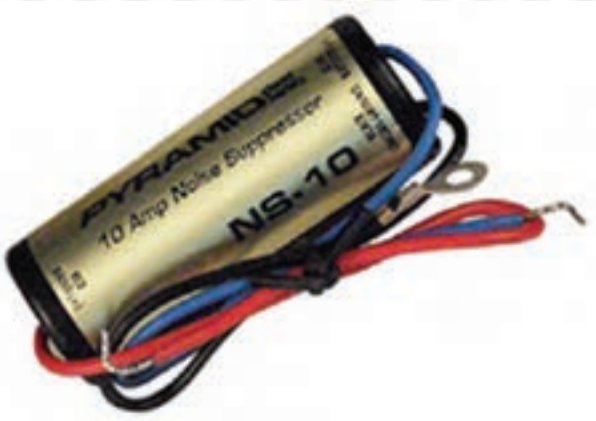

۶ــ آزمایش نشان داده شده در شکل را توضیح دهید.

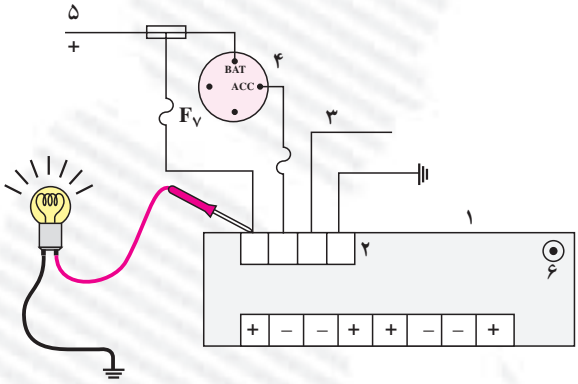

۷ــ در پیاده و سوارکردن اجزای سیستم صوتی خودرو چه نکات ایمنی را باید رعایت نمود؟ توضیح دهید.

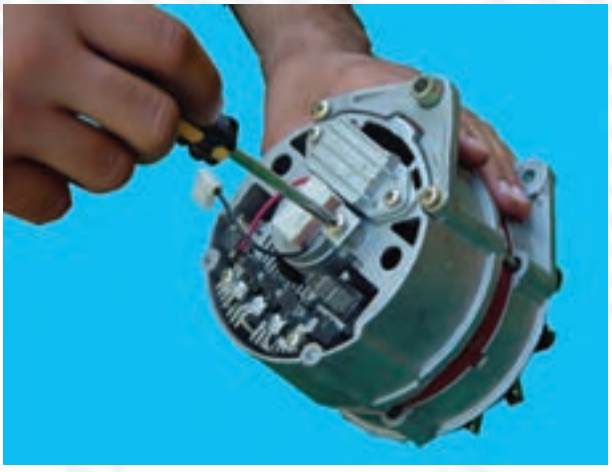

۸ــ شکل زیر اجرای چه کاری را نشان می‌دهد؟ توضیح دهید.

واحد کار پنجم

توانایی نصب، پیاده‌کردن و سیم‌کشی مدار آنتن برقی خودرو

هدف کلی

پیاده و سوارکردن، سیم‌کشی و عیب‌یابی مدار آنتن خودرو

هدف‌های رفتاری: از فراگیرنده انتظار می‌رود پس از آموزش این واحد کار بتواند :

۱ــ انواع آنتن خودرو و کاربرد آن‌ها را توضیح دهد ؛
۲ــ آنتن الکتریکی خودرو را پیاده و سوار کند ؛
۳ــ مدار الکتریکی آنتن خودرو را سیم‌کشی و راه‌اندازی کند ؛
۴ــ مدار الکتریکی آنتن را عیب‌یابی و رفع عیب کند.

ساعات آموزش		
نظری	عملی	جمع
۱	۳	۴

پیش‌آزمون (۵)

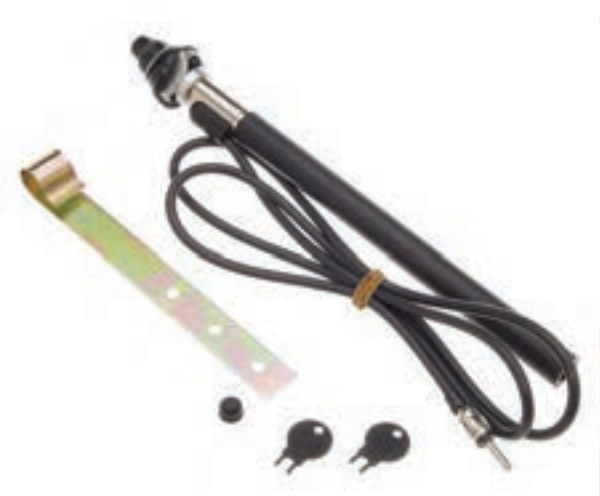

۱ــ نام و کاربرد قطعه‌ی نشان داده در شکل را توضیح دهید.

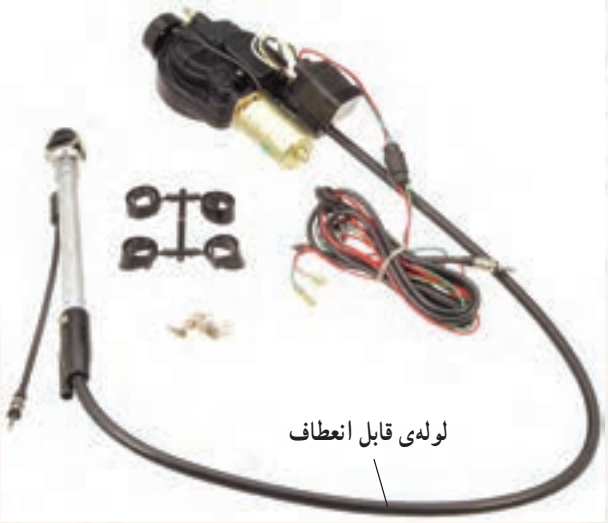

۲ــ قطعه‌ی نشان داده شده در شکل زیر با قطعه‌ی شکل بالا از چه نظر تفاوت دارد؟ آن‌چه را که می‌دانید توضیح دهید.

۳ــ آن‌چه را که در مورد طرز کار آنتن الکتریکی می‌دانید، توضیح دهید.

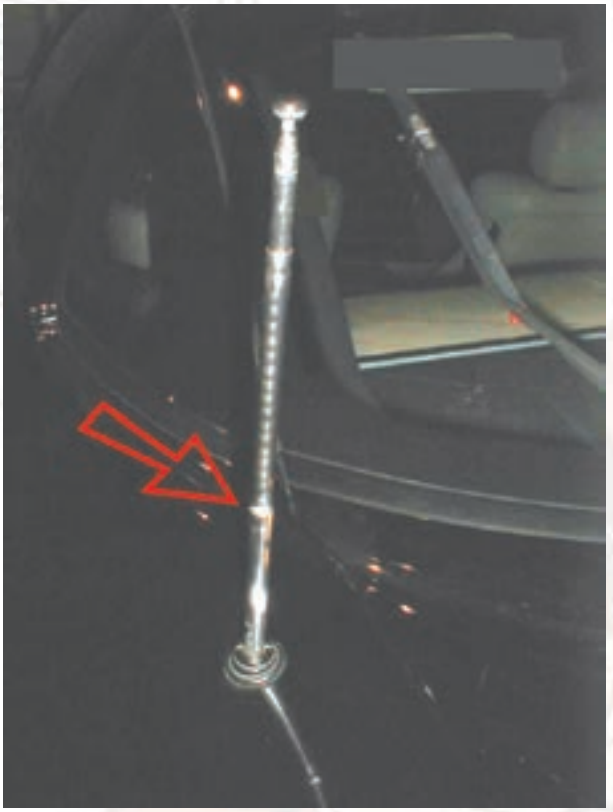

۴ــ عیب نشان داده شده در شکل، چه تأثیری بر روی کار و عملکرد آنتن الکتریکی دارد؟ توضیح دهید.

۵ــ در کدام یک از قسمت‌های خودرو می‌توان آنتن الکتریکی نصب کرد؟ نام ببرید.

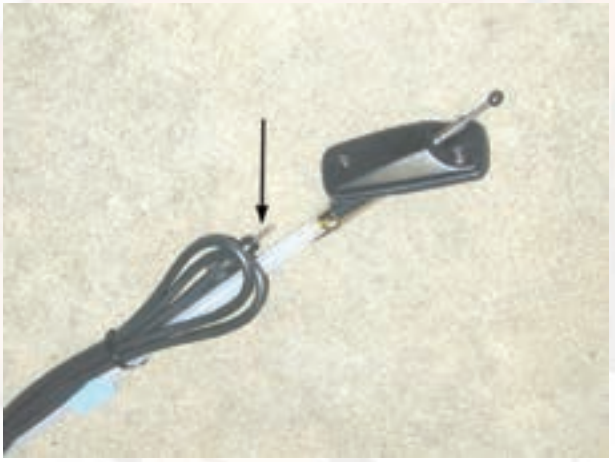

۶ــ فلش، چه قسمتی از آنتن را نشان می‌دهد؟

۱ــ۵ــ آشنایی با آنتن خودرو؛ انواع و کاربرد آن

یکی از سیستم‌های ارتباطی موجود سیستم ارتباط رادیویی است. سیستم مخابراتی دارای اجزای زیر است :

ــ فرستنده

ــ گیرنده

ــ کانال ارتباطی

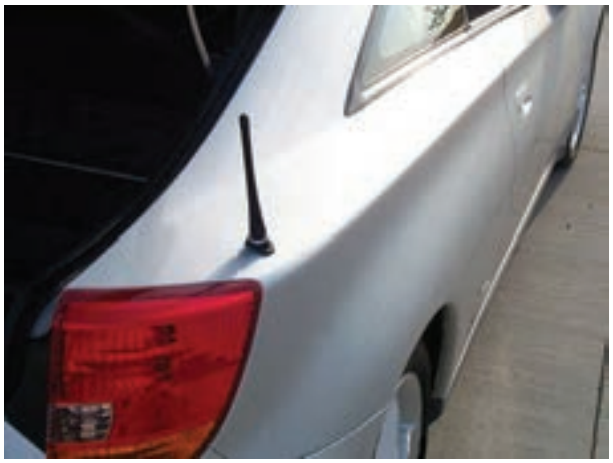

امواج الکترومغناطیسی (رادیویی) از طریق آنتن مرکز فرستنده در فضا (کانال ارتباطی) پخش می‌شود. این امواج به وسیله‌ی آنتن گیرنده دریافت و به امواج صوتی تبدیل می‌شود. بنابراین، وظیفه‌ی آنتن خودرو جذب امواج رادیویی و انتقال آن‌ها به سیستم صوتی اتومبیل است. در شکل ۱ــ۵ یک نوع آنتن نصب شده در روی خودرو دیده می‌شود.

شکل ۱ــ۵

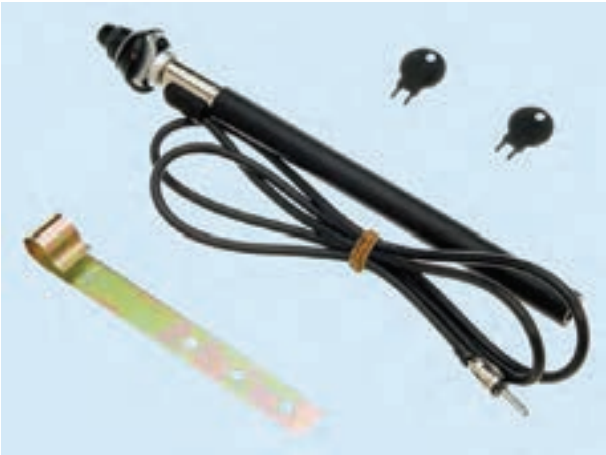

آنتن مورد استفاده در خودروها از نظر مکانیزم در دو نوع، مکانیکی (دستی) و الکتریکی ساخته می‌شود. در نوع مکانیکی، بالا و پایین شدن میله‌ی آنتن به وسیله‌ی نیروی دست راننده صورت می‌گیرد. شکل ۲ــ۵ مجموعه‌ی یک نوع آنتن مکانیکی را نشان می‌دهد.

شکل ۲ــ۵ــ آنتن مکانیکی

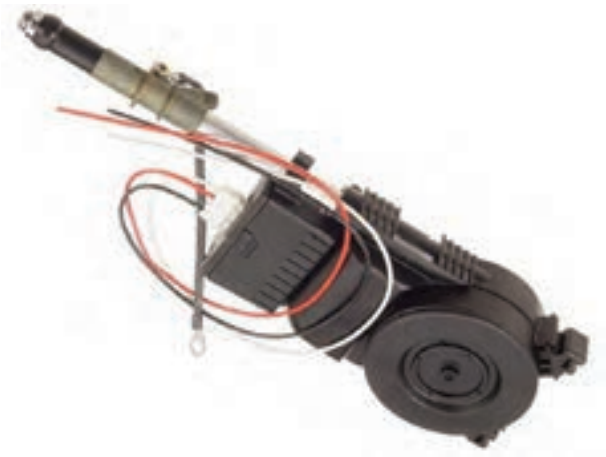

در آنتن‌های الکتریکی، بالا و پایین شدن میله‌ی آنتن (مغزی آنتن) به وسیله‌ی یک موتور الکتریکی صورت می‌گیرد. این موتور جریان مصرفی خود را از باتری خودرو تأمین می‌کند. در شکل ۳ــ۵ نوعی از آنتن الکتریکی خودرو نشان داده شده است.

شکل ۳ــ۵ــ آنتن الکتریکی

مجموعه‌ی آنتن الکتریکی شامل محفظه‌ی چرخ‌دنده‌ها و موتور الکتریکی، لوله‌ی محافظ و نگه‌دارنده‌ی میله‌ی آنتن است که به وسیله‌ی پایه یا بست روی بدنه‌ی خودرو بسته می‌شود. در شکل ۴ــ۵ محفظه‌ی چرخ‌دنده‌ها و موتور الکتریکی با شماره‌ی (۱)، محفظه‌ی قرار گرفتن میله‌ی آنتن با شماره‌ی (۲)، اتصال کابل آنتن به رادیو پخش با شماره‌ی (۳)، سوکت اتصال الکتریکی موتور دی‌سی (DC) آنتن با شماره‌ی (۴)، اتصال بدنه‌ی آنتن با شماره‌ی (۵) و پایه یا بست اتصال آنتن در روی بدنه‌ی خودرو با شماره‌ی (۶) نشان داده شده است. میله‌ی آنتن (باز شدن و جمع شدن میله) به وسیله‌ی تسمه یا نوار دندانه‌دار پلاستیکی به حرکت درمی‌آید. یک سر تسمه‌ی دندانه‌دار در داخل میله‌ی آنتن ثابت و سر دیگر آن با چرخ‌دنده‌ی داخل محفظه درگیر می‌شود. در روی محور موتور الکتریکی چرخ‌دنده‌ای تعبیه شده است که دور موتور را به چرخ‌دنده‌ی واسطه‌ی روی کلاچ منتقل می‌کند (شماره‌ی ۱ و ۲، شکل ۵ــ۵). کلاچ این نوع آنتن استوانه‌ای شکل است و دو چرخ‌دنده روی آن قرار گرفته است. یکی از چرخ‌دنده‌ها (شماره‌ی ۲، شکل ۵ــ۵) با چرخ‌دنده‌ی روی محور موتور درگیر می‌شود و چرخ دنده‌ی دیگر (شماره‌ی۳، شکل ۵ــ۵) تسمه‌ی دندانه‌دار میله‌ی آنتن را به حرکت درمی‌آورد. با اتصال جریان الکتریکی به موتور آنتن، گردش موتور از طریق چرخ دنده‌ی سر محور به چرخ‌دنده‌ی واسطه منتقل می‌شود و کلاچ را می‌گرداند. هم محور بودن چرخ‌دنده‌های روی کلاچ باعث انتقال دور به چرخ‌دنده‌ی شماره‌ی (۳) می‌شود. ارتباط دندانه‌های چرخ‌دنده شماره‌ی (۳) با دندانه‌های تسمه‌ی دندانه‌دار موجب حرکت خطی تسمه می‌شود و در نتیجه، نیروی لازم برای جلو بردن یا عقب کشیدن سر میله‌ی آنتن فراهم می‌گردد. در بالای محور چرخ‌دنده‌ها صفحه‌ای قرار می‌گیرد (شکل ۶ــ۵) که قسمت برآمدگی وسط آن با درپوش محفظه‌ی آنتن روی هم قرار گرفته است و به عنوان هادی تسمه‌ی دندانه‌دار در داخل استوانه‌ی پلاستیکی عمل می‌کند. زائده‌ها یا لبه‌های شیب‌دار طراحی شده در روی صفحه نیز وظیفه‌ی هدایت تسمه از محفظه‌ی چرخ‌دنده‌ها به قسمت بالای صفحه را به عهده دارند.

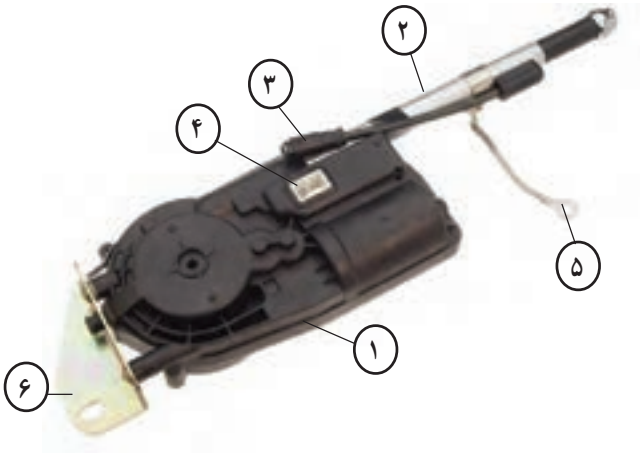

شکل ۴ــ۵

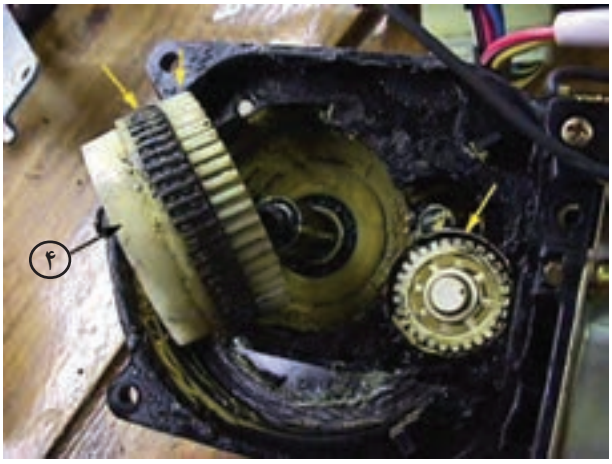

۱ــ چرخ‌دنده روی محور موتور الکتریکی ۲ــ چرخ‌دنده‌ی واسطه روی کلاچ ۳ــ چرخ‌دنده‌ی محرک تسمه‌ی دندانه‌دار میله‌ی آنتن ۴ــ کلاچ

شکل ۵ــ۵

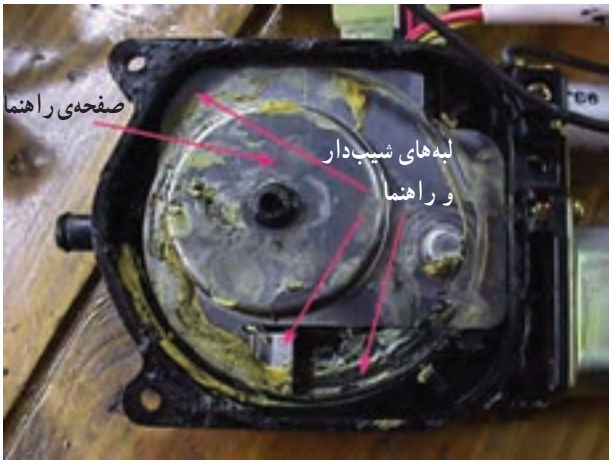

شکل ۶ــ۵

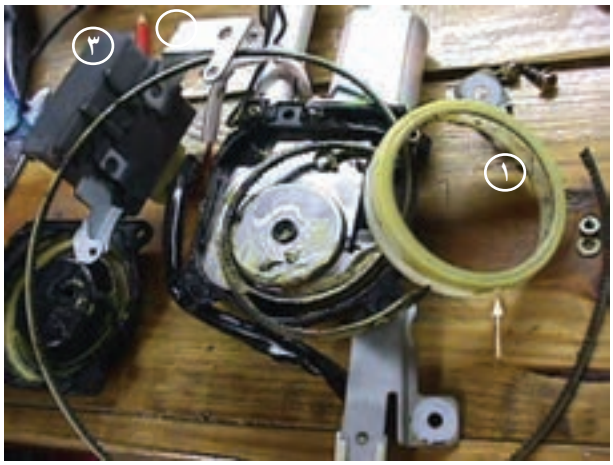

چون در هنگام جمع‌شدن میله‌ی آنتن لازم است تسمه‌ی دندانه‌دار در محل مناسبی دور خود جمع شود، برای این منظور یک محفظه‌ی پلاستیکی پیش‌بینی شده است که روی صفحه‌ی بالای چرخ‌دنده‌ها در داخل پوسته‌ی بدنه‌ی آنتن قرار می‌گیرد. در شکل ۷ــ۵ محفظه‌ی جمع شدن تسمه‌ی دندانه‌دار با فلش نشان داده شده است.

شکل ۷ــ۵

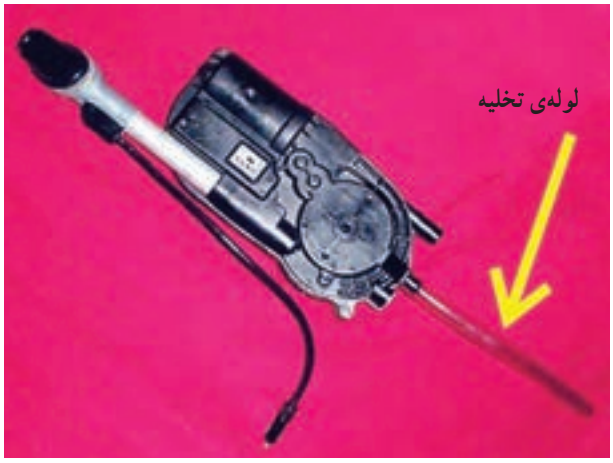

در هنگام بارندگی و یا شست‌وشوی اتومبیل، امکان نفوذ آب به داخل لوله‌ی آنتن و محفظه‌ی داخلی بدنه‌ی آنتن وجود دارد، لذا به منظور تخلیه‌ی آن، در قسمت زیرین بدنه‌ی بسیاری از آنتن‌ها، مجرای تخلیه پیش‌بینی و تعبیه شده است. لوله‌ی پلاستیکی متصل به مجرای تخلیه، آب موجود در داخل محفظه‌ی آنتن را به خارج از اتاق خودرو هدایت می‌کند. در شکل ۸ــ۵ نمونه‌ای از این نوع آنتن دیده می‌شود، که لوله‌ی تخلیه آب آن با فلش زرد رنگ مشخص شده است.

شکل ۸ــ۵

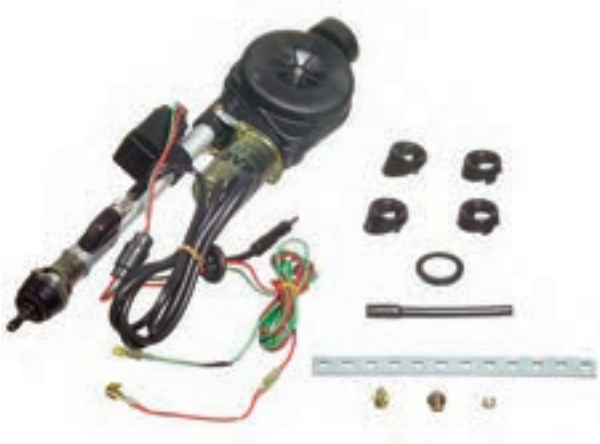

آنتن‌های الکتریکی خودرو از نظر محل نصب آنتن در دو نوع طراحی و ساخته می‌شوند. در نوع اوّل لوله‌ی آنتن به محفظه‌ی موتور الکتریکی و پوسته‌ی بدنه متصل است و در یک مجموعه قرار دارد. این نوع آنتن‌ها معمولاً در روی گل‌گیرهای عقب خودرو نصب می‌شود. به هنگام انتخاب آنتن باید طول سیم اتصال آنتن به رادیو و فاصله‌ی محل نصب آنتن با سیم صوتی خودرو مورد توجه قرار گیرد. شکل ۹ــ۵، نمونه‌ای از این نوع آنتن الکتریکی را نشان می‌دهد.

شکل ۹ــ۵ــ آنتن الکتریکی قابل نصب در گل‌گیر خودرو و متعلقات آن

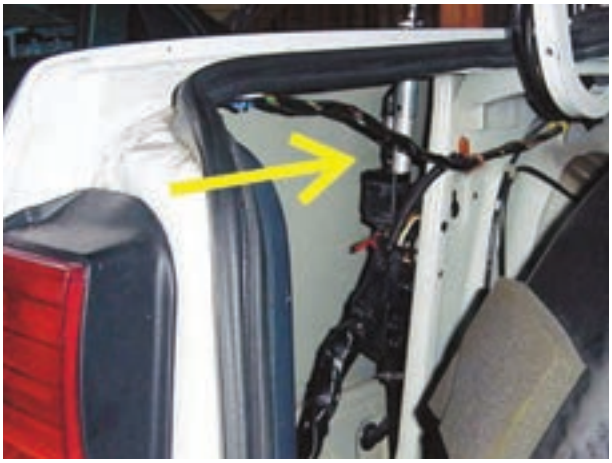

در شکل ۱۰ــ۵، آنتن الکتریکی و محل نصب آن در روی گل‌گیر عقب یک نوع خودرو نشان داده شده است.

شکل ۱۰ــ۵

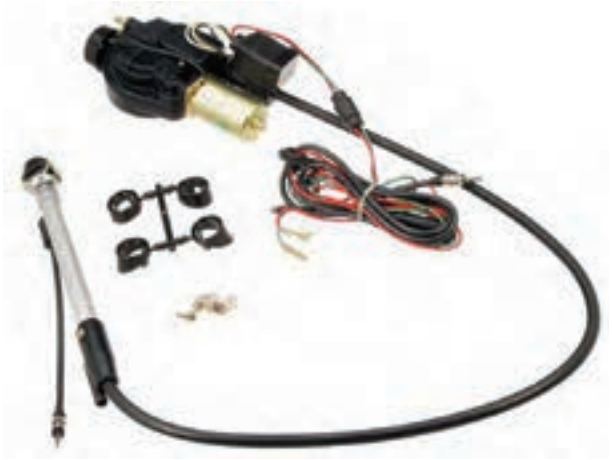

در نوع دوم، لوله‌ی آنتن جدا است و به وسیله‌ی لوله‌ی رابط قابل انعطاف، به محفظه‌ی بدنه‌ی آنتن متصل است. شکل ۱۱ــ۵، نمونه‌ای از این نوع آنتن الکتریکی را نشان می‌دهد. از این نوع آنتن‌ها در خودروهایی استفاده می‌شود که محل نصب محفظه‌ی موتور با محل استقرار میله‌ی آنتن در روی بدنه‌ی خودرو دارای فاصله است. طول تسمه یا نوار دندانه‌دار میله‌ی آنتن در این نوع آنتن‌های الکتریکی بلندتر از آنتن‌های نوع قبلی است.

شکل ۱۱ــ۵

۲ــ۵ــ راه‌اندازی آنتن الکتریکی

آنتن الکتریکی نصب شده در روی خودروها به دو طریق راه‌اندازی می‌شود :

الف ــ به‌وسیله‌ی سوئیچ

ب ــ به‌وسیله‌ی پخش صوت

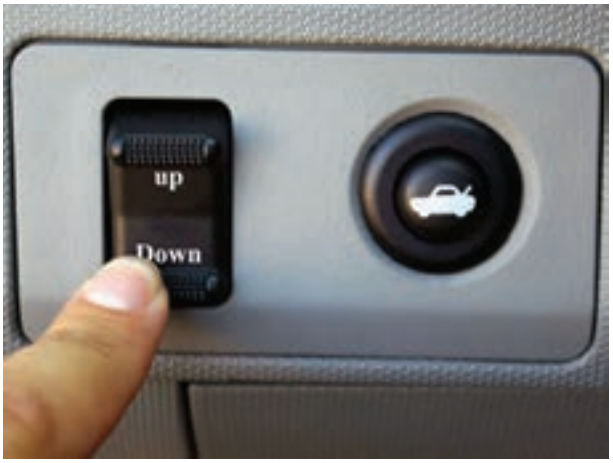

در بعضی از خودروها برای راه‌اندازی آنتن الکتریکی از سوئیچ مستقلی، که در روی پانل جلوی راننده نصب شده است، استفاده می‌گردد. سوئیچ آنتن برای دو حالت بالا بردن مغزی آنتن (up) و پایین آوردن آن (Down) جریان الکتریکی موتور را برقرار می‌سازد. در شکل ۱۲ــ۵، سوئیچ آنتن نصب شده در پانل جلوی راننده‌ی خودرویی نشان داده شده است.

شکل ۱۲ــ۵ــ سوئیچ آنتن الکتریکی

عملکرد سوییچ آنتن به گونه‌ای است که ورودی جریان مثبت و منفی به موتور الکتریکی را تغییر می‌دهد. با این عمل موتور می‌تواند در دو جهت عکس هم دوران کند.

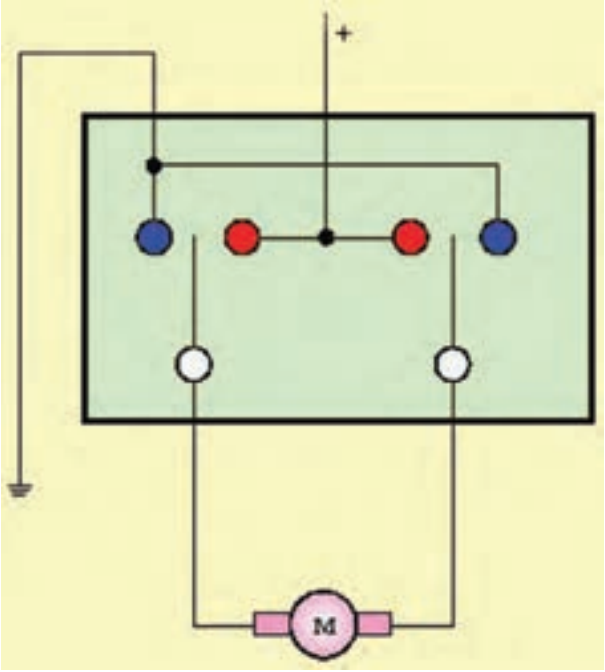

در شکل ۱۳ــ۵، ترمینال‌های داخل سوئیچ در حالت غیرفعال بودن آن به‌صورت شماتیک نشان داده شده است.

شکل ۱۳ــ۵

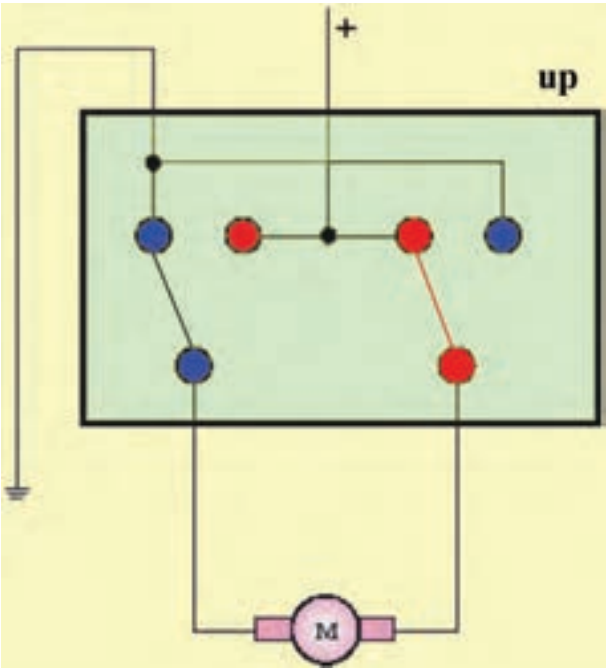

با قرار گرفتن سوئیچ در وضعیت (up) موتور الکتریکی در مدار قرار می‌گیرد و با چرخش موتور، حرکت از طریق چرخ‌دنده‌ها به تسمه‌ی دندانه‌دار متصل به میله‌ی آنتن منتقل می‌شود. نیروی وارد از طرف تسمه‌ی دندانه‌دار، میله‌ی آنتن را به سمت بیرون حرکت می‌دهد و باعث باز شدن آنتن می‌گردد. در شکل ۱۴ــ۵، نحوه‌ی ارتباط ترمینال‌های داخل سوئیچ آنتن به‌صورت شماتیک نشان داده شده است.

شکل ۱۴ــ۵ــ سوئیچ آنتن در وضعیت بالا (up)

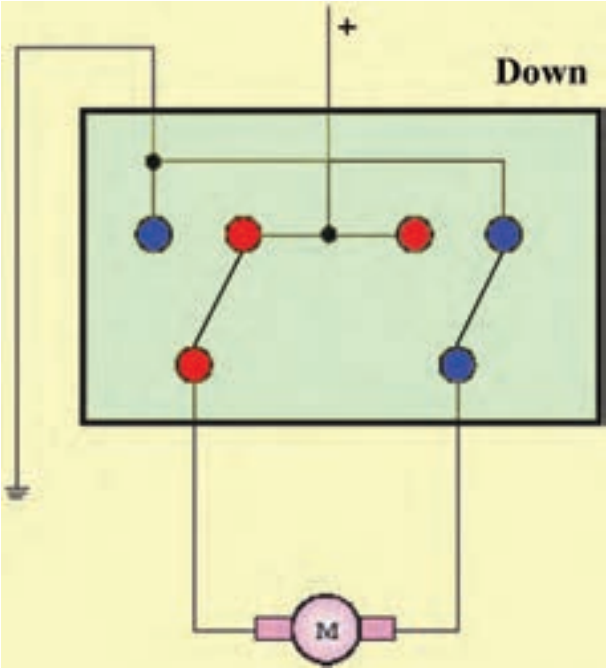

برای جمع شدن میله‌ی آنتن، لازم است سوئیچ در وضعیت (Down) قرار گیرد. در این حالت با چرخش موتور الکتریکی در جهت عکس حالت اوّل، تسمه‌ی دندانه‌دار به داخل محفظه‌ی آنتن هدایت می‌شود و قطعه‌های تلسکوپی آنتن روی یکدیگر در داخل لوله‌ی نگه‌دارنده قرار می‌گیرند. در شکل شماتیک ۱۵ــ۵، نحوه‌ی ارتباط ترمینال‌های داخل سوئیچ آنتن دیده می‌شود.

شکل ۱۵ــ۵ــ سوئیچ آنتن الکتریکی در وضعیت پایین (Down)

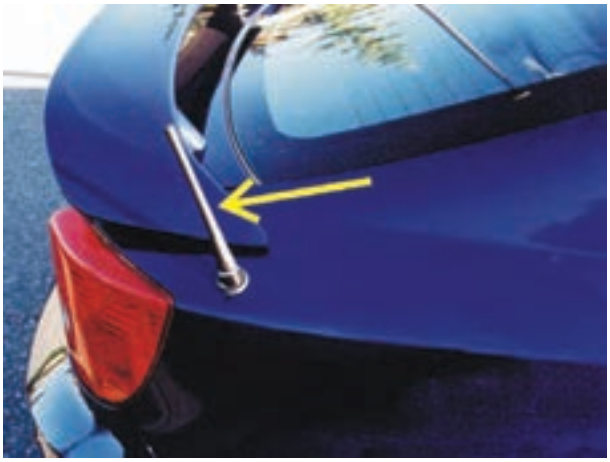

ــ در طریق دوم، راه‌اندازی آنتن الکتریکی به وسیله‌ی ولوم (on/off) سیستم صوتی خودرو انجام می‌گیرد. وقتی ولوم رادیو پخش در وضعیت روشن (on) قرار گیرد رله‌ی آنتن الکتریکی تحریک می‌شود و جریان مورد نیاز موتور آنتن را برای حالت بالا بردن (up) میله‌ی آنتن برقرار می‌کند. در شکل ۱۶ــ۵، باز شدن میله‌ی آنتن در یک نوع خودرو دیده می‌شود. زمانی‌که ولوم رادیو پخش به وضعیت خاموش (off) برگردانده شود جریان تحریک رله قطع می‌شود و جریان الکتریکی مورد نیاز برای چرخش عکس حالت اوّل موتور آنتن، یعنی جمع کردن میله‌ی آنتن (موقعیت Down) از طریق رله برقرار می‌شود.

شکل ۱۶ــ۵ــ باز شدن میله‌ی آنتن

۳ــ۵ــ مدار الکتریکی آنتن

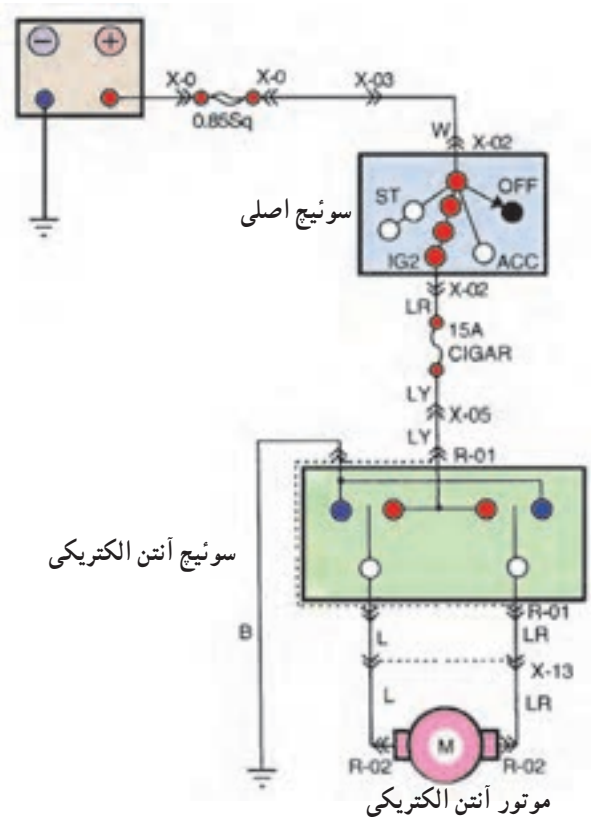

نقشه‌ی مدار الکتریکی نشان‌دهنده‌ی نحوه‌ی اتصال و ارتباط دستگاه‌های الکتریکی، سوئیچ و رنگ سیم‌های استفاده شده در سیم‌کشی مدارهای الکتریکی خودرو است. بعضی از علامت‌ها و نیز رنگ سیم‌ها در خودروهای مختلف متفاوت‌اند. شکل ۱۷ــ۵، مدار الکتریکی آنتن یک نوع خودرو را نشان می‌دهد. در نمودار، سوئیچ آنتن الکتریکی با R-01، موتور آنتن با R-02 و سیم‌های مورد استفاده در مدار با رنگ‌های سفید(W)، آبی با راه قرمز (LR)، آبی با راه زرد (LY)، سیاه (B) و آبی (L) مشخص شده است. فیوز ۱۵ آمپری مدار را حفاظت می‌کند.

شکل ۱۷ــ۵ــ مدار آنتن الکتریکی

۴ــ۵ــ دستورالعمل پیاده و سوارکردن آنتن الکتریکی

زمان : ۱ ساعت

وسایل لازم:

خودرو، جعبه ابزار

به ترتیب زیر برای پیاده و سوارکردن مجموعه‌ی آنتن الکتریکی اقدام کنید :

ــ اتصال کابل منفی باتری را جدا کنید.

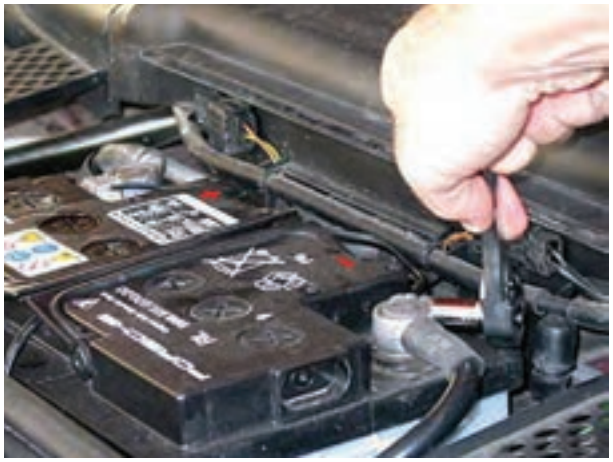

در شکل ۱۸ــ۵، باز کردن کابل اتصال بدنه‌ی باتری از ترمینال منفی آن دیده می‌شود.

شکل ۱۸ــ۵ــ باز کردن کابل اتصال بدنه‌ی باتری

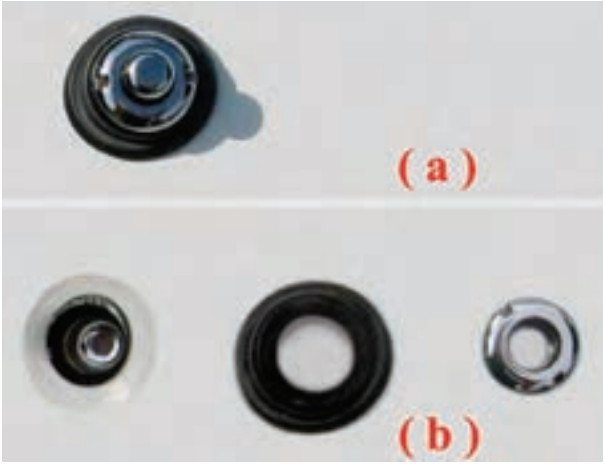

ــ لوله‌ی آنتن به‌وسیله‌ی مهره و قطعه‌ی پلاستیکی یا کائوچویی در روی بدنه‌ی خودرو ثابت نگه‌داشته می‌شود. با باز کردن مهره، لوله‌ی آنتن را از روی بدنه‌ی خودرو آزاد کنید. در شکل ۱۹ــ۵، مهره و لوله‌ی پلاستیکی آب‌بندی‌کننده، پس از جدا کردن آن‌ها، نشان داده شده است.

شکل ۱۹ــ۵ــ باز کردن مهره و جدا نمودن قطعه‌ی آب‌بندی‌کننده

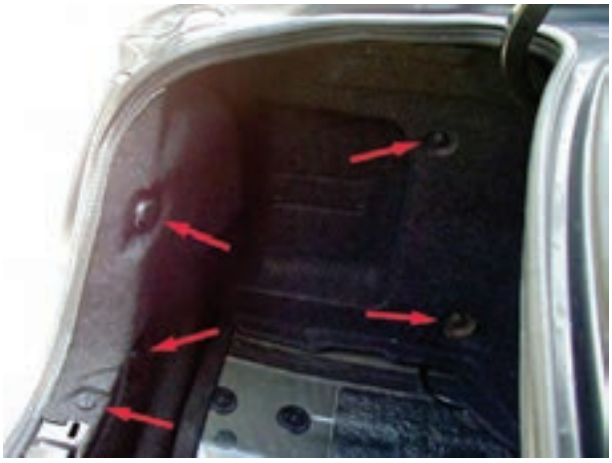

ــ برای دسترسی به آنتن الکتریکی، پوشش داخل محفظه‌ی صندوق عقب را از محل خود جدا کنید. در اکثر خودروها پوشش داخل صندوق به‌وسیله‌ی خارهای پلاستیکی در روی بدنه ثابت نگه‌داشته می‌شود. در شکل ۲۰ــ۵، خارهای اتصال کاور داخل صندوق عقب و محل قرار گرفتن آن‌ها با فلش نشان داده شده است.

شکل ۲۰ــ۵ــ خارهای پلاستیکی کاور صندوق عقب

ــ بدنه‌ی آنتن به‌وسیله‌ی دو عدد پیچ در داخل صندوق عقب بسته شده است. به‌وسیله‌ی آچاربکس یا آچار رینگی مناسب، پیچ‌ها را باز و از محل خود خارج کنید. در شکل ۲۱ــ۵، محل پیچ اتصال آنتن الکتریکی، پس از باز شدن آن‌ها، دیده می‌شود.

ــ سوکت اتصال الکتریکی سیم مدار به آنتن را جدا کنید.

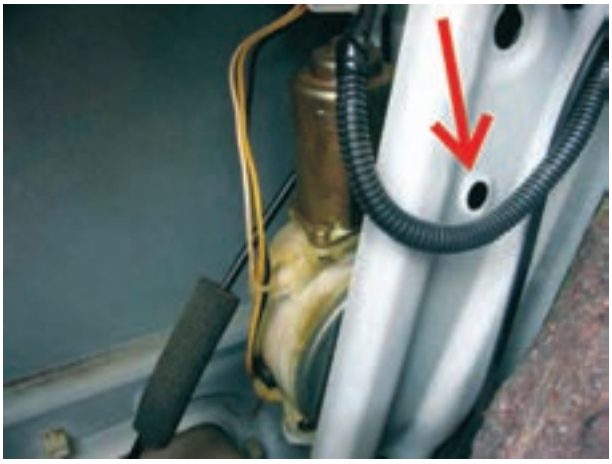

ــ لوله‌ی پلاستیکی تخلیه‌ی آب متصل به محفظه‌ی آنتن را از سوراخ تعبیه شده در کف صندوق عقب بیرون آورید.

شکل ۲۱ــ۵

ـ فیش سیم آنتن رادیوپخش را از محل خود در روی لوله‌ی آنتن جدا کنید.

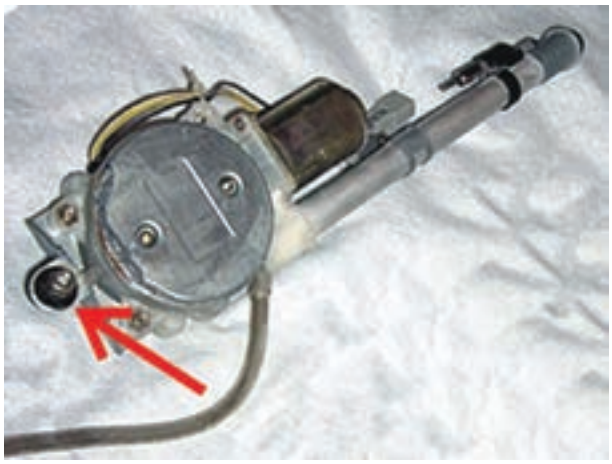

ـ آنتن الکتریکی را به منظور جلوگیری از آسیب دیدن آن در محل مناسبی قرار دهید. در شکل ۲۲ـ۵، آنتن الکتریکی خودرو پس از جدا کردن آن از محل نصب خود دیده می‌شود. فلش روی تصویر مهره‌ی اتصال بدنه‌ی آنتن را نشان می‌دهد. مراحل سوار کردن آنتن عکس مراحل پیاده کردن آن است.

شکل ۲۲ـ۵ـ آنتن الکتریکی پس از پیاده کردن آن

۵ـ۵ـ عیب‌یابی و تعمیر آنتن الکتریکی

عیب‌هایی که معمولاً در آنتن الکتریکی ایجاد می‌شود عبارت است از :

ـ لهیدگی مغزی آنتن (میله‌ی آنتن) و یا قطع شدن آن تحت تأثیر عوامل خارجی.

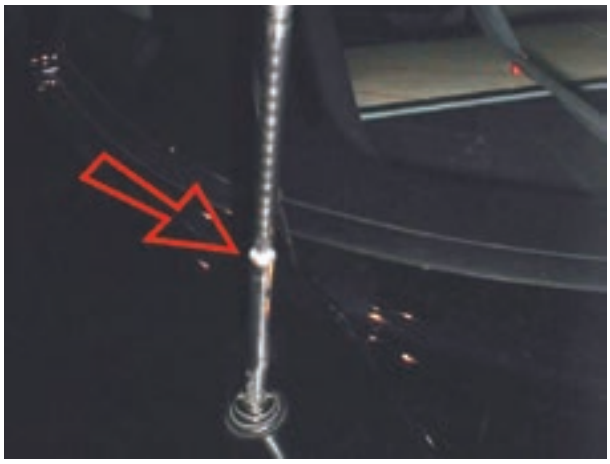

در این وضعیت به سبب تغییرات قطر میله‌ی آنتن (دو پهن شدن)، موتور الکتریکی قادر به باز کردن و یا جمع‌کردن مغزی آنتن نیست. بنابراین، لازم است مغزی آنتن تعویض شود. در شکل ۲۳ـ۵، محل لهیدگی در میله‌ی آنتن نشان داده شده است.

شکل ۲۳ـ۵

ـ قطع شدن تسمه یا نوار دندانه‌دار مغزی آنتن.

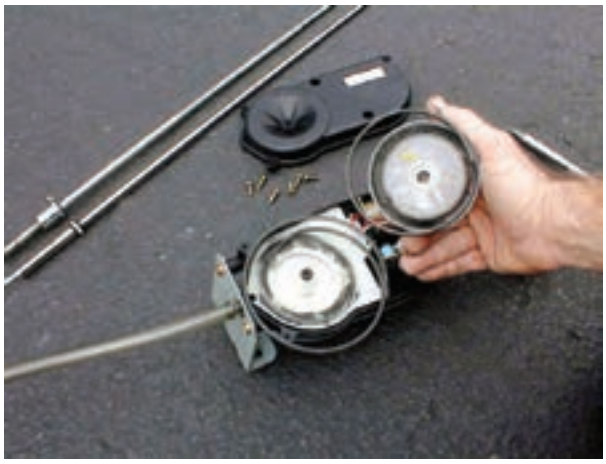

در این حالت موتور الکتریکی آنتن با قرارگرفتن در دو وضعیت up و Down بدون تأثیر بر تسمه‌ی دندانه‌دار دوران می‌کند و مغزی آنتن تغییر موقعیت نمی‌دهد و در شرایط قبلی خود باقی می‌ماند. در شکل ۲۴ـ۵ قسمت قطع شده‌ی تسمه‌ی دندانه‌دار دیده می‌شود.

شکل ۲۴ـ۵

برای تعویض مغزی آنتن الکتریکی به ترتیب زیر عمل کنید :

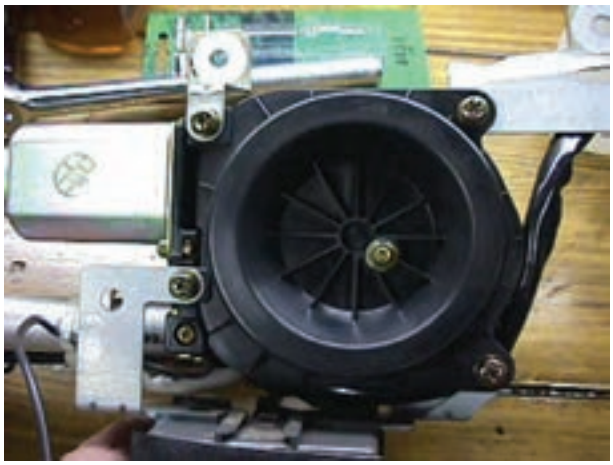

ــ پس از پیاده کردن مجموعه‌ی آنتن از روی خودرو، به وسیله‌ی پیچ‌گوشتی، پیچ‌های درپوش محفظه‌ی چرخ‌دنده‌ها را باز کنید (شکل ۲۵ــ۵).

شکل ۲۵ــ۵

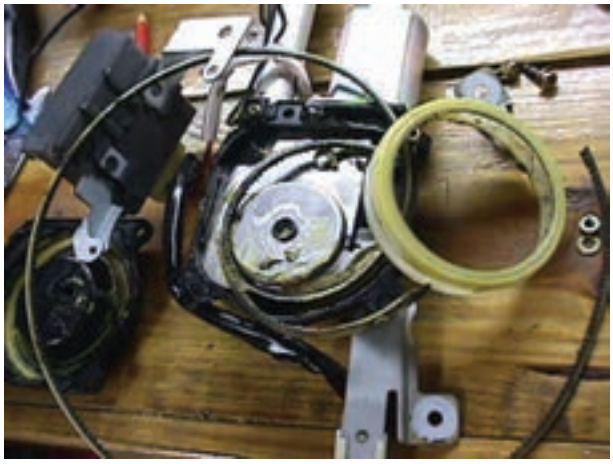

ــ تسمه‌ی دندانه‌دار را از داخل استوانه‌ی پلاستیکی خارج کنید (شکل ۲۶ــ۵). لازم به توضیح است که مخروطی بودن درپوش محفظه باعث می‌شود هدایت تسمه و قرار گرفتن آن در سطح دیواره‌ی استوانه، در اثر نیروی چرخ‌دنده‌ی محرک، صورت گیرد.

شکل ۲۶ــ۵

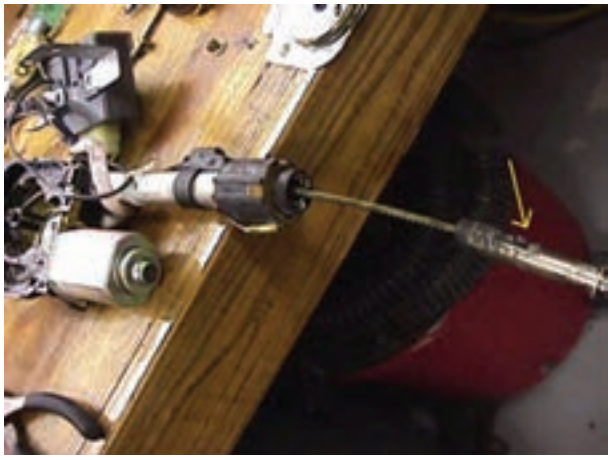

ــ پایه‌ی ضامن میله‌ی آنتن را از داخل لوله‌ی استوانه‌ای متصل به پوسته‌ی بدنه‌ی آنتن الکتریکی آزاد کنید و بیرون آورید و سپس با کشیدن تسمه، آن را از داخل محفظه‌ی دنده‌ها خارج کنید. در شکل ۲۷ــ۵ خارج کردن آتن از داخل پوسته‌ی آن دیده می‌شود.

شکل ۲۷ــ۵

ــ قسمت بریده شده‌ی تسمه‌ی مغزی آنتن را از داخل استوانه‌ی پلاستیکی خارج کنید (شکل ۲۸ــ۵) و استوانه‌ی پلاستیکی را کاملاً تمیز کنید. وجود قطعات اضافی کوچک و نفوذ آن‌ها در داخل چرخ‌دنده‌ها باعث آسیب دیدن چرخ‌دنده‌ها می‌شود.

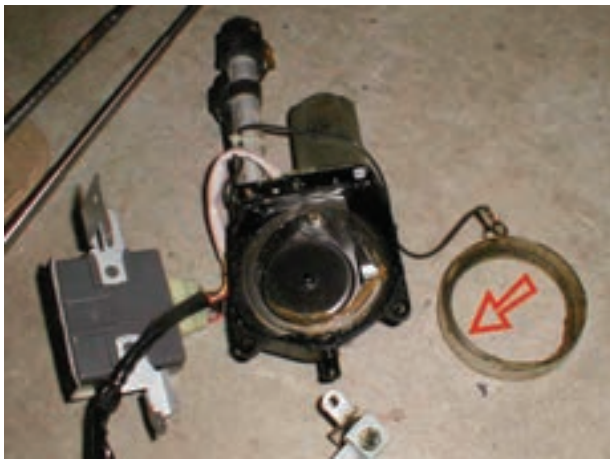

(الف)

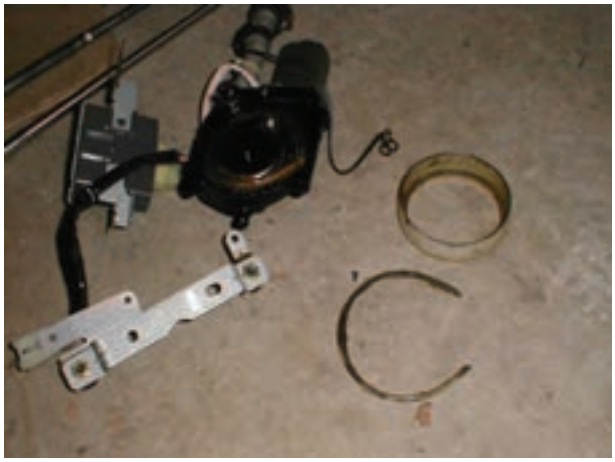

(ب)

شکل ۲۸ــ۵

ــ صفحه‌ی روی چرخ‌دنده‌ها را بیرون آورید و چرخ‌دنده‌ها را از نظر ساییدگی دندانه‌ها و وجود هرگونه ترک و شکستگی دندانه‌ها بررسی کنید و از سالم بودن آن‌ها مطمئن شوید.

ــ چرخ‌دنده‌ها و محفظه‌ی چرخ‌دنده‌ها را کاملاً تمیز و سپس آن‌ها را گریس‌کاری کنید.

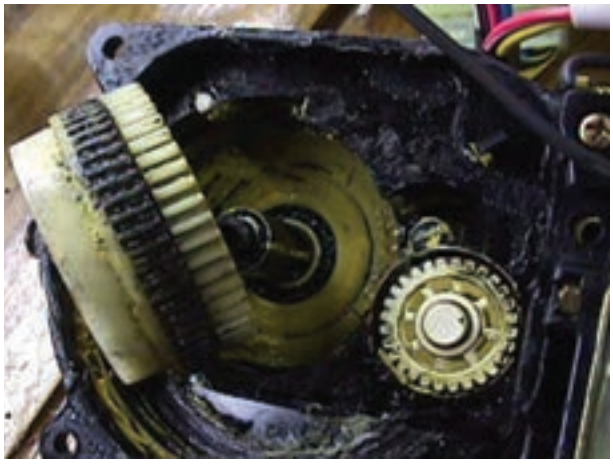

در شکل ۲۹ــ۵، چرخ‌دنده‌های داخل محفظه آنتن الکتریکی دیده می‌شوند.

شکل ۲۹ــ۵

ــ به ترتیب عکس مراحل بازکردن قطعات، آن‌ها را روی هم سوار کنید.

ــ آنتن الکتریکی را در محل خود ببندید.

ــ اتصال الکتریکی آنتن را وصل کنید.

ــ مغزی آنتن نو را با توجه به دندانه‌های روی تسمه از طریق لوله‌ی آنتن به داخل محفظه‌ی چرخ‌دنده‌ها هدایت کنید (شکل ۳۰ــ۵).

ــ با قرار دادن سوئیچ آنتن در وضعیت پایین (Down) و اعمال نیرو به تسمه‌ی دندانه‌دار، تسمه با چرخ‌دنده درگیر و به داخل محفظه‌ی آنتن راهنمایی و هدایت می‌شود. با بازکردن تلسکوپی آنتن (میله‌ی آنتن)، پایه‌ی ضامن را با لوله‌ی آنتن درگیر و سبس ضامن کنید.

ــ مهره‌ی نگه‌دارنده‌ی سرمیله‌ی آنتن را ببندید و با فعال کردن دوباره‌ی سوئیچ آنتن در وضعیت پایین (Down) میله‌ی آنتن را به حالت جمع‌شدن کامل درآورید. در شکل ۳۱ــ۵، میله‌ی (مغزی) آنتن پس از جمع شدن کامل آن نشان داده شده است.

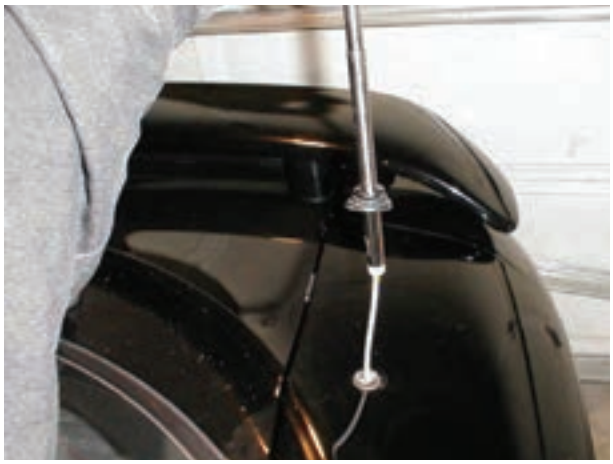

شکل ۳۰ــ۵

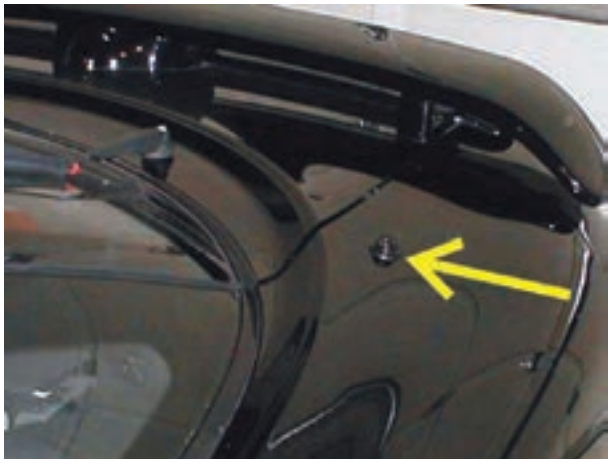

شکل ۳۱ــ۵

۶ــ۵ــ دستورالعمل سیم‌کشی مدار الکتریکی آنتن

زمان : ۲ ساعت

وسایل لازم:

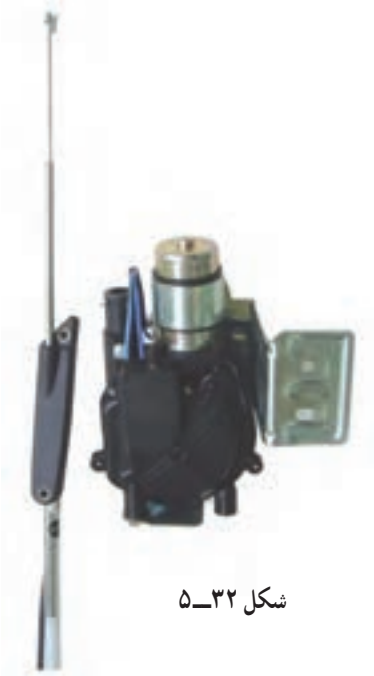

ــ آنتن الکتریکی (شکل ۳۲ــ۵)

ــ باتری

ــ سوئیچ اصلی موتور

ــ سوئیچ آنتن

ــ سیم مطابق با کد رنگ‌های عایق تعیین شده در مدار الکتریکی

ــ سر سیم و لوازم عایق‌بندی

ــ آچار دو سر تخت و رینگی

ــ پیچ‌گوشتی

ــ سیم‌چین

ــ انبردست

ــ سیم لخت‌کن

شکل ۳۲ــ۵

ــ فیوز

ــ تابلوی برق خودرو

برای سیم‌کشی مدار الکتریکی آنتن در روی تابلوی برق خودرو به ترتیب زیر اقدام کنید :

ــ سوئیچ اصلی و آنتن الکتریکی را در محل تعیین شده در روی تابلوی آموزش نصب کنید.

ــ سیم‌ها را در اندازه‌های مورد نیاز با توجه به کد رنگ عایق سیم‌های نقشه مدار، با سیم‌چین قطع کنید.

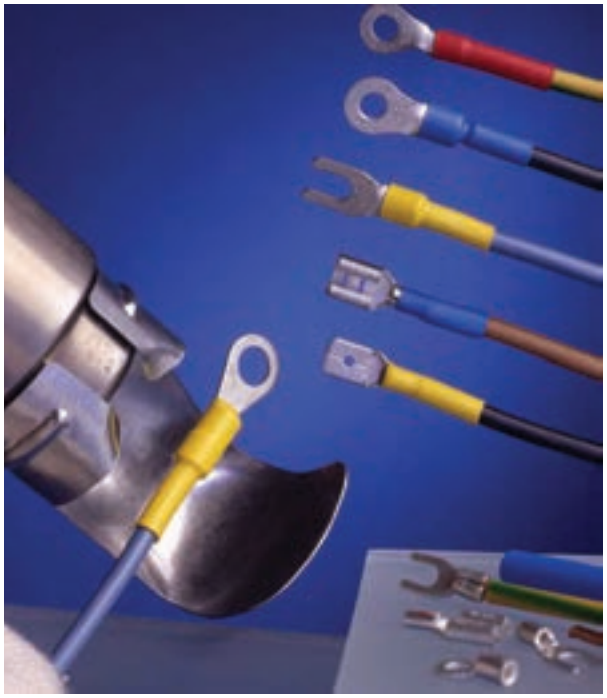

ــ عایق سر سیم‌ها را به وسیله‌ی سیم لخت‌کن در اندازه‌ی مناسب جدا کنید و سر سیم‌های مورد نیاز را انتخاب و به سر سیم‌ها متصل نمایید. سپس محل اتصال را عایق‌بندی کنید. شکل ۳۳ــ۵ عایق‌کاری سر سیم‌ها را نشان می‌دهد.

شکل ۳۳ــ۵ــ عایق‌کاری سر سیم‌ها

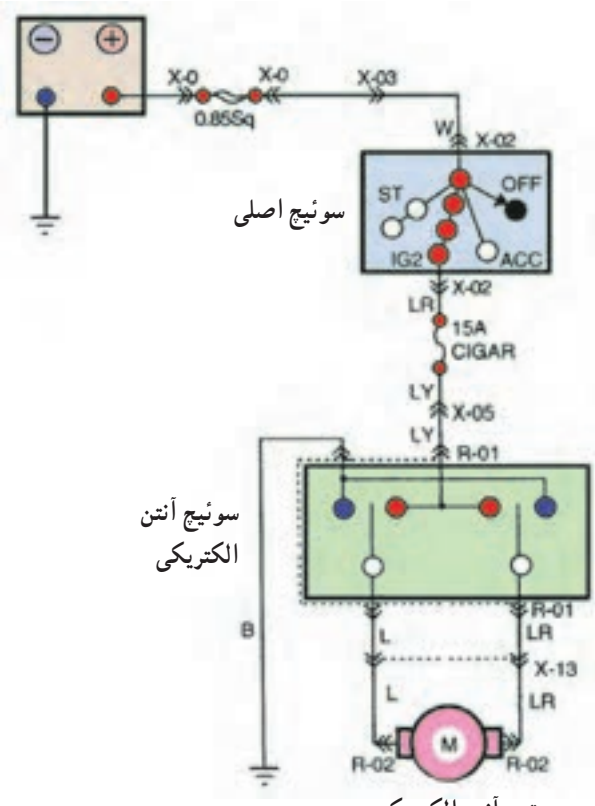

ــ با استفاده از نقشه‌ی مدار الکتریکی شکل ۳۴ــ۵ سیم‌کشی را اجرا کنید.

ــ باتری را در مدار قرار دهید. پس از بازکردن سوئیچ اصلی و با انتخاب وضعیت بالا و پایین (up و Down) باز شدن و جمع شدن میله‌ی آنتن و در نتیجه صحت سیم‌کشی را آزمایش کنید.

شکل ۳۴ــ۵ــ مدار الکتریکی آنتن

۷ــ۵ــ عیب‌یابی مدار الکتریکی آنتن

در صورتی که پس از سیم‌کشی مدار، آنتن الکتریکی کار نکند به ترتیب زیر مدار را آزمایش کنید :

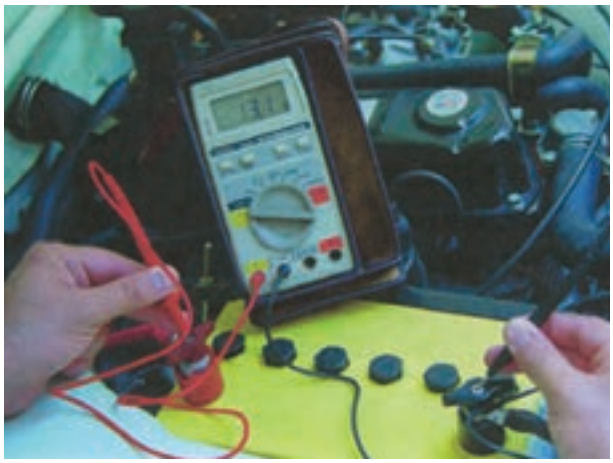

ــ ولتاژ باتری را با ولت‌متر اندازه‌گیری کنید و از شارژ بودن باتری مطمئن شوید. در شکل ۳۵ــ۵، اندازه‌گیری ولتاژ دو سر باتری به‌وسیله‌ی ولت‌متر دیده می‌شود.

شکل ۳۵ــ۵

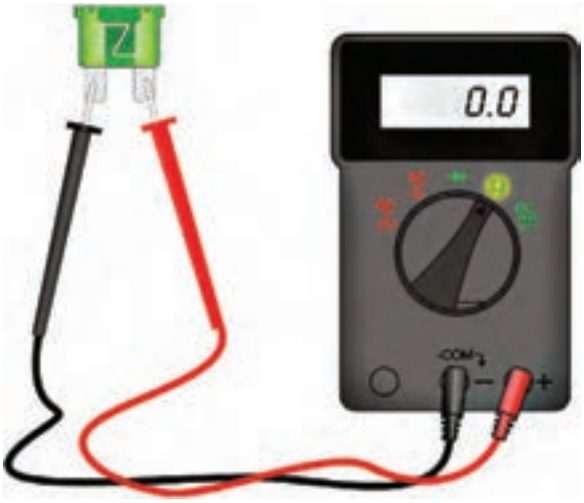

ــ با اهم‌متر یا چراغ آزمایش، سالم بودن فیوز مدار را آزمایش کنید. هنگام آزمایش با اهم‌متر سلکتور دستگاه را برای اندازه‌گیری اهم تنظیم و مطابق شکل ۳۶ــ۵ سیم‌های اهم‌متر را به فیوز متصل کنید. در صورت سالم بودن فیوز مقدار اندازه‌گیری شده برابر صفر است. اگر فیوز قطع باشد اهم‌متر علامت (∞) را نشان می‌دهد.

شکل ۳۶ــ۵

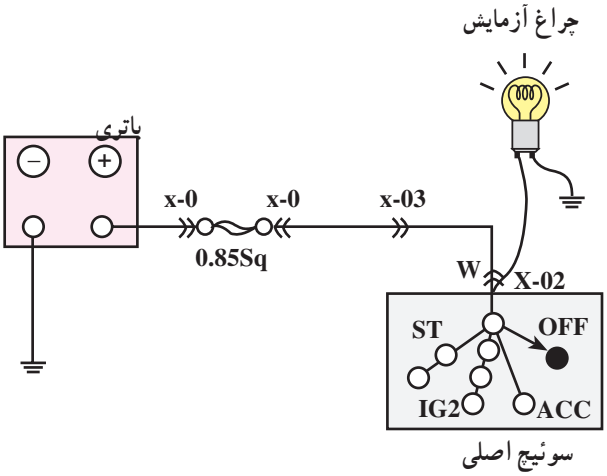

ــ یک سر چراغ آزمایش را اتصال بدنه و سر دیگر آن را به ورودی سوئیچ اصلی متصل کنید. روشن شدن لامپ دلیل سالم بودن سیم‌کشی مدار از باتری تا سوئیچ اصلی است (شکل ۳۷ــ۵).

شکل ۳۷ــ۵

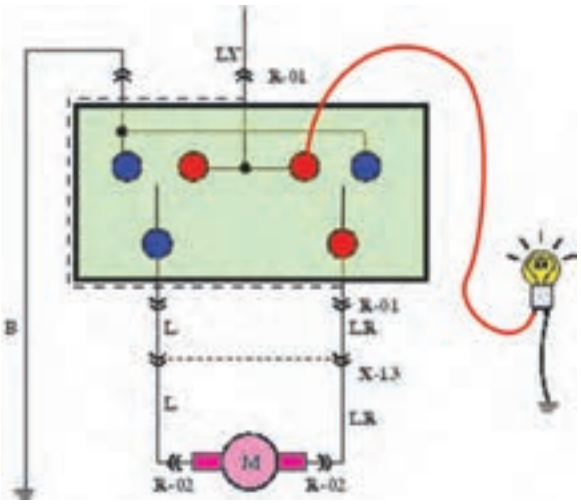

ــ برای آزمایش سیم‌کشی مدار الکتریکی بین سوئیچ جرقه (سوئیچ اصلی موتور) و سوئیچ آنتن الکتریکی، یکی از سیم‌های چراغ آزمایش را اتصال بدنه و سیم دیگر چراغ (لامپ آزمایش) را به ترمینال ورودی سوئیچ آنتن متصل کنید. روشن شدن لامپ در حالت باز بودن سوئیچ اصلی موتور نشان‌دهنده‌ی سالم بودن سیم‌کشی است. در شکل ۳۸ــ۵، نحوه‌ی آزمایش، به صورت شماتیک، نشان داده شده است.

شکل ۳۸ــ۵ــ ازمایش سیم‌کشی سوئیچ اصلی موتور تا سوئیچ آنتن

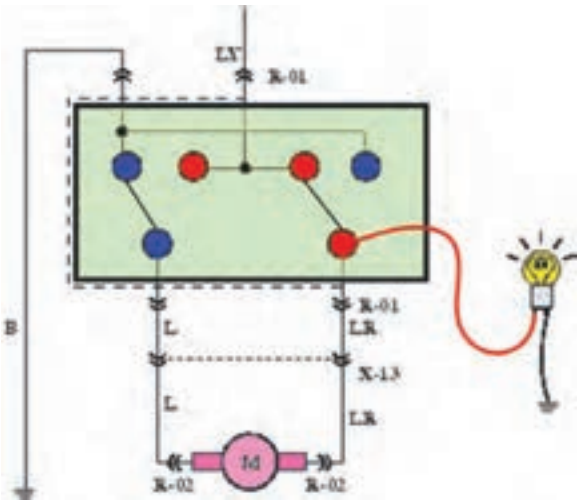

ــ برای آزمایش سالم بودن سوئیچ آنتن الکتریکی سوئیچ را در وضعیت بالا بودن (up) قرار داده و لامپ آزمایش را (مطابق شکل ۳۹ــ۵) در مدار قرار دهید. روشن شدن لامپ آزمایش دلیل سالم بودن عملکرد سوئیچ و اتصال ترمینال‌های داخلی آن در حالت بالا بودن مغزی (میله‌ی تلسکوپی) آنتن است.

شکل ۳۹ــ۵ــ آزمایش عملکرد سوئیچ آنتن در وضعیت بالا (up)

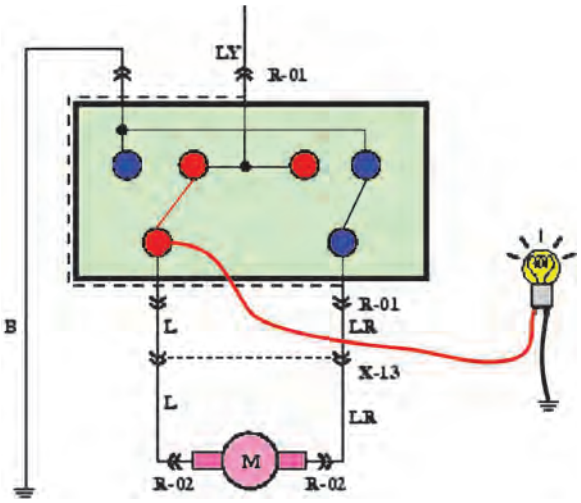

ــ برای آزمایش صحت عملکرد سوئیچ آنتن در وضعیت پایین آوردن مغزی آنتن (Down)، لامپ آزمایش را (مطابق شکل شماتیک ۴۰ــ۵) در مدار قرار دهید. سپس سوئیچ آنتن را درحالت پایین (Down) قرار دهید. و لامپ آزمایش را مشاهده کنید. روشن شدن لامپ دلیل صحت عملکرد سوئیچ آنتن است. (لازم به توضیح است که سیم مثبت لامپ و یا چراغ آزمایش به سیم خروجی سوئیچ آنتن، که با توجه به کد رنگ سیم‌ها قابل شناسایی است، متصل می‌شود).

شکل ۴۰ــ۵ــ آزمایش عملکرد سوئیچ آنتن در وضعیت پایین (Down)

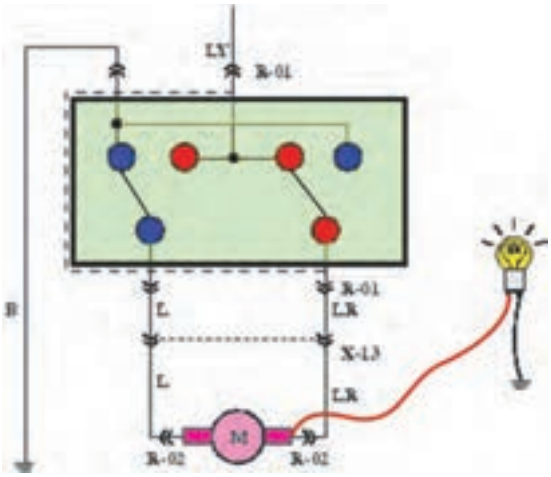

ــ برای آزمایش سالم بودن سیم‌کشی مدار الکتریکی از سوئیچ تا موتور دی.سی (DC) آنتن الکتریکی، یکی از سیم‌های چراغ آزمایش یا لامپ آزمایش را اتصال بدنه کنید و سیم دیگر چراغ یا لامپ آزمایش را به سیم سوکت موتور الکتریکی آنتن اتصال دهید و سوئیچ آنتن را در وضعیت بالا (up) قرار دهید. روشن شدن لامپ دلیل سالم بودن سیم‌کشی است. در شکل ۴۱ــ۵، نحوه‌ی آزمایش، به‌صورت شماتیک، نشان داده شده است.

شکل ۴۱ــ۵ــ آزمایش سالم بودن سیم‌کشی از سوئیچ تا موتور دی.سی (DC) آنتن الکتریکی در وضعیت بالا (up)

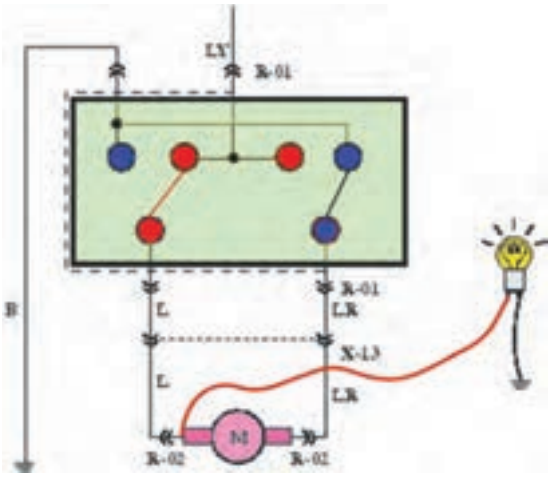

ــ آزمایش سالم بودن سیم‌کشی سوئیچ آنتن الکتریکی تا موتورDC آنتن را مطابق مرحله‌ی قبل برای وضعیت پایین (Down) سوئیچ تکرار کنید و نتیجه‌ی آزمایش را با مشاهده‌ی لامپ بررسی نمایید. روشن شدن لامپ در این مرحله نیز نشان‌دهنده‌ی سالم بودن سیم‌کشی مدار الکتریکی آنتن است. در شکل ۴۲ــ۵، نحوه‌ی آزمایش، به‌صورت شماتیک، نشان داده شده است.

شکل ۴۲ــ۵ــ نحوه‌ی آزمایش سالم بودن سیم‌کشی از سوئیچ تا موتور دی.سی (DC) آنتن الکتریکی در وضعیت پایین (Down)

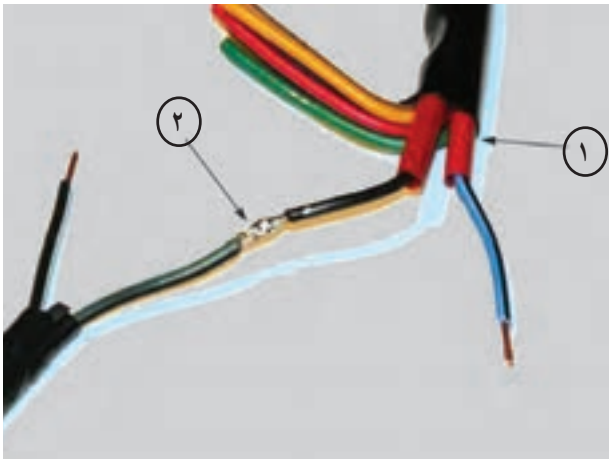

ــ در صورت قطع بودن هر یک از سیم‌های مدار ابتدا به وسیله‌ی سیم لخت‌کن روپوش عایق سیم‌ها را جدا کنید و سپس عایق تیوبی[1] را روی سیم‌ها قرار دهید (شماره‌ی ۱، شکل ۴۳ــ۵) و دو سر سیم جدا شده را به هم متصل کنید.

ــ محل اتصال را لحیم‌کاری کنید (شماره‌ی ۲، شکل ۴۳ــ۵).

شکل ۴۳ــ۵

۱ــ Shring Tube

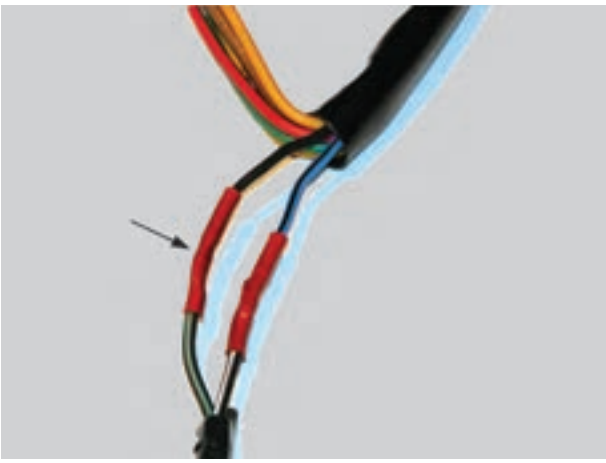

ـ عایق تیوپی را روی محل اتصال سیم‌ها (قسمت لحیم‌کاری شده) قرار دهید و به وسیله‌ی دمنده‌ی هوای گرم تیوپ عایق را حرارت دهید. انقباض تیوپ در اثر حرارت باعث پوشش محل اتصال سیم‌ها می‌گردد. در شکل ۴۴ـ۵، عایق‌کاری اتصال دو رشته سیم دیده می‌شود.

شکل ۴۴ـ۵

آزمون پایانی (۵)

۱ــ انواع آنتن‌های خودرو را نام ببرید.

۲ــ وظیفه‌ی آنتن در سیستم صوتی خودرو را توضیح دهید.

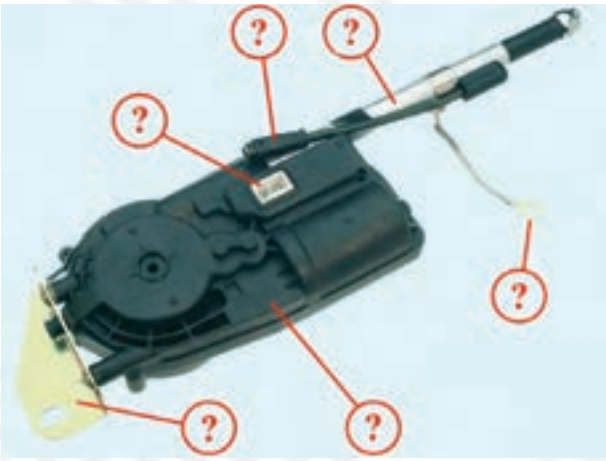

۳ــ قسمت‌های مختلف آنتن الکتریکی نشان داده شده در شکل زیر را نام ببرید.

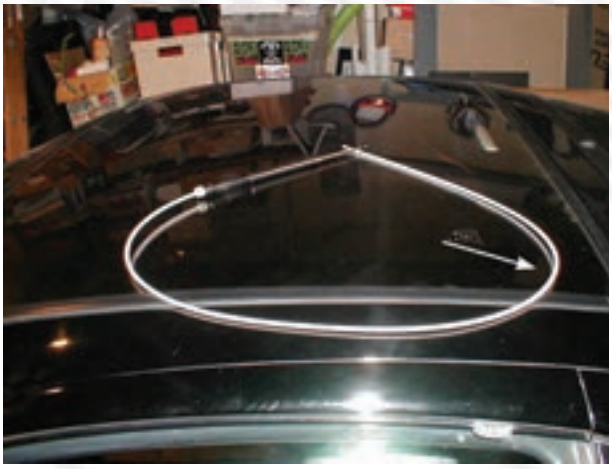

۴ــ کدام قسمت از آنتن الکتریکی در شکل زیر نشان داده شده است؟ وظیفه و طرز کار آن را توضیح دهید.

۵ــ آنتن‌های الکتریکی نشان داده شده در شکل از کدام نظر با یکدیگر تفاوت دارند؟

الف ــ طرز کار　　ب ــ نحوه‌ی راه‌اندازی

ج ــ محل نصب　　د ــ قدرت موتور

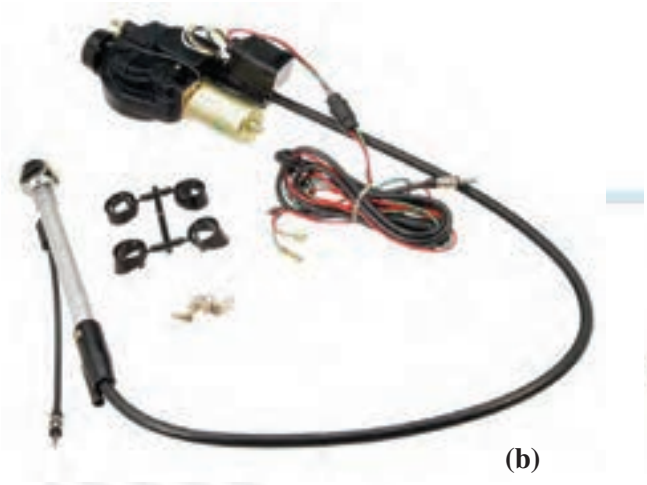

(b)

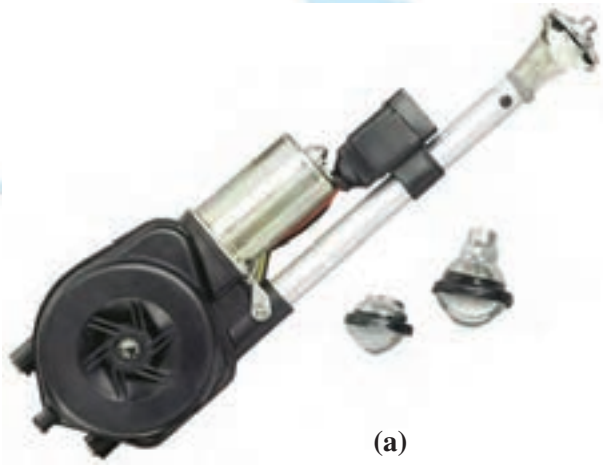

(a)

۶ــ راه‌اندازی آنتن الکتریکی به چند طریق صورت می‌گیرد؟ توضیح دهید.

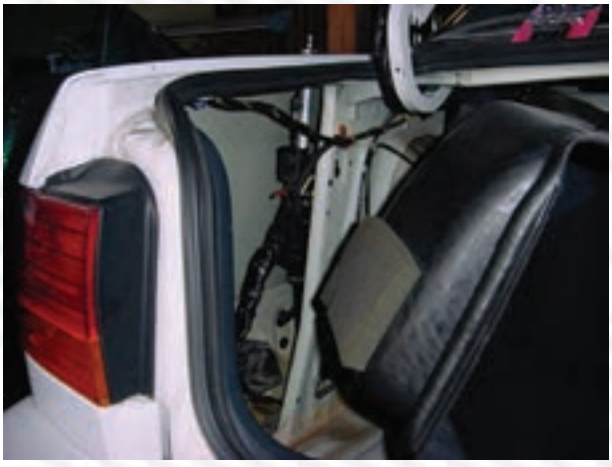

۷ــ مراحل پیاده و سوارکردن آنتن الکتریکی خودرو نشان داده شده در شکل را توضیح دهید.

۸ــ عیب‌های متداول در آنتن‌های الکتریکی را نام ببرید.

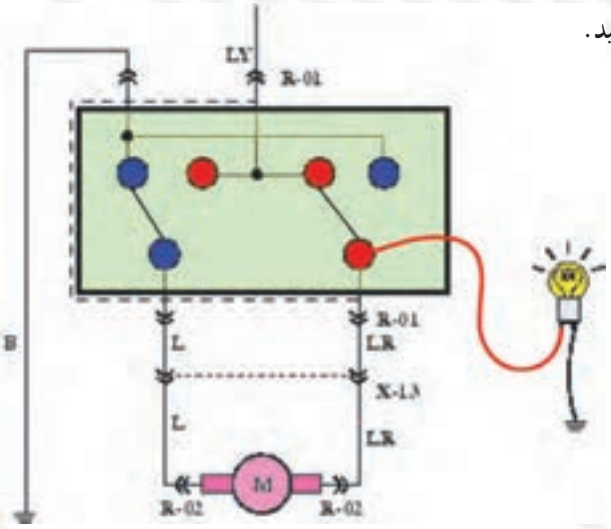

۹ــ با توجه به شکل، نحوه‌ی آزمایش را توضیح دهید.

واحد کار ششم

توانایی نصب، پیاده‌کردن و سیم‌کشی مدار الکتریکی ساعت خودروها

هدف کلی

نصب و پیاده‌کردن، سیم‌کشی و عیب‌یابی مدار الکتریکی ساعت خودروها

هدف‌های رفتاری: از فراگیرنده انتظار می‌رود پس از آموزش این واحد کار بتواند :

۱ــ انواع ساعت خودروها را نام ببرد ؛
۲ــ ساعت خودرو را پیاده و نصب کند ؛
۳ــ مدار الکتریکی ساعت خودرو را سیم‌کشی کند ؛
۴ــ مدار الکتریکی ساعت خودرو را عیب‌یابی، رفع عیب و راه‌اندازی کند.

ساعات آموزش		
نظری	عملی	جمع
۱	۳	۴

پیش‌آزمون (۶)

۱ــ انواع ساعت نصب شده در خودرو را نام ببرید.

۲ــ محل مناسب برای نصب ساعت کدام است؟

الف ــ روی پانل جلو راننده　　ب ــ روی پانل در مسیر دید سرنشینان خودرو

ج ــ روی پانل در مسیر دید راننده　　د ــ روی صفحه‌ی نشان‌دهنده‌ها

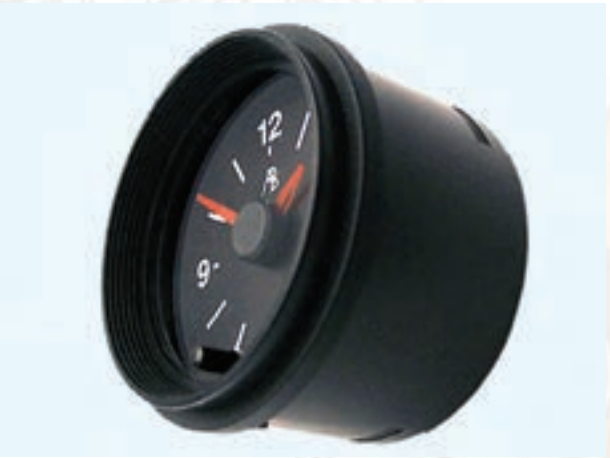

۳ــ در شکل چه نوع ساعت مورد استفاده در خودروها نشان داده شده است؟

۴ــ انرژی مصرفی ساعت خودروها در حالت خاموش بودن موتور چگونه تأمین می‌شود؟

۱ــ۶ــ آشنایی با ساعت خودروها و انواع آن

اکثر خودروها دارای ساعت الکتریکی‌اند که برای استفاده‌ی راننده و سایر سرنشینان آن در طرح‌های مختلفی ساخته شده و روی پانل جلوی راننده نصب گردیده است.

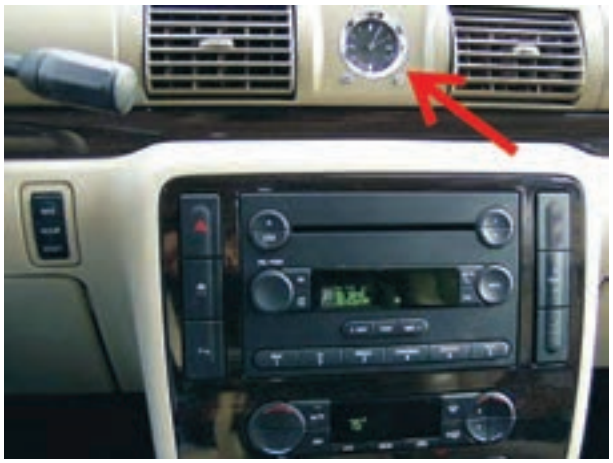

در شکل ۱ــ۶، یک‌نوع طرح از ساعت نصب شده در پانل جلوی خورویی نشان داده شده است.

شکل ۱ــ۶

نصب ساعت در خودروها، ایمنی رانندگی را افزایش می‌دهد. در خودرویی که فاقد ساعت است، راننده برای اطلاع از وقت، لحظه‌هایی از موانع احتمالی مسیر حرکت غافل می‌شود، که می‌تواند در شرایط خاص، حادثه‌آفرین باشد. حال اگر ساعتی روی پانل نصب شود و در مسیر دید راننده باشد امکان آگاهی از وقت را در لحظه‌ی بسیار کوتاه برای او فراهم می‌سازد.

ساعت خودروها از نظر عملکرد ساعت در دو نوع طراحی و ساخته می‌شود :

ــ ساعت نوع عقربه‌ای

ــ ساعت نوع دیجیتالی

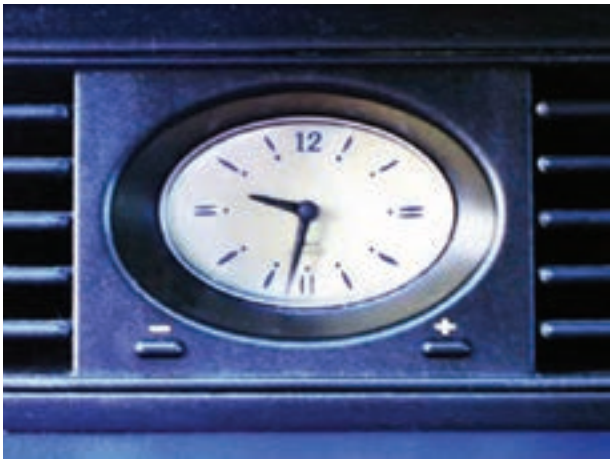

در شکل ۲ــ۶، یک نوع ساعت عقربه‌ای نصب شده در پانل جلوی خودرو نشان داده شده است.

شکل ۲ــ۶ ــ ساعت نوع عقربه‌ای

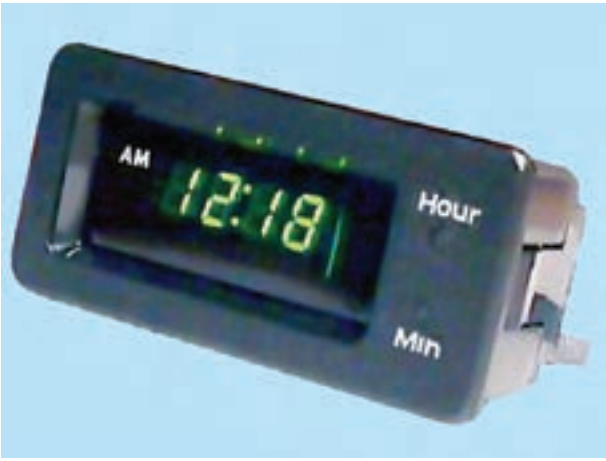

در ساختمان ساعت‌های نوع دیجیتالی از نمایشگر عددی استفاده شده است که زمان را برحسب ساعت و دقیقه نشان می‌دهد. در روی قاب این نوع ساعت‌ها شستی‌هایی تعبیه شده که به وسیله‌ی آن‌ها می‌توان ساعت را تنظیم نمود. در شکل ۳ــ۶ یک نوع ساعت دیجیتالی استفاده شده در خودرو دیده می‌شود.

شکل ۳ــ۶ ــ ساعت نوع دیجیتالی

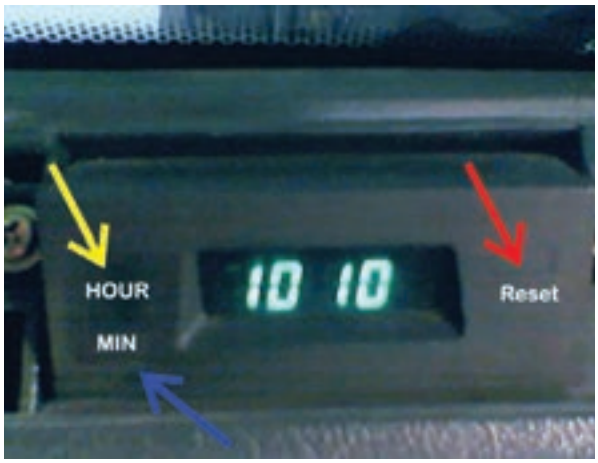

در روی قاب ساعت‌های نوع دیجیتالی دو یا سه عدد شستی تنظیم ساعت طراحی و تعبیه شده است که با حروف H و M و R و یا کلمات Hour، Min و Reset مشخص می‌گردد. شستی R، ساعت را در وضعیت تنظیم قرار می‌دهد و شستی‌های H و M، اعداد نمایش ساعت و دقیقه را تغییر می‌دهند. در شکل ۴ــ۶، شستی‌های تنظیم روی قاب یک‌نوع ساعت دیجیتالی خودرو نشان داده شده است.

شکل ۴ــ۶ــ شستی‌های تنظیم روی یک‌نوع ساعت دیجیتالی

۲ــ۶ــ مدار الکتریکی ساعت خودرو

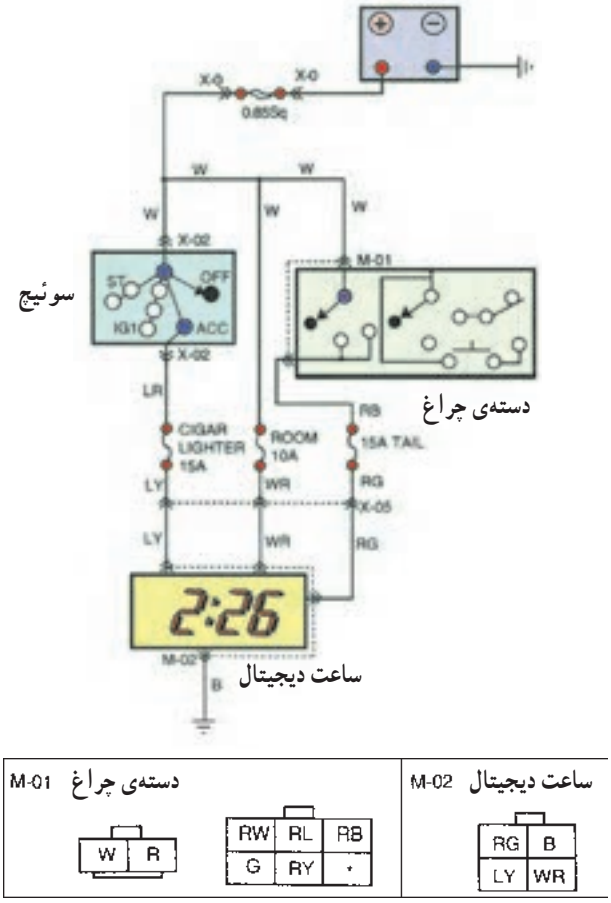

ساعت خودرو، هنگام حرکت خودرو، جریان الکتریکی مورد نیاز خود را از ترمینال ACC سوئیچ و در حالت خاموش بودن موتور، مستقیماً از باتری خودرو می‌گیرد (شکل ۵ــ۶) روشنایی صفحه‌ی ساعت نیز از طریق سوئیچ چراغ‌ها (دسته‌ی چراغ) تأمین می‌گردد. در حالت روشن بودن موتور، فیوز ۱۵ آمپری مدار فندک و در حالت خاموش بودن آن، فیوز ۱۰ آمپری اتاق، مدار ساعت را حفاظت می‌کند. لامپ روشنایی صفحه‌ی ساعت نیز توسط یک فیوز ۱۵ آمپری حفاظت می‌شود.

شکل ۵ــ۶

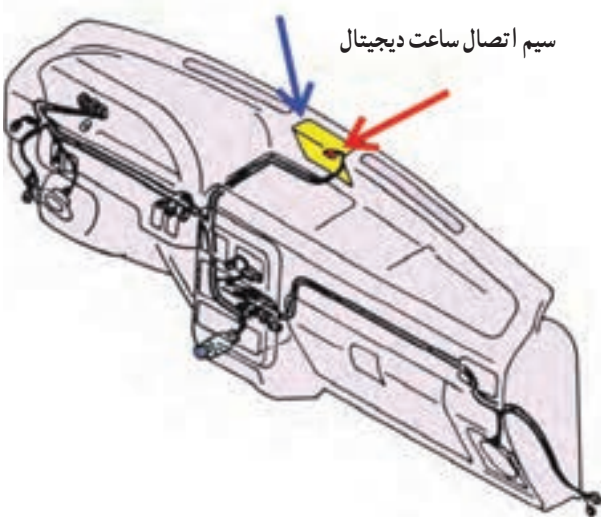

سوکت اتصال سیم‌کشی مدارالکتریکی ساعت یک‌نوع خودرو با فلش قرمز رنگ و محل قرارگرفتن ساعت و موقعیت آن در روی پانل جلوی راننده در شکل ۶ــ۶ــ با فلش آبی رنگ نشان داده شده است.

شکل ۶ــ۶

۳ــ۶ــ دستورالعمل پیاده و سوارکردن و آزمایش و عیب‌یابی مدار الکتریکی ساعت خودرو

زمان : ۱/۵ساعت

وسایل لازم:

ــ آچار پیچ‌گوشتی چهارسو

ــ لامپ آزمایش یا چراغ آزمایش

ــ سیم رابط فیوزدار

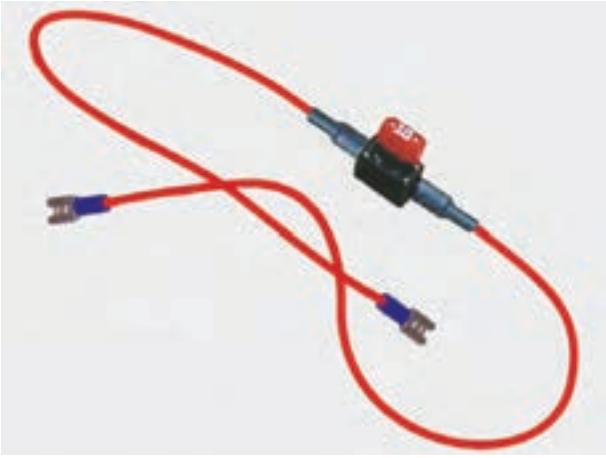

در شکل ۷ــ۶، یک نوع سیم رابط فیوزدار نشان داده شده است.

شکل ۷ــ۶ــ یک نوع سیم رابط

به ترتیب زیر برای پیاده‌کردن و آزمایش ساعت خودرو اقدام کنید :

ــ بست کابل اتصال بدنه‌ی باتری را باز کنید و کابل را از ترمینال منفی باتری جدا کنید.

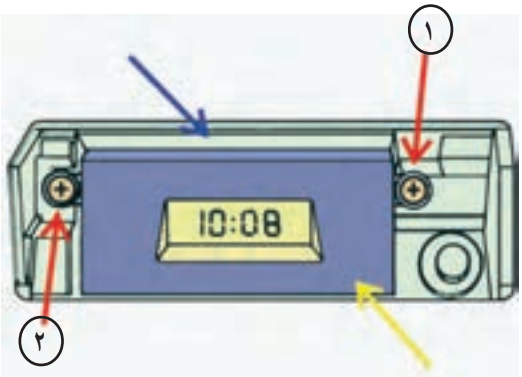

ــ به وسیله‌ی پیچ‌گوشتی چهارسو، ۲ عدد پیچ اتصال ساعت به قاب آن در روی پانل جلو راننده را باز کنید. در شکل ۸ــ۶، پیچ‌های اتصال ساعت به بدنه با فلش قرمز رنگ، بدنه‌ی پانل جلوی راننده با فلش آبی و قاب ساعت با فلش زرد رنگ نشان داده شده است.

۱و۲ــ پیچ‌های اتصال ساعت به قاب

شکل ۸ــ۶

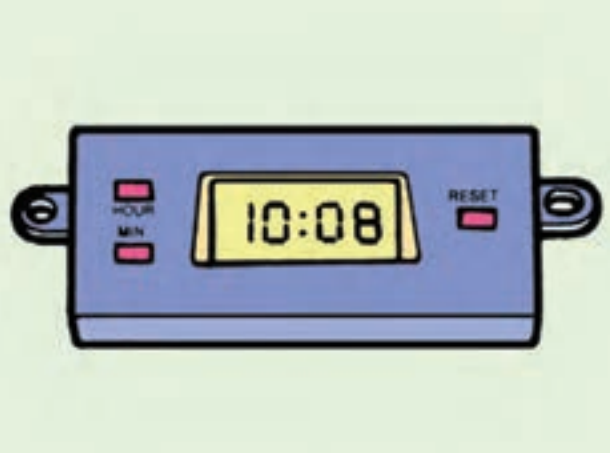

ــ اتصال کائوچویی مدار الکتریکی را از ساعت خودرو جدا کنید و ساعت را در محل مناسبی قرار دهید. در شکل ۹ــ۶، شماتیک ساعت دیجیتالی یک‌نوع خودرو پس از بازکردن آن دیده می‌شود.

ــ ساعت دیجیتالی به وسیله‌ی چهار عدد ترمینال به دسته سیم، سیم‌کشی مدار الکتریکی متصل می‌شود :

ــ ترمینال متصل ؛ iG سوئیچ اصلی موتور

ــ ترمینال متصل ؛ Acc سوئیچ اصلی موتور

ــ ترمینال اتصال بدنه‌ی ساعت (ــ).

ــ ترمینال (L) که جریان الکتریکی مورد نیاز لامپ روشنایی صفحه‌ی نمایشگر ساعت را تأمین می‌کند.

شکل ۹ــ۶

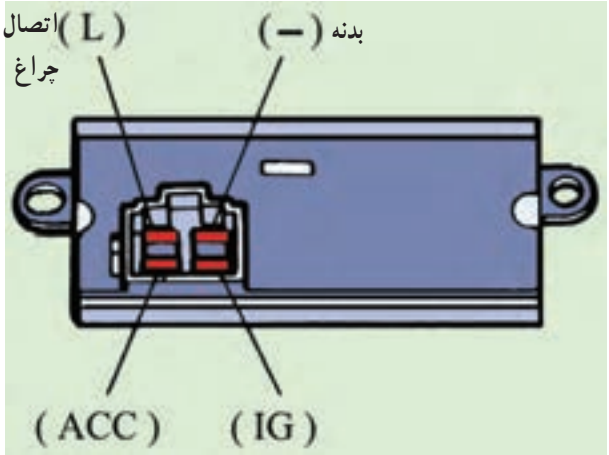

در شکل ۱۰ــ۶، ترمینال‌های ساعت دیجیتالی یک‌نوع خودرو نشان داده شده است.

شکل ۱۰ــ۶

ــ ترمینال منفی باتری را به وسیله‌ی سیم رابط به ترمینال منفی (ــ) ساعت متصل کنید.

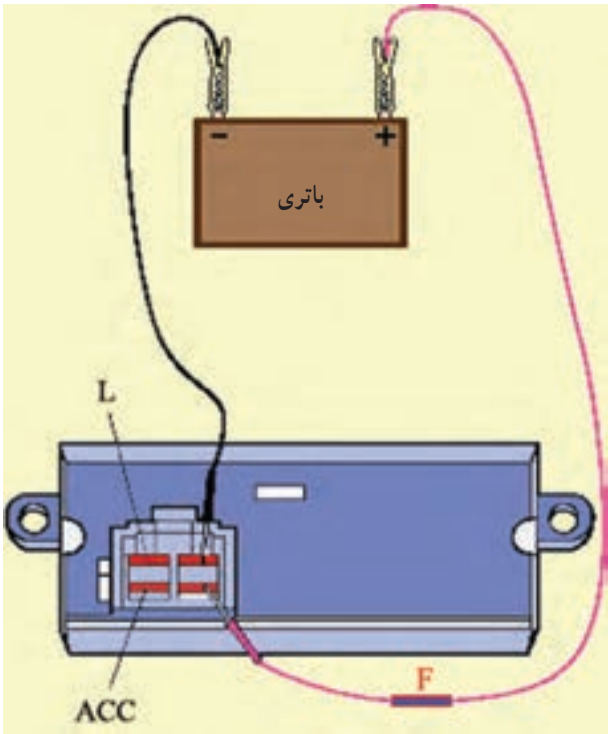

ــ به وسیله‌ی سیم رابط فیوزدار ولتاژ ۱۲ ولتی باتری را به ترمینال IG ساعت وصل کنید. در این وضعیت ساعت باید کار کند. در غیر این صورت، ساعت معیوب شده است. در شکل ۱۱ــ۶، نحوه‌ی آزمایش به صورت شماتیک نشان داده شده است.

شکل ۱۱ــ۶

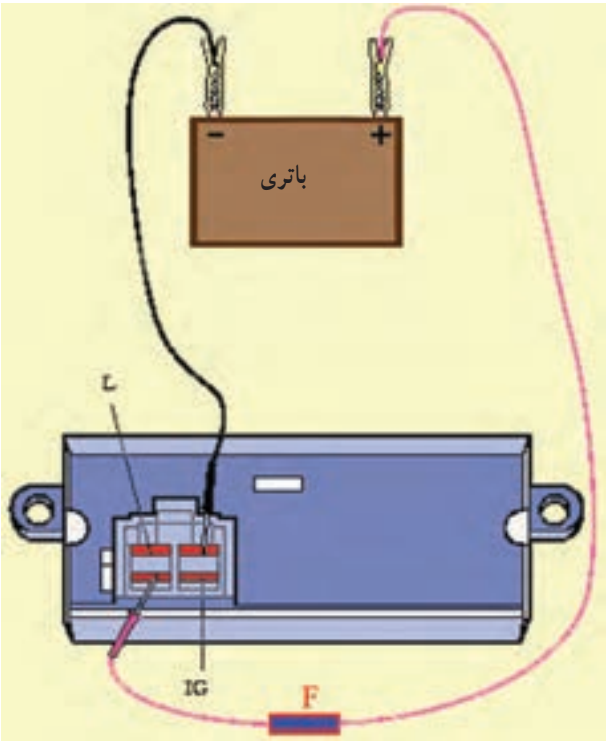

ــ سیم مثبت را از ترمینال IG جدا و به ترمینال ACC متصل کنید. در این حالت نیز کارکردن ساعت دلیل بر سالم بودن آن است. در شکل ۱۲ــ۶، نحوه‌ی آزمایش به صورت شماتیک نشان داده شده است.

شکل ۱۲ــ۶

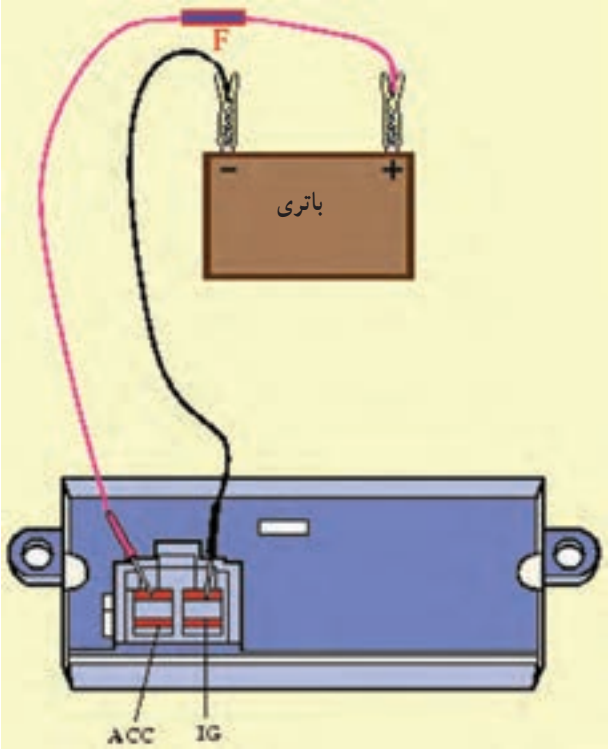

ــ سیم مثبت را از ترمینال ACC جدا و به ترمینال (L) لامپ صفحه‌ی ساعت متصل کنید. روشن شدن لامپ دلیل بر سالم بودن آن است. در شکل ۱۳ــ۶، نحوه‌ی اتصال باتری به ساعت خودرو و چگونگی آزمایش ساعت نشان داده شده است.

ــ مراحل بستن ساعت در روی قاب پانل جلوی راننده، عکس مراحل بازکردن آن است.

شکل ۱۳ــ۶

برای آزمایش سیم‌کشی مدار الکتریکی به ترتیب زیر عمل کنید :

ــ کائوچوی متصل به ساعت خودرو را جدا کنید.

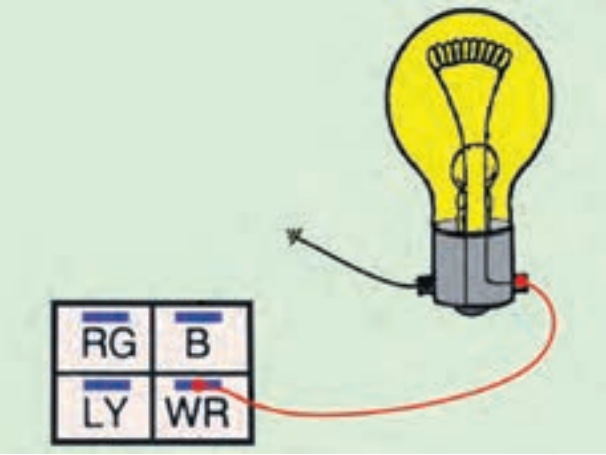

ــ با توجه به این که ترمینال متصل به سیم WR (سفید با راه قرمز) کائوچویی به وسیله سیم‌کشی خودرو به باتری متصل و دارای ولتاژ ثابت باتری است، یک‌سر سیم لامپ یا چراغ آزمایش را اتصال بدنه کنید و سیم دیگر را به ترمینال WR کائوچویی اتصال دهید. روشن‌شدن لامپ یا چراغ آزمایش نشان دهنده‌ی سالم بودن سیم‌کشی مدار (سیم WR) و خاموش ماندن لامپ یا چراغ آزمایش دلیل داشتن قطعی در سیم است. در شکل شماتیک ۱۴ــ۶، نحوه‌ی آزمایش با لامپ دیده می‌شود.

شکل ۱۴ــ۶ــ آزمایش سالم بودن سیم WR کائوچویی

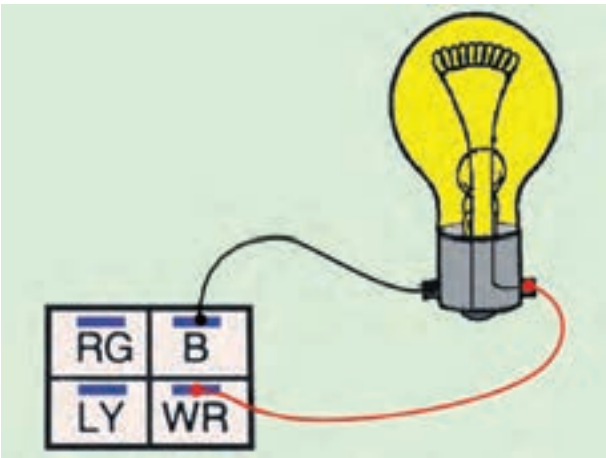

ــ ترمینال متصل به سیم B (سیاه) کائوچویی از طریق دسته سیم اتصال بدنه می‌شود. برای آزمایش سالم‌بودن آن یک‌سر سیم لامپ یا چراغ آزمایش را به ترمینال سیم B کائوچویی متصل کنید و سیم دیگر لامپ آزمایش و یک چراغ آزمایش را به ترمینال WR (سفید با راه قرمز) کائوچی وصل نمایید. روشن‌شدن چراغ یا لامپ آزمایش دلیل سالم‌بودن سیم اتصال بدنه و خاموش بودن چراغ نشان‌دهنده‌ی قطع بودن سیم B کائوچویی است. در شکل شماتیک ۱۵ــ۶، نحوه‌ی آزمایش سیم اتصال بدنه‌ی ساعت خودرو با استفاده از لامپ آزمایش نشان داده شده است.

شکل۱۵ــ۶ــ آزمایش سالم‌بودن سیم اتصال بدنه

ــ با توجه به این که ترمینال متصل به سیم Ly (آبی با راه زرد) کائوچویی به ترمینال Acc سوئیچ جرقه (سوئیچ اصلی موتور) متصل است، برای آزمایش سالم‌بودن آن، ابتدا یکی از سیم‌های لامپ و یا چراغ آزمایش را اتصال بدنه کنید. سپس سیم دیگر لامپ یا چراغ آزمایش را به ترمینال Ly کائوچویی وصل نمایید.

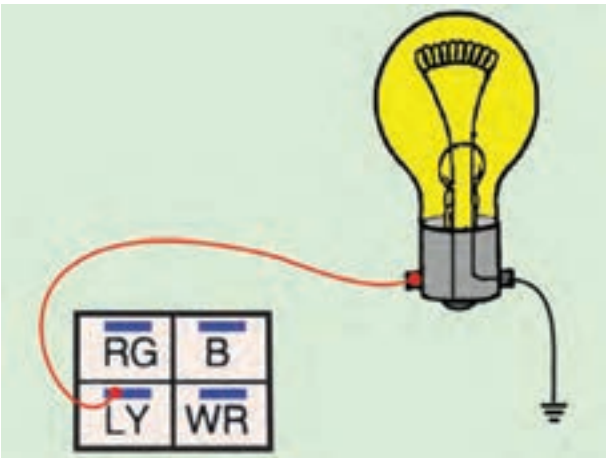

ــ سوئیچ جرقه را در وضعیت ACC قرار دهید و لامپ یا چراغ آزمایش را مشاهده کنید. روشن‌شدن لامپ نشان‌دهنده‌ی سالم بودن سیم Ly و خاموش بودن لامپ دلیل قطع بودن سیم Ly است : در شکل شماتیک ۱۶ــ۶، نحوه‌ی آزمایش دیده می‌شود.

شکل ۱۶ــ۶ــ آزمایش سالم‌بودن سیم Ly کائوچویی

۴ــ۶ــ دستورالعمل سیم‌کشی مدار ساعت الکتریکی خودرو

زمان : ۱/۵ ساعت

وسایل لازم:

ــ سیم و سر سیم عایق‌دار
ــ فیوز
ــ سیم لخت‌کن
ــ سیم‌چین
ــ انبردست
ــ ساعت
ــ سوئیچ جرقه (سوییچ اصلی)
ــ سوئیچ چراغ‌های روشنایی یا دسته‌ی چراغ
ــ باتری
ــ تابلوی برق

برای سیم‌کشی ساعت خودرو، به ترتیب زیر اقدام کنید :

ــ با توجه به رنگ سیم‌ها، قطعه سیم‌های مورد نیاز را آماده و سر سیم‌های مناسب را به سیم‌ها متصل کنید.

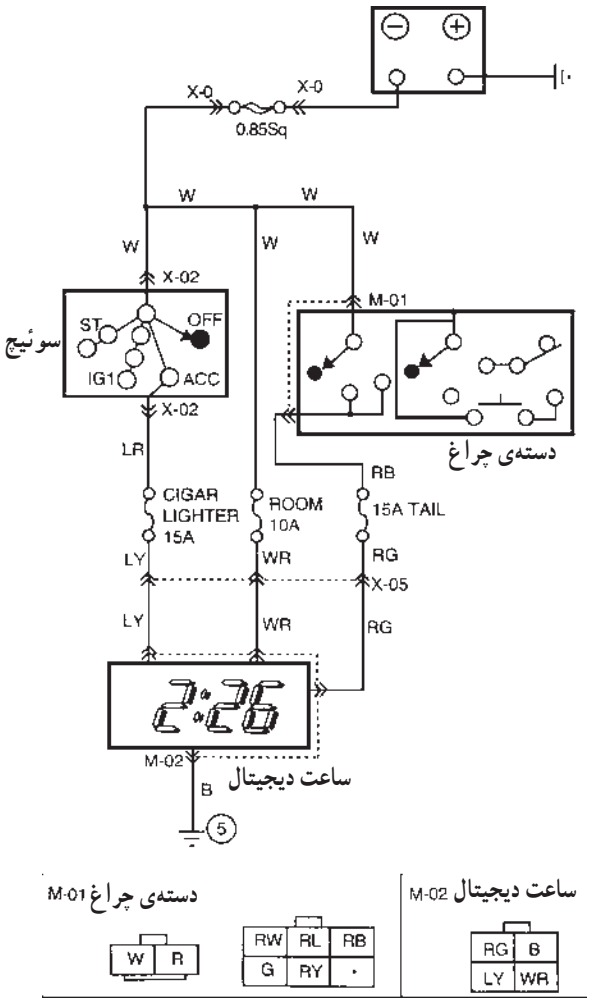

ــ با استفاده از مدار الکتریکی شکل ۱۷ــ۶ سیم‌کشی ساعت را اجرا کنید.

ــ با قرار دادن باتری در مدار، صحت سیم‌کشی را مشاهده کنید.

شکل ۱۷ــ۶

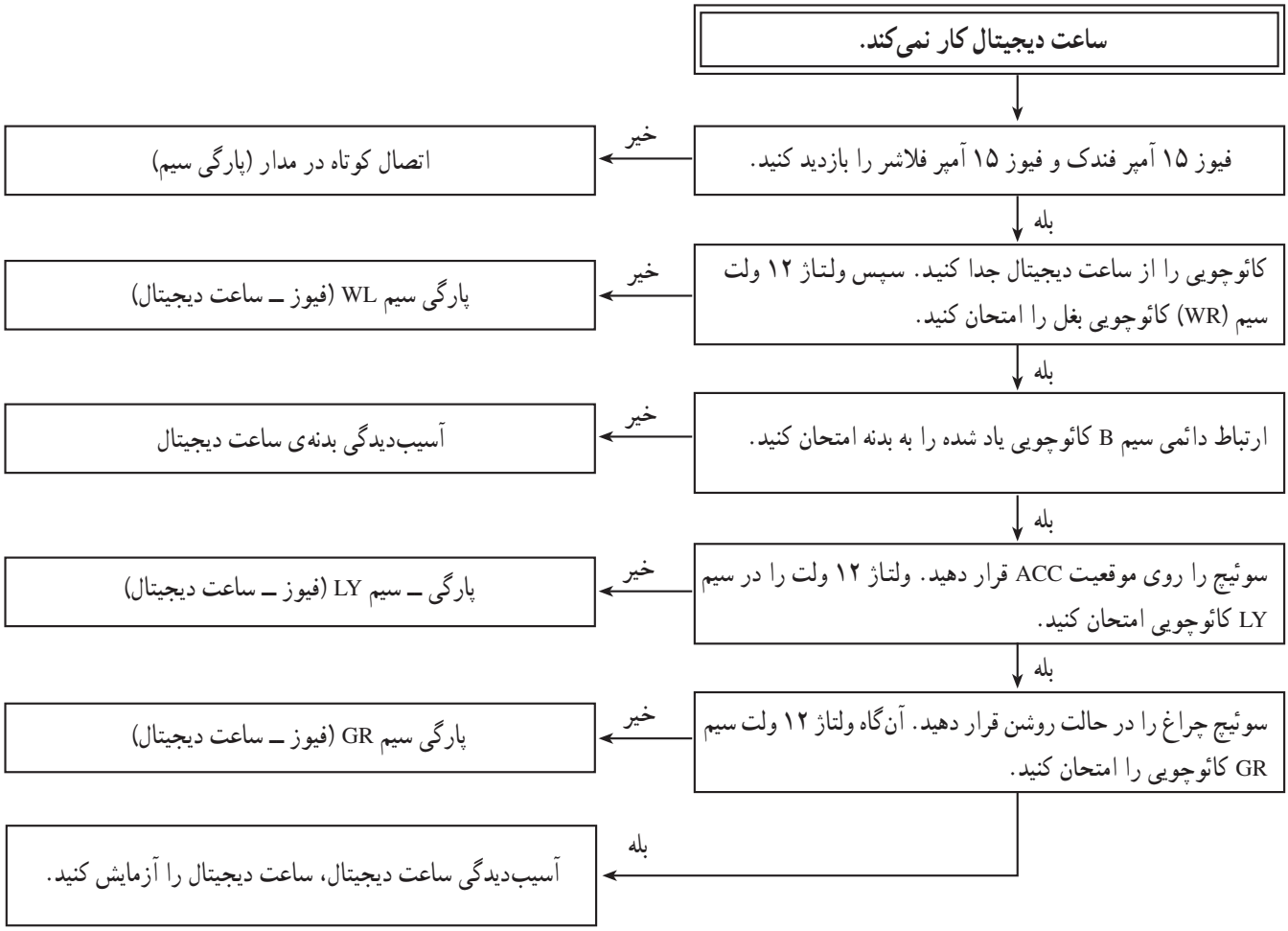

در جدول ۱ــ۶ ترتیب عیب‌یابی از مدار ساعت دیجیتالی نشان داده شده است.

جدول ۱ــ۶

آزمون پایانی (۶)

۱ــ به چه منظوری در خودروها ساعت نصب می‌شود؟

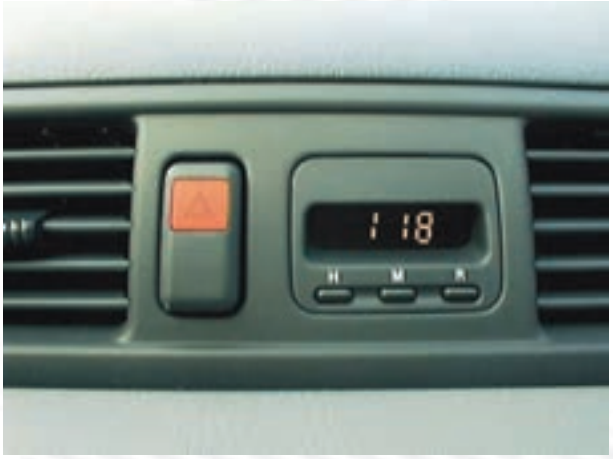

۲ــ شکل، چه نوع ساعت خودرو را نشان می‌دهد؟ نحوه‌ی تنظیم ساعت را توضیح دهید.

۳ــ جریان مصرفی ساعت الکتریکی خودرو چگونه تأمین می‌شود؟

۴ــ مدار الکتریکی ساعت خودرو را توضیح دهید.

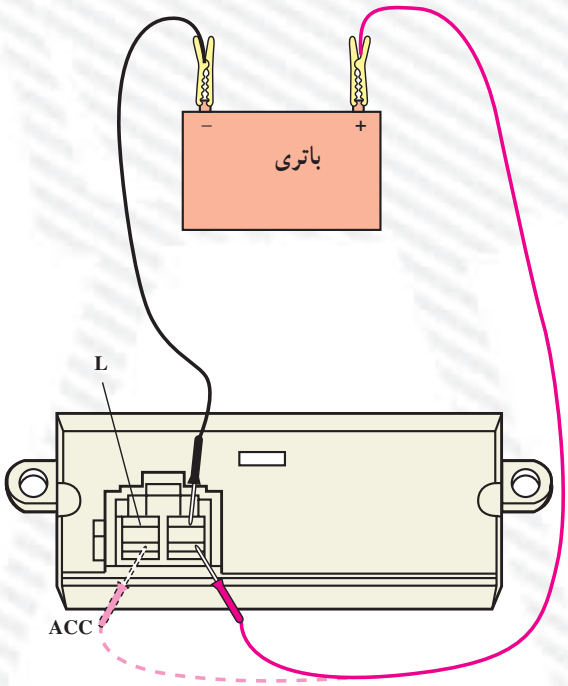

۵ــ در شکل زیر چه آزمایشی اجرا می‌شود؟ نحوه‌ی آزمایش و نتیجه‌ی آن را توضیح دهید.

واحد کار هفتم

توانایی پیاده و نصب و سیم‌کشی بوق خودروها

هدف کلی

پیاده و سوارکردن، سیم‌کشی، عیب‌یابی و رفع عیب مدار بوق

هدف‌های رفتاری: از فراگیرنده انتظار می‌رود پس از آموزش این واحد کار بتواند :

۱ــ طرز کار بوق خودرو را توضیح دهد ؛
۲ــ انواع و کاربرد بوق را توضیح دهد ؛
۳ــ مدار الکتریکی بوق خودرو را از روی نقشه‌ی مدار توضیح دهد ؛
۴ــ بوق را از روی خودرو پیاده و سوار کند ؛
۵ــ مدار الکتریکی بوق را عیب‌یابی و تعمیر کند ؛
۶ــ مدار الکتریکی بوق را سیم‌کشی کند.
۷ــ رله‌ی بوق را توضیح دهد.
۸ــ رله‌ی بوق را آزمایش و عیب‌یابی کند.

ساعات آموزش		
نظری	عملی	جمع
۱	۳	۴

پیش‌آزمون (۷)

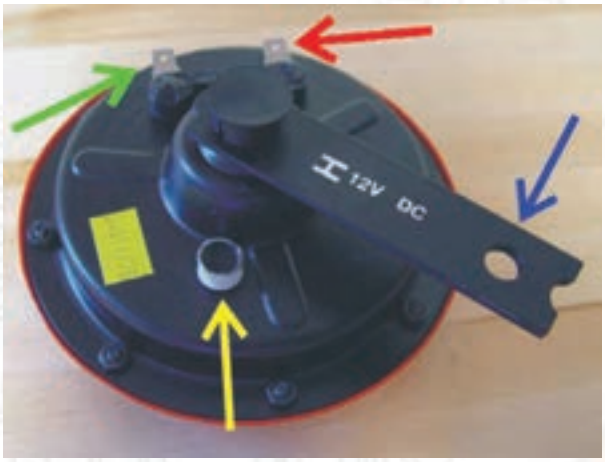

۱ــ فلش‌های رسم شده در شکل چه قسمت‌هایی از بوق را نشان می‌دهند.

۲ــ آن‌چه را که در ارتباط با نحوه‌ی تولید صدا در بوق‌ها می‌دانید، توضیح دهید.

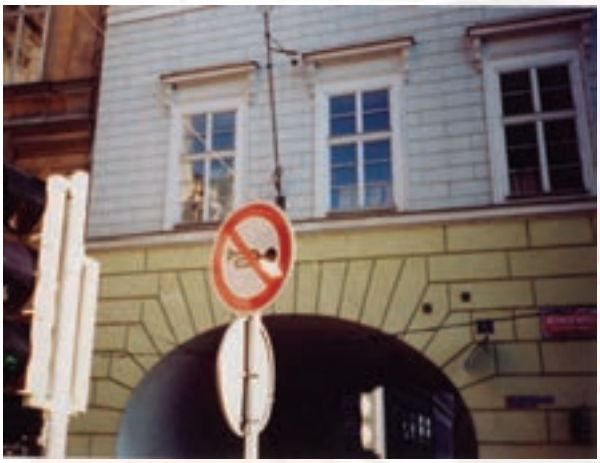

۳ــ انواع بوق‌هایی را که می‌شناسید نام ببرید.

۴ــ از شکل، آن‌چه را که دریافت می‌کنید توضیح دهید.

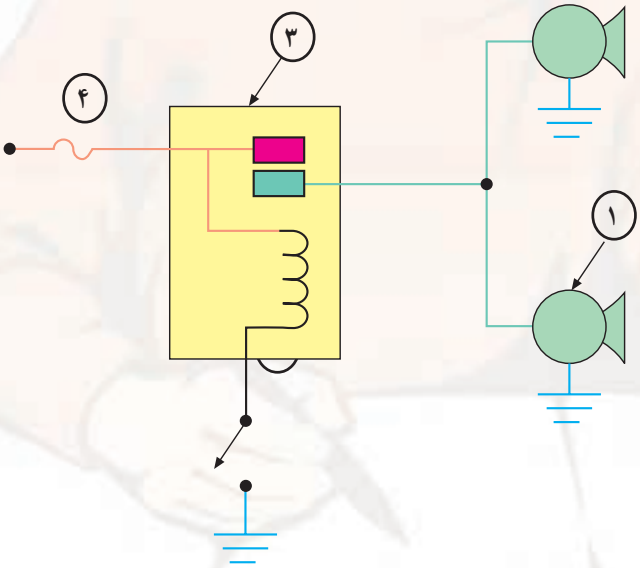

۵ــ نام قطعه‌های مشخص شده در شکل را بنویسید.

۱ــ ؟

۲ــ ؟

۳ــ ؟

۴ــ ؟

۱ــ۷ــ بوق

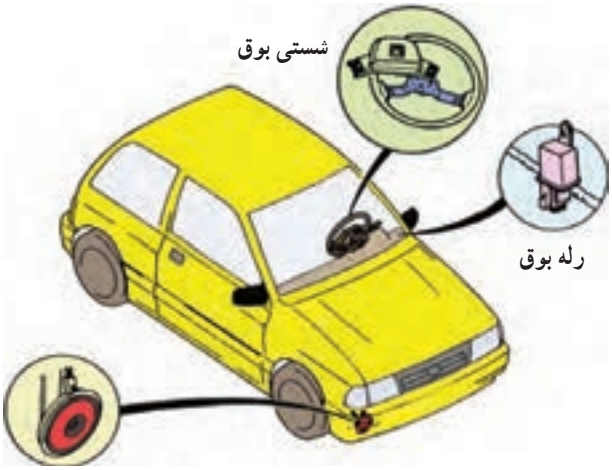

بوق[1] یکی از سیستم‌های هشداردهنده‌ی مورد استفاده در خودروهاست. با استفاده از بوق، شرایط خاص و موقعیت‌های اضطراری خودرو، جهت اطلاع سایرین، اعلام می‌گردد. بوق وسیله‌ی اِخبار است و به‌کارگیری و استفاده‌ی صحیح و به موقع از آن می‌تواند از تصادفات و حوادث جلوگیری نماید. سیستم هشدار صوتی خودرو معمولاً شاملِ بوق، به‌عنوان منبع تولید صدا، و شستی بوق به‌عنوان سوییچ قطع و وصل مدار الکتریکی با رله یا آفتامات است (شکل ۱ــ۷).

شکل ۱ــ۷

۲ــ۷ــ انواع بوق و کاربرد آن‌ها

بوق‌ها از نظر شکل، ساختمان، فرکانس صدای تولید شده، مکانیزم تولید صدا و... در انواع مختلفی ساخته می‌شوند.

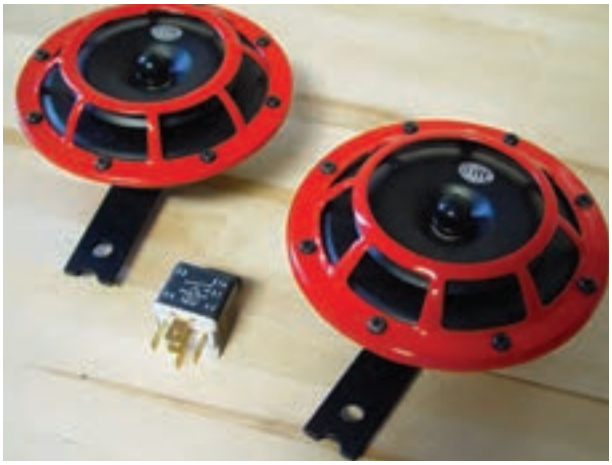

بوق‌های مورد استفاده در خودروها، از نظر مکانیزم تولید صوت، به دو نوع محرک الکتریکی و محرک بادی تقسیم می‌شود. نوع محرک الکتریکی آن در سواری‌ها کاربرد دارد (شکل ۲ــ۷) و از بوق‌های محرک بادی در خودروهای سنگینی، مانند کامیون‌ها و سایر خودروهای جاده‌ای استفاده می‌شود. در بوق‌های بادی هوای مورد نیاز برای به‌کار انداختن بوق و تولید صدا در آن، به وسیله‌ی کمپرسور هوای خودرو تأمین می‌شود.

شکل ۲ــ۷ــ یک نوع بوق ارتعاشی

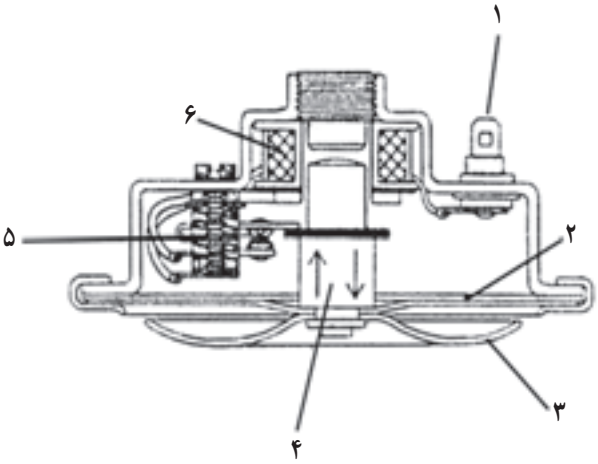

در نوعی از بوق‌های محرک الکتریکی، تحریک صفحه‌ی صداساز (صفحه‌ی ارتعاشی) از طریق قطع و وصل الکترومغناطیسی صورت می‌گیرد. در شکل ۳ــ۷ اجزای ساختمان بوق ارتعاشی نشان داده شده است. جریان الکتریکی از طریق شستی بوق و ترمینال‌های ورودی (۱) به سیم‌پیچ بوبین (۶) وارد و از طریق پلاتین‌ها (۵) اتصال بدنه می‌شود (برقراری مدار الکتریکی بوق). در اثر عبور جریان الکتریکی و ایجاد حوزه‌ی مغناطیسی در بوبین، پلانجر (۴) صفحه‌ی ارتعاشی یا صفحه‌ی

شکل ۳ــ۷ــ شکل شماتیک ساختمان بوق ارتعاشی

۱ــ Horn

صداساز (۲) را به سمت داخل حرکت می‌دهد. حرکت پلانجر باعث باز شدن دهانه‌ی پلاتین‌ها (شکل ۴ــ۷) و قطع جریان الکتریکی به بوبین می‌شود. در این حالت میدان مغناطیسی بوبین از بین می‌رود و پلانجر توسط دیافراگم (۲) به محل اوّلیه‌ی خود برمی‌گردد. با این عمل پلاتین‌ها به هم متصل (شکل ۵ــ۷) و مجدداً (با برقراری مدار الکتریکی و ایجاد حوزه‌ی مغناطیسی در بوبین) صفحه‌ی ارتعاشی به سمت داخل کشیده می‌شود. این عمل تا زمانی که شستی بوق فشرده می‌شود، چندین بار در ثانیه اتفاق می‌افتد، که حاصل آن ارتعاش صفحه‌ی صداساز و تولید صوت است.

فرکانس مناسب تولید صوت در بوق بین ۱/۸ الی ۳/۵ کیلوهرتز است. استفاده‌ی بی‌مورد از بوق، در شرایط عادی و نیز در مکان‌هایی که به وسیله‌ی علائم راهنمایی و رانندگی مشخص شده، ممنوع است.

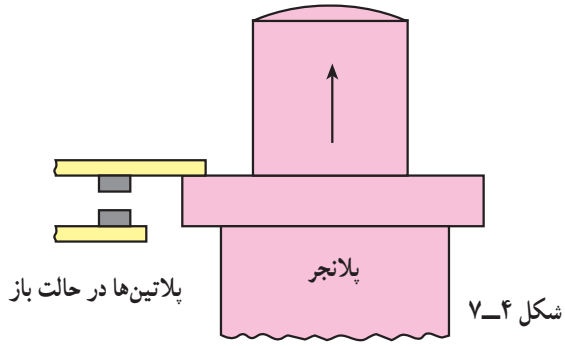

شکل ۴ــ۷

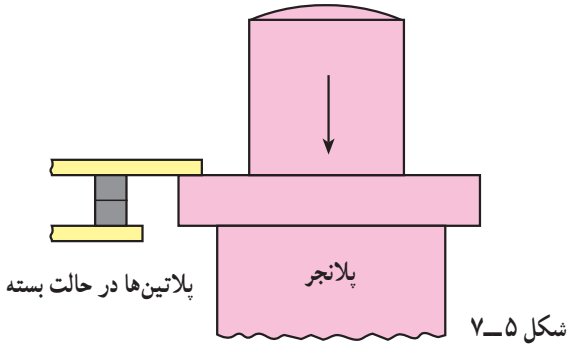

شکل ۵ــ۷

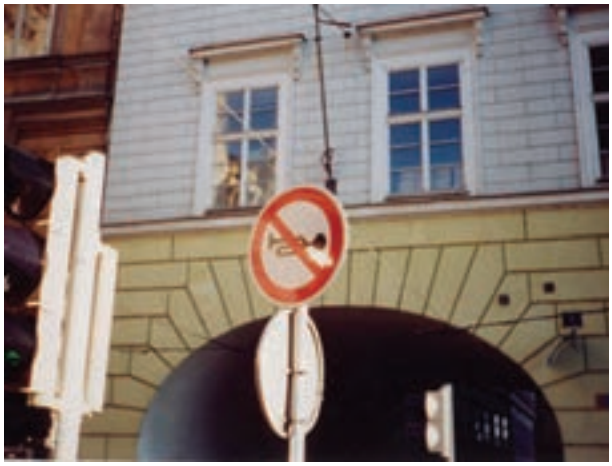

در شکل ۶ــ۷، دستور ممنوعیت استفاده از بوق به وسیله‌ی تابلو نشان داده شده است. گفتنی است علائم تصویری راهنمایی و رانندگی حالت بین‌المللی دارد و در تمامی کشورها معنی و مفهوم واحدی را القا می‌کنند.

شکل ۶ــ۷

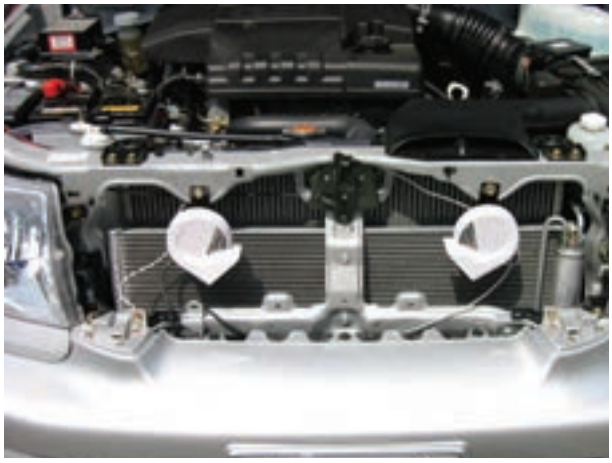

بوق‌های ارتعاشی را به‌صورت تکی و یا دوتایی در قسمت جلوی خودرو نصب می‌کنند. برای تعیین محل نصب بوق، امکان بهره‌مندی از حداکثر انعکاس صدای تولید شده مورد توجه است.. در شکل ۷ــ۷، محل نصب بوق در یک نوع خودروی سواری نشان داده شده است.

شکل ۷ــ۷

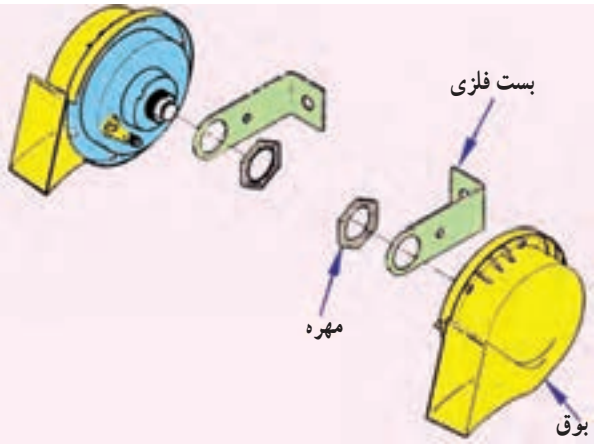

برای ثابت نگه‌داشتن و اتصال بوق به بدنه‌ی خودرو از بست فلزی استفاده می‌شود. در بوق‌هایی که دارای یک ترمینال برای اتصال جریان الکتریکی‌اند، بست فلزی نگه‌دارنده‌ی بوق وظیفه‌ی اتصال بدنه‌ی بوق را نیز برعهده دارد. یک‌سرِ بست فلزی به بوق و سر دیگر آن در محل موردنظر، به‌بدنه‌ی خودرو (به وسیله‌ی پیچ یا مهره) بسته می‌شود. در شکل شماتیک ۸ ــ۷، اجزای بوق یک نوع خودرو نشان داده شده است.

شکل ۸ ــ۷

زمانی که بستِ فلزی بوق مناسب محل اتصال نباشد، برای ایجاد تغییر و فرم دادن به آن (با توجه به موقعیت محل اتصال بوق در روی بدنه‌ی خودرو)، می‌توان با قرار دادن بست در بین فک‌های گیره‌ی کارگاهی و وارد نمودن ضربه‌های مناسب به وسیله‌ی چکش پلاستیکی، فرم و تغییر زاویه‌ی لازم را در بست فلزی ایجاد نمود.

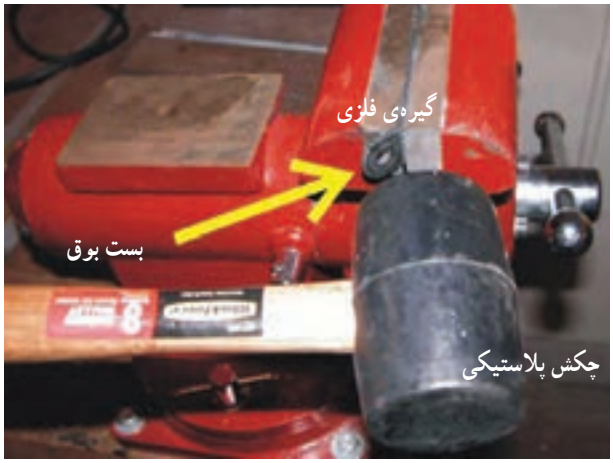

در شکل ۹ــ۷، نحوی فرم‌دادن بست فلزی نگه‌دارنده‌ی بوق دیده می‌شود.

شکل ۹ ــ۷

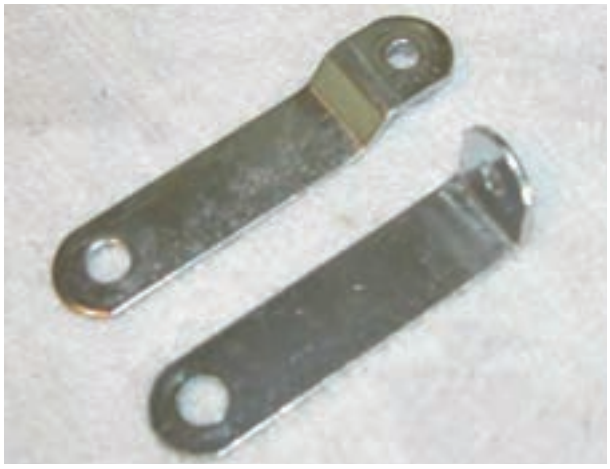

در شکل ۱۰ــ۷، دو نمونه از تغییرات ایجاد شده در بست‌های فلزی نگهدارنده‌ی بوق در روی خودرو نشان داده شده است.

شکل ۱۰ ــ۷

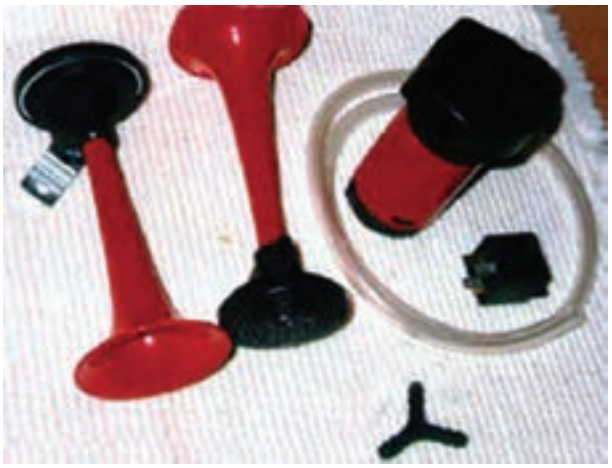

نوع دیگری از بوق‌های مورد استفاده در خودروهای سواری بوق‌های بادی هستند، که به وسیله‌ی عبور جریان هوای تحت فشار از شیپوره‌ی بوق، تولید صوت می‌کنند. در مدار این بوق‌ها پمپ باد الکتریکی قرار دارد. پمپ باد هوای موجود را تحت فشار قرار می‌دهد و توسط لوله یا شیلنگ پلاستیکی به شیپوره‌ی بوق ارسال می‌کند. در شکل ۱۱ــ۷، مجموعه‌ی بوق بادی با پمپ الکتریکی (شامل شیپوره‌ی بوق، پمپ باد الکتریکی، شیلنگ و واسطه‌ی سه‌راهی و آفتامات) نشان داده شده است.

شکل ۱۱ــ۷ــ مجموعه‌ی بوق بادی

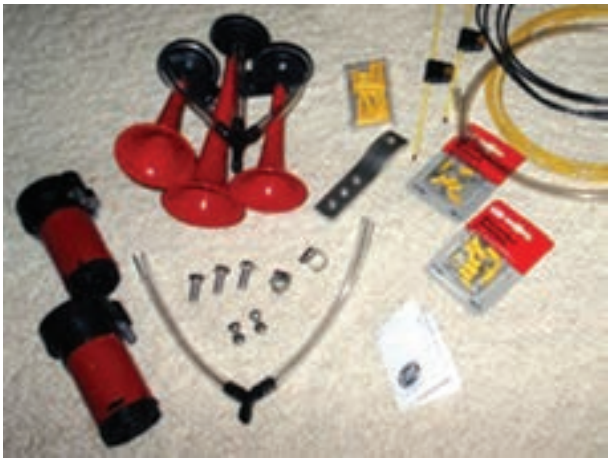

این نوع بوق‌ها را می‌توان به‌صورت تک شیپوری، دو شیپوری یا سه شیپوری در روی خودرو نصب نمود. اگر شیپوره‌ی بوق یک واحدی باشد، پمپ الکتریکی باد به‌وسیله‌ی شیلنگ پلاستیکی به شیپوره متصل می‌شود. در صورتی که تعداد شیپوره‌های بوق یک جفت یا سه عدد باشد، به‌وسیله‌ی واسطه‌ی (رابط) پلاستیکی سه‌راهی یا چهار راهی، لوله‌ی خروجی پمپ باد به شیپوره‌ها متصل می‌شود. برای بوق‌های یک یا دو شیپوره، یک عدد پمپ باد الکتریکی و برای بوق‌های سه شیپوره دو عدد پمپ درنظر گرفته می‌شود (شکل ۱۲ــ۱۱).

شکل ۱۲ــ۷

۳ــ۷ــ رله یا آفتامات بوق

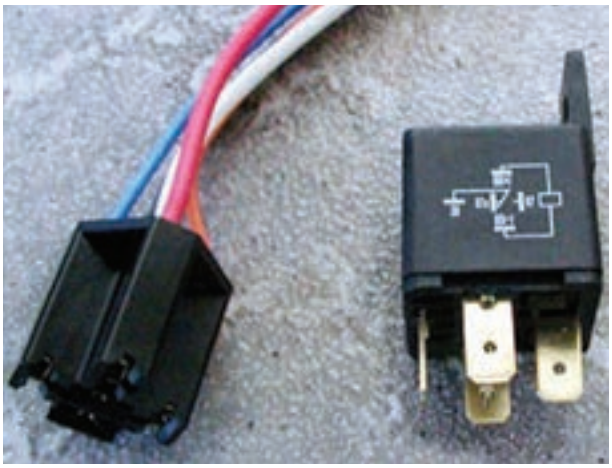

به‌دلیل این‌که بوق جریان الکتریکی زیادی را مصرف می‌کند، در خودروهایی که دو عدد بوق دارند، برای تقویت مدار از رله[1] یا آفتامات استفاده می‌شود. رله‌ی بوق دارای سیم‌پیچ (بوبین) و دو عدد پلاتین است که به‌ترتیب زیر در مدار الکتریکی بوق قرار می‌گیرد. پایه‌ی متصل به سیم‌پیچ بوبین به شستی بوق و سر دیگر سیم‌پیچ به جریان مثبت باتری، پایه‌ی متصل به پلاتین رله به بوق و پایه‌ی متصل به پلاتین دیگر رله به جریان الکتریکی باتری وصل می‌شود در شکل ۱۳ــ۷، یک نوع رله‌ی استفاده شده در مدار الکتریکی بوق خودرو دیده می‌شود.

شکل ۱۳ــ۷ــ یک نوع رله یا آفتامات بوق

۱ــ Relay

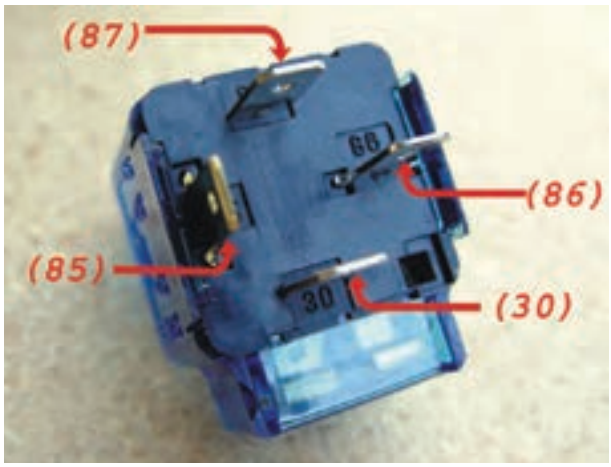

در بعضی از رله‌های بوق پایه‌های رله با حروف S، B و H علامت‌گذاری می‌شوند. از پایه‌ی (S) برای اتصال به شستی بوق، از پایه‌ی (B) برای اتصال به سیم مثبت باتری و از پایه‌ی (H) برای اتصال به بوق استفاده می‌شود. در تعداد دیگری از رله‌ها (شکل ۱۴ــ۷) پایه‌های رله با اعداد ۸۵ (اتصال بدنه)، ۳۰ یا ۵۱ (اتصال مثبت باتری)، ۸۶ (اتصال شستی بوق)، ۸۷ (اتصال بوق) نشان داده می‌شوند.

شکل ۱۴ــ۷ــ نام‌گذاری پایه‌های یک نوع رله بوق

۴ــ۷ــ شستی بوق

شستی بوق[1] یک سوییچ قطع و وصل فشاری است که با فشردن دست بر روی آن مدار الکتریکی بوق فعال می‌شود و با برداشتن دست به حالت اول بازمی‌گردد.

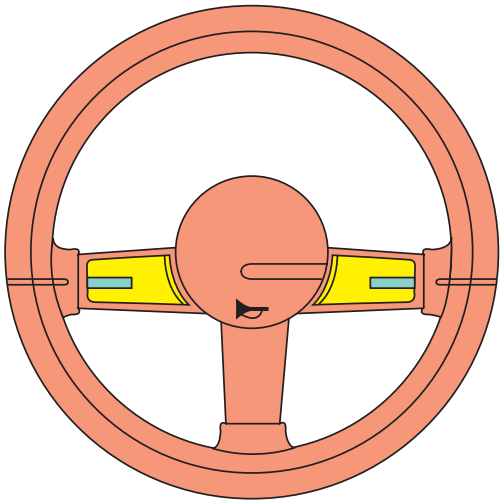

محل نصب شستی بوق را به‌گونه‌ای انتخاب می‌کنند که به‌راحتی قابل دسترسی باشد و راننده‌ی خودرو بتواند در شرایط اضطراری به سهولت از آن استفاده نماید. در بعضی از خودروها شستی بوق روی دسته‌ی راهنما و در بسیاری روی فلکه‌ی فرمان تعبیه شده است (شکل ۱۵ــ۷).

شکل ۱۵ــ۷

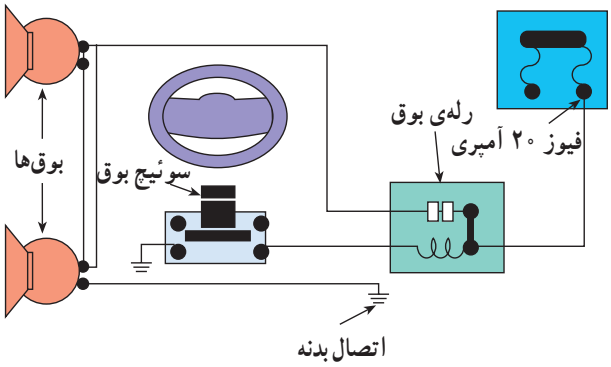

در شکل ۱۶ــ۷، نحوه‌ی اتصال سوییچ بوق (شستی بوق) روی فرمان خودرو در مدار الکتریکی بوق نشان داده شده است. یک عدد فیوز ۲۰ آمپری مدار بوق را حفاظت می‌کند.

شکل ۱۶ــ۷

۱ــ Horn Switch

۵ــ۷ــ نقشه‌ی مدار الکتریکی بوق

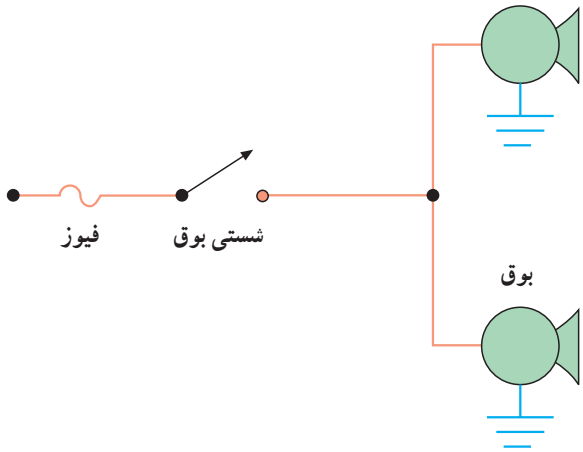

در طراحی مدار الکتریکی سیستم هشدار صوتی خودرو، فرکانس صوت تولید شده و مقدار جریان مصرفی بوق‌ها مورد توجه است. در خودروهایی که مقدار شدت جریان مصرفی بوق‌ها کم باشد، در مدار الکتریکی آن‌ها از رله یا آفتامات استفاده نمی‌شود. شکل ۱۷ــ۷، مدار شماتیک این نوع بوق‌ها را نشان می‌دهد.

شکل ۱۷ــ۷

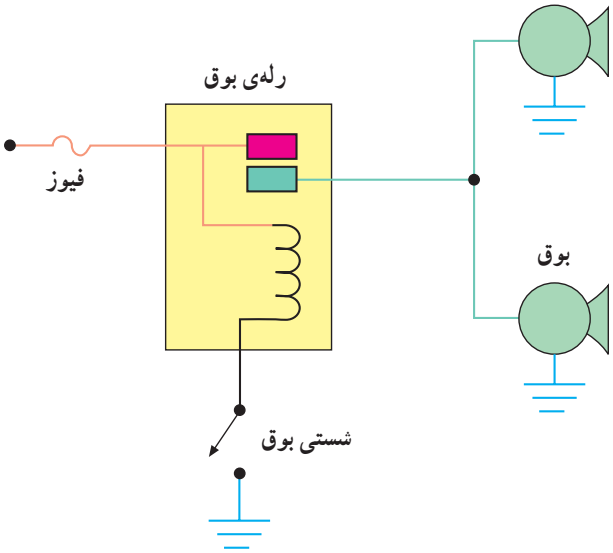

هرگاه، در خودرو از بوق‌های قوی با فرکانس صوتی بالا استفاده شود به دلیل افزایش مقدار شدت جریان مصرفی بوق‌ها، از رله یا آفتامات، به عنوان تقویت‌کننده در مدار الکتریکی بوق، استفاده می‌شود. شکل ۱۸ــ۷، شکل شماتیک مدار الکتریکی بوق با رله را نشان می‌دهد.

شکل ۱۸ــ۷

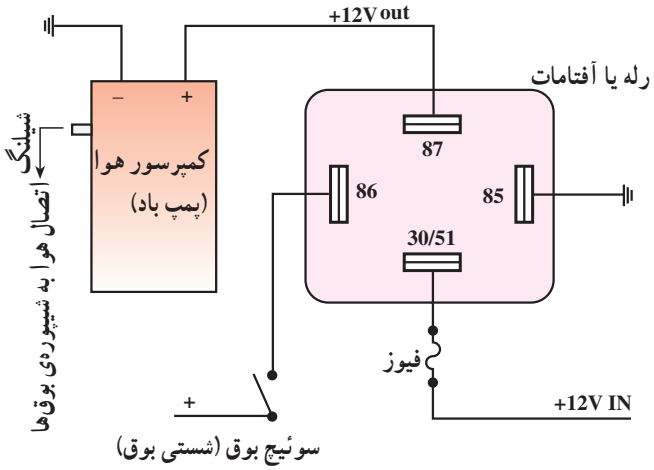

پمپ الکتریکی بوق‌های بادی دارای دو ترمینال مثبت و منفی است که جریان مصرفی خود را در مدار الکتریکی سیستم هشدار صوتی (بوق) خودرو از طریق رله (آفتامات) تأمین می‌کند. در شکل ۱۹ــ۷ شکل شماتیک مدار الکتریکی بوق بادی نشان داده شده است.

شکل ۱۹ــ۷

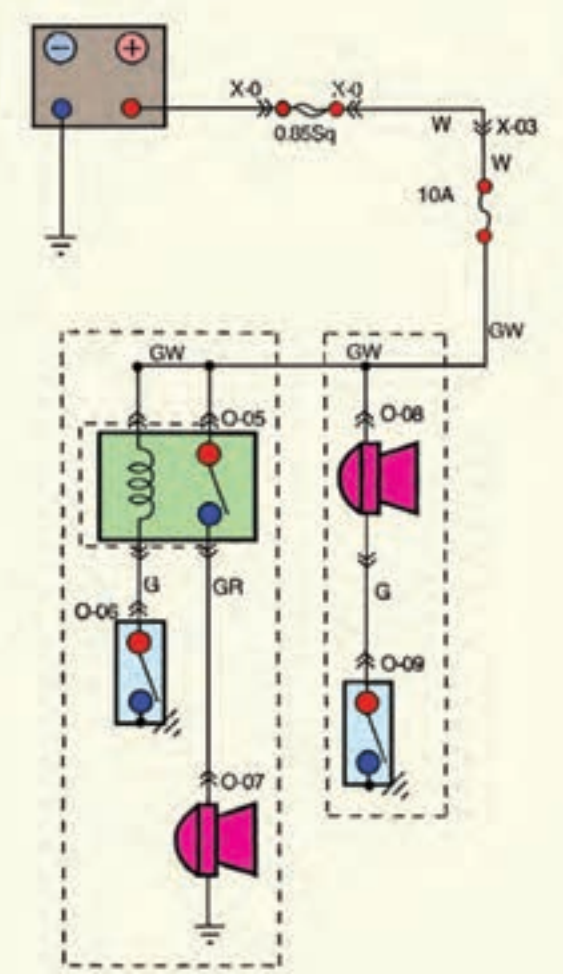

نقشه‌ی مدار الکتریکی بوق ارتعاشی یک نوع خودرو در دو حالت رله‌دار و بدون رله (آفتامات) در شکل ۲۰ـ۷ دیده می‌شود. در این نقشه‌ی مدار الکتریکی : رله‌ی بوق با شماره‌ی 05، شستی بوق با شماره‌های 06 و 09 و بوق با شماره‌های 07 و 08 مشخص شده است. سیم‌های استفاده شده در سیم‌کشی به رنگ‌های سفید (W)، سبز با راه سفید (GW)، سبز با راه قرمز (GR)، سبز (G) قرمز با راه سفید (RW) است. یک عدد فیوز ۱۰ آمپری مدار را حفاظت می‌کند.

شکل ۲۰ـ۷

۶ـ۷ـ دستورالعمل پیاده و سوار کردن و راه‌اندازی بوق

زمان : ۱ ساعت

وسایل لازم:

ـ جعبه‌ی ابزار

ـ خودرو

بوق به وسیله‌ی بست فلزی و پیچ و مهره به بدنه‌ی خودرو بسته می‌شود. برای پیاده کردن بوق به ترتیب زیر عمل کنید :

ـ کابل اتصال بدنه‌ی باتری را جدا کنید.

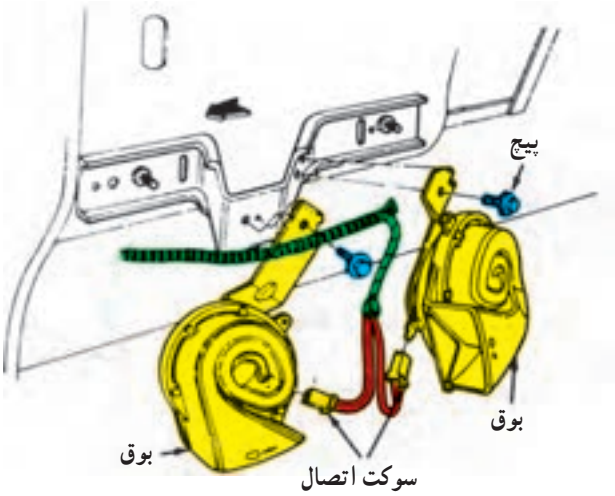

ـ سوکت اتصال الکتریکی بوق را جدا کنید (شکل ۲۱ـ۷).

شکل ۲۱ـ۷

ــ به وسیله‌ی آچار مناسب پیچ یا مهره‌ی نگه‌دارنده‌ی بست بوق را باز کنید و آن را از محل خود خارج سازید.

ــ سالم بودن بوق و اتصالات آن را بررسی کنید.

ــ در صورت نیاز، بوق‌های معیوب را با بوق نو تعویض کنید (مراحل نصب بوق عکس پیاده کردن آن است).

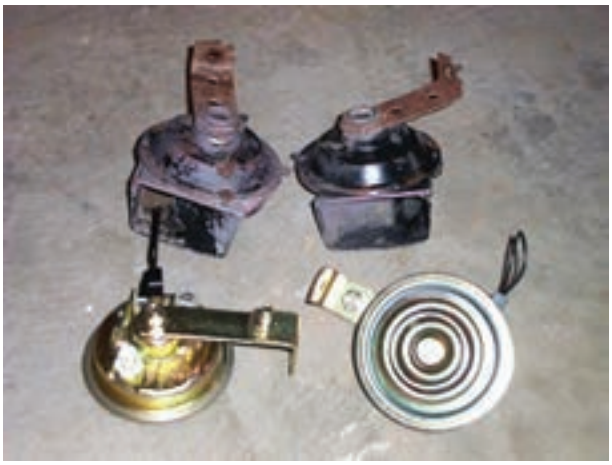

در شکل ۲۲ــ۷، تعویض بوق‌های نو با بوق‌های کهنه و معیوب نشان داده شده است.

شکل ۲۲ ــ ۷

۷ــ۷ــ اصول نصب بوق

برای نصب بوق شیپوری با پمپ باد الکتریکی به‌ترتیب زیر عمل کنید :

ــ خودروی موردنظر را در محل مناسبی در کارگاه پارک کنید (این کار توسط مربّی کارگاه اجرا می‌شود).

ــ درِ موتور را باز کنید (شکل ۲۳ــ۷).

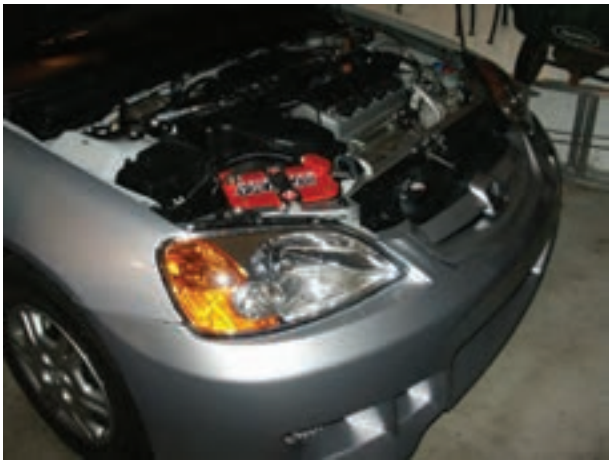

ــ کابلِ اتصال بدنه‌ی باتری را جدا کنید.

شکل ۲۳ ــ ۷

ــ سپر جلوی خودرو را باز کنید (شکل ۲۴ــ۷).

فضای لازم جهت نصب بوق‌ها را انتخاب و محل نصب پمپ و شیپوره‌ی بوق‌ها را علامت‌گذاری کنید.

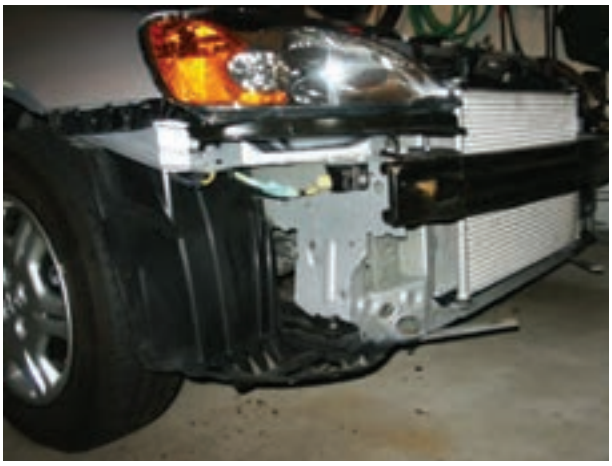

ــ محل علامت‌گذاری را با مته‌ی مناسب سوراخ کنید.

شکل ۲۴ ــ ۷

ــ به وسیله‌ی بست‌های فلزی شیپوره‌ها را به یکدیگر متصل کنید (شکل ۲۵ــ۷).

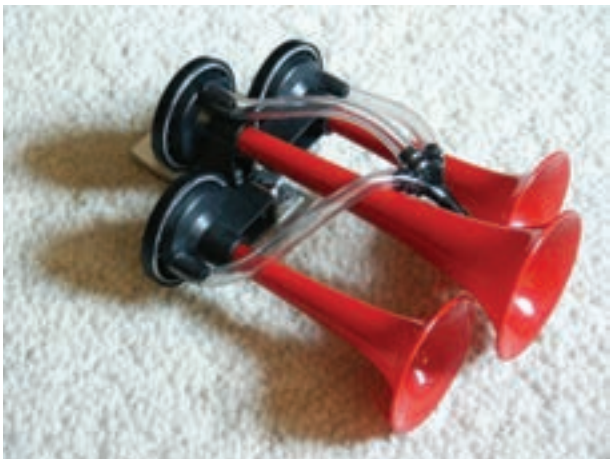

ــ یک سر شیلنگ‌ها را به شیپوره و سر دیگر آن‌ها را به واسطه‌ی چهارراهی متصل کنید.

شکل ۲۵ ــ ۷

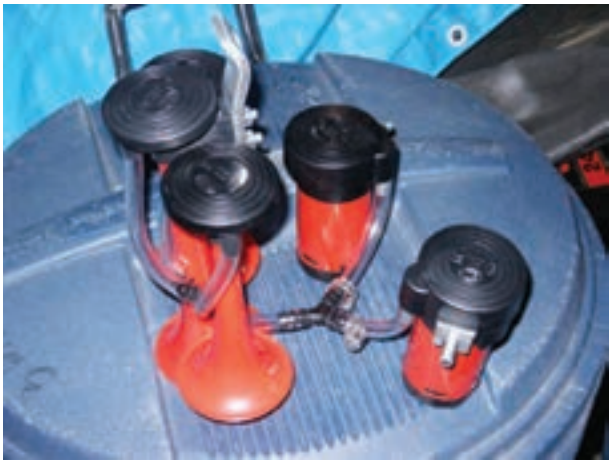

ــ قبل از نصب پمپ‌های هوا در روی خودرو، ابتدا برای اطمینان از قرار گرفتن صحیح و ارتباط مناسب شیپوره‌ها و پمپ‌های الکتریکی با یکدیگر، آن‌ها را مطابق شکل ۲۶ــ۷ به‌هم متصل کنید. یک عدد واسطه‌ی سه‌راهی، شیلنگ‌های متصل به لوله‌ی خروجی هوای پمپ‌ها را به واسطه‌ی چهارراهی (متصل به شیلنگ‌های شیپوره‌ها) وصل می‌کند.

شکل ۲۶ ــ ۷

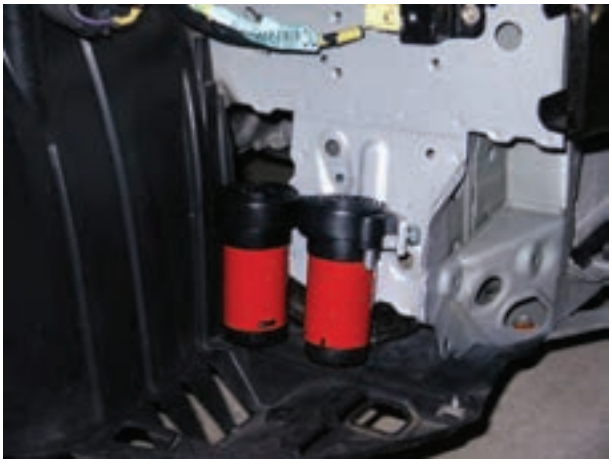

ــ پمپ‌های الکتریکی هواساز را به بدنه‌ی خودرو متصل کنید. برای این کار می‌توانید از بست‌های فلزی کمک بگیرید (شکل ۲۷ــ۷).

شکل ۲۷ ــ ۷

ــ مجموعه‌ی شیپوره‌ها را در محل تعیین شده نصب کنید (شکل ۲۸ــ۷).

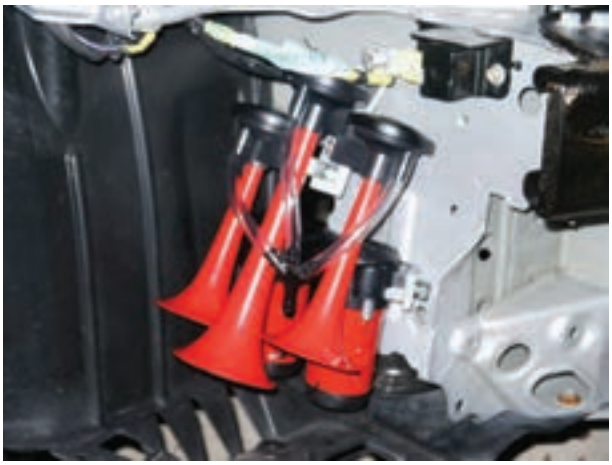

ــ پس از نصب شیپوره‌ها، کلاف سیم‌های موجود در محل را از نظر اتصال بدنه‌ی احتمالی و... بررسی و در صورت نیاز عایق‌بندی و رفع عیب کنید.

شکل ۲۸ــ۷

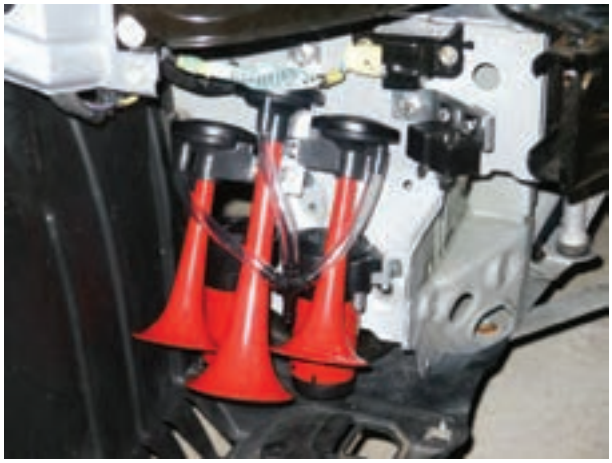

ــ دو عدد رله‌ی (آفتامات) بوق را، در محل از پیش تعیین شده، به وسیله‌ی بست فلزی به بدنه‌ی خودرو متصل کنید (شکل ۲۹ــ۷).

ــ سیم‌های مورد نیاز را، با توجه به رنگ عایق آن‌ها در اندازه‌های لازم، آماده کنید.

ــ سیم‌های مناسب را انتخاب و به سرِ سیم‌ها متصل کنید.

ــ محل اتصال سیم‌ها و سر سیم‌ها را لحیم‌کاری و سپس عایق‌بندی کنید.

شکل ۲۹ــ۷

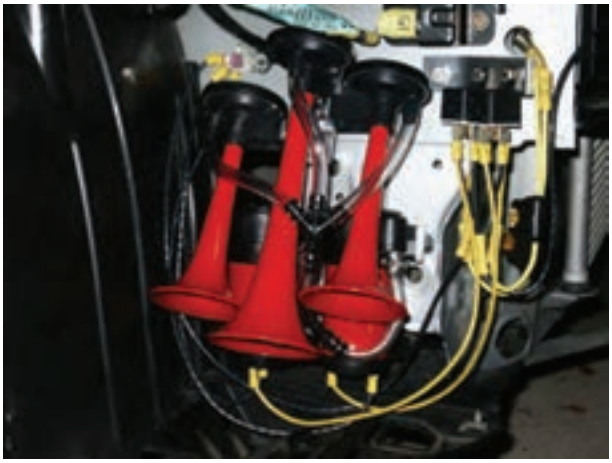

ــ اتصال شیلنگ‌های شیپوره‌ها را با پمپ‌های الکتریکی برقرار کنید (شکل ۳۰ــ۷).

ــ ترمینال ۸۷ هرکدام از رله‌ها را، به وسیله‌ی سیم‌های آماده شده به ترمینال مثبت پمپ‌های الکتریکی متصل کنید.

ــ ترمینال منفی هرکدام از پمپ‌های الکتریکی را اتصال بدنه کنید.

ــ ترمینال ۸۵ هرکدام از رله‌ها (آفتامات) را اتصال بدنه کنید.

ــ ترمینال ۸۶ رله‌ها را به شستی بوق وصل کنید.

شکل ۳۰ــ۷

ــ فیوز مربوط به مدار بوق را در جعبه فیوز کنترل کنید. اگر فیوز مدار ۱۰ آمپری باشد آن‌را با فیوز ۱۵ آمپری تعویض کنید.

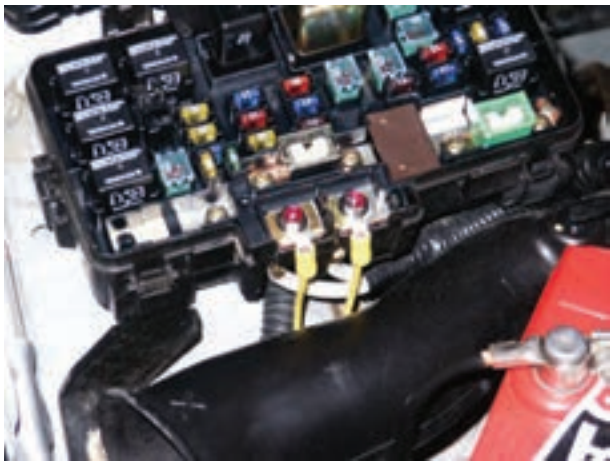

ــ ترمینال ۳۰ یا ۵۱ هرکدام از رله‌ها را به وسیله‌ی قطعه سیم‌های آماده شده به جعبه فیوز وصل کنید (شکل ۳۱ــ۷).

ــ پس از اتمام کار، مجدداً محل اتصال سیم‌ها را کنترل کنید و از عایق‌بندی اتصالات مطمئن شوید.

ــ اتصال بدنه‌ی باتری را برقرار کنید.

ــ شستی بوق را فشار دهید و صحت سیم‌کشی و نصب بوق‌ها را آزمایش کنید.

شکل ۳۱ــ۷

زمان : ۱ ساعت

۸ــ۷ــ دستورالعمل سیم‌کشی و آزمایش و عیب‌یابی مدار بوق

وسایل لازم:

ــ سیم با رنگ عایق : سفید، سبز با راه سفید، سبز با راه قرمز، سبز قرمز با راه سفید ؛

ــ سر سیم، رله‌ی بوق، بوق، شستی بوق، باتری، فیوز، جعبه فیوز و جعبه ابزار برق خودرو.

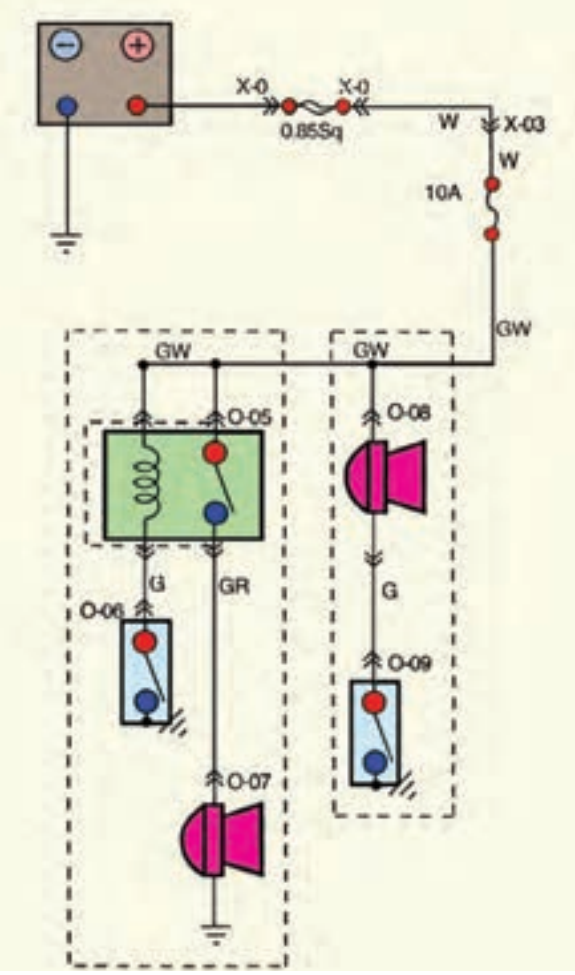

سیم‌کشی مدار بوق را در تابلوی برق کارگاه یا روی خودرو، با توجه به مدار الکتریکی نشان داده شده در شکل ۳۲ــ۱۱، در حالت‌های بدون رله و با رله به ترتیب زیر انجام دهید :

ــ قطعه سیم‌های لازم را با توجه به کد رنگ سیم‌ها، مطابق با نقشه‌ی مدار، آماده کنید.

ــ سر سیم‌های مناسب را به سرِ قطعه سیم‌های آماده شده متصل و محل اتصال را عایق‌بندی کنید.

ــ ترمینال‌های بوق، شستی و رله‌ی بوق را شناسایی کنید.

ــ با استفاده از مدار الکتریکی شکل ۳۲ــ۱۱ سیم‌کشی مدار را اجرا کنید.

ــ اتصالات قطب مثبت و منفی باتری را در مدار سیم‌کشی شده برقرار و صحت انجام کار را با فشار دادن شستی بوق آزمایش کنید.

شکل ۳۲ــ۷

برای آزمایش و عیب‌یابی مدار الکتریکی بوق خودرو، به ترتیب زیر، اقدام کنید :

وسایل لازم:

ــ چراغ آزمایش

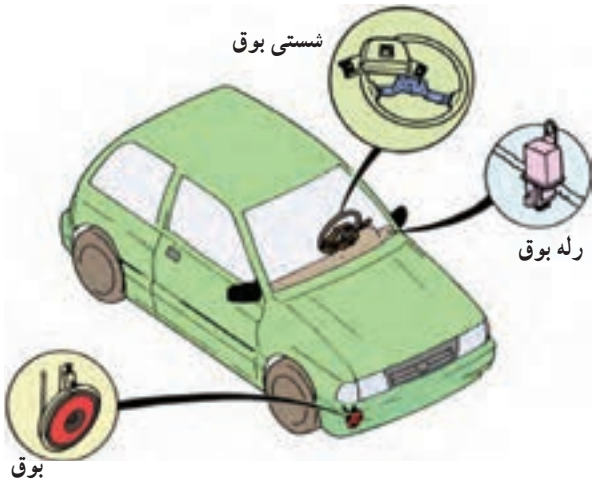

ــ خودرو (شکل ۳۳ــ۷)

ــ جعبه ابزار

ــ اهم‌متر

شکل ۳۳ــ۷

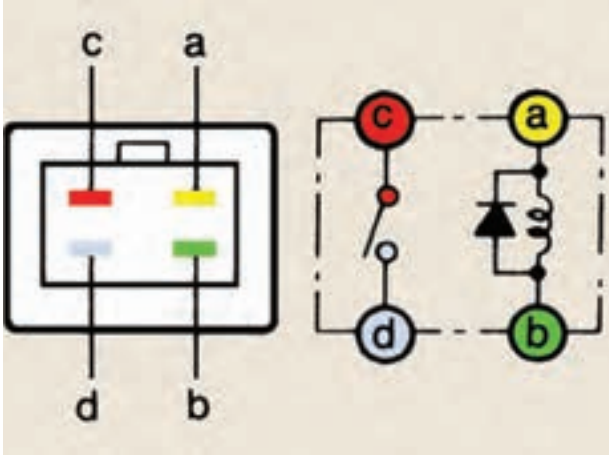

ــ ارتباط دائمی بین ترمینال‌های (a) و (b) رله‌ی بوق را آزمایش کنید (شکل ۳۴ــ۷).

ــ ترمینال مثبت باتری را به ترمینال (a) وصل کرده و ترمینال (b) رله را اتصال بدنه کنید. سپس ارتباط بین ترمینال‌های (c) و (d) را آزمایش کنید.

شکل ۳۴ــ۷

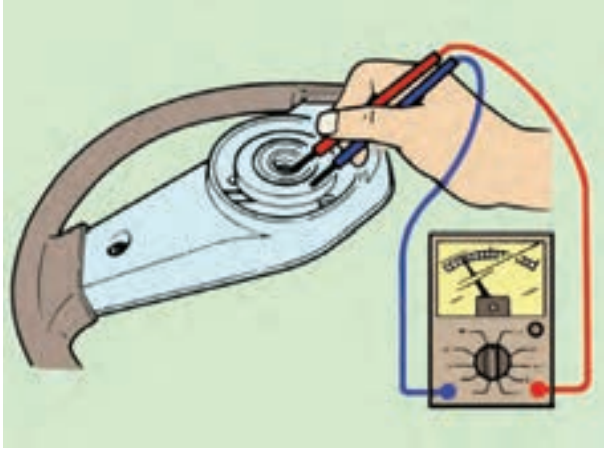

ــ درحالی که شستی بوق را فشار می‌دهید ارتباط دائمی بین صفحه‌ی اتصال بوق و میل فرمان را به وسیله‌ی اهم‌متر آزمایش کنید. در شکل ۳۵ــ۷، نحوه‌ی آزمایش به صورت شماتیک نشان داده شده است.

شکل ۳۵ــ۷

برای تعمیر محل قطع مدار الکتریکی، به ترتیب زیر عمل کنید :

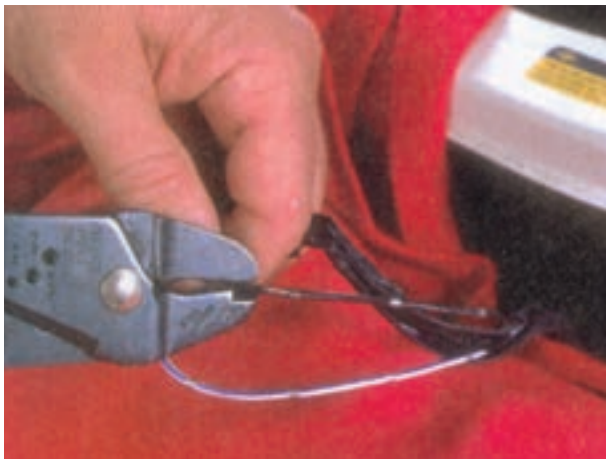

ــ محل قطع بودن سیم مدار الکتریکی را مشخص و با سیم‌چین قسمت معیوب را قطع کنید (شکل ۳۶ــ۷).

شکل ۳۶ــ۷

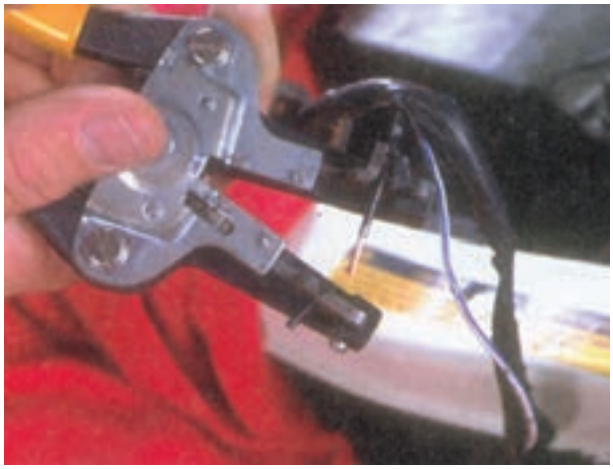

ــ به وسیله‌ی سیم لخت‌کن، روکش عایق سرِ سیم را جدا کنید (شکل ۳۷ــ۷).

ــ یک قطعه سیم سالم را، با همان مشخصات سیم معیوب، به طول مورد نیاز انتخاب و روکش دو سر آن را جدا کنید.

شکل ۳۷ــ۷

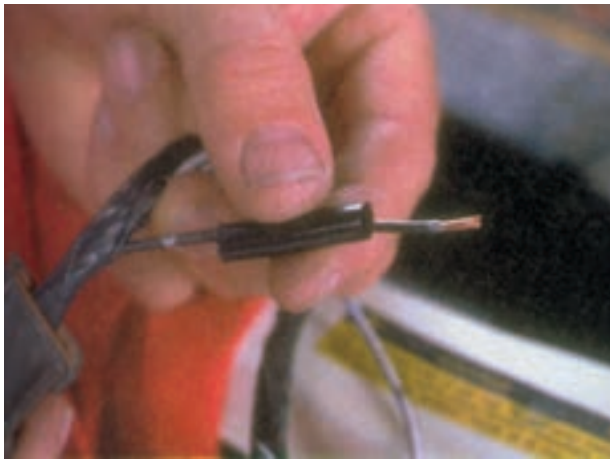

ــ تیوب عایق‌کاری[1] را روی سیم قرار دهید. در شکل ۳۸ــ۷، قراردادن عایق تیوبی در روی سیم مدار الکتریکی نشان داده شده است.

شکل ۳۸ــ۷

۱ــ Shrink Tube

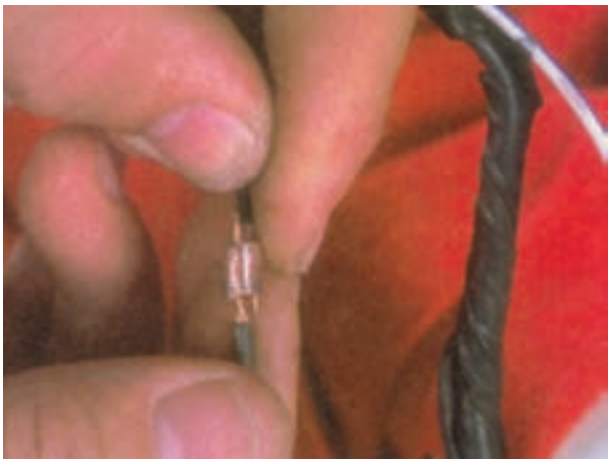

ــ بست مسی مناسب را انتخاب کنید در محل اتصال سرِ سیم‌ها قرار دهید. در شکل ۳۹ــ۷، اتصال دو سر سیم‌ها به وسیله‌ی بست مسی دیده می‌شود.

شکل ۳۹ــ۷

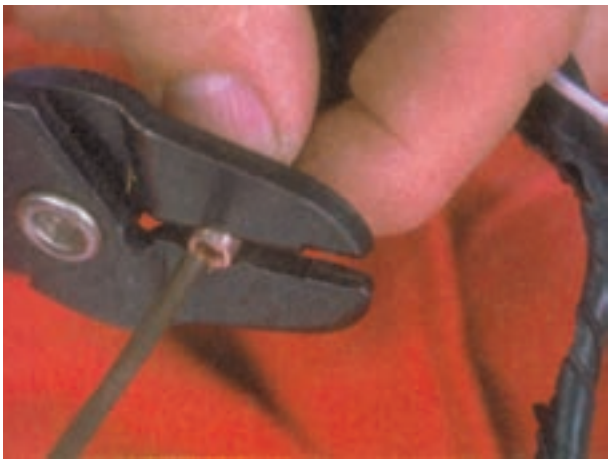

ــ به وسیله‌ی انبردست، بست مسی را روی محل اتصال پرچ کنید. در شکل ۴۰ــ۷، نحوه‌ی قراردادن قطعه‌ی مسی در بین فک‌های انبر دیده می‌شود.

شکل ۴۰ــ۷

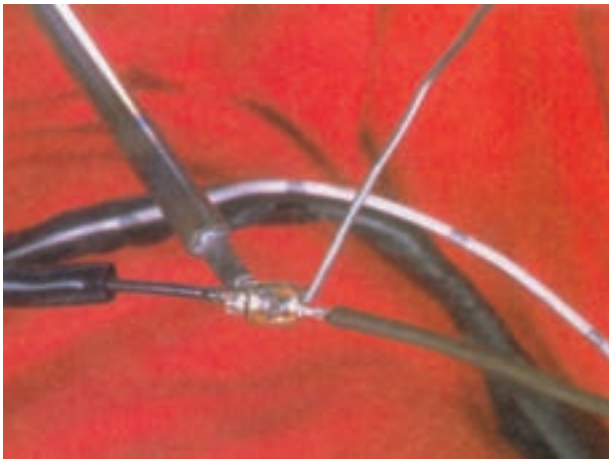

ــ به وسیله‌ی هویه محل اتصال را لحیم‌کاری کنید (شکل ۴۱ــ۷).

شکل ۴۱ــ۷

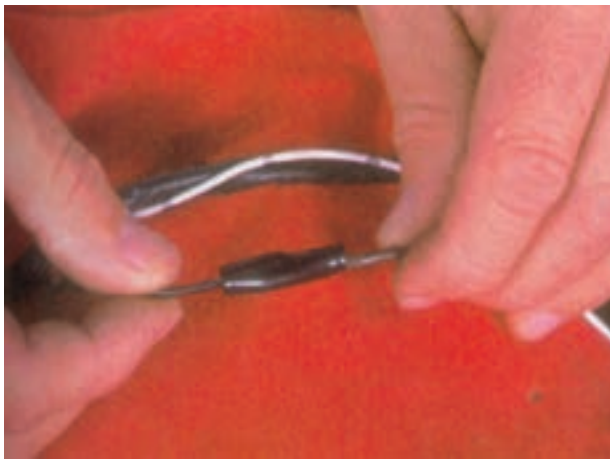

ــ تیوب عایق‌کاری را روی محل لحیم‌کاری شده قرار دهید به نحوی که کاملاً محل اتصال را بپوشاند. شکل ۴۲ــ۷، عایق‌بندی اتصال لحیم‌کاری شده را نشان می‌دهد.

شکل ۴۲ــ۷

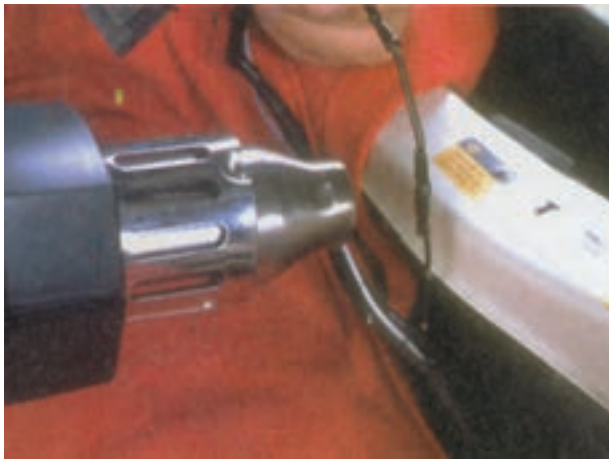

ــ به وسیله‌ی دمنده‌ی هوای گرم، تیوب عایق‌کاری را حرارت دهید. جنس عایق به‌گونه‌ای است که در اثر مجاورت حرارت منقبض می‌شود و محل اتصال را می‌پوشاند (شکل ۴۳ــ۷).

شکل ۴۳ــ۷

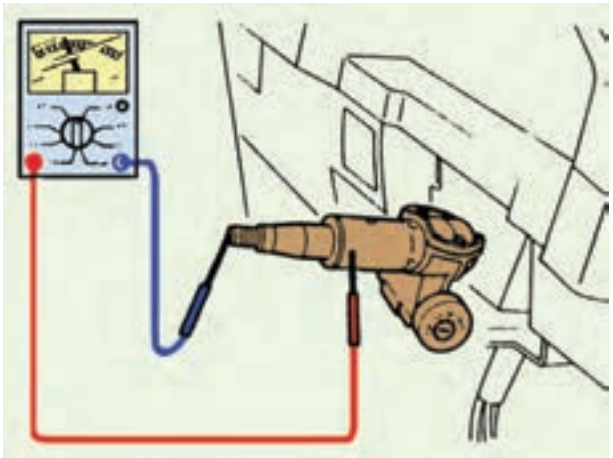

ــ ارتباط دائمی بین میل فرمان و قاب میل فرمان را آزمایش کنید. شکل شماتیک ۴۴ــ۷، نحوه‌ی آزمایش را با استفاده از اهم‌متر نشان می‌دهد.

شکل ۴۴ــ۷

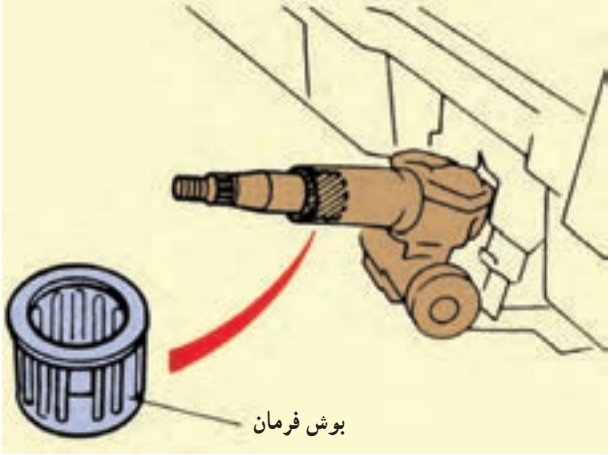

ــ در صورت برقرار نشدن ارتباط، بوش فرمان را تعویض نمایید (شکل ۴۵ــ۷).

شکل ۴۵ ــ۷

آزمایش سالم بودن مدار الکتریکی بوق را به وسیله‌ی اهم‌متر یا چراغ آزمایش، به ترتیب زیر، انجام دهید :

ــ سلکتور اهم‌متر را برای اندازه‌گیری اهم تنظیم کنید (آزمایش با اهم‌متر).

ــ مسیر سیم‌کشی مدار الکتریکی بوق را در قسمت‌های مختلف به‌وسیله‌ی اهم‌متر آزمایش کنید (شکل ۴۶ــ۷).

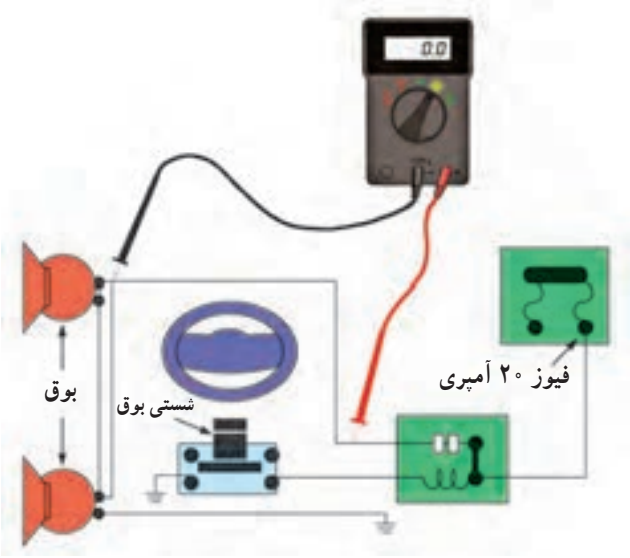

ــ اگر مقدار اندازه‌گیری شده به‌وسیله‌ی اهم‌متر برابر صفر باشد نشان‌دهنده‌ی سالم بودن آن قسمت مدار و وصل بودن سیم‌کشی است. درصورتی که علامت ∞ در صفحه‌ی اهم‌متر مشاهده شود دلیل قطع بودن سیم‌کشی در مسیر مورد آزمایش است.

شکل ۴۶ ــ۷

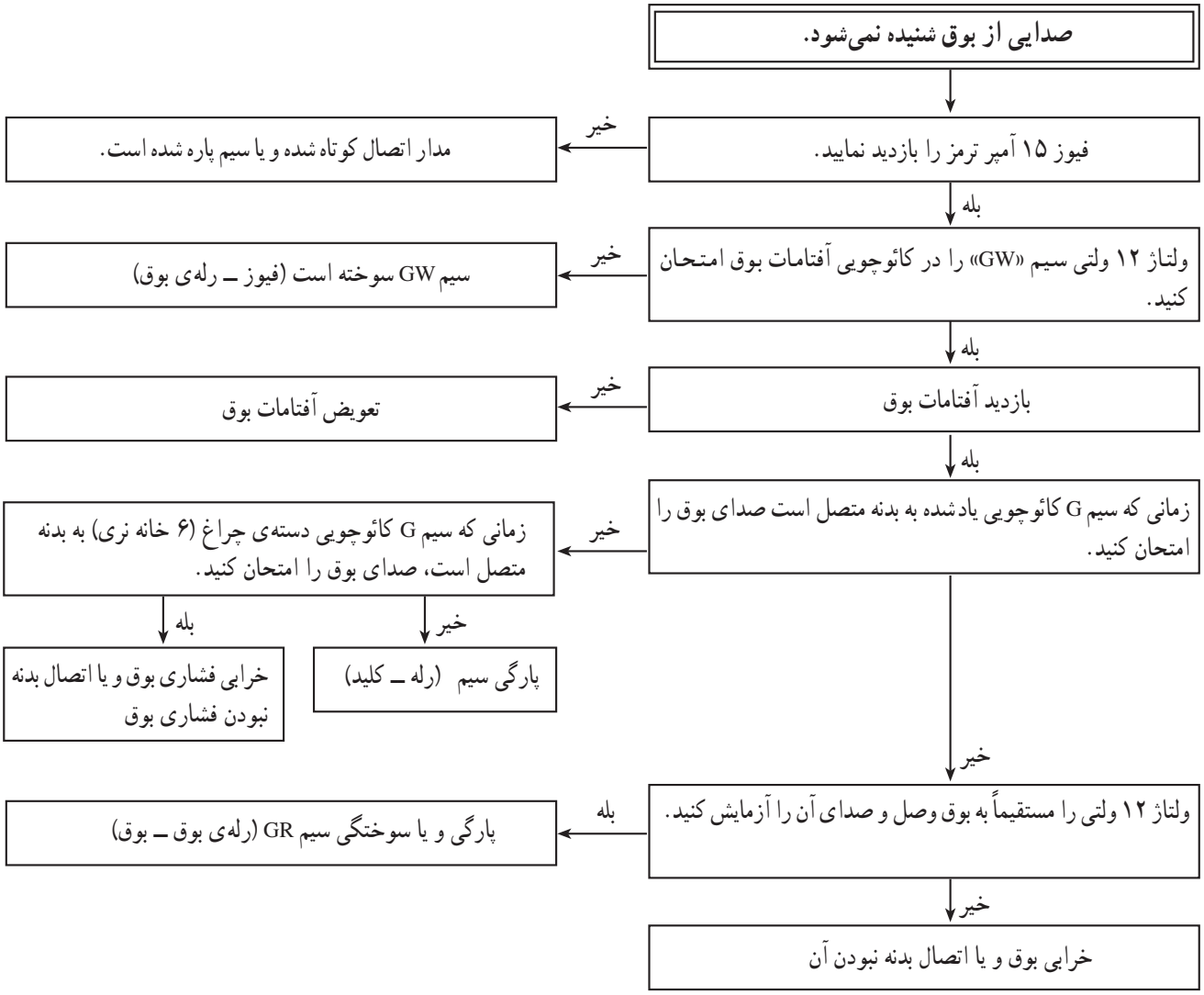

در جدول ۱ــ۷ راهنمایی عیب‌یابی بوق دیده می‌شود.

جدول ۱ــ۷

برای آزمایش سالم بودن بوق، به‌ترتیب زیر، عمل کنید :

ــ دو رشته سیم انتخاب و سر سیم‌های مناسب را به‌آن‌ها وصل کنید.

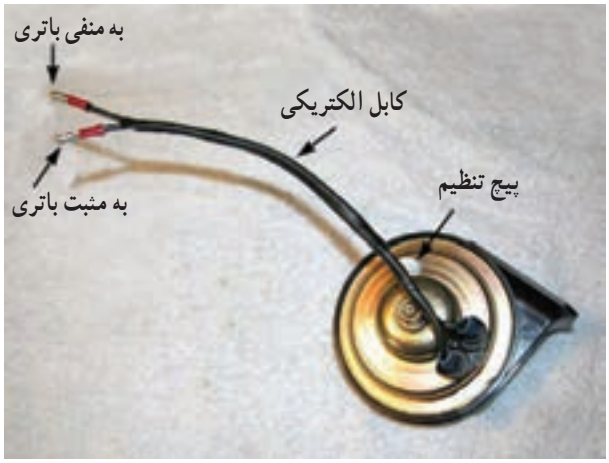

ــ یک سر سیم‌ها را به ترمینال‌های بوق (شکل ۴۷ــ۷) و سر دیگر سیم‌ها را به قطب مثبت و منفی باتری متصل کنید. ایجاد صوت در بوق نشان‌دهنده‌ی سالم بودن آن است (اگر بوق مورد آزمایش دارای یک ترمینال ورودی جریان الکتریکی باشد سیم دوم را به پیچ اتصال بوق به بدنه‌ی خودرو وصل کنید).

شکل ۴۷ــ۷

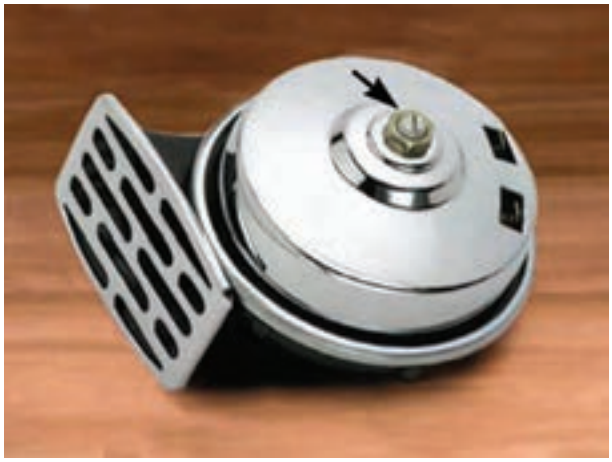

در ساختمان بوق، پیچ تنظیم صدا پیش‌بینی و تعبیه شده است که با پیچانیدن آن، در جهت باز و بسته شدن، می‌توان صدای تولیدی بوق را تغییر داد. درصورتی که صدای بوق تغییر نامطلوب یافته باشد به وسیله‌ی آچار پیچ‌گوشتی مناسبی آن‌را تنظیم کنید. لازم به توضیح است که صوت تولیدی بوق، به هنگام تولید آن، تنظیم می‌شود و نباید و بدون دلیل پیچ تنظیم صدا را دست‌کاری کرد. در بعضی از بوق‌ها پیچ تنظیم صدا به وسیله‌ی مهره ثابت می‌شود (شکل ۴۸ــ۷).

شکل ۴۸ــ۷

آزمون پایانی (۷)

۱ــ طرز کار و چگونگی تولید صدا در بوق‌های الکتریکی ارتعاشی را توضیح دهید.

۲ــ اصلی‌ترین تفاوت بوق‌های نشان داده شده در شکل، کدام یک از موارد زیر است؟

الف ــ شکل ظاهری

ب ــ مکانیزم تولید صدا

ج ــ فرکانس صدای تولید شده

د ــ کاربرد

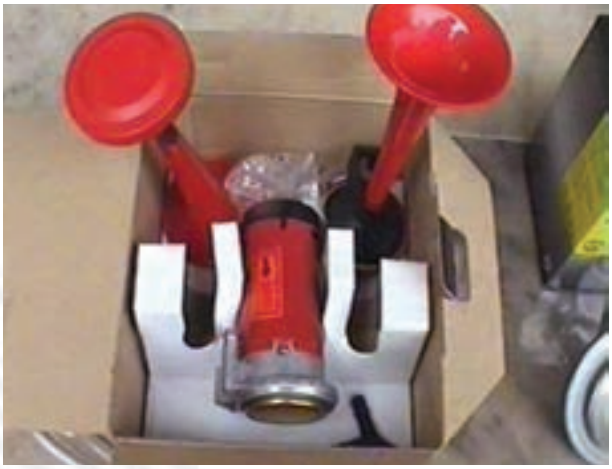

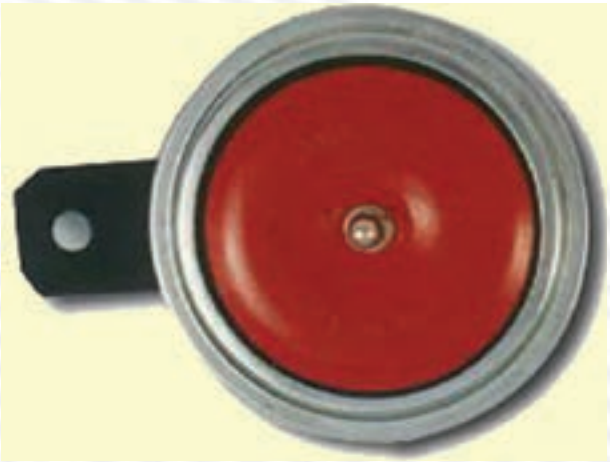

۳ــ کاربرد قطعه‌ی نشان داده شده در شکل را توضیح دهید.

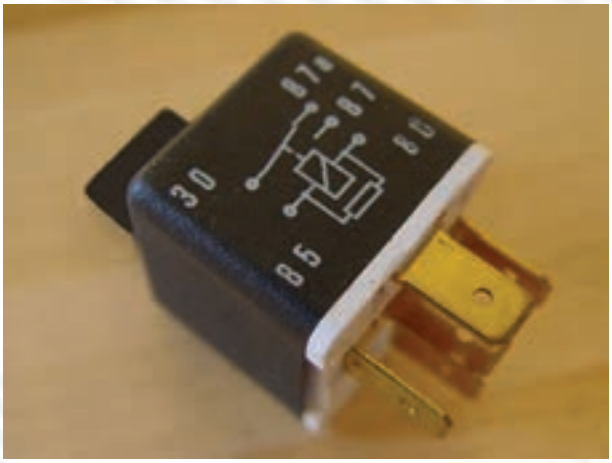

۴ــ محدودیت استفاده از بوق را توضیح دهید.

۵ــ دلیل استفاده از رله (آفتامات) در مدار الکتریکی بوق چیست؟

الف ــ افزایش قدرت بوق

ب ــ افزایش عمر بوق

ج ــ حفاظت مدار الکتریکی بوق

د ــ شدت جریان مصرفی زیاد مدار

۶ــ مراحل نصب بوق را توضیح دهید.

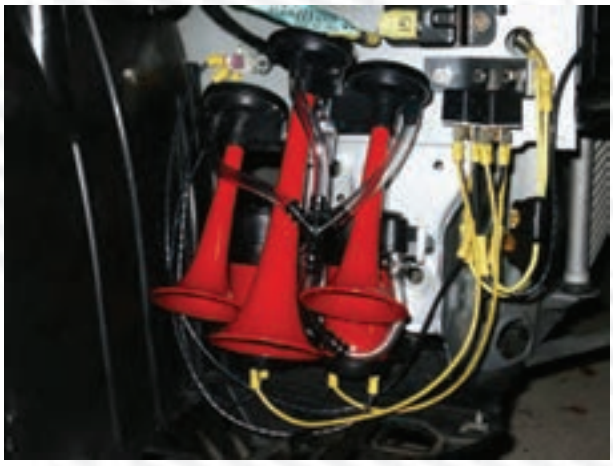

۷ــ اتصال سیم‌های مدار بوق به رله را توضیح دهید.

واحد کار هشتم

توانایی سیم‌کشی مدار پمپ بنزین برقی

هدف کلی

سیم‌کشی مدار پمپ بنزین برقی خودروها

هدف‌های رفتاری: از فراگیرنده انتظار می‌رود پس از آموزش این واحد کار بتواند :

۱ــ ساختمان پمپ بنزین الکتریکی را توضیح دهد ؛
۲ــ انواع پمپ بنزین الکتریکی را نام ببرد ؛
۳ــ مدار الکتریکی پمپ بنزین الکتریکی را توضیح دهد ؛
۴ــ پمپ بنزین الکتریکی را پیاده و سوار کند ؛
۵ــ مدار الکتریکی پمپ بنزین را سیم‌کشی کند.
۶ــ مدار الکتریکی پمپ بنزین را آزمایش و عیب‌یابی کند.

ساعات آموزش		
نظری	عملی	جمع
۲	۶	۸

پیش‌آزمون (۸)

۱ــ وظیفه‌ی پمپ بنزین را در خودرو توضیح دهید.

۲ــ پمپ بنزین‌های الکتریکی در کدام قسمت از خودرو نصب می‌شوند؟

الف ــ داخل باک

ب ــ خارج از باک

ج ــ گزینه‌های الف و ب

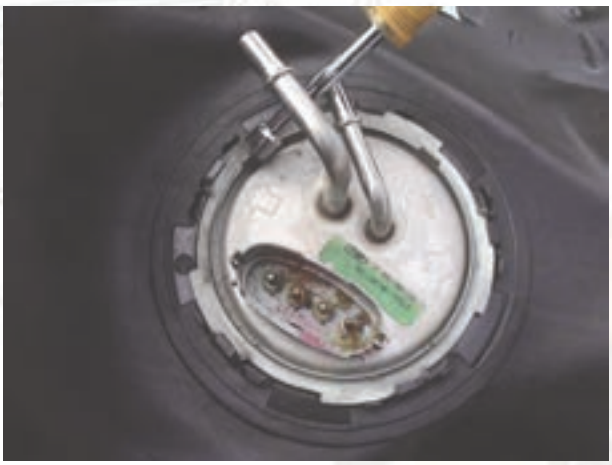

۳ــ در شکل زیر چه عملی صورت می‌گیرد؟ توضیح دهید.

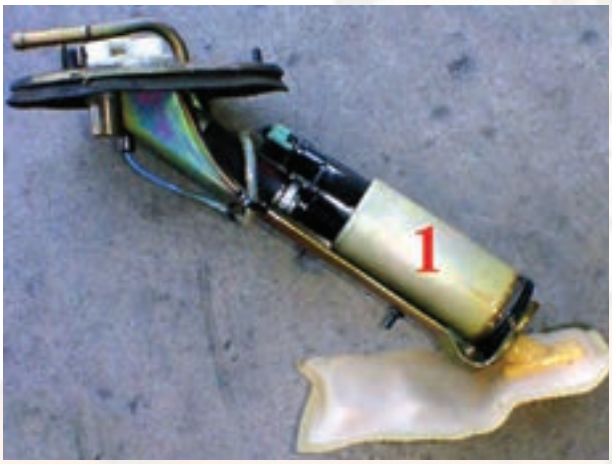

۴ــ نام قطعه‌ی شماره‌ی ۱ چیست؟

الف ــ موتور الکتریکی

ب ــ پمپ بنزین

ج ــ مجموعه‌ی موتور و پمپ بنزین

د ــ فیلتر

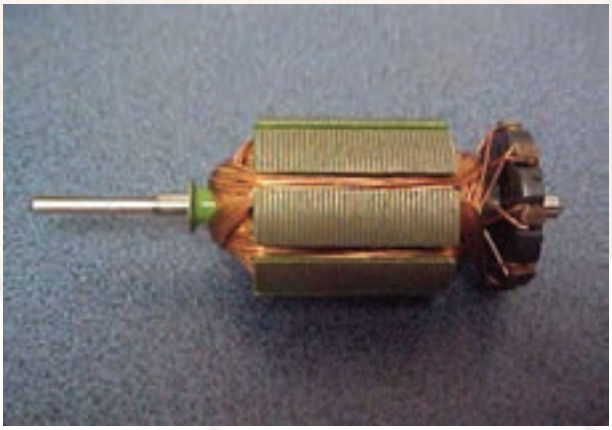

۵ــ در شکل چه قسمتی از پمپ بنزین الکتریکی دیده می‌شود؟

۱ــ۸ــ پمپ بنزین الکتریکی، انواع و کاربرد آن

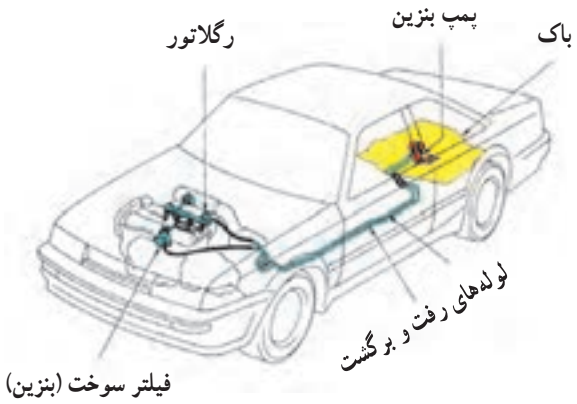

پمپ بنزین در مدار سوخت‌رسانی خودرو قرار گرفته و وظیفه‌ی آن مکش سوخت موجود در باک خودرو و ارسال آن به کاربراتور یا انژکتورها است. در شکل ۱ــ۸ مدار سوخت‌رسانی و موقعیت پمپ بنزین در تصویر شماتیک یک نوع خودرو دیده می‌شود.

شکل ۱ــ۸

انواع پمپ بنزین‌های الکتریکی به دو صورت در روی خودروها نصب می‌شود :

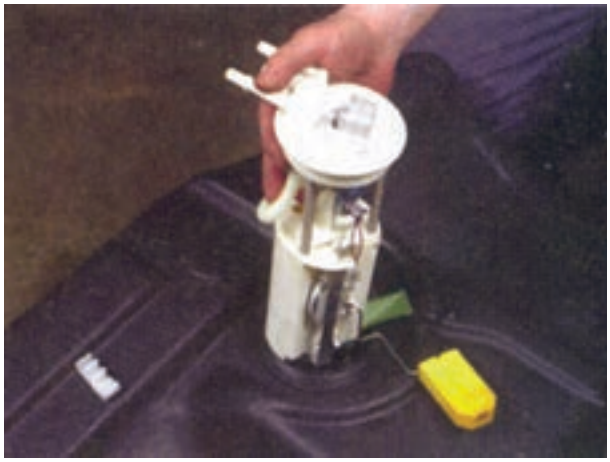

ــ داخل باک خودرو (شکل ۲ــ۸):

این نوع پمپ بنزین‌های الکتریکی در یک مجموعه شامل پمپ الکتریکی، شناور، رئوستا (حسگر سطح سوخت)، صافی، لوله‌های رفت و برگشت سوخت، اتصالات الکتریکی و پوسته‌ی نگه‌دارنده‌ی قطعات، در داخل باک خودرو قرار می‌گیرد.

شکل ۲ــ۸

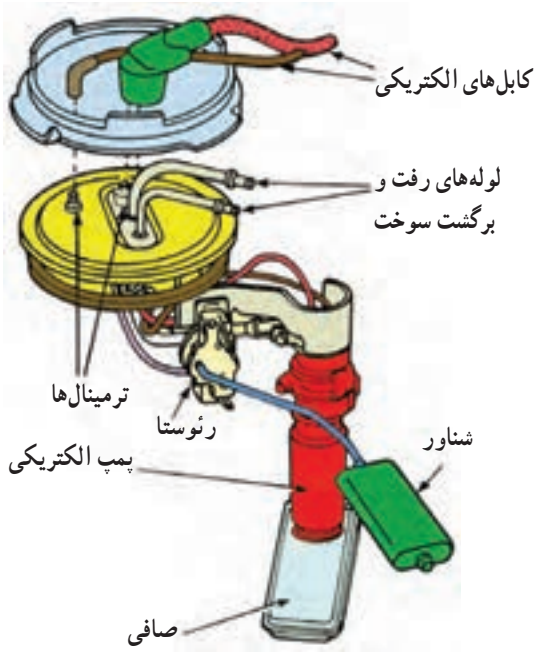

در شکل ۳ــ۸ تصویر شماتیک مجموعه‌ی داخل باک نشان داده شده است.

شکل ۳ــ۸

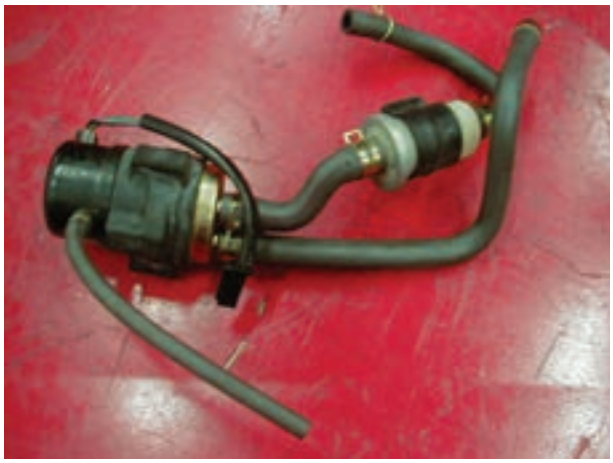

ــ خارج از باک خودرو (شکل ۴ــ۸):

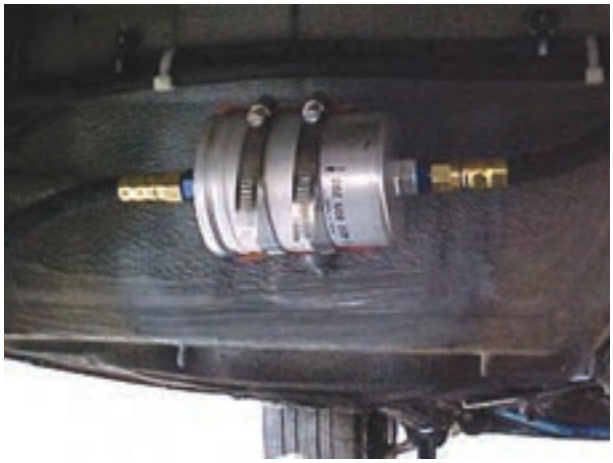

این پمپ‌ها خارج از باک و نزدیک آن نصب شده است و توسط سیم‌هایی به مدار الکتریکی متصل می‌شوند. در مدار خروجی پمپ، فیلتر کاغذی و توری سیمی قرار داده می‌شود تا ذرات شناور احتمالی موجود در سوخت ارسالی را تصفیه نماید. در بعضی از خودروها فیلتر مدار سوخت‌رسانی جدا از پمپ نصب می‌شود. این نوع فیلتر دارای بدنه‌ی فلزی است و به وسیله‌ی بست‌های فلزی روی بدنه‌ی خودرو ثابت می‌شود. محل نصب فیلتر را به‌گونه‌ای انتخاب می‌کنند تا ایمنی لازم را داشته باشد (شکل ۵ــ۸).

شکل ۴ــ۸

پمپ بنزین‌های الکتریکی در انواع مختلفی طراحی و ساخته می‌شوند که می‌توان از نوع دیافراگمی، پلانجری، روتوری و پروانه‌ای آن‌ها نام برد. پمپ بنزین‌های الکتریکی مورد استفاده در داخل باک عموماً از نوع پروانه‌ای هستند.

شکل ۵ــ۸

۲ــ۸ــ ساختمان و طرز کار پمپ بنزین الکتریکی

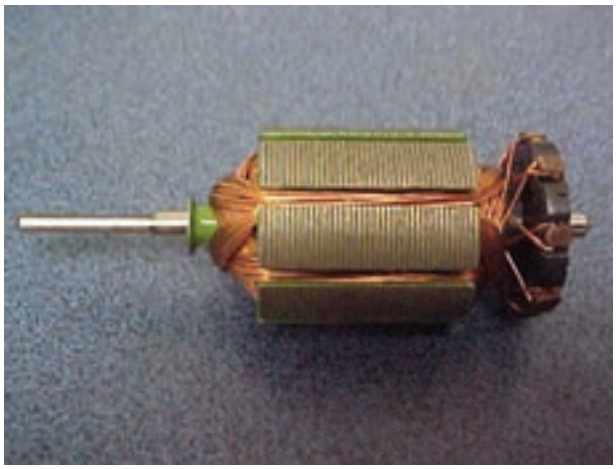

پمپ بنزین الکتریکی نصب شده در داخل باک دارای یک موتور کوچک دی.سی (DC) است که از پوسته‌ی پمپ، آرمیچر، زغال‌ها و پروانه تشکیل شده است. در شکل ۶ــ۸ آرمیچر پمپ بنزین الکتریکی دیده می‌شود. در داخل پوسته‌ی پمپ یک آهن‌ربای دائم نصب شده است که میدان مغناطیسی ایجاد می‌کند.

شکل ۶ــ۸

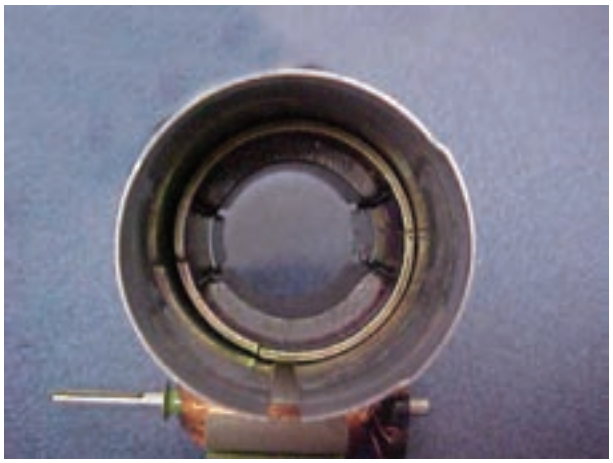

در شکل ۷ــ۸ فضای داخل پوسته‌ی پمپ بنزین و محل آهن‌رباهای آن نشان داده شده است.

شکل ۷ــ۸

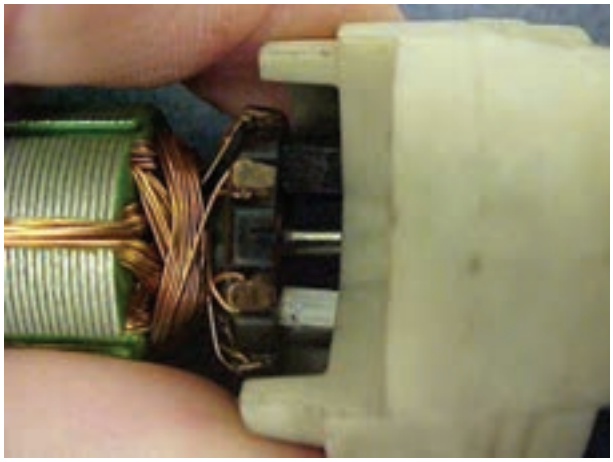

زغال‌ها و چگونگی قرار گرفتن آن‌ها روی کموتاتور[1] (کلکتور) آرمیچر پمپ بنزین الکتریکی، مطابق شکل ۸ــ۸ است.

شکل ۸ــ۸

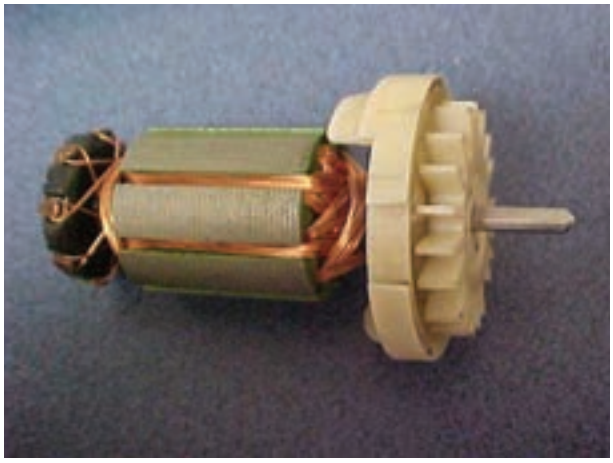

پروانه‌های پمپ روی محور آرمیچر نصب شده‌اند و نیروی محرکه‌ی خود را از طریق چرخش آرمیچر اخذ می‌کنند. هنگام برقرار شدن جریان الکتریکی در مدار پمپ بنزین، آرمیچر به چرخش درمی‌آید و پروانه‌ی روی شفت را می‌چرخاند (شکل ۹ــ۸).

شکل ۹ــ۸

۱ــ Commutator

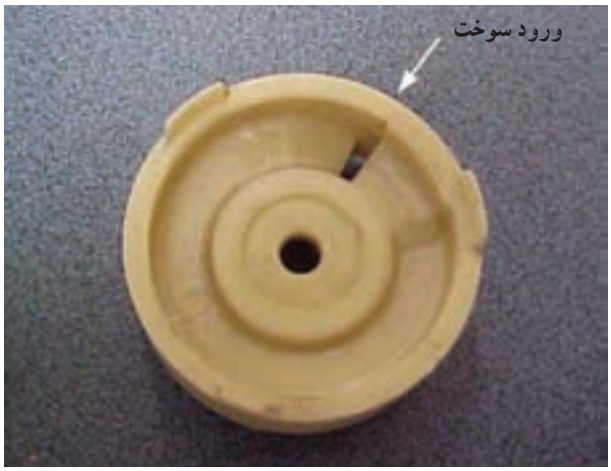

محل ورود سوخت به داخل پمپ با علامت فلش در شکل ۱۰ــ۸ نشان داده شده است.

شکل ۱۰ــ۸

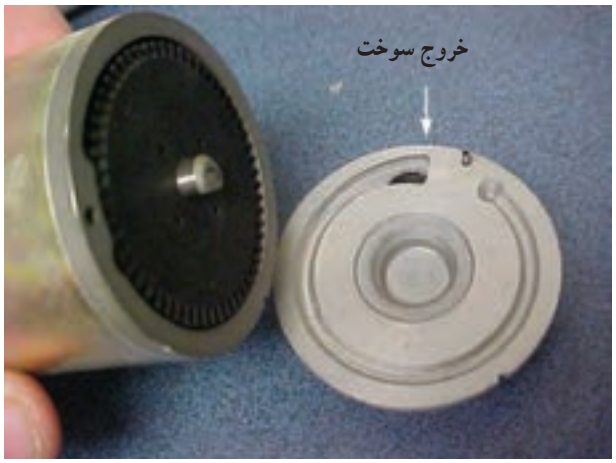

سوخت وارد شده به داخل پمپ با چرخش پروانه‌ی روی شفت زیر محفظه‌ی[1] تحت فشار قرار می‌گیرد و از مجرای نشان داده شده در شکل ۱۱ــ۸ از پمپ خارج و به داخل لوله‌ی متصل به مدار سوخت هدایت می‌شود.

شکل ۱۱ــ۸

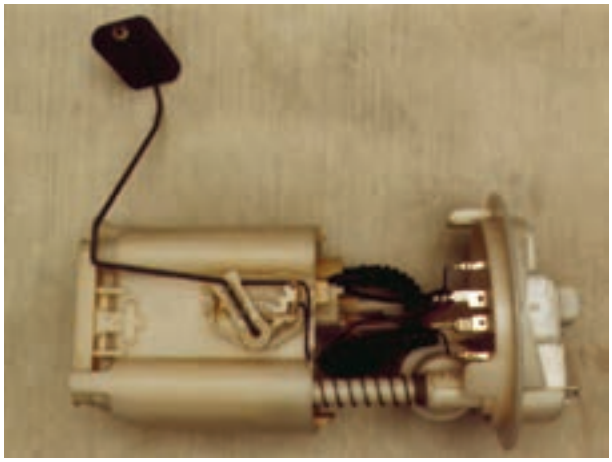

شکل ظاهری پمپ بنزین‌های غوطه‌ور در داخل باک با یکدیگر متفاوت است. در روی مجموعه‌ی نگه‌دارنده‌ی پمپ بنزین الکتریکی، نشان داده شده در شکل ۱۲ــ۸، چهار عدد ترمینال قرار دارد که ترمینال‌های با سر سیم کوچک‌تر به‌نشان‌دهنده‌ی درجه‌ی بنزین و ترمینال‌های با سر سیم بزرگ‌تر به‌موتور الکتریکی پمپ بنزین متصل‌اند سیم قرمز رنگ مثبت و سیم سیاه رنگ منفی (اتصال بدنه) مدار پمپ است.

شکل ۱۲ــ۸

۱ــ Housing

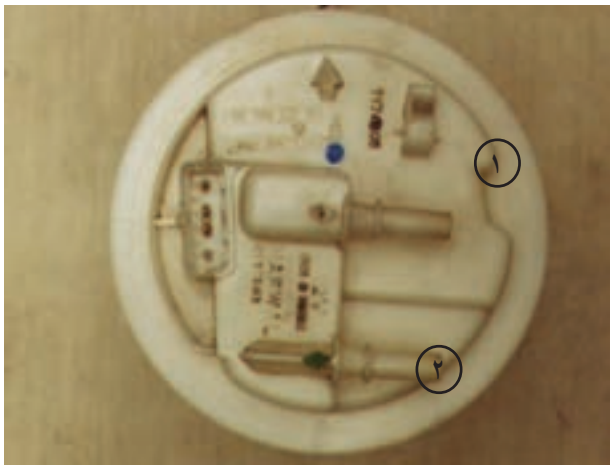

دو عدد لوله روی صفحه‌ی نگه‌دارنده، محل اتصال شیلنگ‌های رفت و برگشت سوخت به مدار است، که به وسیله‌ی بست‌هایی اتصال شیلنگ‌ها برقرار می‌شود. در شکل ۱۳ــ۸، لوله‌ی خروجی با شماره‌ی ۱ و لوله‌ی برگشت با شماره‌ی ۲ مشخص شده است.

شکل ۱۳ــ۸

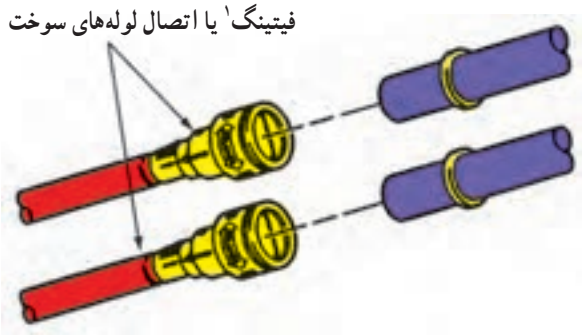

یک نمونه از انواع بست اتصال شیلنگ‌های بنزین استفاده شده در خودروها در شکل ۱۴ــ۸ دیده می‌شود.

شکل ۱۴ــ۸

۳ــ۸ــ مدار الکتریکی پمپ بنزین

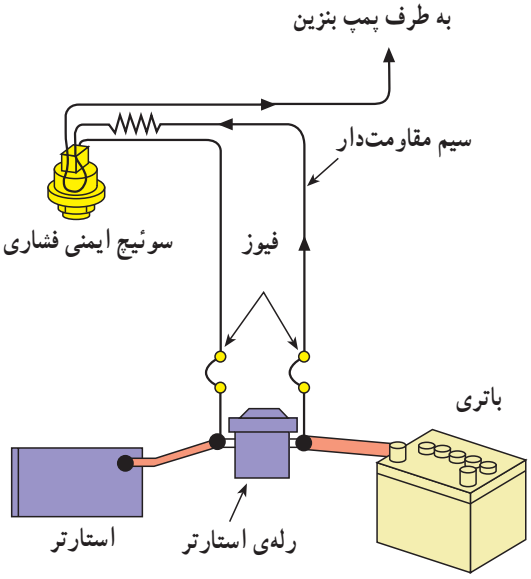

مدار الکتریکی پمپ بنزین در خودروهای مختلف متفاوت است. در بعضی از خودروها که مجهز به کاربراتور هستند دارای یک سوئیچ فشاری‌اند، که به وسیله‌ی فشار روغن موتور کار می‌کند و به‌طور سری در مدار قرار می‌گیرد و به پمپ وصل می‌شود (شکل ۱۵ــ۸).

هنگام گردش اولیه‌ی میل‌لنگ و روشن شدن موتور، جریان از طریق رله اتومات استارتر، فیوز، پلاتین سوئیچ ایمنی فشاری (دهانه‌ی پلاتین بسته است) به موتور پمپ بنزین می‌رسد و با چرخش آرمیچر سوخت مورد نیاز موتور تأمین می‌گردد. با روشن شدن موتور، فشار روغن افزایش می‌یابد و باعث باز شدن کنتاکت‌های سوئیچ فشاری روغنی می‌شود. در این حالت جریان

شکل ۱۵ــ۸

۱ــ Fitting

مصرفی موتور پمپ بنزین از طریق فیوز و سیم مقاومت‌دار و سوئیچ فشاری به موتور پمپ می‌رسد.

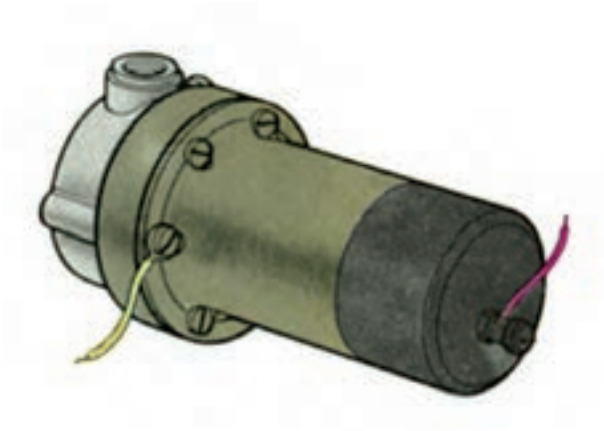

شکل ۱۶ــ۸

۴ــ۸ــ ساختمان و اصول کار پمپ بنزین الکتریکی دیافراگمی (شکل ۱۶ــ۸)

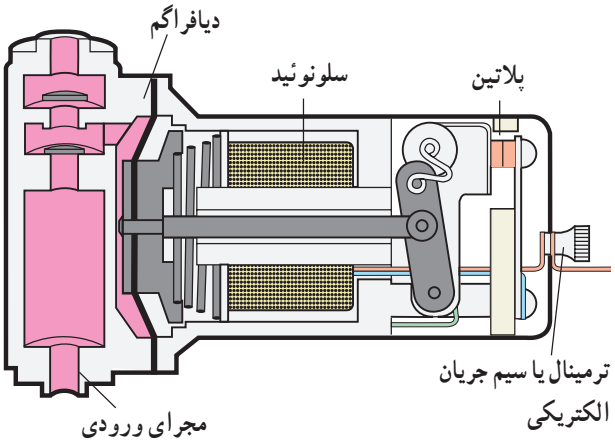

این نوع پمپ بنزین خارج از باک خودرو نصب شده و دارای پوسته، دیافراگم، سیم‌پیچ (سلونوئید) و پلاتین است. دیافراگم درون پوسته آب‌بندی شده و به وسیله‌ی اهرم‌بندی به پلاتین‌ها متصل است (شکل ۱۷ــ۸). مجرای ورودی و خروجی پمپ بنزین توسط سوپاپ‌های یک‌طرفه کنترل می‌شود.

شکل ۱۷ــ۸

جابه‌جایی یا حرکت دیافراگم در داخل پمپ بنزین تحت تأثیر دو عامل ایجاد می‌شود :

الف ــ حوزه‌ی مغناطیسی ایجاد شده در سیم‌پیچ

ب ــ نیروی فنر

با باز کردن سوییچ جرقه و برقرار شدن مدار الکتریکی پمپ بنزین، حوزه‌ی مغناطیسی ایجاد شده در سیم‌پیچ باعث حرکت دیافراگم در جهت عکس نیروی فنر می‌شود. با این عمل حجم زیر دیافراگم افزایش می‌یابد و سوخت داخل باک با عبور از سوپاپ یک‌طرفه وارد محفظه‌ی زیر دیافراگم می‌گردد (در این حالت سوپاپ یک‌طرفه‌ی خروجی پمپ بسته است).

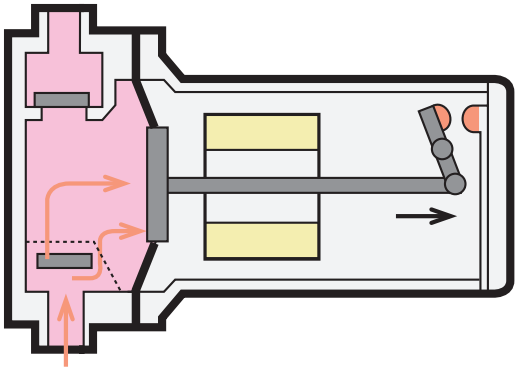

شکل ۱۸ــ۸

اهرم‌بندی متصل به پلاتین‌ها (شکل ۱۸ــ۸) به‌گونه‌ای است که حرکت میله‌ی دیافراگم موجب جدا شدن پلاتین‌ها از یکدیگر می‌گردد و مدار الکتریکی پمپ بنزین قطع می‌شود. در این حالت حوزه‌ی مغناطیسی از بین می‌رود و نیروی فنر، دیافراگم را به حالت اولیه‌ی خود برمی‌گرداند. درنتیجه‌ی کاهش حجم زیر دیافراگم، سوخت تحت فشار قرار می‌گیرد و از طریق سوپاپ

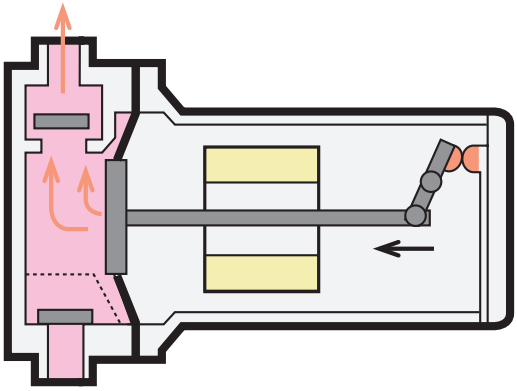

یک‌طرفه‌ی خروجی به مدار ارسال می‌گردد (شکل ۱۹ــ۸).
برگشت دیافراگم باعث اتصال پلاتین‌ها و ایجاد مرحله‌ی مکش در پمپ می‌شود.

شکل ۱۹ــ۸

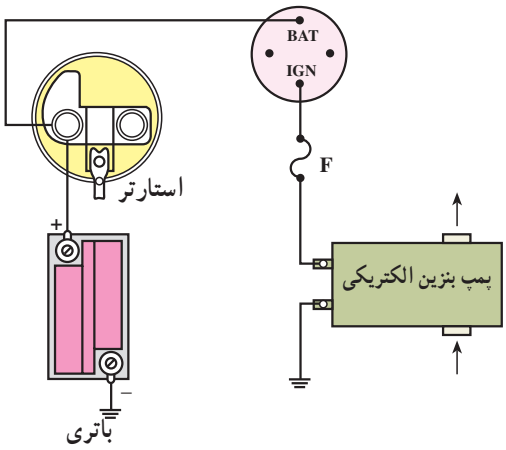

در شکل ۲۰ــ۸ مدار الکتریکی پمپ بنزین دیده می‌شود.

شکل ۲۰ــ۸

۵ــ۸ــ دستورالعمل پیاده و سوار کردن پمپ بنزین الکتریکی

زمان : $۲\frac{۱}{۲}$ ساعت

وسایل لازم:

آچار تخت، پیچ‌گوشتی

درصورتی که پمپ بنزین خارج از باک خودرو نصب شده باشد، برای پیاده کردن آن به‌ترتیب زیر اقدام کنید :

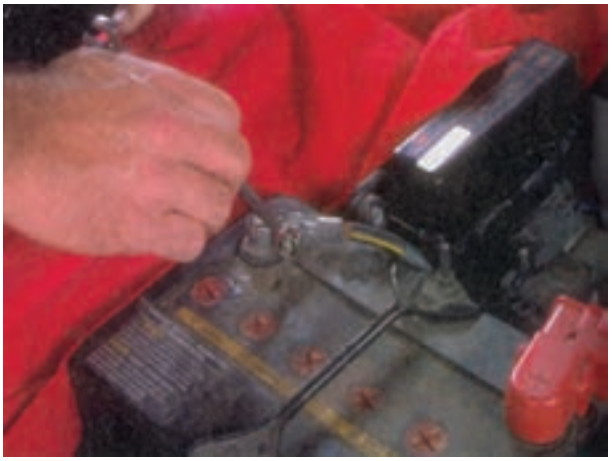

ــ کابل اتصال بدنه‌ی باتری را جدا کنید (شکل ۲۱ــ۸).

شکل ۲۱ــ۸

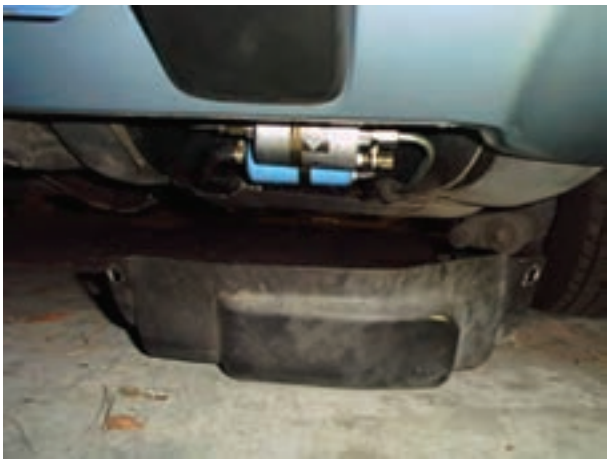

ــ در بعضی از خودروها، پمپ بنزین و فیلتر مدار سوخت‌رسانی به وسیله‌ی یک قاب فلزی حفاظت می‌شود، لذا در این موارد ابتدا باید با باز کردن پیچ‌های نگه‌دارنده‌ی قاب، آن را از روی شاسی خودرو جدا کنید تا به پمپ بنزین الکتریکی دسترسی داشته باشید (شکل ۲۲ــ۸).

شکل ۲۲ــ۸

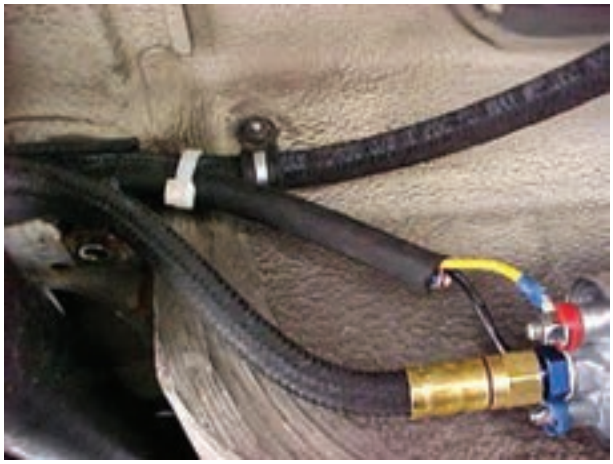

لوله‌های متصل به پمپ بنزین (شکل ۲۳ــ۸) عموماً از نوع لاستیکی است، که حالت ارتجاعی دارد. لذا با قرار دادن گیره‌ی مخصوص در روی لوله‌ی ورودی پمپ بنزین ارتباط سوخت داخل باک با پمپ را قطع کنید.

شکل ۲۳ــ۸

درصورتی که لوله‌های مدار از نوع فلزی انتخاب شده باشد لازم است، قبل از پیاده کردن پمپ بنزین، سوخت داخل باک را تخلیه کنید و آن را در محل مناسبی قرار دهید. سپس با باز کردن اتصالات الکتریکی، لوله‌های انتقال بنزین و بست اتصال پمپ به بدنه‌ی آن را از روی خودرو جدا کنید.

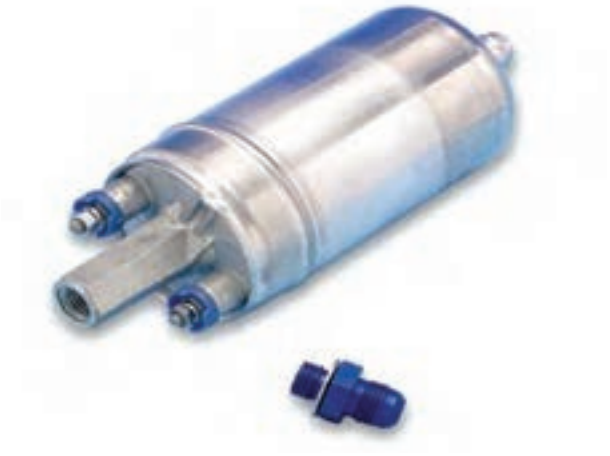

در شکل ۲۴ــ۸، پمپ‌بنزین الکتریکی یک نوع خودرو پس از پیاده کردن آن دیده می‌شود.

شکل ۲۴ــ۸

برای خارج کردن پمپ بنزین الکتریکی داخل باک به ترتیب زیر عمل کنید :

ــ کابل اتصال بدنه‌ی باتری را جدا کنید.

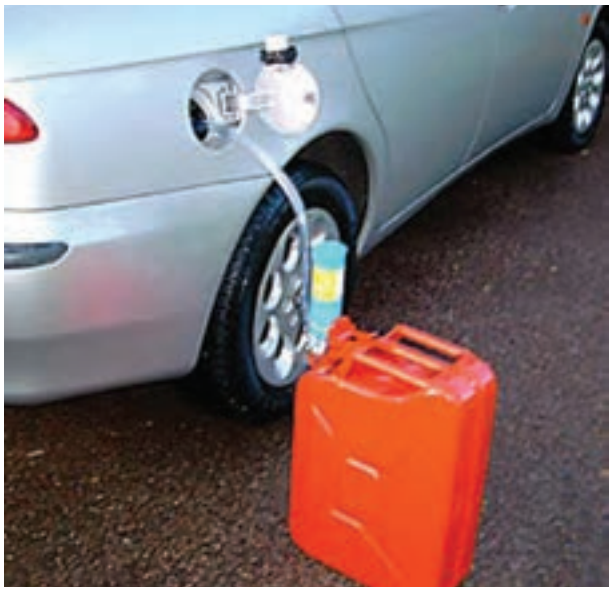

ــ سوخت داخل باک را در ظرف مناسبی تخلیه کنید (شکل ۲۵ــ۸).

شکل ۲۵ــ۸

هشدار

* با توجه به این‌که بنزین به سرعت بخار می‌شود و در مجاورت جرقه و شعله، آتش می‌گیرد، در نگه‌داری از آن اصول ایمنی را به‌دقت رعایت کنید.

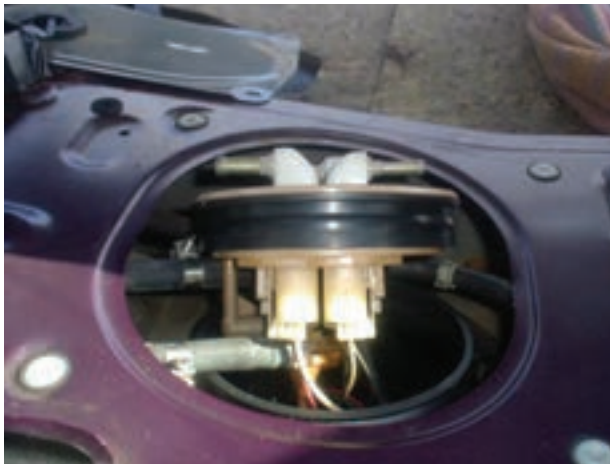

ــ طراحی باک بعضی از خودروها به‌گونه‌ای است که برای خارج نمودن پمپ بنزین الکتریکی نیاز به باز کردن باک نیست و می‌توان با باز کردن صفحه‌ی محافظ روی باک (شکل ۲۶ــ۸)، که در کف صندوق عقب خودرو قرار دارد، به‌راحتی به لوله‌های انتقال، اتصالات الکتریکی و پمپ بنزین دسترسی پیدا کرد.

شکل ۲۶ــ۸

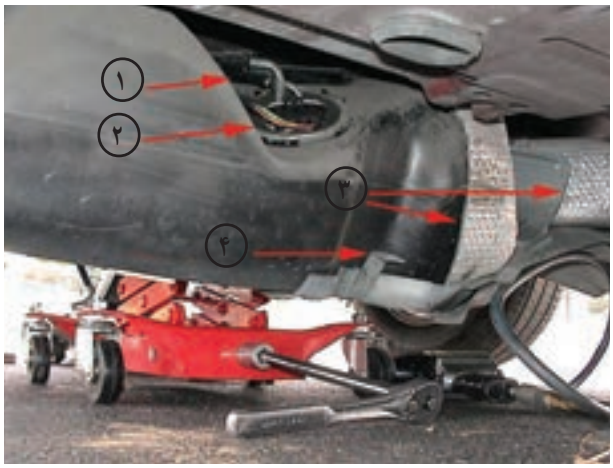

ــ برای خارج نمودن پمپ بنزین الکتریکی در خودروهایی که بدون پیاده کردن باک امکان دسترسی به پمپ بنزین وجود ندارد، ابتدا بالابر مناسبی را در زیر باک قرار دهید (شکل ۲۷ــ۸). سپس با باز کردن پیچ تسمه‌های نگه‌دارنده‌ی باک، آن را تا اندازه‌ای پایین بیاورید که جدا کردن اتصالات الکتریکی و لوله‌های متصل به پمپ بنزین امکان‌پذیر شود.

۱ــ لوله‌ی بنزین
۲ــ اتصالات الکتریکی پمپ بنزین
۳ــ پوشش‌های حرارتی
۴ــ تسمه‌ی نگهدارنده‌ی باک

شکل ۲۷ــ۸

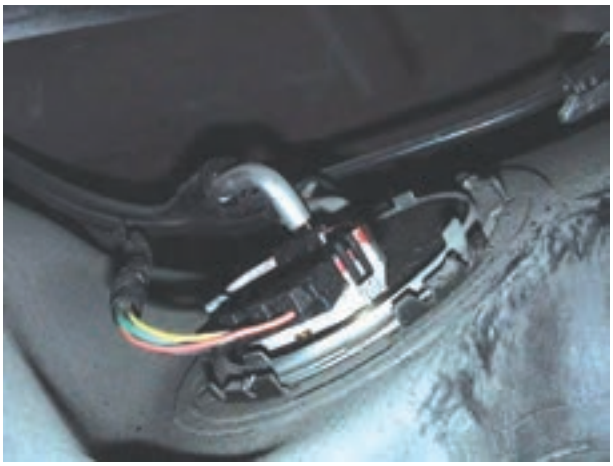

در شکل ۲۸ــ۸ لوله‌ها و اتصال الکتریکی پمپ بنزین دیده می‌شود.

شکل ۲۸ــ۸

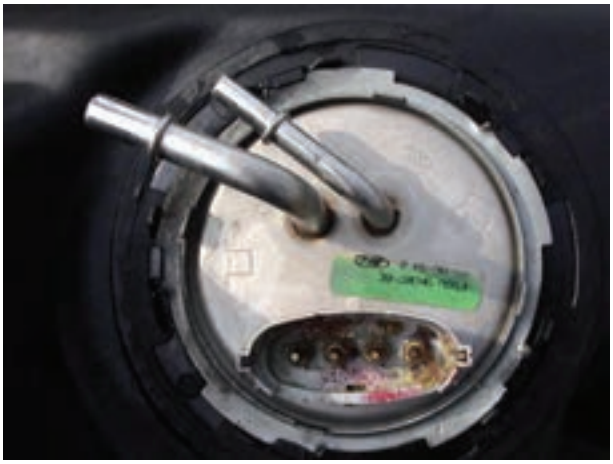

ــ لوله‌های انتقال بنزین و سیم‌های الکتریکی متصل به پمپ را جدا کنید (شکل ۲۹ــ۸). سپس با احتیاط باک را پایین آوردید و در فضای باز قرار دهید.

ــ با برس سیمی اطراف رینگ قفلی ثابت‌کننده‌ی پمپ بنزین را تمیز کنید. سپس با مواد شوینده بدنه‌ی باک را شست‌وشو دهید. دقت کنید در حین کار آب و مواد تمیزکننده وارد باک نشود.

شکل ۲۹ــ۸

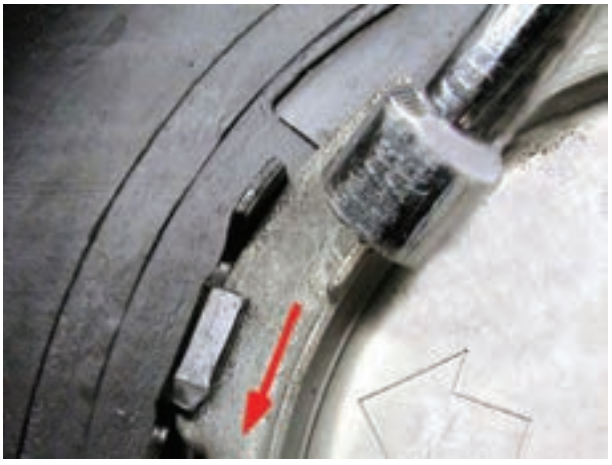

ــ اهرم فلزی مناسبی را انتخاب کنید و روی خار رینگ قفلی ثابت‌کننده‌ی صفحه‌ی بالایی پمپ بنزین قرار دهید (شکل ۳۰ــ۸). سپس با وارد نمودن ضربه‌های ملایم به وسیله‌ی چکش پلاستیکی، در جهت عکس حرکت عقربه‌های ساعت، رینگ قفلی را از محل خود آزاد کنید.

شکل ۳۰ــ۸

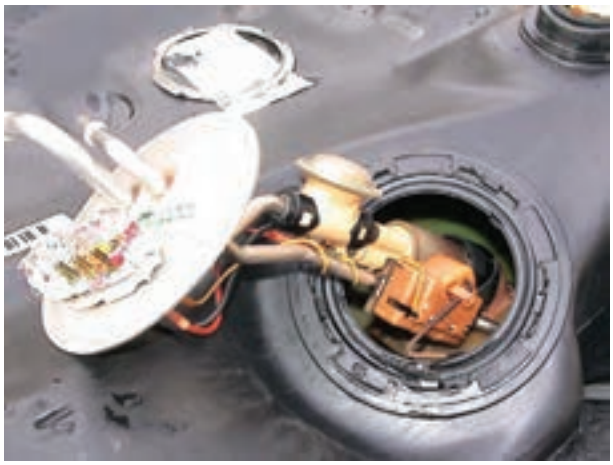

ــ مجموعه‌ی پمپ بنزین را با احتیاط از داخل باک خارج کنید. در شکل ۳۱ــ۸ نحوه‌ی بیرون آوردن پمپ بنزین الکتریکی از داخل باک خودرو دیده می‌شود.

شکل ۳۱ــ۸

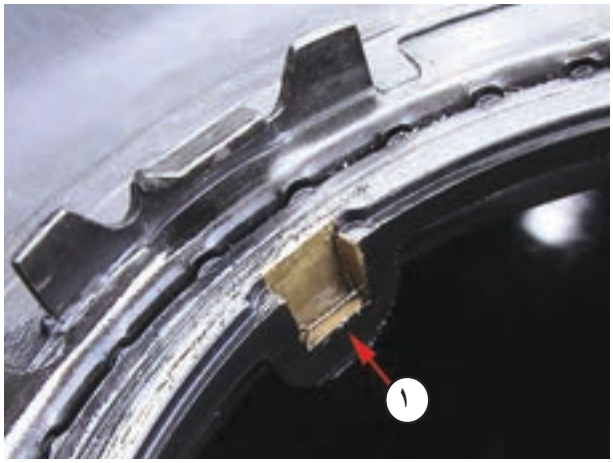

ــ دو عدد شیار تنظیم موقعیت در محل قرار گرفتن واحد باک در روی باک پیش‌بینی شده است (شکل ۳۲ــ۸ شماره‌ی ۱)، که هنگام سوار کردن مجموعه‌ی واحد باک، زائده‌های روی صفحه‌ی نگه‌دارنده در داخل شیارها قرار می‌گیرد، و از چرخش آن (مجموعه‌ی واحد باک) نسبت به باک خودرو جلوگیری می‌کند.

شکل ۳۲ــ۸

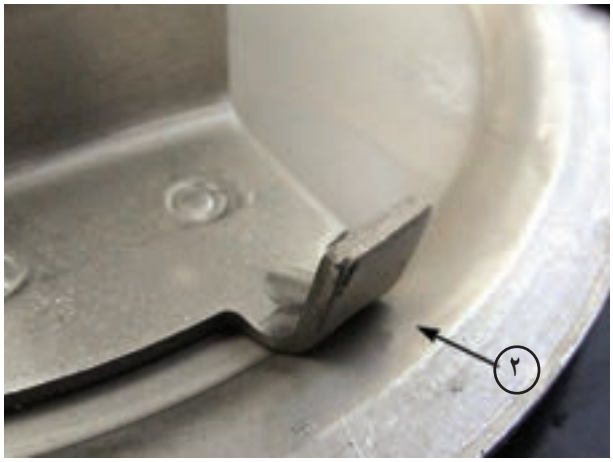

در شکل ۳۳ــ۸ زائده‌ی روی صفحه‌ی نگه‌دارنده با شماره‌ی (۲) نشان داده شده است.

شکل ۳۳ــ۸

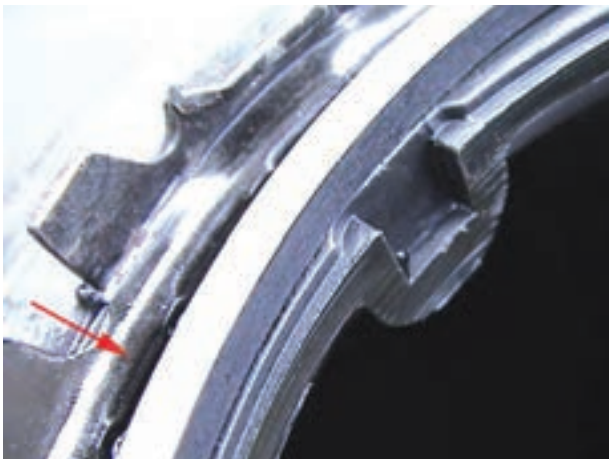

ــ واشر لاستیکی آب‌بندی‌کننده‌ی روی باک را بررسی کنید و درصورتی که واشر فرسوده شده باشد آن را با واشر نو و با همان مشخصات، تعویض کنید (شکل ۳۴ــ۸). در موقع سوار کردن واحد باک، واشر نو را به لایه‌ی نازکی از گریس (با پایه غیرنفتی) آغشته کنید.

شکل ۳۴ــ۸

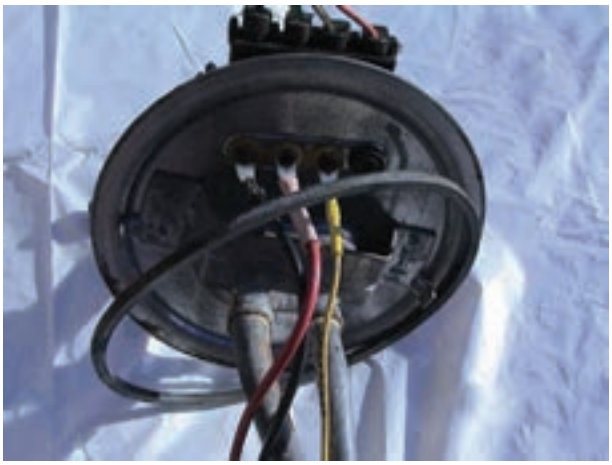

ــ سیم‌های متصل به پمپ بنزین و مقاومت متغیر باک با سه رنگ در شکل ۳۵ــ۸ دیده می‌شوند. سیم سیاه رنگ به ترمینال منفی پمپ الکتریکی، سیم قرمز رنگ به ترمینال مثبت پمپ الکتریکی و سیم زرد رنگ به مقاومت متغیر شناور متصل می‌شود. اتصال سیم‌ها و عایق‌بندی آن‌ها را کنترل کنید.

شکل ۳۵ــ۸

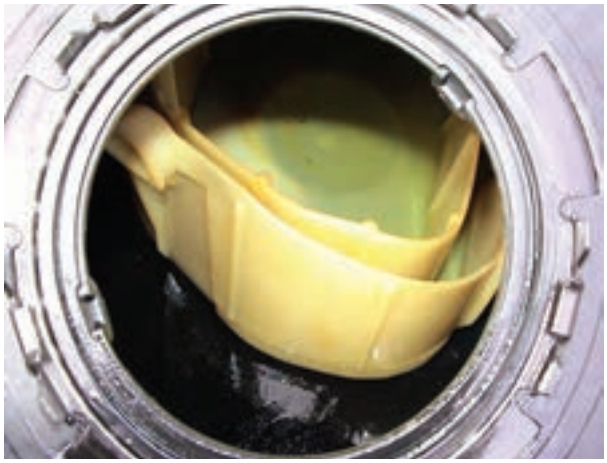

ــ در داخل باک محافظی پلاستیکی قرار دارد که مجموعه در داخل آن قرار می‌گیرد (شکل ۳۶ــ۸). فرم محافظ به‌گونه‌ای است که بنزین داخل باک به‌راحتی از طریق جداره‌ی آن وارد محفظه‌ی میانی می‌گردد و توسط پمپ به مدار سوخت‌رسانی ارسال می‌شود. این محافظ به منظور جلوگیری از ورود مواد ته‌نشین شده‌ی داخل باک خودرو طراحی و نصب شده است.

شکل ۳۶ــ۸

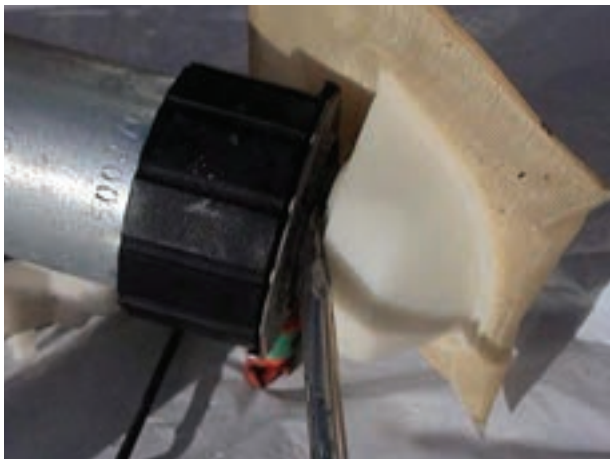

ــ صافی یا فیلتر انتهای پمپ بنزین قابل تعویض است. آن را از نظر سالم بودن بررسی کنید و در صورت نیاز به تعویض فیلتر، با اهرم کردن پیچ‌گوشتی دوسو (شکل ۳۷ــ۸)، صافی را از محل خود خارج کنید.

شکل ۳۷ــ۸

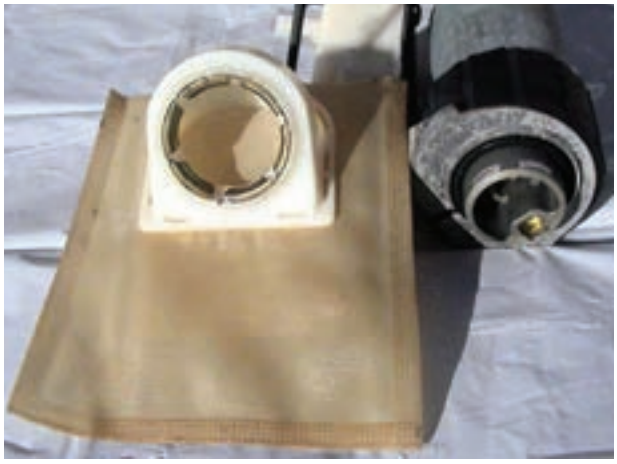

در شکل ۳۸ــ۸، صافیِ (فیلتر) جدا شده از پمپ و پمپ الکتریکی نشان داده شده است.

شکل ۳۸ــ۸

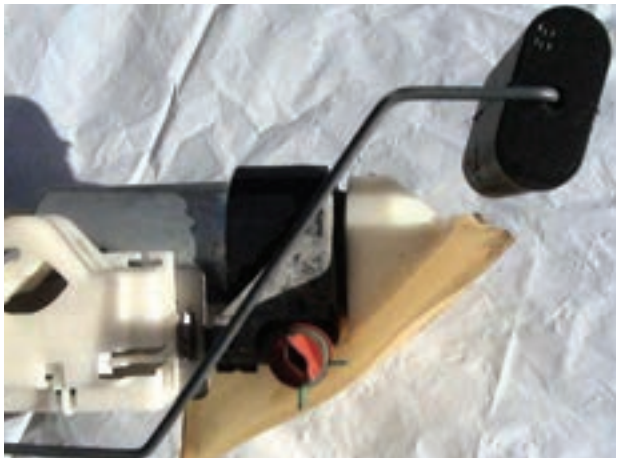

ــ درحالت خالی بودن باک، شناور در موقعیتی قرار می‌گیرد که حداقل فاصله را با صافی دارد (شکل ۳۹ــ۸). لذا هنگام نصب صافی نو دقت کنید تا همان شرایط قبل از تعویض ایجاد شود زیرا اشتباه در نصب صافی مانع کار شناور می‌شود.

شکل ۳۹ــ۸

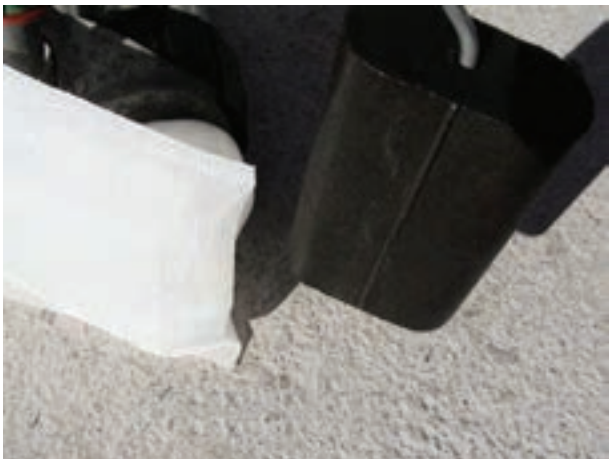

شکل ۴۰ــ۸ وضعیت شناور را پس از تعویض صافی نشان می‌دهد.

شکل ۴۰ــ۸

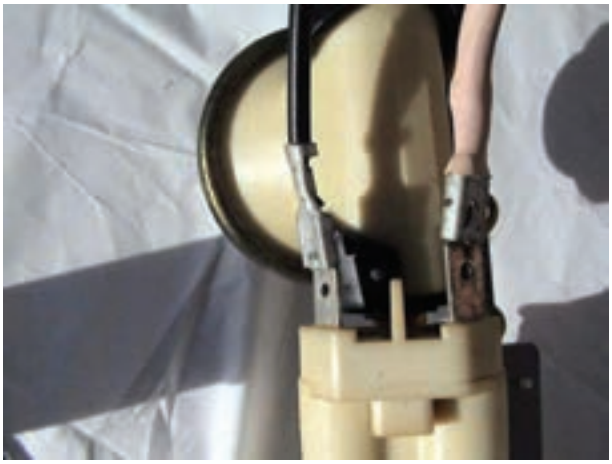

ــ برای بیرون آوردن پمپ الکتریکی، اتصال ترمینال‌های مثبت و منفی مربوط به موتور الکتریکی پمپ بنزین را با بیرون کشیدن سرسیم‌ها جدا کنید (شکل ۴۱ــ۸).

شکل ۴۱ــ۸

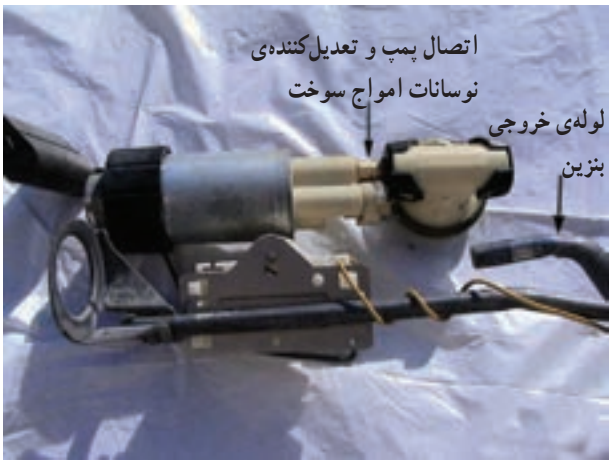

ــ پمپ الکتریکی از یک طرف به تعدیل‌کننده‌ی نوسانات امواج سوخت[1] و از طرف دیگر به صافی (فیلتر) متصل است. ابتدا محل اتصال پمپ و صافی را از داخل حلقه‌ی نگه‌دارنده آزاد و سپس تعدیل‌کننده‌ی فشار را از لوله‌ی خروجی بنزین جدا کنید (شکل ۴۲ــ۸).

شکل ۴۲ــ۸

۱ــ Baffle

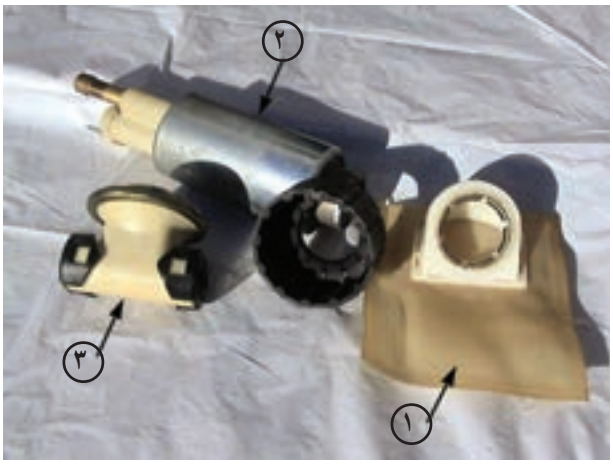

ــ تعدیل‌کننده‌ی نوسانات امواج سوخت را از پمپ الکتریکی جدا کنید. در شکل ۴۳ــ۸، صافی با شماره‌ی (۱) و پمپ بنزین الکتریکی با شماره‌ی (۲) و تعدیل‌کننده‌ی فشار با شماره‌ی (۳) دیده می‌شوند. مراحل سوار کردن پمپ بنزین الکتریکی عکس مراحل پیاده کردن آن است.

شکل ۴۳ــ۸

۶ــ۸ــ دستورالعمل سیم‌کشی مدار پمپ بنزین الکتریکی

زمان : ۲ ساعت

وسایل لازم:

ــ باتری

ــ سیم در رنگ‌های مورد نیاز

ــ سر سیم

ــ فیوز و جعبه فیوز

ــ پمپ بنزین برقی

ــ سوئیچ

سیم‌کشی مدار پمپ بنزین الکتریکی را به ترتیب زیر در تابلوی برق کارگاه اجرا کنید :

ــ سیم‌های مورد نیاز را آماده و سر سیم‌های مناسب را به سرِ قطعه سیم‌ها متصل کنید.

ــ اتصال سر سیم‌ها را عایق‌بندی کنید.

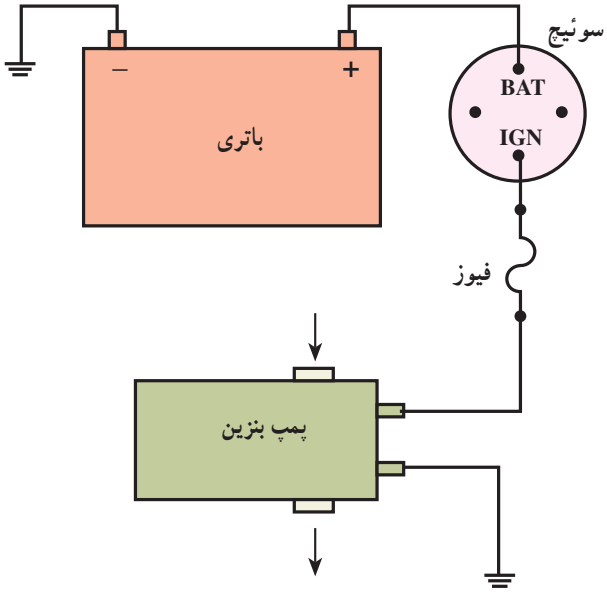

ــ مطابق با مدار الکتریکی شکل ۴۴ــ۸، سیم‌کشی را اجرا کنید.

ــ باتری را در مدار قرار دهید و صحت سیم‌کشی را ملاحظه کنید.

شکل ۴۴ــ۸

۷ــ۸ــ دستورالعمل آزمایش و عیب‌یابی مدار الکتریکی پمپ بنزین

زمان : $1\frac{1}{2}$ ساعت

وسایل لازم:

ــ لامپ یا چراغ آزمایش

ــ مولتی‌متر

ــ وسایل عایق‌کاری

برای آزمایش مدار الکتریکی پمپ بنزین به‌ترتیب زیر عمل کنید :

ــ سوکت اتصال سیم‌کشی مدار الکتریکی را از پمپ بنزین جدا کنید.

ــ یک سر سیم لامپ آزمایش را به ترمینال مثبت سوکت و سیم دیگر لامپ آزمایش را اتصال بدنه کنید (برای تشخیص سیم مثبت سوکت از کد رنگ سیم‌ها و نقشه‌ی مدار الکتریکی خودرو استفاده کنید). در شکل شماتیک ۴۵ــ۸ نحوه‌ی آزمایش نشان داده شده است.

سوئیچ اصلی موتور را در وضعیت (on) قرار دهید. روشن شدن لامپ آزمایش دلیل سالم بودن سیم‌کشی پمپ است.

ــ برای اندازه‌گیری ولتاژ سیم مثبت سوکت اتصال الکتریکی پمپ بنزین، ابتدا مولتی‌متر را برای اندازه‌گیری ولت تنظیم کنید و سپس سیم مثبت مولتی‌متر را به سیم مثبت سوکت متصل کنید.

ــ سیم منفی مولتی‌متر (سیاه‌رنگ) را به ترمینال سیم منفی سوکت وصل کنید.

ــ سوئیچ اصلی موتور را در وضعیت برقرار شدن مدار الکتریکی پمپ بنزین قرار دهید و مقدار ولتاژ اندازه‌گیری شده را یادداشت کنید. سپس آن را با مقدار ولتاژ توصیه شده در دفترچه راهنمای تعمیرات خودرو مقایسه کنید. در شکل ۴۶ــ۸ نحوه‌ی اندازه‌گیری ولتاژ مدار الکتریکی پمپ بنزین دیده می‌شود.

ــ برای آزمایش رله‌ی مدار الکتریکی پمپ بنزین ابتدا محل نصب رله را شناسایی کنید. برای این منظور از نقشه‌ی مدار الکتریکی ارائه شده در دفترچه‌ی راهنمای تعمیراتی خودرو استفاده نمایید. رله‌ی مدار الکتریکی پمپ بنزین معمولاً در روی

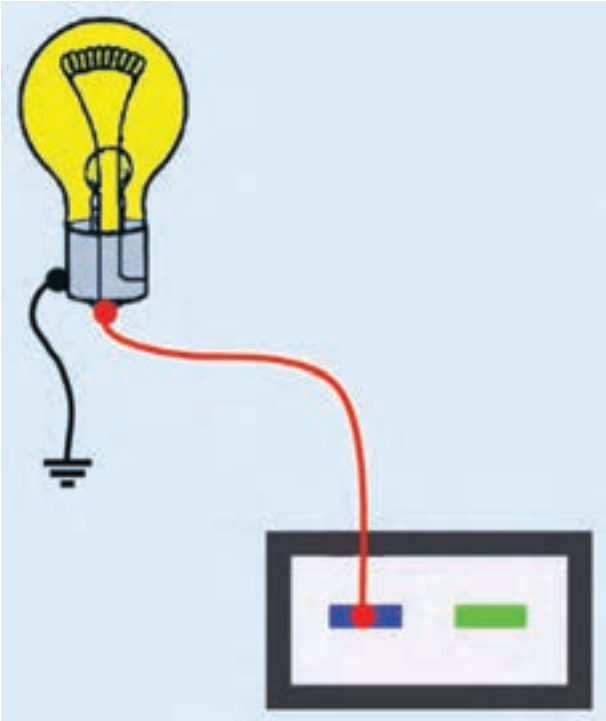

شکل ۴۵ــ۸ــ آزمایش سالم بودن سیم‌کشی

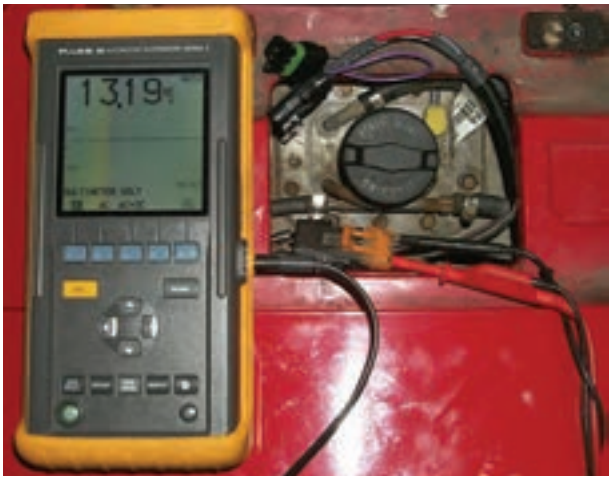

شکل ۴۶ــ۸ــ اندازه‌گیری ولتاژ مدار

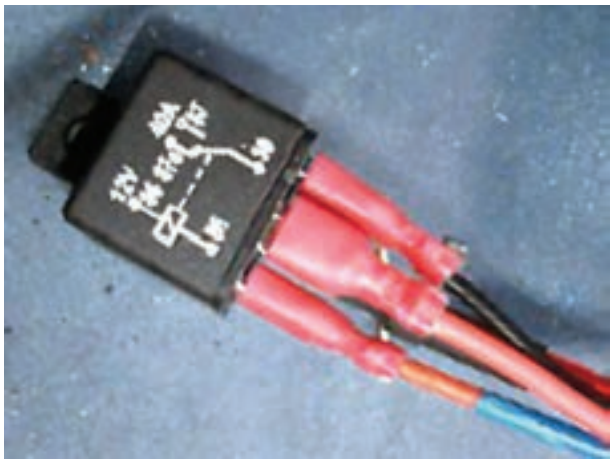

بدنه به‌وسیله‌ی پیچ نصب می‌شود. در شکل ۴۷ــ۸، رله‌ی پمپ‌بنزین یک نوع خودرو نشان داده شده است.

شکل ۴۷ــ۸ــ رله‌ی مورد استفاده در مدار الکتریکی پمپ بنزین

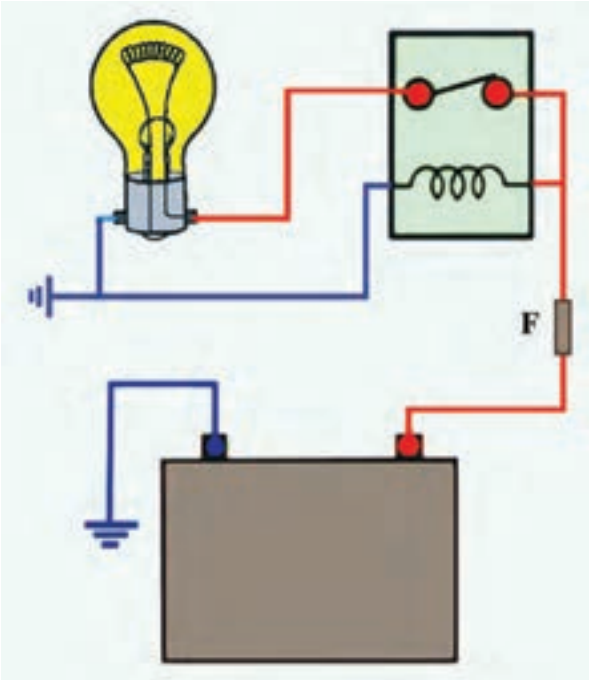

ــ برای آزمایش سالم بودن رله، اتصال لامپ و رله را به‌وسیله‌ی سیم رابط فیوزدار با باتری خودرو برقرار سازید. روشن شدن لامپ نشان‌دهنده‌ی سالم بودن رله‌ی پمپ بنزین است. درصورتی که لامپ روشن نشود دلیل معیوب بودن رله است. در این صورت لازم است رله‌ی پمپ بنزین را تعویض کنید. در شکل شماتیک ۴۸ــ۸، نحوی برقراری اتصال رله با باتری خودرو و قرار دادن لامپ آزمایش در مدار، به‌صورت شماتیک نشان داده شده است.

شکل ۴۸ــ۸ــ آزمایش رله پمپ بنزین

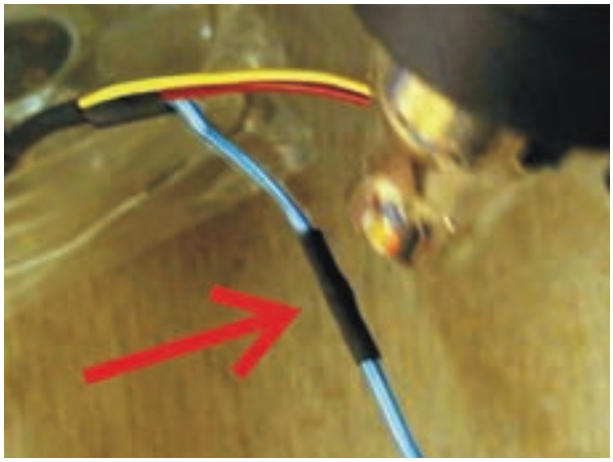

ــ در صورت قطع بودن سیم مدار الکتریکی و یا آسیب دیدن عایق سیم‌ها، ابتدا دو سر سیم را به یکدیگر لحیم‌کاری کنید و پس از قرار دادن عایق تیوبی در روی محل اتصال سیم‌ها، با استفاده از دمنده‌ی هوای گرم، عایق را حرارت دهید. انقباض عایق در اثر حرارت باعث پوشش محل اتصال و عایق‌کاری آن می‌شود. در شکل ۴۹ــ۸، حرارت دادن عایق دیده می‌شود.

شکل ۴۹ــ۸ــ عایق‌کاری محل اتصال سیم‌های مدار الکتریکی

آزمون پایانی (۸)

۱ــ وظیفه‌ی پمپ بنزین الکتریکی را توضیح دهید.

۲ــ پمپ بنزین الکتریکی به چند صورت در مدار سوخت‌رسانی قرار می‌گیرد؟ توضیح دهید.

۳ــ تفاوت‌های دو نوع پمپ بنزین نشان داده شده در شکل را توضیح دهید.

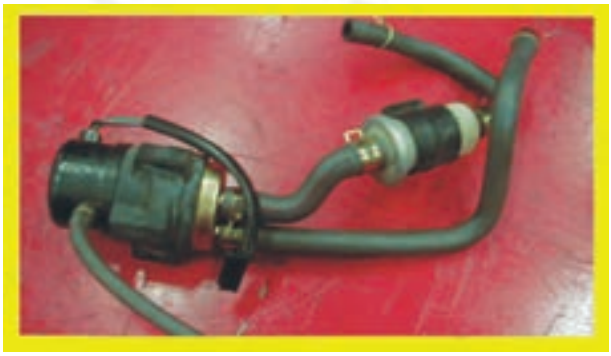

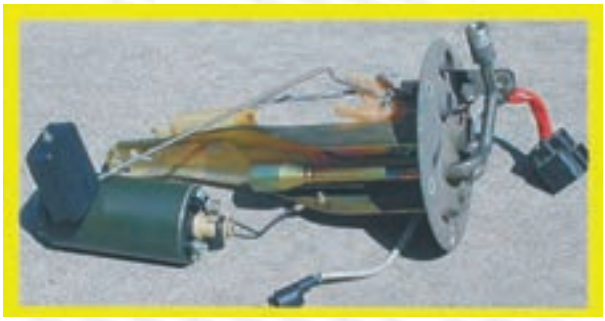

۴ــ قسمت‌های مختلف نشان داده شده در شکل را نام ببرید.

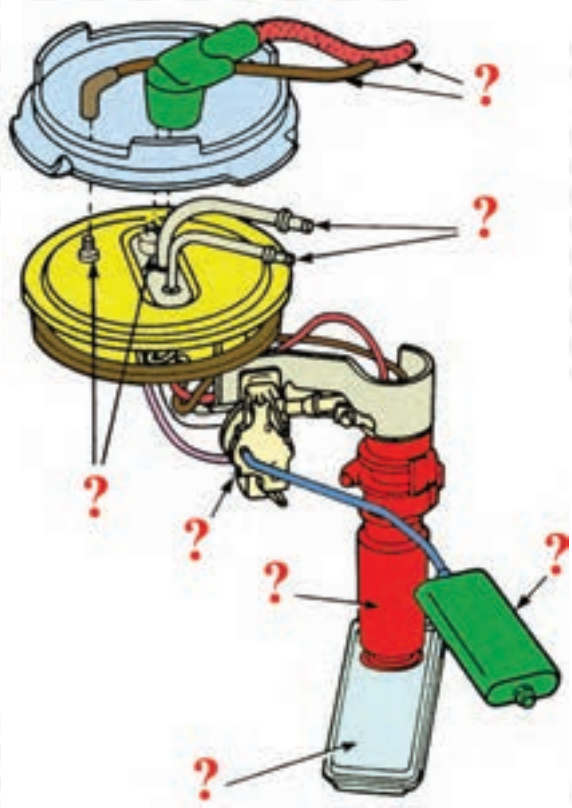

۵ــ قطعه‌ی نشان داده شده در شکل چه تفاوتی با یکدیگر دارند؟ توضیح دهید.

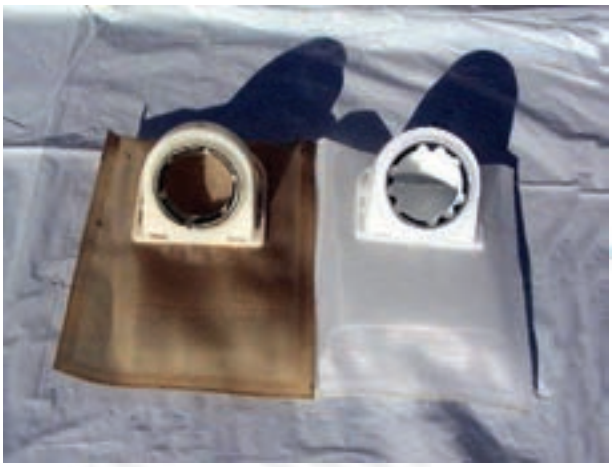

۶ــ طرز کار پمپ بنزین الکتریکی دیافراگمی را در حالت‌های مکش و ارسال سوخت توضیح دهید.

۷ــ آزمایش نشان داده شده در شکل را توضیح دهید.

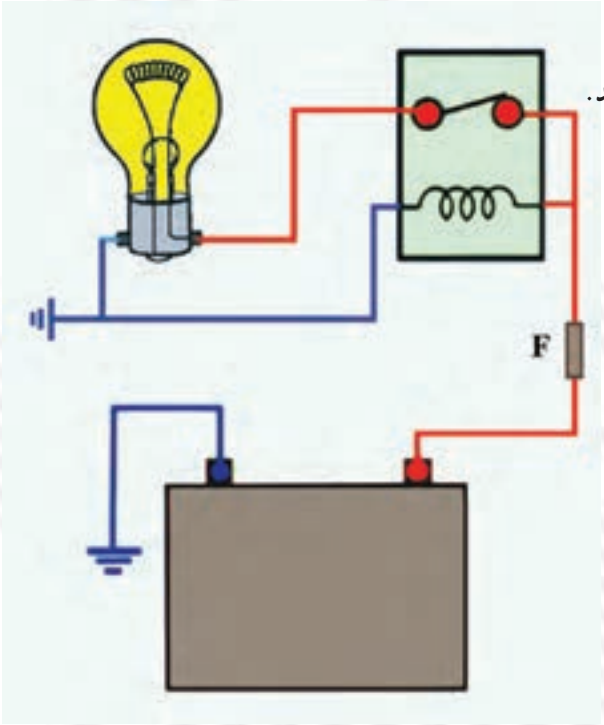

۸ــ شکل مقابل را توضیح دهید.

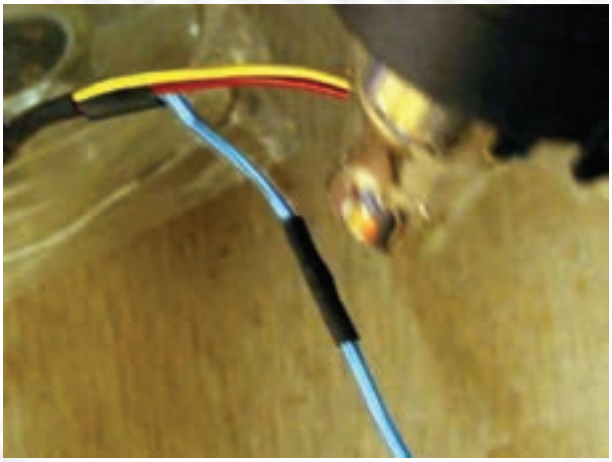

واحد کار نهم

توانایی پیاده و سوارکردن کویل خودروها

هدف کلی

پیاده و سوار کردن کویل از روی خودرو

هدف‌های رفتاری: از فراگیرنده انتظار می‌رود پس از آموزش این واحد کار بتواند :

۱ــ وظیفه‌ی کویل را در مدار جرقه‌زنی خودرو توضیح دهد ؛
۲ــ ساختمان کویل را توضیح دهد ؛
۳ــ طرز کار کویل را شرح دهد ؛
۴ــ کویل را از روی خودرو پیاده و سوار کند ؛
۵ــ کویل را آزمایش و راه‌اندازی کند.

ساعات آموزش		
نظری	عملی	جمع
۱	۳	۴

پیش‌آزمون (۹)

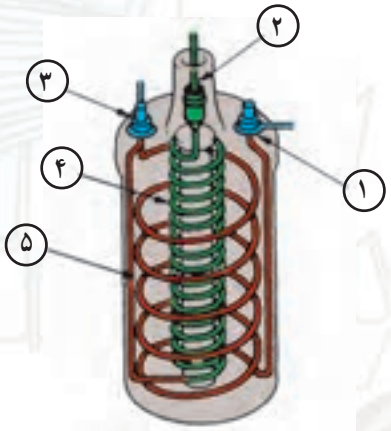

۱ــ در شکل زیر نام اجزای شماره ۱ تا ۵ را روی شکل بنویسید.

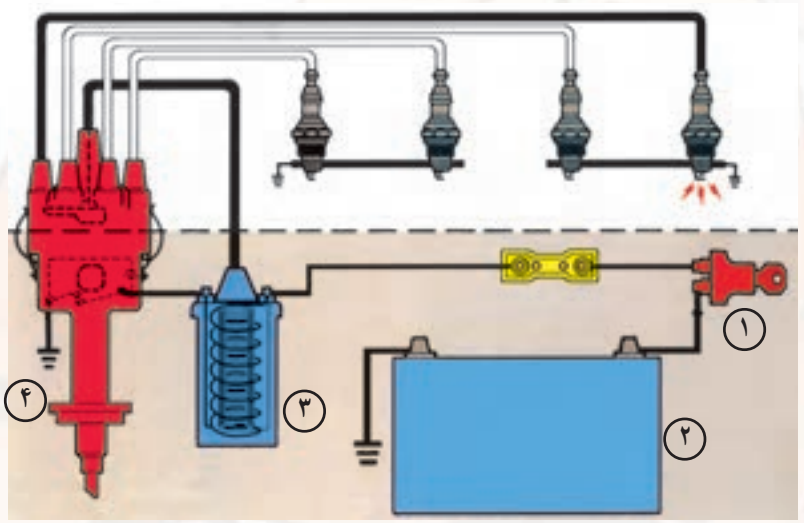

۲ــ در مدار شماتیک جرقه، نام چهار قطعه‌ی شماره‌گذاری شده را بنویسید.

۱ــ ؟

۲ــ ؟

۳ــ ؟

۴ــ ؟

۳ــ اجزای تشکیل‌دهنده‌ی ساختمان کویل را نام ببرید.

۴ــ به چه منظور از کویل در مدار جرقه‌زنی خودرو استفاده می‌شود؟

الف ــ افزایش ولتاژ باتری

ب ــ افزایش شدت جریان باتری

ج ــ انتقال برق باتری به شمع‌ها

د ــ تقسیم ولتاژ بین شمع‌های موتور

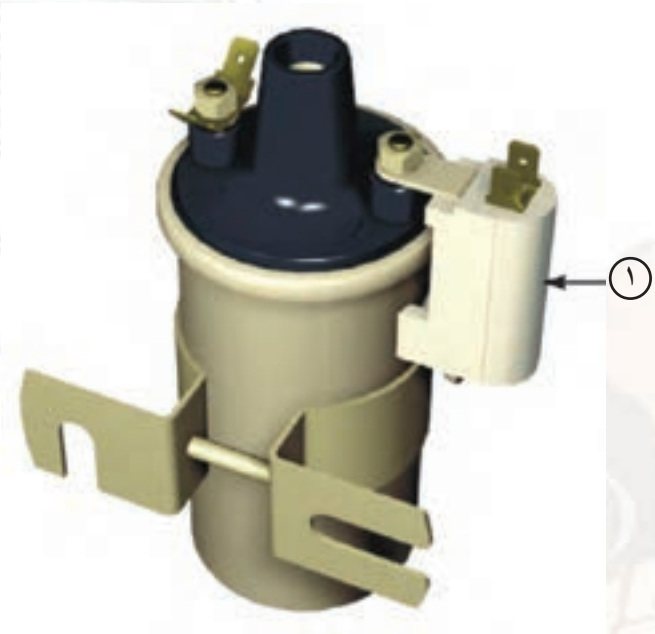

۵ــ نام قطعه‌ی شماره ۱ را بنویسید.

۱ــ۹ــ کویل

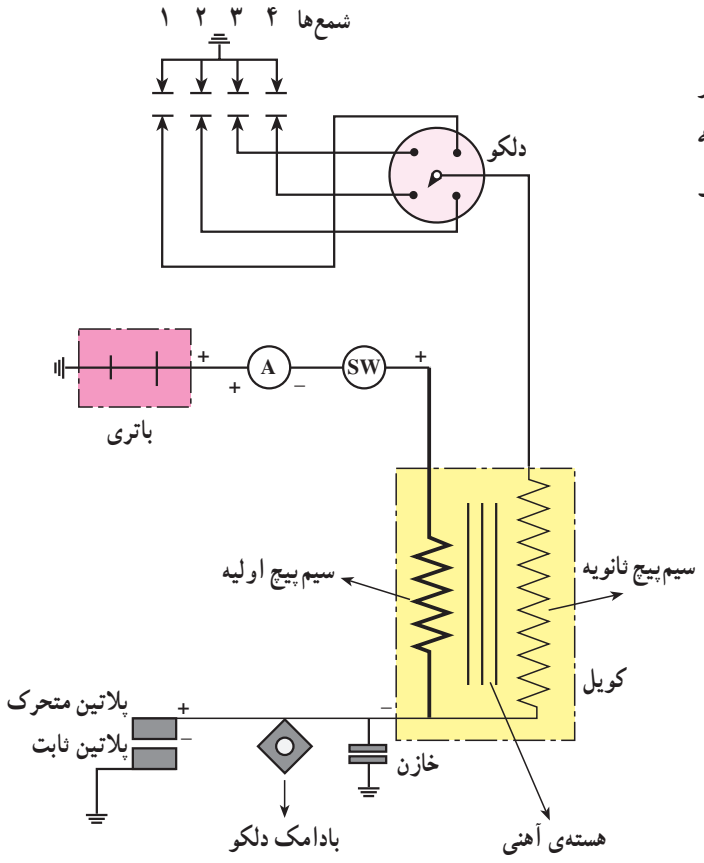

کویل نوعی ترانسفورماتور افزاینده‌ی ولتاژ است که در مدار جرقه‌زنی خودرو قرار می‌گیرد و ولتاژ ۱۲ ولتی باتری را به حدود ۲۰۰۰۰ تا ۲۴۰۰۰ ولت، برحسب نیاز و بر مبنای شرایط مختلف از کار موتور، افزایش می‌دهد (شکل ۱ــ۹).

شکل ۱ــ۹ــ مدار جرقه

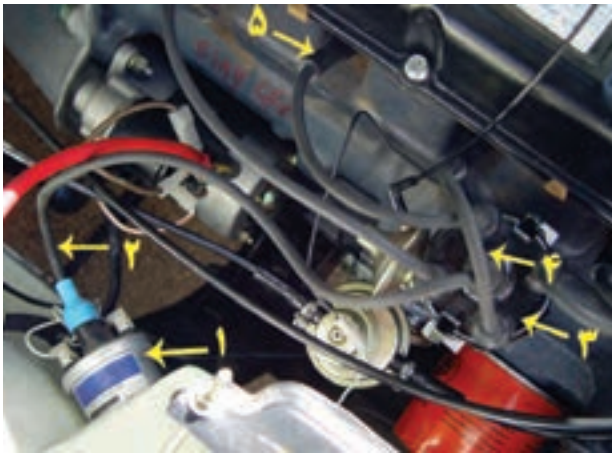

ولتاژ در کویل تا اندازه‌ای افزایش می‌یابد که بتواند در الکترودهای شمع ایجاد جرقه کند. لذا «فاصله‌ی دهانه‌ی پلاتین و الکترودهای شمع»، نسبت اختلاط بنزین و هوا و «نسبت تراکم موتور و دمای موتور» از عوامل مؤثر در افزایش ولتاژ جرقه‌اند. در شکل ۲ــ۹، محل نصب کویل و ارتباط آن با سایر اجزای سیستم جرقه‌زنی نشان داده شده است.

۱ــ کویل
۲ــ وایر کویل به دلکو
۳ــ دلکو
۴ــ وایر شمع‌ها
۵ــ شمع‌ها

شکل ۲ــ۹

۲ــ۹ــ ساختمان کویل

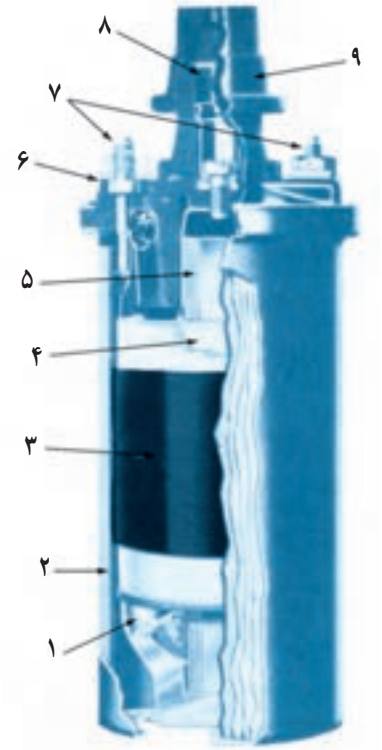

ساختمان کویل[1] از قسمت‌های اصلی زیر تشکیل یافته است :

ــ بدنه یا پوسته‌ی کویل

ــ هسته‌ی کویل

ــ سیم‌پیچ اولیه

ــ سیم‌پیچ ثانویه

ــ مقاومت کویل (شکل ۳ــ۹).

۱ــعایق ۲ــبدنه‌ی کویل ۳ــسیم‌پیچ اولیه ۴ــسیم‌پیچ ثانویه ۵ــهسته ۶ــ درپوش کویل ۷ــ ترمینال ورودی و خروجی سیم‌پیچ اولیه‌ی کویل (ولتاژ پایین) ۸ــ ترمینال خروجی کویل (ولتاژ بالا) ۹ــ کلاهک لاستیکی

شکل ۳ــ۹

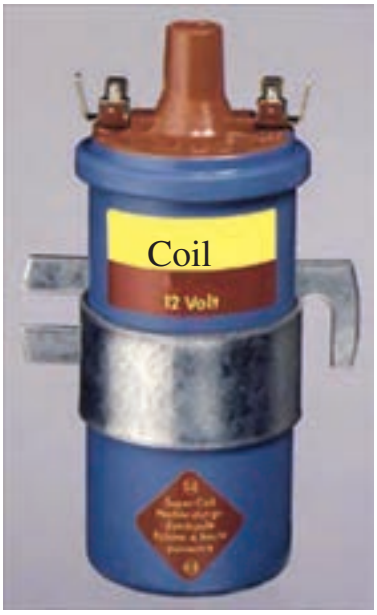

۱ــ۲ــ۹ــ بدنه یا پوسته: بدنه یا پوسته‌ی کویل معمولاً از فلزاتی مانند آلیاژ آلومینیم و ...، که ضریب انتقال حرارتی بالایی دارند، ساخته می‌شود. انتقال حرارت از طریق پوسته‌ی کویل باعث خنک شدن بهتر سیم‌پیچ‌ها می‌شود و از آسیب دیدن آن‌ها جلوگیری می‌کند. معمولاً در داخل پوسته‌ی کویل روغن مخصوص ریخته می‌شود، که ضمن دارا بودن خاصیت هدایت و انتقال حرارت، عایق الکتریسیته نیز هست و از اتصال کوتاه شدن حلقه‌های سیم‌پیچ‌ها جلوگیری می‌کند (شکل ۴ــ۹).

شکل ۴ــ۹

۱ــ Coil

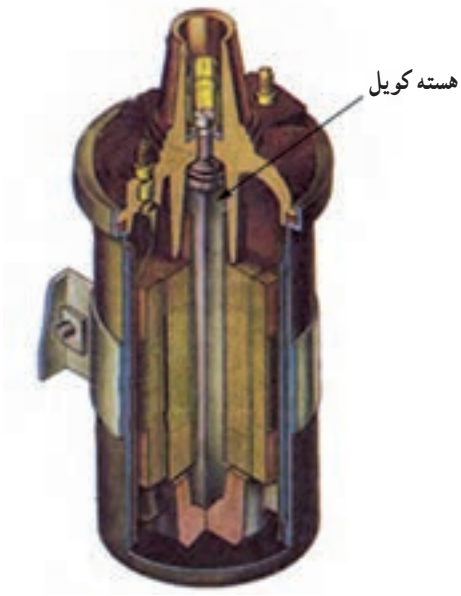

۲ــ۲ــ۹ــ هسته‌ی کویل: هسته‌ی کویل از ورقه‌های فولاد آلیاژی مانند آلیاژ فولاد با کُرم، سیلیسیم، نیکل و منگنز ساخته می‌شود. ضخامت ورقه‌های هسته بین ۰/۵ تا ۱/۵ میلی‌متر انتخاب و ورقه‌ها به وسیله‌ی لاک یا کاغذ نسبت به هم عایق‌بندی می‌شوند. عایق‌کاری ورقه‌ها به منظور جلوگیری از گرم شدن هسته‌ی کویل صورت می‌گیرد (شکل ۵ــ۹).

شکل ۵ــ۹

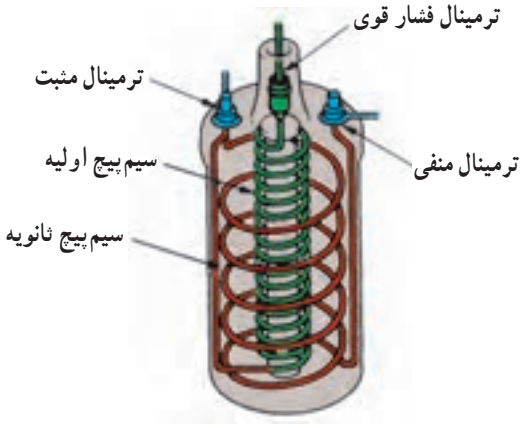

۳ــ۲ ــ۹ ــ سیم‌پیچ‌های اولیه و ثانویه‌ی کویل: در شکل (۶ــ۹) سیم‌پیچ اولیه‌ی کویل از ۲۰۰ الی ۳۰۰ حلقه سیم به قطر یک میلی‌متر تشکیل شده که دارای عایق لاکی است.

سیم‌پیچ ثانویه‌ی کویل نیز دارای ۱۵۰۰۰ الی ۲۵۰۰۰ حلقه است، که قطر سیم آن $\frac{۱}{۱۰}$ میلی‌متر و با عایق لاکی و لایه‌های کاغذگذاری شده روی هسته قرار می‌گیرد.

شکل ۶ــ۹

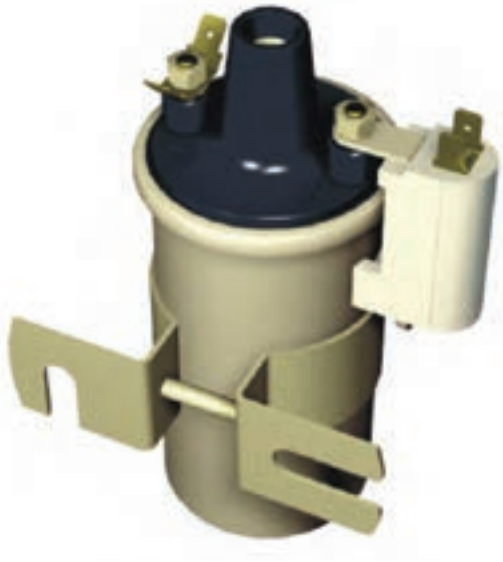

۴ــ۲ــ۹ــ مقاومت کویل: مقاومت کویل عبارت از یک کنترل‌کننده‌ی حفاظتی است که مقدار جریان (آمپر) مدار اوّلیه را تنظیم می‌کند تا گرمای ایجاد شده در کویل از حدّ معینی بالاتر نرود (شکل ۷ــ۹).

مقاومت کویل در مدار اوّلیه و به صورت سری قرار می‌گیرد.

شکل ۷ــ۹

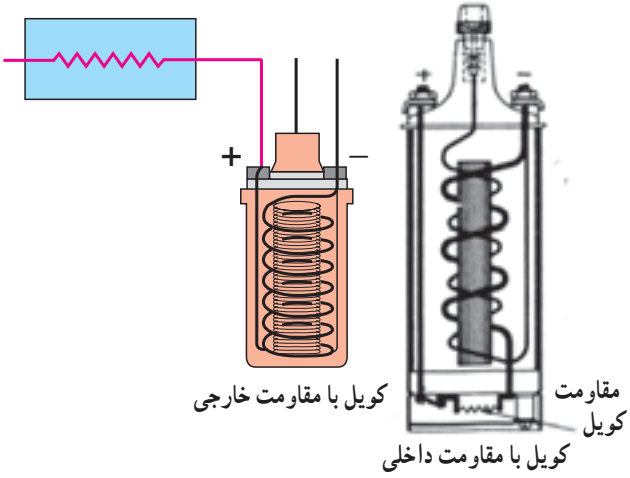

مقاومت کویل به دو صورت خارجی یا داخلی در مدار اولیه قرار می‌گیرد. در شکل ۸ــ۹ نحوه‌ی قرار گرفتن مقاومت، به دو صورت ذکر شده، دیده می‌شود.

شکل ۸ــ۹

۳ــ۹ــ ترمینال‌های کویل

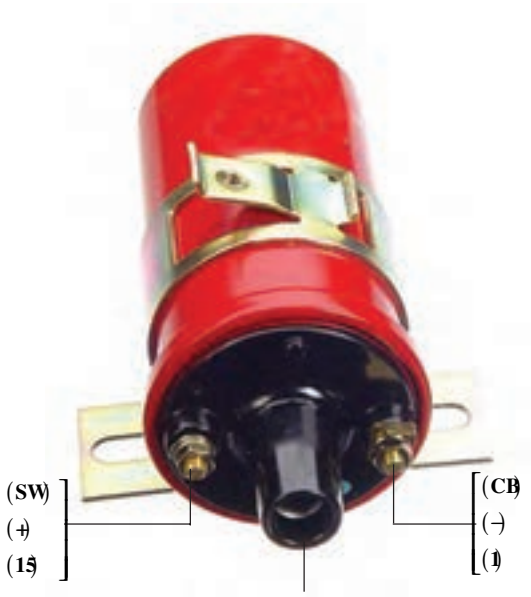

کویل دارای سه ترمینال است :

ــ ترمینال برج وسط کویل (فشار قوی) که به وسیله‌ی وایر از طریق درِ دلکو و زغال مرکزی به چکش برق داخل دلکو متصل است.

ــ ترمینال ورودی (فشار ضعیف) که با علائم (SW)،(+) و یا شماره‌ی (۱۵) مشخص می‌شود.

ــ ترمینال خروجی (فشار ضعیف) که با علائم (CB)،(−) و یا شماره‌ی (۱) در روی کویل مشخص می‌شود (شکل ۹ــ۹).

شکل ۹ــ۹

۴ــ۹ــ طرز کار کویل

همان‌گونه که گفته شد کویل در مدار سیستم جرقه‌زنی خودرو قرار می‌گیرد و ولتاژ لازم و مورد نیاز را برای زدن جرقه بین الکترودهای شمع موتور تأمین می‌کند.

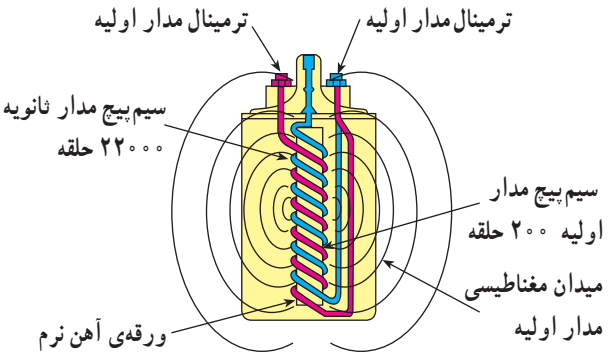

در حالت باز بودن سوییچ جرقه، هنگامی که دهانه‌ی پلاتین‌های دلکو روی هم قرار دارند، جریان الکتریکی باتری از ترمینال ورودی (SW) وارد سیم‌پیچ اولیه می‌گردد و سپس از طریق ترمینال خروجی کویل (CB) و پلاتین دلکو اتصال بدنه می‌شود. عبور جریان الکتریکی از سیم‌پیچ اوّلیه باعث ایجاد میدان مغناطیسی می‌شود (شکل ۱۰ــ۹) و هسته‌ی کویل خاصیت آهن‌ربایی پیدا می‌کند.

شکل ۱۰ــ۹

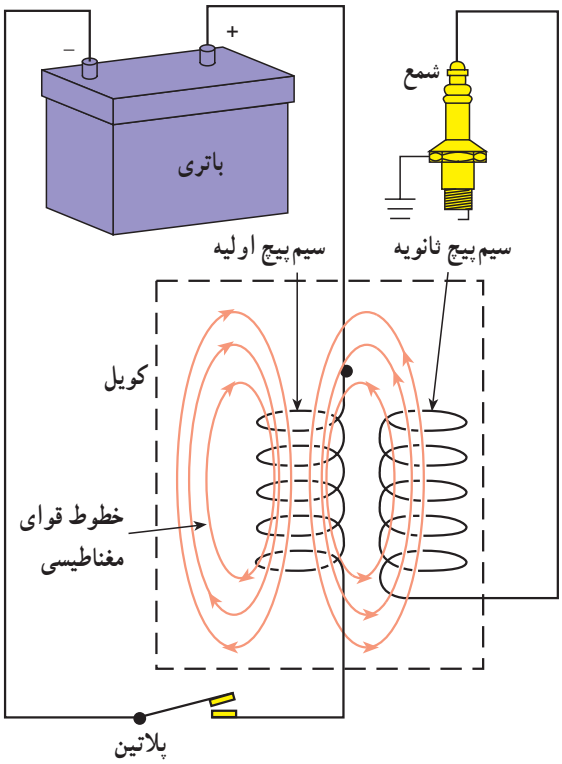

در زمان کار موتور، در لحظه‌ای که دهانه‌ی پلاتین‌ها توسط حرکت میل بادامک‌دار دلکو از یکدیگر جدا می‌شوند (شکل ۱۱ــ۹)، مدار اوّلیه قطع می‌شود و باعث ریزش میدان مغناطیسی هسته می‌گردد. با ریزش خطوط قوای مغناطیسی، ولتاژ بسیار بالایی در سیم‌پیچ ثانویه‌ی کویل القا می‌گردد، که این جریان از طریق وایر ترمینال مرکزی کویل به چکش برق منتقل می‌شود و به شمع می‌رسد.

شکل ۱۱ــ۹

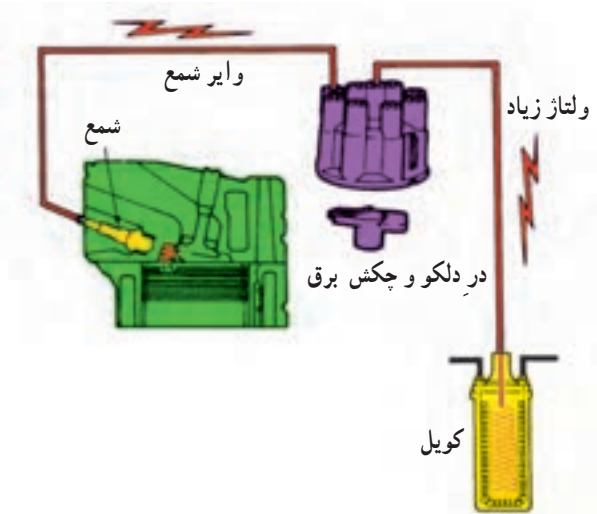

در شکل ۱۲ــ۹، مسیر انتقال ولتاژ تولید شده به شمع موتور دیده می‌شود.

شکل ۱۲ــ۹

۵ــ۹ــ پلاریته‌ی کویل

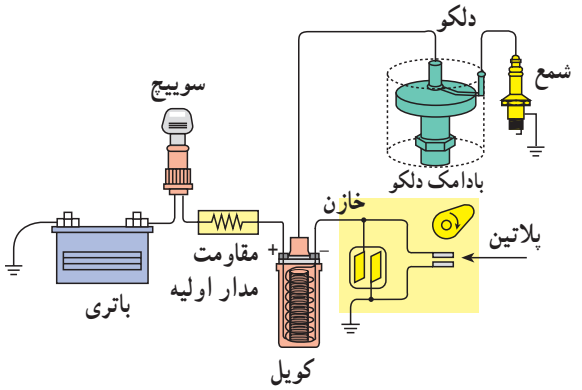

ترمینال ورودی کویل، (SW) یا (+)، به سوییچ جرقه و ترمینال خروجی کویل، (CB) یا (−)، به پلاتین مثبت (پلاتین متحرک) دلکو متصل می‌شود. در این حالت جرقه‌ی ایجاد شده در شمع‌های موتور از الکترود مرکزی به سمت الکترود کناری (پایه‌ی منفی) پرش می‌کند (اتصال صحیح کویل در مدار جرقه، شکل ۱۳ــ۹). در صورتی که اتصال سیم‌های ورودی و خروجی

شکل ۱۳ــ۹

کویل جابه‌جا بسته شود، جهت جرقه در شمع‌ها از پایه‌ی منفی به سمت الکترود مرکزی خواهد بود. در این شرایط به سبب این‌که مسیر حرکت ولتاژ قوی کویل از طریق بدنه است، به میزان ۱۵ الی ۳۰ درصد از قدرت جرقه کاسته می‌شود و لذا کار موتور در حالت‌های سرد بودن موتور، فرسوده بودن شمع‌ها، زیاد بودن فاصله‌ی دهانه شمع‌ها، غنی‌بودن سوخت و ... مطلوب نخواهد شد.

برای اطمینان از صحت عمل جرقه یا اتصال صحیح کویل در مدار جرقه به ترتیب زیر عمل کنید :

ــ وایر یکی از شمع‌ها را جدا کنید و در فاصله‌ی حدود یک سانتی‌متری شمع نگه‌دارید.

ــ قسمت گرافیتی مداد را در فاصله‌ی ما بین شمع و وایر قرار دهید و موتور را روشن کنید.

ــ هنگام ایجاد جرقه، به حرکت شعله دقت کنید. اگر شعله از طرف گرافیت مداد به سمت شمع باشد نشانه‌ی پلاریته‌ی صحیح کویل است (شکل ۱۴ــ۹ــ الف) ولی در صورتی که شعله از گرافیت مداد به سمت وایر پخش شود نشان‌دهنده‌ی اتصال غلط کویل در مدار جرقه است (شکل ۱۴ــ۹ــ ب).

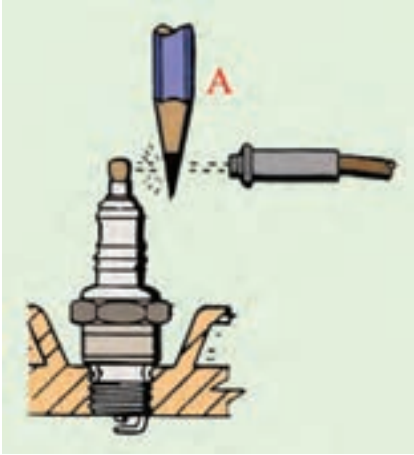

الف ــ پلاریته‌ی صحیح

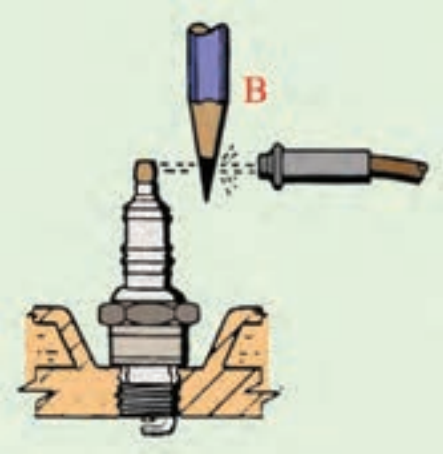

ب ــ پلاریته‌ی غلط

شکل ۱۴ــ۹ــ آزمایش پلاریته‌ی کویل به وسیله‌ی گرافیت

پلاریته‌ی صحیح کویل را می‌توان با دستگاه آزمایش (اسیلسکوپ) به‌طور دقیق آزمایش نمود. در شکل ۱۵ــ۹ موج الگوی مدار ثانویه دیده می‌شود.

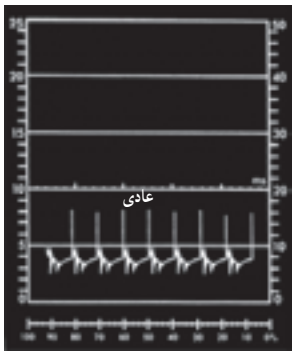

پلاریته‌ی صحیح کویل

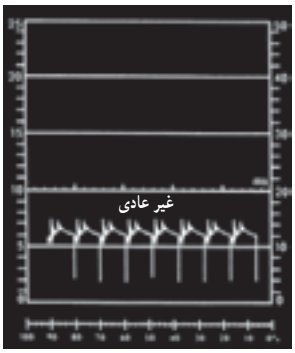

پلاریته‌ی معکوس کویل

شکل ۱۵ــ۹

۶ــ۹ــ دستورالعمل آزمایش کویل به وسیله‌ی اهم‌متر

زمان : ۱ ساعت

وسایل لازم:

ــ کویل

ــ اهم‌متر

برای آزمایش اتصال بدنه شدن سیم‌پیچ اولیه‌ی کویل به ترتیب زیر اقدام کنید (شکل ۱۶ ــ۹).

ــ سلکتور اهم‌متر را برای اندازه‌گیری اهم تنظیم کنید.

ــ سیم مثبت (قرمز رنگ) اهم‌متر را به ترمینال مثبت یا (SW) کویل وصل کنید.

ــ سیم منفی (سیاه رنگ) اهم‌متر را به بدنه‌ی کویل متصل کنید.

ــ حرکت عقربه‌ی اهم‌متر نشان‌دهنده‌ی اتصال بدنه شدن سیم‌پیچ اولیه‌ی کویل است.

برای آزمایش اتصال بدنه شدن سیم‌پیچ ثانویه‌ی کویل به ترتیب زیر عمل کنید :

ــ سلکتور اهم‌متر را برای اندازه‌گیری اهم‌تنظیم کنید.

ــ یکی از سیم‌های اهم‌متر را به ترمینال خروجی کویل به دلکو که با علامت (CB) یا (ــ) مشخص شده است متصل کنید (شکل ۱۷ــ۹).

ــ سیم دیگر اهم‌متر را به بدنه‌ی کویل متصل کنید. (دقت کنید رنگ روی بدنه‌ی کویل مانع اتصال نشود).

ــ حرکت عقربه‌ی اهم‌متر نشان‌دهنده‌ی اتصال بدنه شدن سیم‌پیچ ثانویه‌ی کویل است.

برای آزمایش سالم بودن سیم‌پیچ ثانویه‌ی کویل به ترتیب زیر عمل کنید :

ــ سلکتور اهم‌متر را برای اندازه‌گیری اهم تنظیم کنید.

ــ یکی از سیم‌های اهم‌متر را به سیم خروجی کویل به دلکو که با علامت (CB) یا (ــ) مشخص شده است متصل کنید (شکل ۱۸ــ۹).

ــ سیم دیگر اهم‌متر را به ترمینال برج وسط کویل (محل اتصال وایر) متصل کنید.

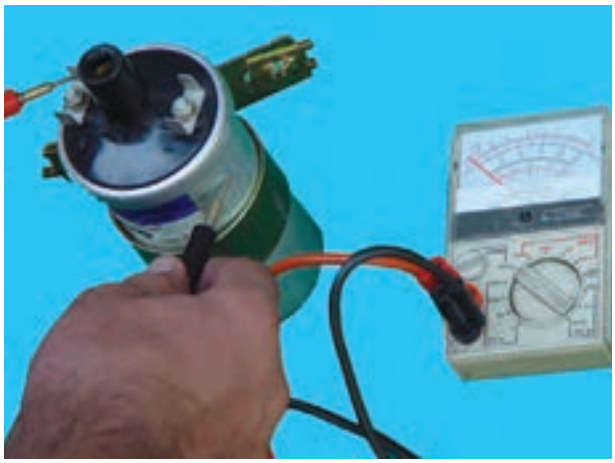

شکل ۱۶ــ۹

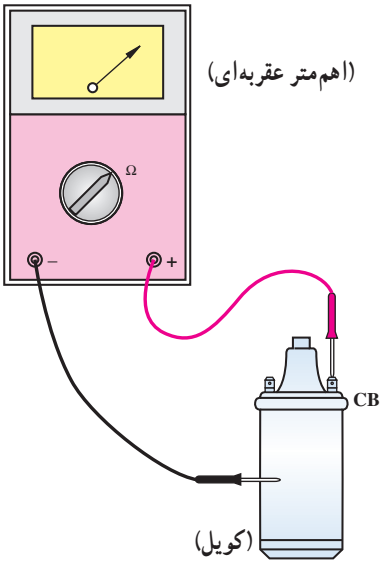

شکل ۱۷ــ۹

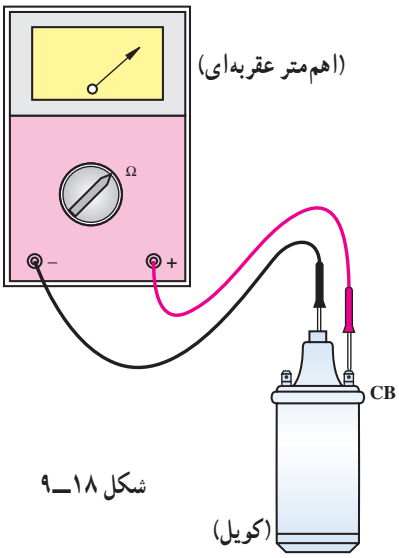

شکل ۱۸ــ۹

ــ حرکت عقربه‌ی اهم‌متر نشان‌دهنده‌ی سالم بودن سیم‌پیچ ثانویه‌ی کویل است.

ــ در صورتی که عقربه‌ی اهم‌متر حرکت نکند، علامت آن است که سیم‌پیچ ثانویه‌ی کویل قطع است.

برای آزمایش اتصال کوتاه شدن سیم‌پیچ اولیه و نیم‌سوز بودن آن به ترتیب زیر عمل کنید :

ــ سیم مثبت و منفی اهم‌متر را به ترمینال‌های مثبت و منفی یا (SW) و (CB) کویل متصل کنید.

ــ مقدار اهم (مقاومت) اندازه‌گیری شده را با مقدار مقاومت ارائه شده توسط کارخانه‌ی سازنده‌ی کویل مقایسه کنید. اگر مقدار مقاومت اندازه‌گیری شده کم‌تر باشد نشان‌دهنده‌ی اتصال کوتاه سیم‌پیچ اولیه یا نیم‌سوز شدن کویل است. در صورتی که اطلاعات کارخانه‌ی سازنده‌ی کویل را در اختیار ندارید مقدار مقاومت کویل نو با همان مشخصات را اندازه‌گیری و با مقدار اهم به‌دست آمده در آزمایش مقایسه کنید.

ــ در صورتی که عقربه‌ی اهم‌متر حرکت نکند دلیل قطع بودن سیم‌پیچ اوّلیه کویل است.

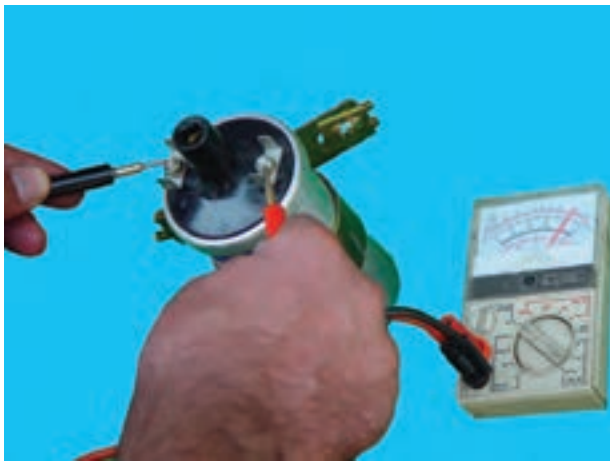

ــ در شکل ۱۹ــ۹، نحوه‌ی آزمایش کویل دیده می‌شود.

شکل ۱۹ــ۹

۷ــ۹ــ دستورالعمل آزمایش کویل به وسیله‌ی لامپ آزمایش

زمان : ۱ ساعت

وسایل لازم:

ــ باتری

ــ کویل

ــ لامپ آزمایش

ــ سیم رابط

برای آزمایش سیم‌پیچ اوّلیه‌ی کویل به ترتیب زیر عمل کنید :

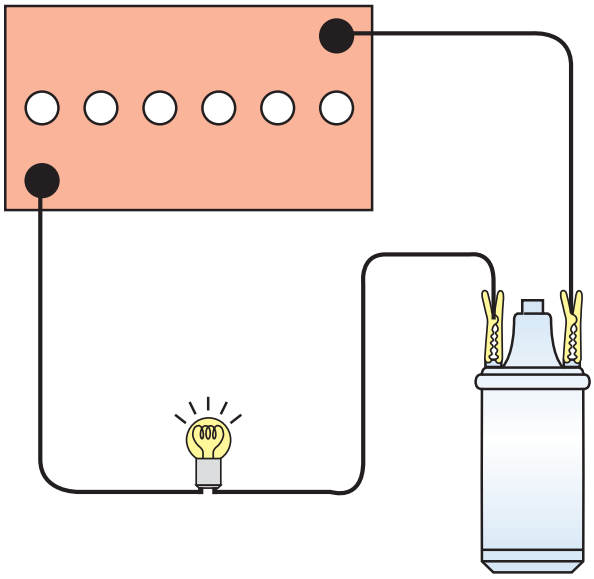

ــ یک سر سیم لامپ آزمایش را به ترمینال مثبت یا (SW) کویل و سر دیگر سیم لامپ را به مثبت باتری متصل کنید (شکل ۲۰ــ۹).

شکل ۲۰ــ۹

ــ ترمینال منفی یا (CB) کویل را به وسیله‌ی سیم رابط به ترمینال قطب منفی باتری وصل کنید.

ــ روشن شدن لامپ دلیل سالم بودن سیم‌پیچ اوّلیه‌ی کویل است.

برای آزمایش اتصال بدنه‌ی کویل به ترتیب زیر عمل کنید :

ــ یک سر سیم لامپ آزمایش را به بدنه‌ی کویل و سر دیگر آن را به ترمینال یکی از قطب‌های باتری متصل کنید.

ــ به وسیله‌ی سیم رابط اتصال قطب دیگر باتری را با ترمینال مثبت یا منفی کویل، برقرار کنید.

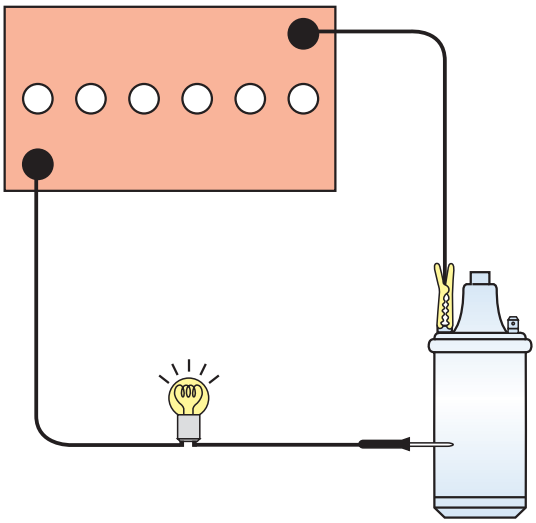

ــ روشن شدن لامپ دلیل اتصال بدنه‌ی سیم‌پیچ اوّلیه‌ی کویل است (شکل ۲۱ــ۹).

شکل ۲۱ــ۹

برای آزمایش اتصال بدنه‌ی سیم‌پیچ اوّلیه‌ی کویل در روی خودرو به ترتیب زیر عمل کنید :

ــ سیم ترمینال کویل به دلکو (CB) یا (ــ) را جدا کنید.

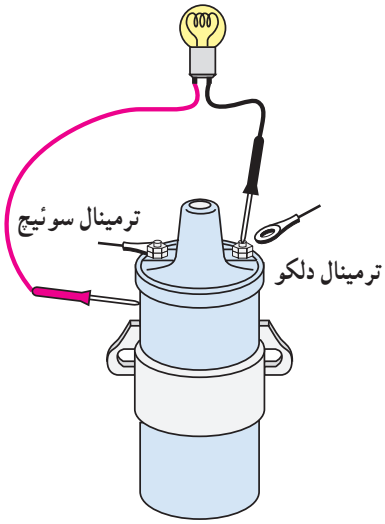

ــ یک سر سیم لامپ آزمایش را به (CB) یا (ــ) کویل و سر دیگر آن را به بدنه‌ی کویل متصل کنید (شکل ۲۲ــ۹).

ــ سوئیچ جرقه را در حالت روشن قرار دهید.

ــ روشن شدن لامپ دلیل اتصال بدنه‌ی سیم‌پیچ اوّلیه‌ی کویل است.

شکل ۲۲ــ۹

برای آزمایش مدار الکتریکی باتری به کویل به ترتیب زیر عمل کنید :

ــ اتصال ترمینال (SW) یا مثبت کویل را جدا کنید.

ــ به وسیله‌ی سیم رابط، ترمینال قطب مثبت باتری را به ترمینال (SW) یا مثبت کویل وصل کنید.

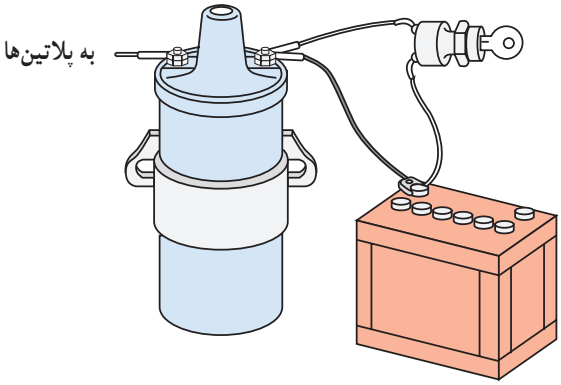

ــ با روشن نمودن موتور خودرو، صحت کار کویل را بررسی کنید. کارکردن کویل دلیل عیب در مدار سیم‌کشی سوئیچ به کویل است (شکل ۲۳ــ۹).

شکل ۲۳ــ۹

برای آزمایش قدرت جرقه‌ی شمع در مدار فشار قوی کویل به ترتیب زیر اقدام کنید :

ــ وایر کویل به دلکو را از قسمت درِ دلکو جدا کنید.

ــ با استفاده از انبر، عایق الکتریکی وایر را نزدیک بدنه‌ی موتور نگه‌دارید، به نحوی که فاصله‌ی قسمت فلزی وایر با بدنه در حدود ۱۰ میلی‌متر باشد. دقت کنید محل انتخاب شده فاقد رنگ و عایق باشد.

ــ سوئیچ اصلی موتور را در وضعیت روشن قرار دهید و استارت بزنید.

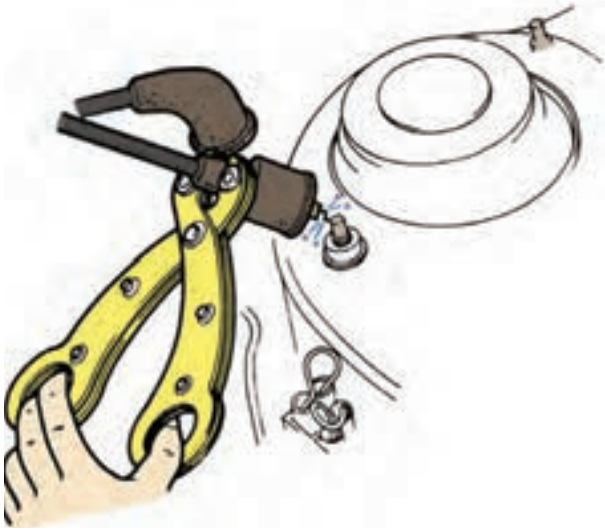

ــ پرش جرقه‌ی آبی یا بنفش رنگ از وایر اصلی به بدنه نشان‌دهنده‌ی سالم بودن کویل و سیم‌پیچ ثانویه است (شکل ۲۴ــ۹).

ــ پرش جرقه‌ی قرمز یا زرد رنگ از وایر اصلی به بدنه دلیل ضعیف بودن و یا نیم‌سوز شدن کویل است.

شکل ۲۴ــ۹

۸ــ۹ــ دستورالعمل پیاده و سوارکردن کویل

زمان : ۱ ساعت

برای پیاده کردن کویل از روی خودرو به ترتیب زیر اقدام کنید :

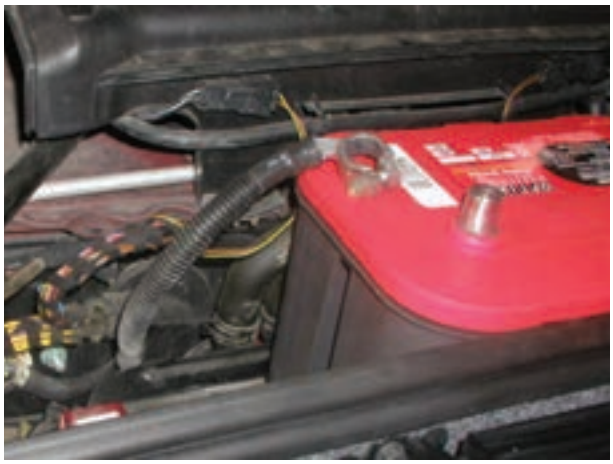

ــ اتصال کابل ترمینال قطب منفی باتری را جدا کنید (شکل ۲۵ــ۹).

شکل ۲۵ــ۹

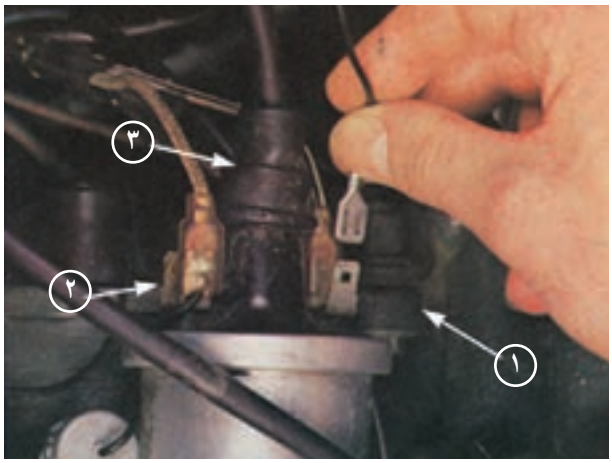

ــ ترمینال (CB) یا (–) کویل را جدا کنید (شکل ۲۶ــ۹، شماره‌ی ۱).

ــ ترمینال (SW) یا (+) کویل را جدا کنید (شکل ۲۶ــ۹، شماره‌ی ۲).

ــ وایر کویل به دلکو را جدا کنید (شکل ۲۶ــ۹، شماره‌ی ۳).

شکل ۲۶ــ۹

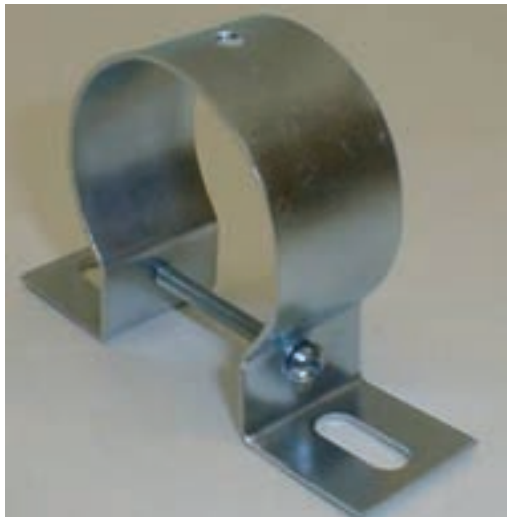

ــ کویل به وسیله‌ی بست مخصوص به بدنه‌ی خودرو متصل است. در شکل ۲۷ــ۹ یک نوع از بست کویل دیده می‌شود.

شکل ۲۷ــ۹

ــ پیچ یا مهره‌ی اتصال بست به بدنه‌ی خودرو را باز و کویل را از روی بدنه جدا کنید.

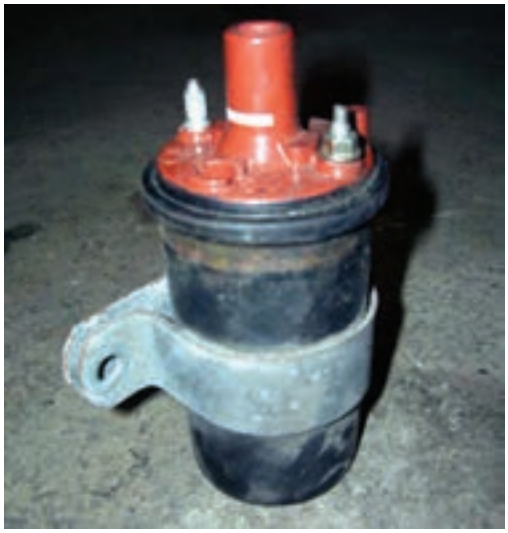

در شکل ۲۸ــ۹ پیچ و مهره‌ی اتصال کویل به بدنه نشان داده شده است.

ــ برای سوار کردن کویل عکس مراحل پیاده‌کردن آن عمل کنید.

شکل ۲۸ــ۹

۹ــ۹ــ اصول نگه‌داری از کویل

ــ از برقراری اتصال صحیح سر سیم‌های ورودی و خروجی کویل به ترمینال (SW) و (CB) کویل اطمینان حاصل کنید.

ــ از برقراری اتصال صحیح سرِ وایر فشار قوی با ترمینال وسط کویل اطمینان حاصل کنید.

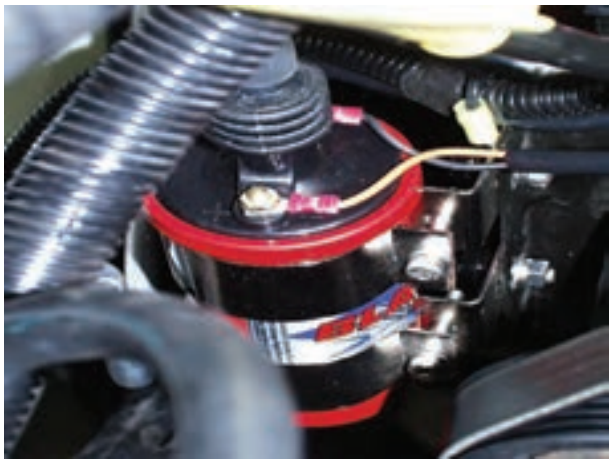

ــ کلاهک لاستیکی گردگیر سرِ وایر فشار قوی باید در محل خود به خوبی نصب گردد تا از نفوذ رطوبت و مواد خارجی جلوگیری شود (شکل ۲۹ــ۹).

ــ ایجاد رسوب و تمیز نبودن محل اتصال سر وایر و ترمینال خروجی فشار قوی کویل از انتقال ولتاژ مورد نیاز شمع‌ها جلوگیری می‌کند. بنابراین، بایستی در صورت لزوم با وسایل پاک‌کننده تمیز شود.

شکل ۲۹ــ۹

ــ نحوه‌ی قرارگرفتن کویل در خودروهای مختلف به صورت عمودی، افقی، مایل و واژگون است(شکل ۳۰ــ۹).

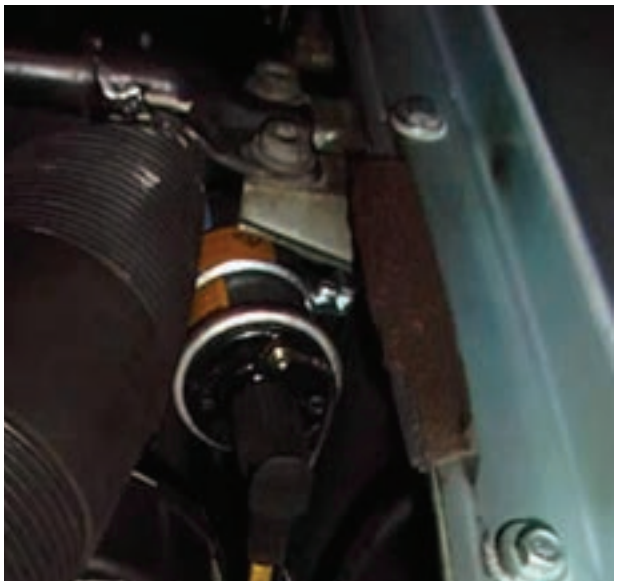

ــ در شکل ۳۰ــ۹ــ الف خودرویی نشان داده شده که کویل آن به صورت افقی نصب گردیده است.

(الف)

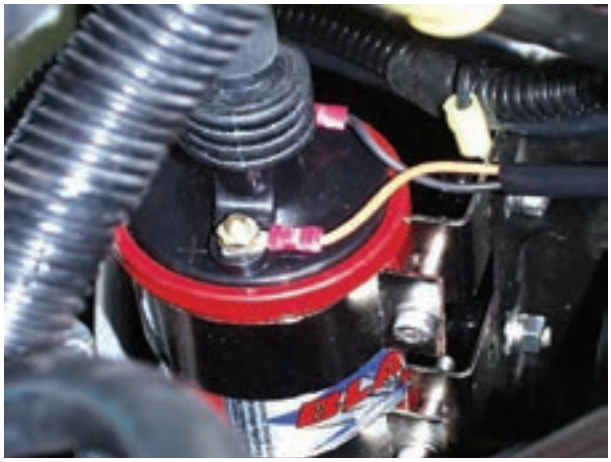

ــ در خودروی نشان داده شده (شکل ۳۰ــ۹ــ ب) کویل به صورت قائم نصب شده است.

(ب)

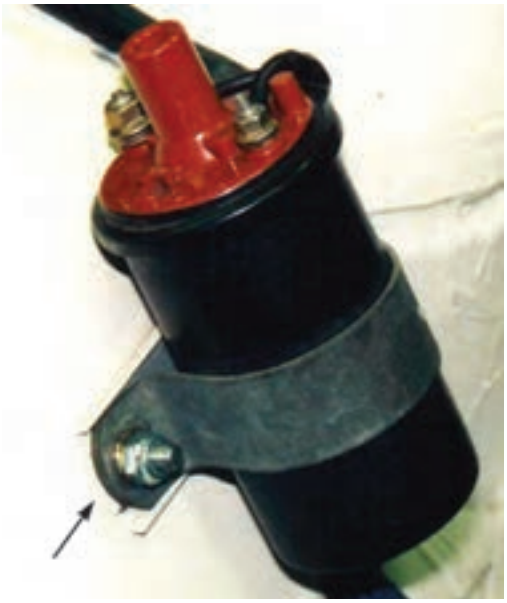

ـ شکل (۳۰ـ۹ـ ج) نصب کویل به صورت مایل را در یک نوع خودرو نشان می‌دهد.

(ج)

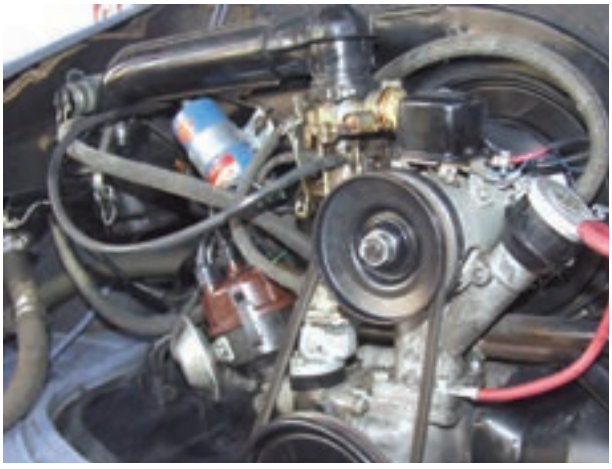

ـ در شکل (۳۰ـ۹ـد)، نوعی خودرو دیده می‌شود که کویل آن به صورت واژگون و مایل نصب گردیده است.

(د)

شکل ۳۰ـ۹

تذکر:

هنگام تعویض کویل، توصیه‌های کارخانه‌ی سازنده را رعایت کنید و محل نصب کویل را به دل‌خواه تغییر ندهید.

آزمون پایانی (۹)

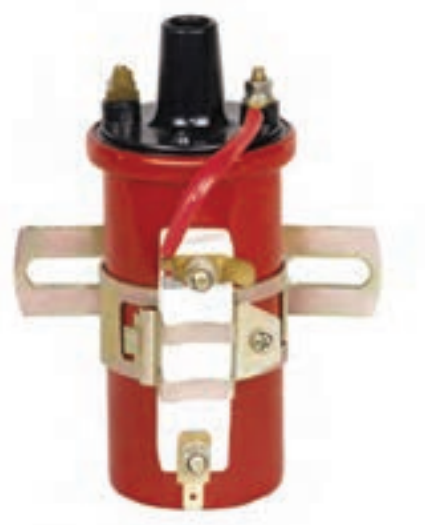

۱ــ وظیفه‌ی کویل را توضیح دهید.

۲ــ قسمت‌های مختلف ساختمان کویل را نام ببرید.

۳ــ مقاومت کویل به چه منظوری طراحی می‌شود و به چند روش در مدار کویل قرار می‌گیرد؟

۴ــ علائم اختصاری ترمینال‌های کویل را نام ببرید.

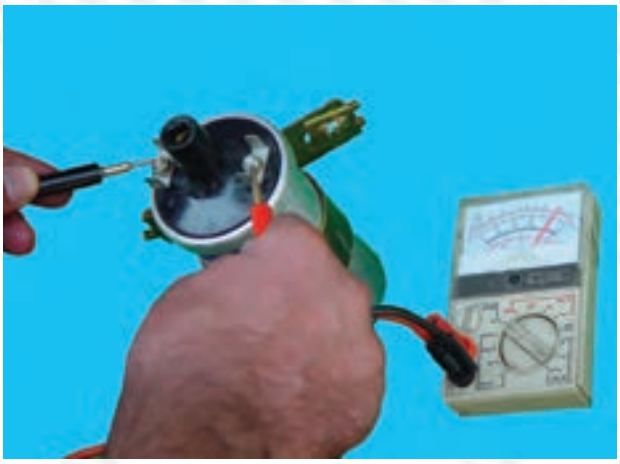

۵ــ در شکل زیرکدام آزمایش کویل اجرا می‌شود؟ نحوه‌ی آزمایش را توضیح دهید.

۶ــ با کدام آزمایش می‌توان نیم‌سوز بودن کویل را تشخیص داد؟

۷ــ پرش جرقه‌ی آبی رنگ ما بین الکترودهای شمع نشان‌دهنده‌ی کدام وضعیت کویل است؟

الف ــ نیم‌سوز بودن کویل

ب ــ قطع مدار اولیه

ج ــ سوختن کویل

د ــ سالم بودن کویل

۸ــ به چه منظور در داخل کویل روغن می‌ریزند؟

الف ــ انتقال حرارت

ب ــ افزایش ولتاژ

ج ــ کاهش ولتاژ

د ــ عایق نمودن بدنه‌ی کویل

۹ــ اصول نگه‌داری از کویل را توضیح دهید.

۱۰ــ نتیجه‌ی آزمایش شکل زیر را توضیح دهید.

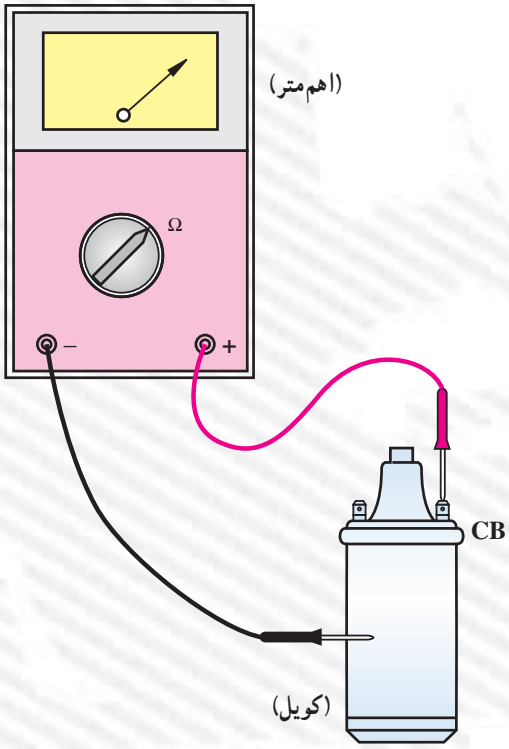

۱۱ــ در شکل زیر چه آزمایشی اجرا می‌شود؟ نحوه‌ی آزمایش را توضیح دهید.

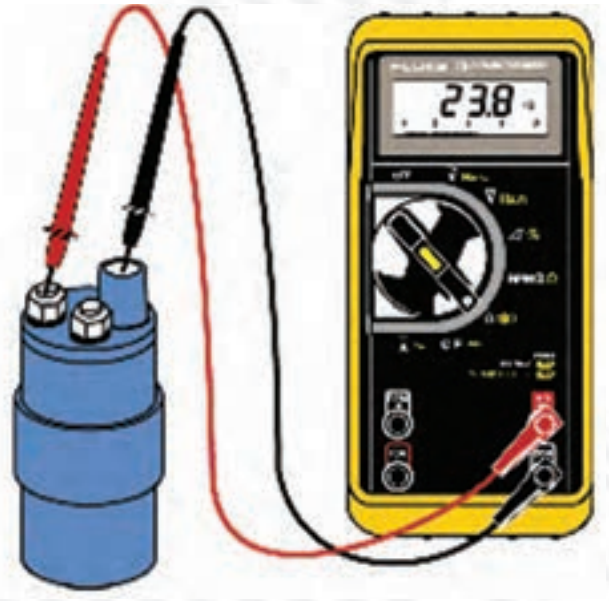

۱۲ــ آزمایش نشان داده شده در شکل را توضیح دهید.

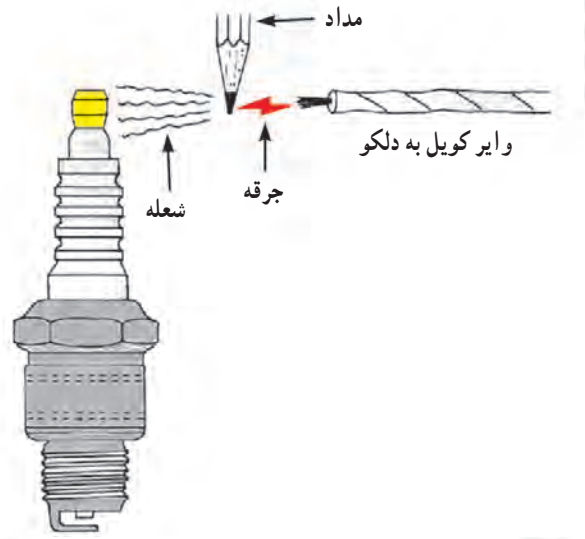

واحد کار دهم

توانایی پیاده و سوارکردن و عیب‌یابی انواع دلکو خودروها

هدف کلی

پیاده و سوارکردن دلکو و عیب‌یابی آن

هدف‌های رفتاری: از فراگیرنده انتظار می‌رود پس از آموزش این واحد کار بتواند :

۱ــ دلکو و کاربرد آن را توضیح دهد.
۲ــ وظیفه‌ی دلکو در سیستم جرقه‌زنی را توضیح دهد.
۳ــ دلکوهای الکترونیکی را توضیح دهد.
۴ــ پلاتین و خازن دلکو را عیب‌یابی و تعویض کند.
۵ــ دلکو را از روی خودرو پیاده و سوار کند.
۶ــ پلاتین دلکو را تنظیم کنند.
۷ــ دلکو را نصب و راه‌اندازی کند.

ساعات آموزش		
نظری	عملی	جمع
۴	۱۲	۱۶

پیش‌آزمون (۱۰)

۱ــ اجزای نشان داده شده در شکل را نام ببرید.

۱ــ ؟

۲ــ ؟

۳ــ ؟

۴ــ ؟

۵ــ ؟

۶ــ ؟

۷ــ ؟

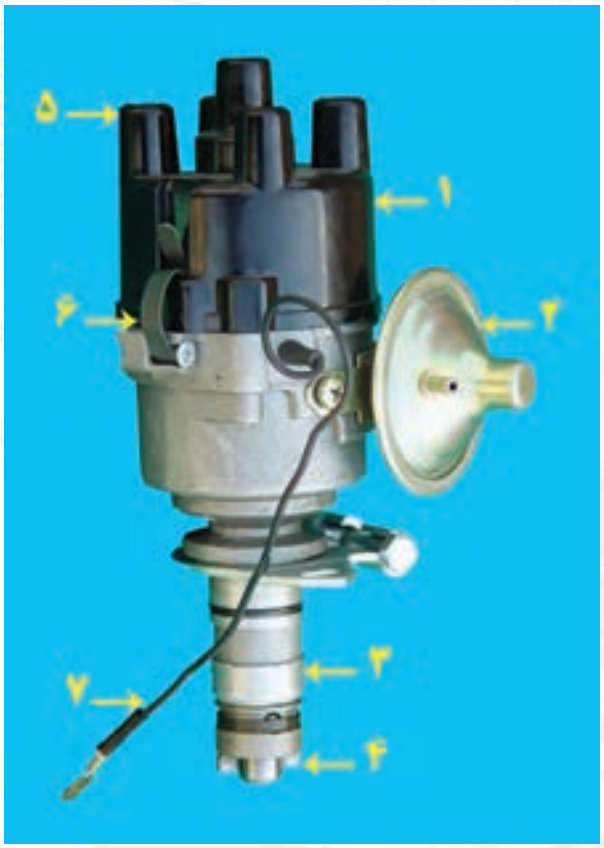

۲ــ نام و وظیفه‌ی قطعه‌ی نشان‌داده شده در شکل را توضیح دهید.

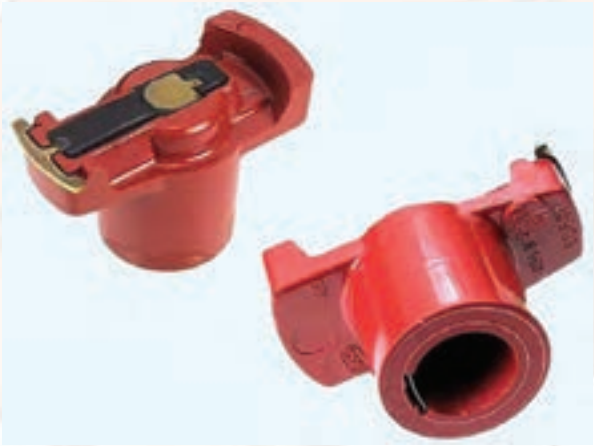

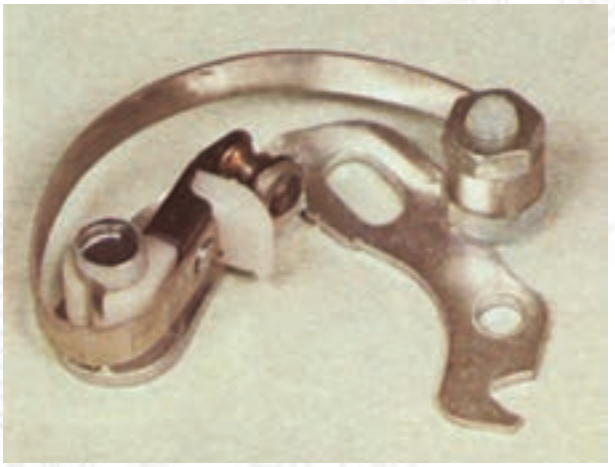

۳ــ شکل زیر چه قطعه‌ای را نشان می‌دهد؟

الف ــ خازن　　ب ــ پلاتین

ج ــ چکش برق　　د ــ بادامک

۴ــ عامل باز و بسته‌شدن پلاتین چیست؟

الف ــ فنر پلاتین

ب ــ حرکت صفحه‌ی دلکو

ج ــ بادامک روی میل دلکو

د ــ بادامک میل دلکو و فنر پلاتین

۵ــ در شکل کدام مکانیزم دلکو نشان داده شده است؟ عملکرد آن را توضیح دهید.

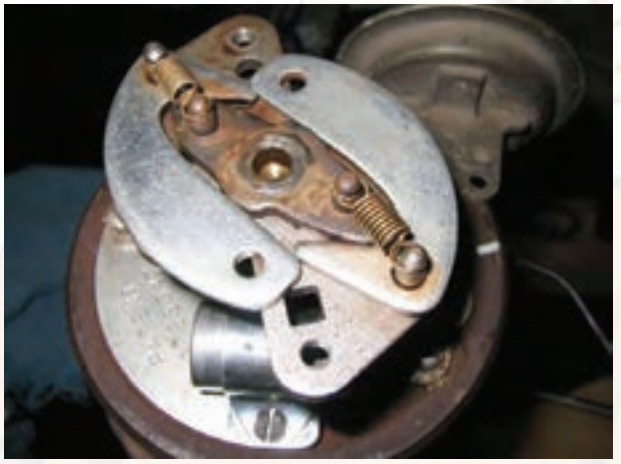

۶ــ در شکل زیر چه کاری دارد صورت می‌گیرد؟ توضیح دهید.

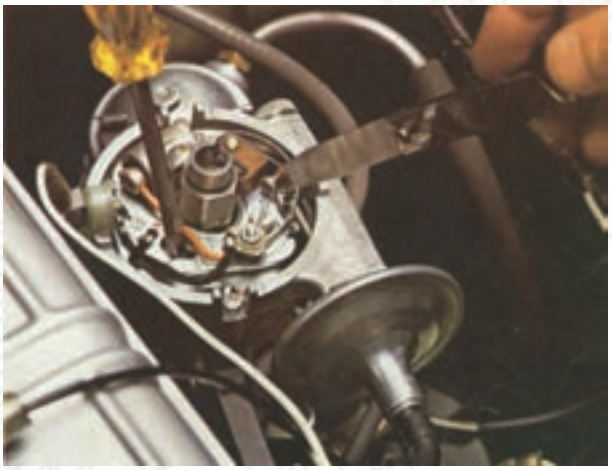

۷ــ آن‌چه را که از شکل زیر دریافت می‌کنید توضیح دهید.

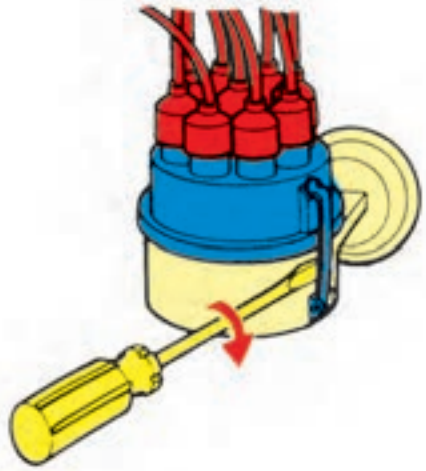

۸ــ در مدار شماتیک نشان داده شده، قطعات آن را نام ببرید.

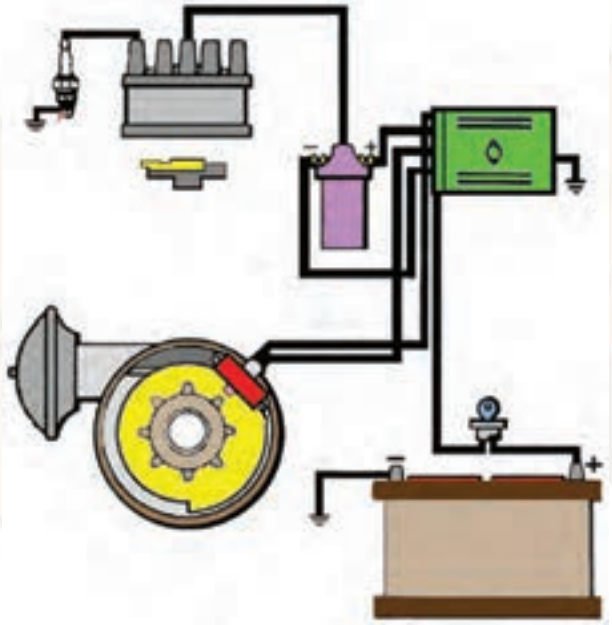

۹ــ در شکل، چه قسمتی از دلکوی الکترونیکی نشان داده شده است؟ عملکرد آن را توضیح دهید.

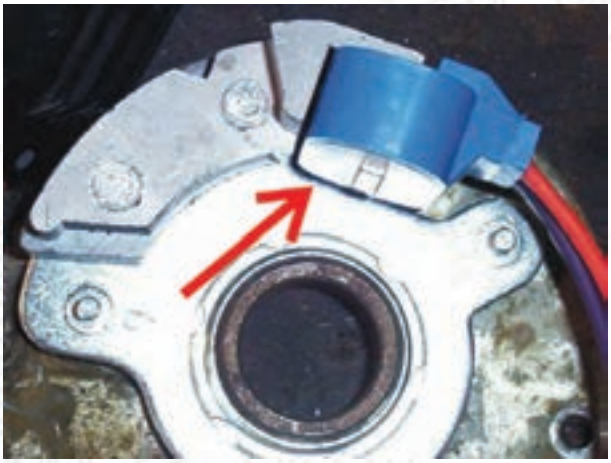

۱۰ــ در شکل شماتیک مقابل چه نوع دلکوی الکترونیکی نشان داده شده است.

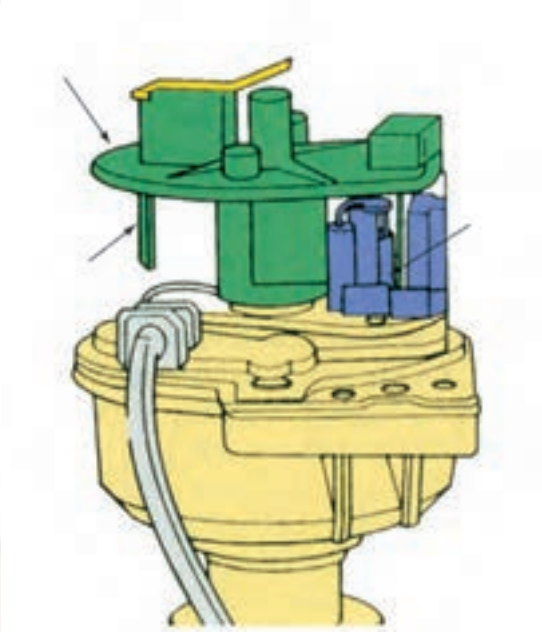

۱ــ۱۰ــ دلکو

دلکو در مدار سیستم جرقه‌زنی خودرو قرار می‌گیرد و وظایف زیر را برعهده دارد :

ــ قطع و وصل مدار اوّلیه‌ی کویل ؛

ــ توزیع ولتاژ فشار قوی کویل در بین شمع‌ها، برحسب ترتیب احتراق موتور ؛

ــ تنظیم خودکار پیش جرقه (آوانس) متناسب با دور موتور.

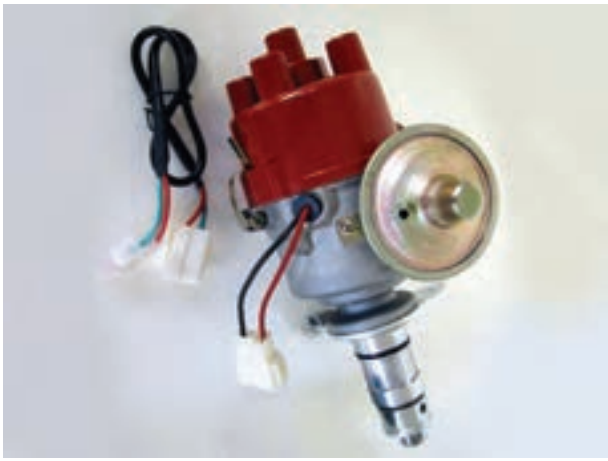

در شکل ۱ــ۱۰، یک نوع دلکو مورد استفاده در خودروهای سواری دیده می‌شود.

شکل ۱ــ۱۰

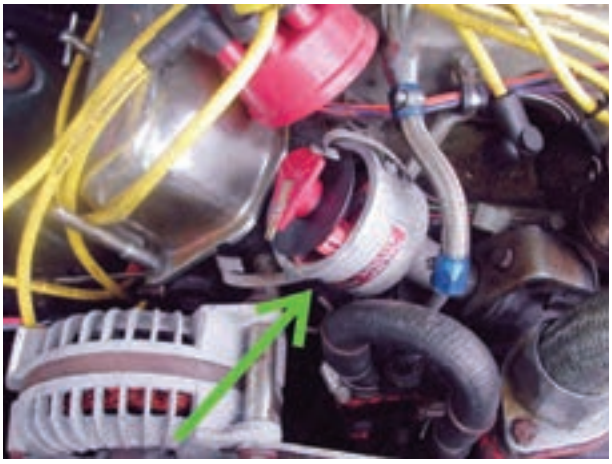

دلکو در بلوکه‌ی سیلندر موتور قرار می‌گیرد و حرکت خود را از میل بادامک موتور اخذ می‌کند . در شکل ۲ــ۱۰، دلکوی یک نوع خودرو و محل نصب آن با فلش نشان داده شده است.

شکل ۲ــ۱۰

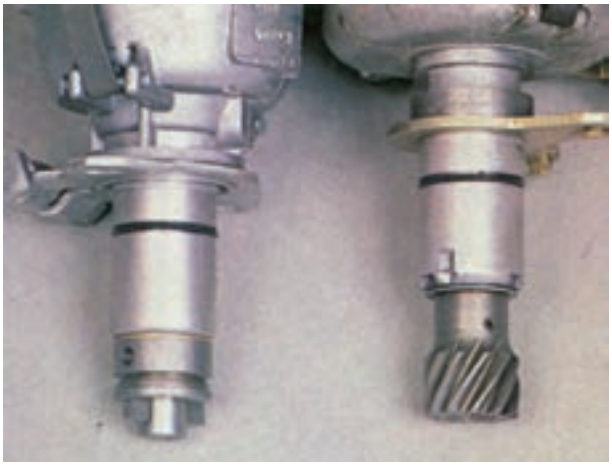

محور دلکو (میل دلکو) به وسیله‌ی چرخ‌دنده‌ی روی میل بادامک (میل سوپاپ) موتور به دو طریق به چرخش در می‌آید. در نوعی از خودروها چرخ دنده‌ی روی میل سوپاپ با چرخ‌دنده‌ی روی محور پمپ روغن درگیر می‌شود و حرکت محور پمپ روغن به وسیله‌ی کوپلینگ به محور میل دلکو منتقل می‌گردد (شکل ۳ــ۱۰ــالف). در بعضی دیگر از خودروها چرخ‌دنده‌ی متحرک به دلیل طراحی شدن بر روی محور دلکو، مستقیماً با چرخ دنده‌ی روی میل سوپاپ درگیر می‌شود (شکل ۳ــ۱۰ــ ب).

(الف) (ب)

شکل۳ــ۱۰

۲ــ۱۰ــ ساختمان دلکو

دلکو از قسمت‌های مختلف زیر تشکیل یافته است :

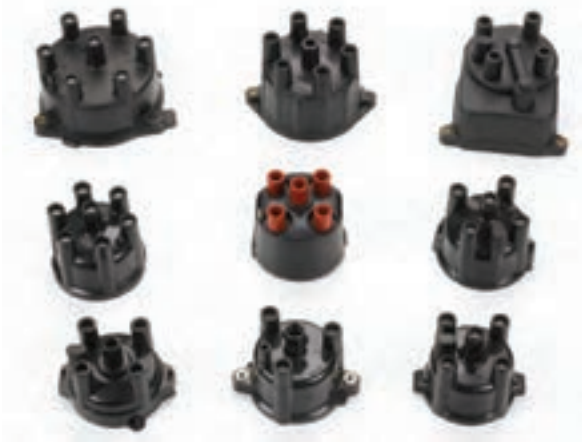

۱ــ۲ــ۱۰ــ درِ دلکو: درِ دلکو از کائوچو یا ماده‌ای مصنوعی که عایق الکتریسیته است ساخته می‌شود. درِ دلکو یک ترمینال مرکزی ورودی (برجک وسط درِ دلکو) و به تعداد سیلندرهای موتور نیز ترمینال‌های خروجی دارد (شکل ۴ــ۱۵) و به وسیله‌ی مجموعه‌ی وایرها به کویل، از طریق ترمینال مرکزی و شمع‌های موتور، از طریق ترمینال‌های کناری تعبیه شده در روی درِ دلکو متصل می‌شود. ترمینال مرکزی به‌وسیله‌ی یک قطعه‌ی گرافیتی و فنر با قسمت فلزی چکش برق در تماس است. درِ دلکو به وسیله‌ی دو عدد بست فنری به بدنه ثابت می‌شود.

شکل ۴ــ۱۰ــ درِ دلکو

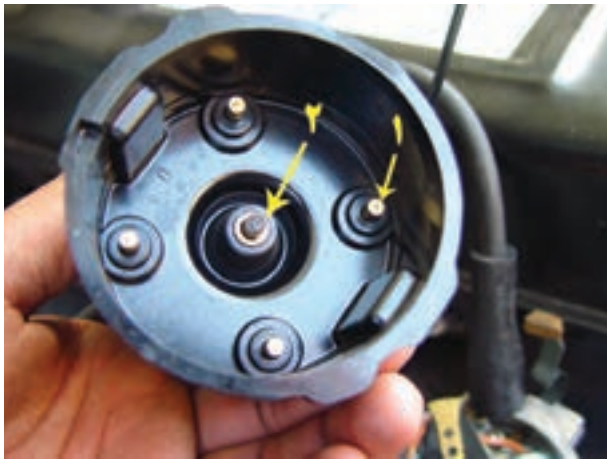

در شکل ۵ــ۱۰، نمای داخلی درِ دلکوی یک موتور چهار سیلندر دیده می‌شود که در آن ترمینال‌های کناری و ترمینال مرکزی با فلش نشان داده شده است :

۱ــ پایه‌ی برجک شمع‌ها یا ترمیناهای جرقه (کنتاکت کناری درِ دلکو)

۲ــ قطعه‌ی گرافیتی برجک مرکزی (زغال مرکزی)

شکل۵ــ۱۰

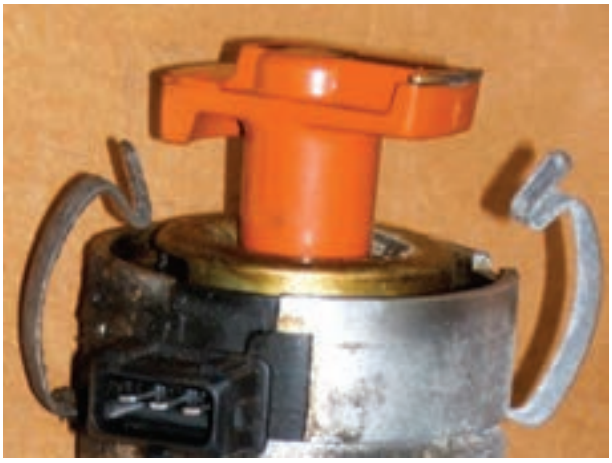

۲ــ۲ــ۱۰ــ چکش برق: چکش برق در قسمت بالای بادامک میل دلکو قرار می‌گیرد و در حین چرخش، ارتباط بین ترمینال مرکزی (ورودی ولتاژ فشار قوی کویل) با ترمینال‌های خروجی دلکو را برقرار می‌سازد. در شکل ۶ــ۱۰، چکش برق نصب شده در روی میل دلکوی یک‌نوع خودرو نشان داده شده است.

شکل ۶ــ۱۰ــ چکش برق

ولتاژ فشار قوی (مدار ثانویه) از طریق وایر اصلی کویل به دلکو و از مسیر زغال دلکو، فلز هادی روی چکش برق، ترمینال کناری روی درِ دلکو و وایر شمع به شمع موتور منتقل می‌شود. در شکل شماتیک ۷ــ۱۰، نحوه‌ی ارتباط و توزیع ولتاژ فشار قوی به وایر شمع دیده می‌شود.

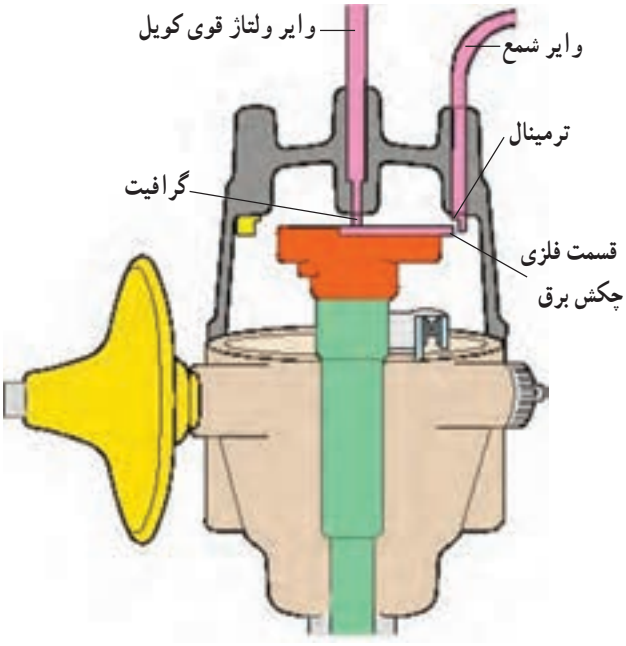

در بعضی از چکش برق‌ها، فلش حک شده روی چکش جهت حرکت و دوران چکش برق را نشان می‌دهد.

شکل ۷ــ۱۰

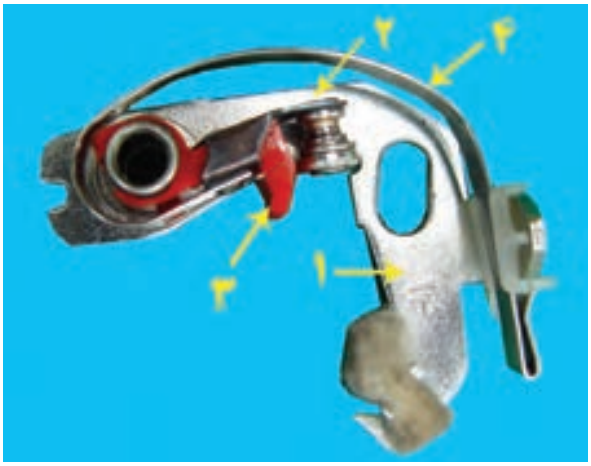

۳ــ۲ــ۱۰ــ پلاتین: پلاتین دلکو از دو قسمت ثابت و متحرک تشکیل شده است. پلاتین ثابت به وسیله‌ی پیچ، روی صفحه‌ی دلکو بسته می‌شود و پلاتین متحرک، که نسبت به بدنه‌ی دلکو عایق شده است، به‌وسیله‌ی نیروی فنر تیغه‌ای روی پلاتین ثابت قرار می‌گیرد در شکل ۸ــ۱۰، پلاتین دلکوی یک‌نوع خودرو نشان داده شده که در آن پلاتین ثابت با شماره‌ی (۱)، پلاتین متحرک با شماره‌ی (۲)، پاشنه‌ی پلاتین یا فیبری با شماره‌ی (۳) و فنر تیغه‌ای پلاتین با شماره‌ی (۴) مشخص گردیده است.

شکل ۸ــ۱۰

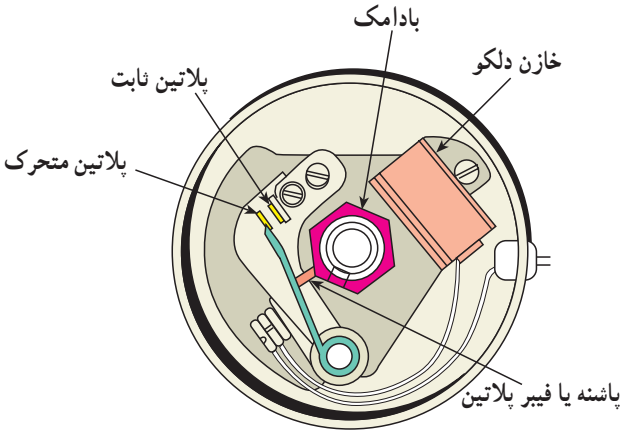

جدا شدن پلاتین متحرک از پلاتین ثابت از لحظه‌ی تماس بادامک میل دلکو با فیبر متصل به فنر پلاتین آغاز می‌شود. جدا شدن پلاتین‌ها از یکدیگر باعث قطع مدار سیم‌پیچ اوّلیه‌ی کویل می‌شود. در شکل ۹ــ۱۰، باز شدن دهانه‌ی پلاتین توسط بادامک دلکو دیده می‌شود.

شکل ۹ــ۱۰

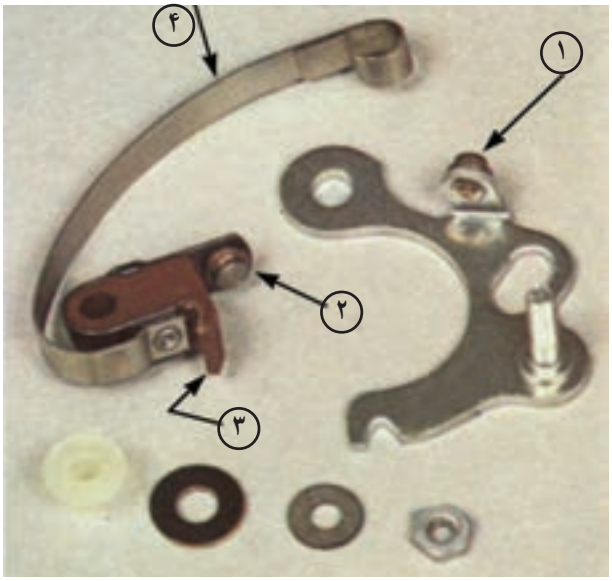

اجزای جدا شده‌ی یک نوع پلاتین در شکل ۱۰ــ۱۰ دیده می‌شود.

۱ــ پلاتین ثابت

۲ــ پلاتین متحرک

۳ــ پاشنه یا فیبری پلاتین

۴ــ فنر

شکل ۱۰ــ۱۰

ــ زاویه‌ی نشست پلاتین (زاویه‌ی داول):

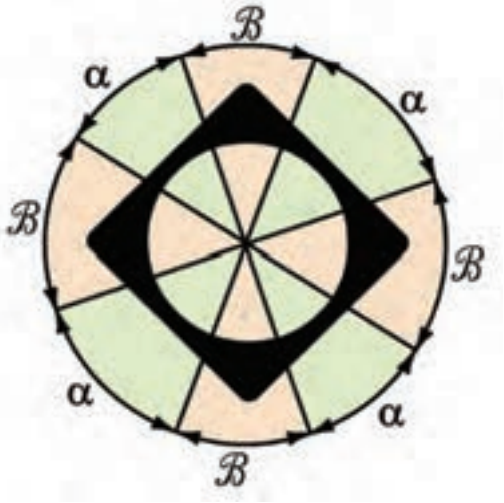

زاویه‌ی نشست پلاتین، که آن را زاویه‌ی سکون نیز می‌نامند، عبارت است از مقدار زاویه‌ای از بادامک دلکو که در طول آن پلاتین متحرک روی پلاتین ثابت قرار گرفته و دهانه‌ی پلاتین‌ها بسته است (شکل‌های ۱۱ــ۱۰و ۱۲ــ۱۰). زاویه‌ی داول در حدود ۶۰٪ زاویه‌ی کل مربوط به هر سیلندر موتور است. در یک موتور چهار سیلندر یک دور گردش بادامک چهار مرتبه دهانه‌ی پلاتین را باز و بسته می‌کند (۹۰ درجه برای هر سیلندر)، که مقدار α (زاویه‌ی داول) برابر ۵۴ درجه و مقدار زاویه‌ی باز بودن دهانه‌ی پلاتین ۳۶ درجه خواهد بود.

α ــ زاویه‌ی داول یا نشست (بسته بودن پلاتین)

β ــ زاویه‌ی باز بودن دهانه پلاتین

شکل ۱۱ــ۱۰ــ زاویه‌ی داول در موتورهای چهار سیلندر

درجه	$4\alpha + 4\beta = 360$
مقدار زاویه‌ی هر سیلندر	$\alpha + \beta = 90$
زاویه‌ی داول (درجه)	$\alpha = 60\% \times 90 = 54$
زاویه‌ی باز بودن (درجه)	$\beta = 90 - 54 = 36$

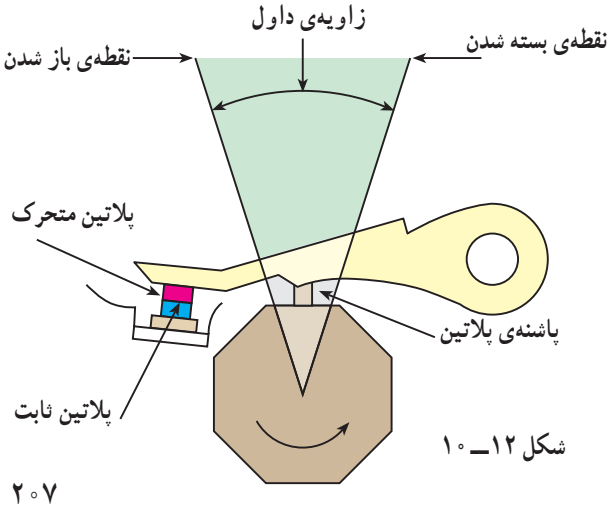

شکل ۱۲ــ۱۰

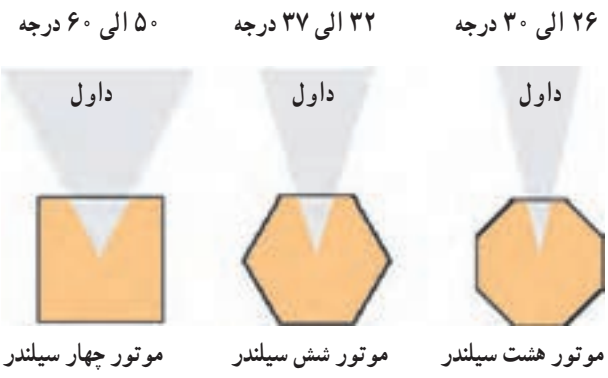

برای تنظیم مقدار زاویه‌ی نشست پلاتین لازم است مطابق دستورالعمل کارخانه‌ی سازنده‌ی خودرو عمل شود. این مقدار در خودروهای چهار سیلندر، بین ۵۰ تا ۶۰ درجه و شش سیلندر، بین ۳۲ تا ۳۷ درجه و هشت سیلندر، بین ۲۶ تا ۳۰ درجه است (شکل ۱۳ــ ۱۰).

شکل ۱۳ــ ۱۰ــ مقادیر زاویه‌ی نشست پلاتین (داول)

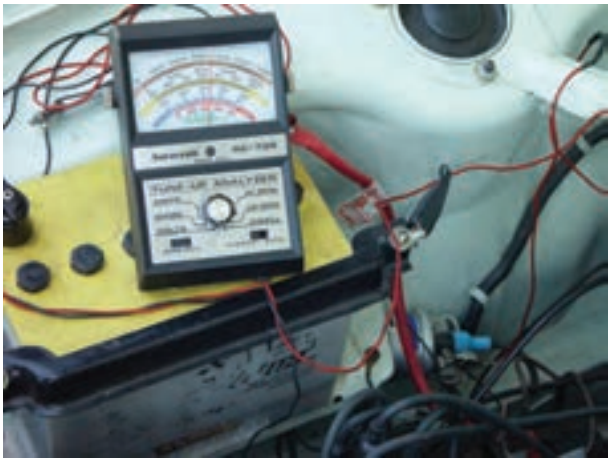

زاویه‌ی داول (زاویه‌ی نشست پلاتین) قابل اندازه‌گیری است و از دستگاهی به نام داول‌سنج برای اندازه‌گیری آن استفاده می‌شود. در شکل ۱۴ــ ۱۰، دستگاه داول‌سنج و کاربرد آن در اندازه‌گیری زاویه‌ی داول پلاتین‌های خودرویی دیده می‌شود.

شکل ۱۴ــ ۱۰

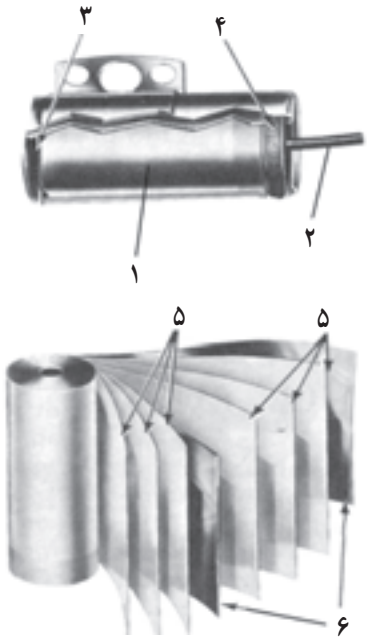

۴ــ۲ــ۱۰ــ خازن دلکو: خازن دلکو از دو صفحه‌ی فلزی و صفحه‌های عایق تشکیل شده است. صفحه‌های فلزی از جنس قلع یا آلومینیم انتخاب می‌شود که دو طرف آن‌ها را با نوارهای کاغذی عایق‌بندی می‌کنند. مجموعه‌ی صفحات (مطابق شکل ۱۵ــ ۱۰) روی هم پیچیده می‌شود و به صورت استوانه‌ای در داخل قاب فلزی قرار می‌گیرد.

یکی از وظایف خازن جلوگیری از حذف میدان مغناطیسی سیم‌پیچ اوّلیه‌ی کویل است.

۱ــ مجموعه صفحه‌های فلزی و عایق خازن ۲ــ سیم خازن ۳ــ فلز اتصال بدنه ۴ــ واشر آب‌بندی ۵ــ صفحه‌ی عایق ۶ــ صفحه‌های فلزی خازن

شکل ۱۵ــ ۱۰ــ اجزای خازن

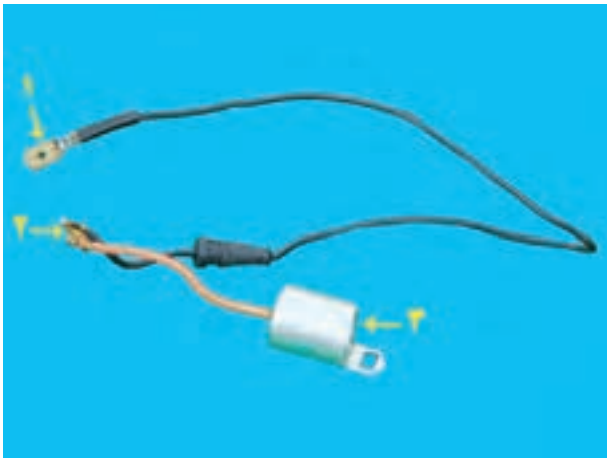

یکی از صفحات فلزی به سیم مثبت خازن و صفحه‌ی دیگر به بدنه‌ی خازن متصل می‌شود. سیم مثبت به پلاتین مثبت و سیم ترمینال منفی (CB) کویل وصل می‌گردد و اتصال بدنه‌ی خازن به وسیله‌ی پیچ به بدنه‌ی دلکو بسته می‌شود در شکل ۱۶ــ۱۰، خازن استفاده شده در دلکوهای پلاتین نشان داده شده است.

۱ــ سیم متصل به منفی کویل ۲ــ محل اتصال به پلاتین ۳ــ خازن

شکل ۱۶ــ۱۰

از خازن برای جلوگیری از ایجاد جرقه در دهانه‌ی پلاتین استفاده می‌شود. خازن به‌طور موازی با پلاتین در روی دلکو قرار می‌گیرد. ظرفیت خازن دلکو در حدود ۰/۱۵ الی ۰/۳۵ میکروفاراد است.

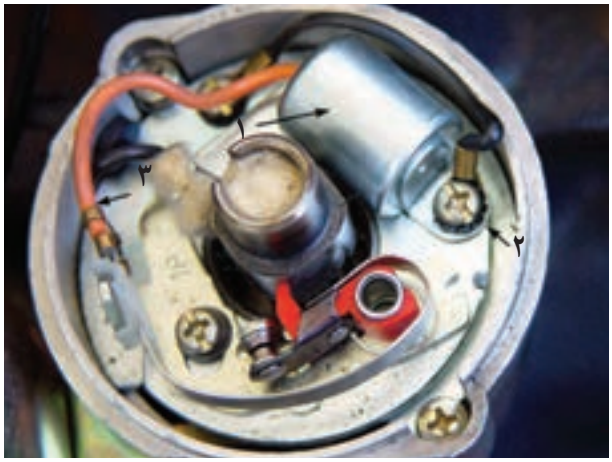

خازن ممکن است در داخل دلکو روی صفحه‌ی پلاتین و یا در روی قسمت خارجی بدنه‌ی دلکو بسته شود. در شکل ۱۷ــ۱۰، محل نصب خازن در داخل دلکو دیده می‌شود.

۱ــ خازن ۲ــ پیچ اتصال بدنه خازن ۳ــ سیم مثبت خازن

شکل ۱۷ــ۱۰

۵ــ۲ــ۱۰ــ صفحه‌های دلکو: دلکو دارای دو صفحه است:

ــ صفحه‌ی بالایی (متحرک)

ــ صفحه‌ی زیرین (ثابت)

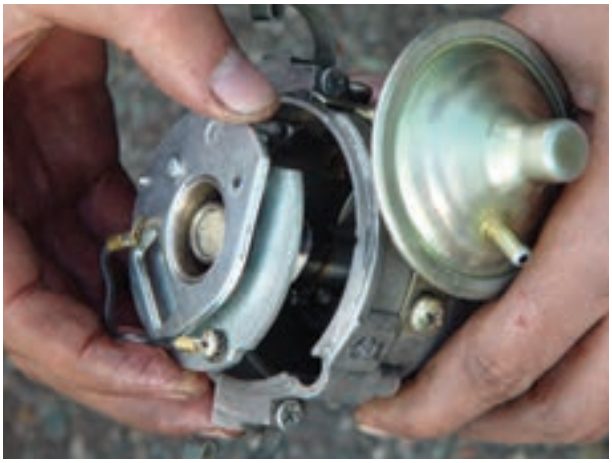

در شکل ۱۸ــ۱۰، صفحه‌های دلکو دیده می‌شود.

صفحه‌ی زیرین به وسیله‌ی پیچ به بدنه‌ی دلکو ثابت و صفحه‌ی بالایی، که پلاتین دلکو روی آن بسته می‌شود. نسبت به صفحه‌ی زیرین متحرک است و تا چند درجه می‌تواند تغییر وضعیت دهد. صفحات دلکو را می‌توان با بازکردن پیچ‌های آن از روی بدنه خارج نمود.

شکل ۱۸ــ۱۰

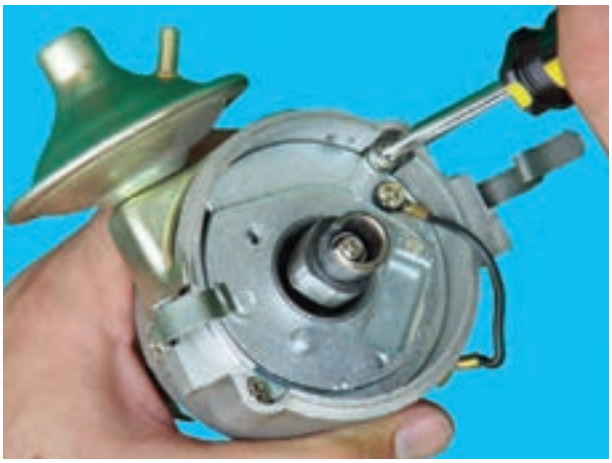

در شکل ۱۹ــ۱۰، بازکردن پیچ اتصال صفحه‌ی دلکو به بدنه‌ی آن نشان داده شده است.

شکل ۱۹ــ۱۰ــ باز کردن پیچ‌های صفحه‌ی دلکو

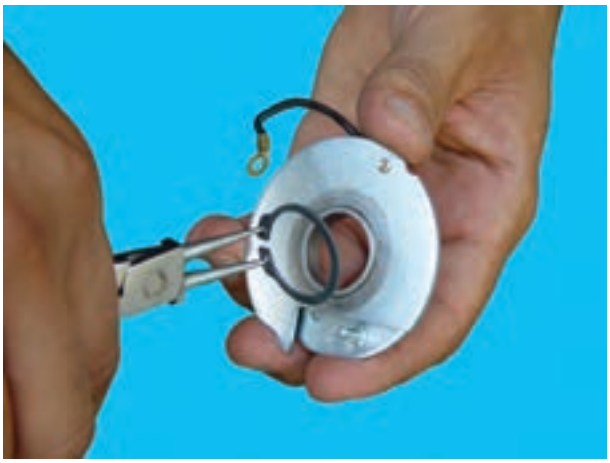

صفحات دلکو به وسیله‌ی یک عدد خار روی هم قرار می‌گیرند، که می‌توان با خارج‌کردن آن توسط خار بازکن، صفحات را از یکدیگر جدا نمود. در شکل ۲۰ــ۱۰، نحوه‌ی خارج نمودن خار اتصال صفحه‌ی دلکو به‌وسیله‌ی خار بازکن نشان داده شده است.

شکل ۲۰ــ۱۰

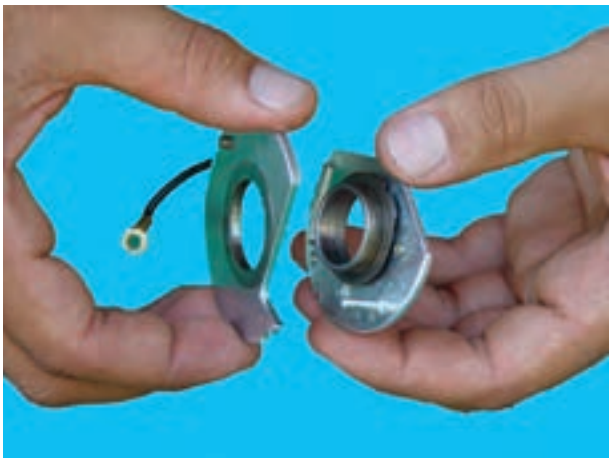

پس از خارج‌نمودن خار می‌توان صفحه‌های دلکو را از یکدیگر جدا نمود. در شکل ۲۱ــ۱۰، جداکردن صفحه‌ی رویی و صفحه‌ی زیر دلکو دیده می‌شود.

شکل ۲۱ــ۱۰

در بعضی از دلکوها جهت جلوگیری از ساییده شدن پاشنه‌ی پلاتین و کم شدن فاصله‌ی دهانه‌ی پلاتین‌ها، بادامک‌های روی میل دلکو را روغن‌کاری می‌کنند. به این منظور یک قطعه‌ی نمدی آغشته به روغن روی صفحه‌ی دلکو نصب می‌شود که عمل روغن‌کاری بادامک‌های میل دلکو را به عهده دارد.

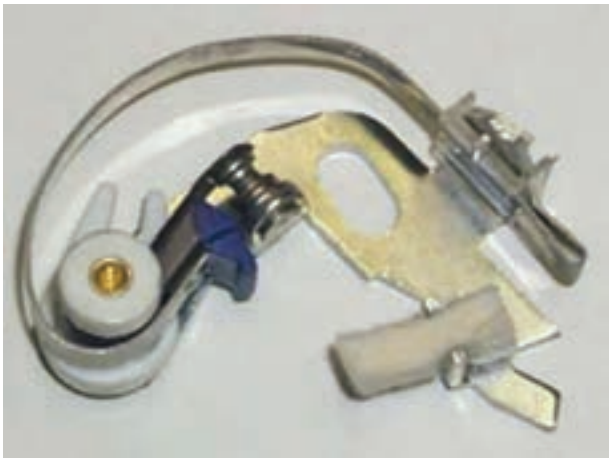

در شکل ۲۲ــ۱۰، نمد آغشته به روغن تعبیه شده در روی بدنه پلاتین دیده می‌شود.

شکل ۲۲ــ۱۰ــ نمد روغن‌کاری بادامک

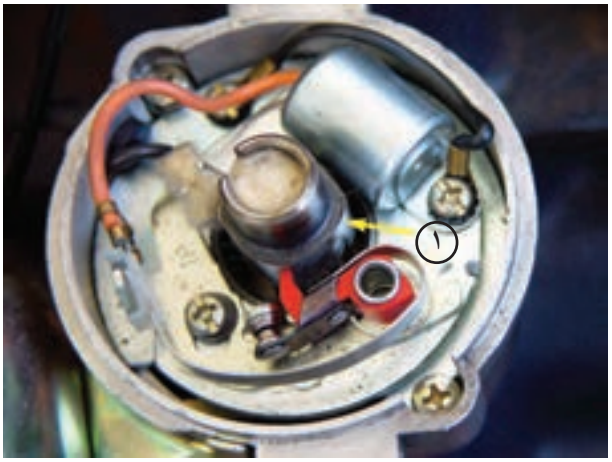

۶ــ۲ــ۱۰ــ بادامک میل دلکو: بادامک میل دلکو کار بازکردن دهانه‌ی پلاتین‌ها را در حین چرخش خود برعهده دارد (شکل ۲۳ــ۱۰). تعداد بادامک‌ها برحسب تعداد سیلندرهای موتور طراحی می‌گردد. برش عرضی میل بادامک در موتورهای چهار سیلندر، چهار گوش و به فاصله‌ی ۹۰ درجه از یکدیگر و در موتورهای شش سیلندر، شش گوش و به فاصله‌ی ۶۰ درجه از یکدیگر و در موتورهای هشت سیلندر، هشت گوش و به فاصله‌ی ۴۵ درجه از یکدیگر است. بسته شدن دهانه‌ی پلاتین‌ها توسط فنر پلاتین، متحرک اجرا می‌شود.

شکل ۲۳ــ۱۰

۳ــ۱۰ــ مکانیزم آوانس وزنه‌ای دلکو

دستگاه آوانس وزنه‌ای وظیفه دارد لحظه‌ی شروع جرقه را در سیلندرهای موتور، برحسب دَوَران موتور، تنظیم کند.

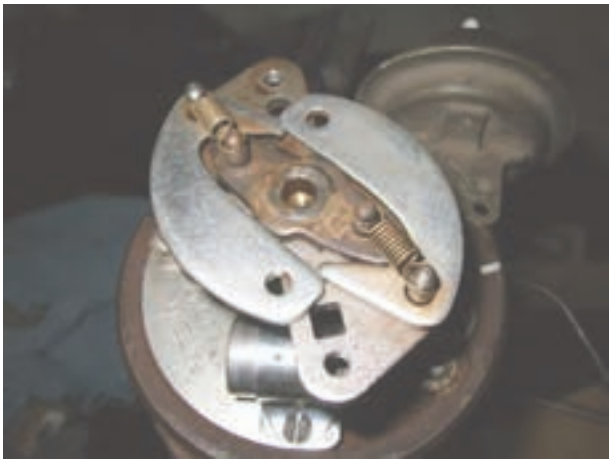

در شکل ۲۴ــ۱۰، مکانیزم دستگاه آوانس تزریق یک نوع دلکوی پلاتین‌دار نشان داده شده است.

شکل ۲۴ــ۱۰ــ دستگاه آوانس وزنه‌ای دلکو

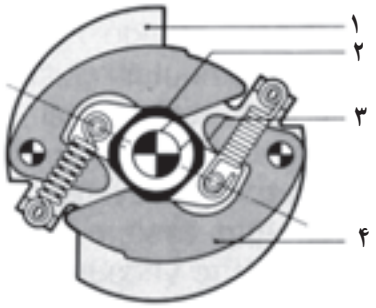

دستگاه آوانس وزنه‌ای دارای دو عدد وزنه‌ی لوبیایی شکل است که توسط فنرها کنترل می‌شوند. در حالت آزاد گردی موتور (دور آرام) نیروی فنرها اجازه‌ی عمل نمودن به وزنه‌ها را نمی‌دهد (شکل ۲۵ــ ۱۰). ولی زمانی که دور موتور افزایش می‌یابد نیروی گریز از مرکز وارد شده به وزنه‌ها از نیروی کشش فنرها بیش‌تر می‌شود و وزنه‌ها حول نقطه‌ی تعلیق خود حرکت می‌کنند و باعث می‌شوند تا بادامک دلکو در جهت دوران خود چند درجه نسبت به وضعیت قبلی جلوتر قرار گیرد و در نتیجه دهانه‌ی پلاتین زودتر باز می‌شود و جرقه در شمع‌ها آوانس می‌گردد.

۱ــ صفحه‌ی نگه‌دارنده ۲ــ بادامک دلکو ۳ــ مسیر دوران میل دلکو
۴ــ وزنه‌های گریز از مرکز

شکل ۲۵ــ ۱۰

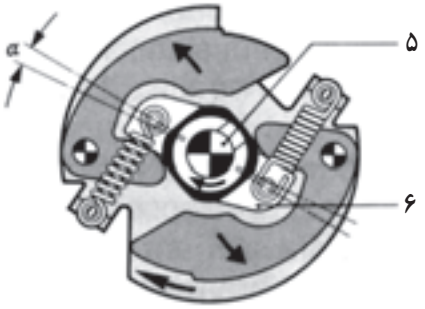

در شکل ۲۶ــ۱۰، تأثیر نیروی گریز از مرکز وارد شده به وزنه‌های دلکو دیده می‌شود، که حاصل آن باز شدن زودتر دهانه‌ی پلاتین‌ها به اندازه‌ی α درجه است.

۵ــ شافت میل بادامک ۶ــ بازوهای میل دلکو
α ــ مقدار زاویه‌ی چرخش

شکل ۲۶ــ ۱۰

۴ــ ۱۰ــ مکانیزم آوانس خلئی دلکو

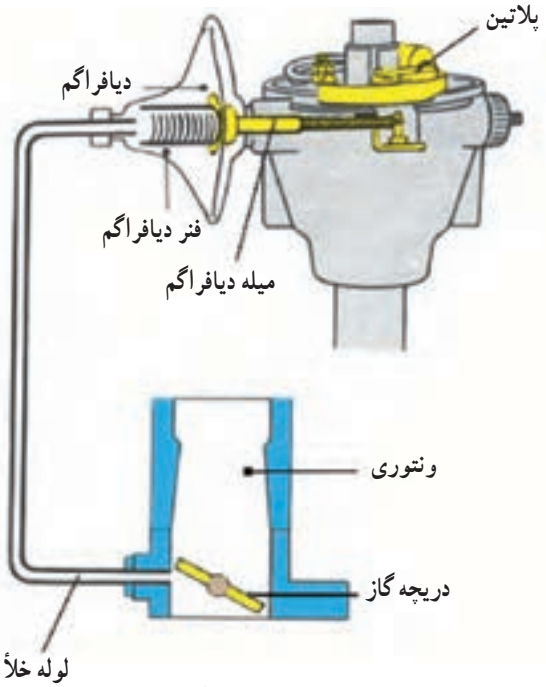

دستگاه آوانس خلئی دارای دیافراگمی است که از یک سمت توسط میله‌ی فلزی به صفحه‌ی متحرک دلکو و از سمت دیگر روی فنر دیافراگم تکیه دارد. محفظه‌ی پشت دیافراگم به‌وسیله‌ی لوله‌ای به کاربراتور (بالای دریچه‌ی گاز) متصل است. در شکل ۲۷ــ۱۰ تصویرشماتیک ارتباط دستگاه آوانس خلئی به کاربراتور خودرو نشان داده شده است.

شکل ۲۷ــ ۱۰ــ مکانیزم دستگاه آوانس خلئی

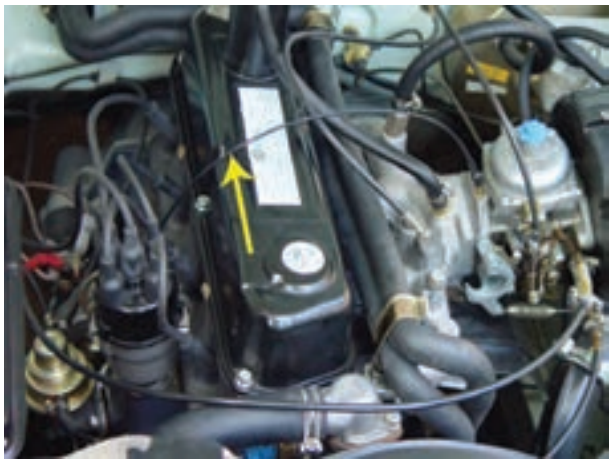

در شکل ۲۸ــ۱۰ لوله‌ی رابط انتقال خلأ موتور از طریق مانیفولد گاز به دستگاه آوانس خلئی دیده می‌شود. جنس لوله‌ی دستگاه آوانس خلئی معمولاً پلاستیکی انتخاب می‌شود.

شکل ۲۸ــ ۱۰ــ لوله‌ی رابط آوانس خلئی به کاربراتور

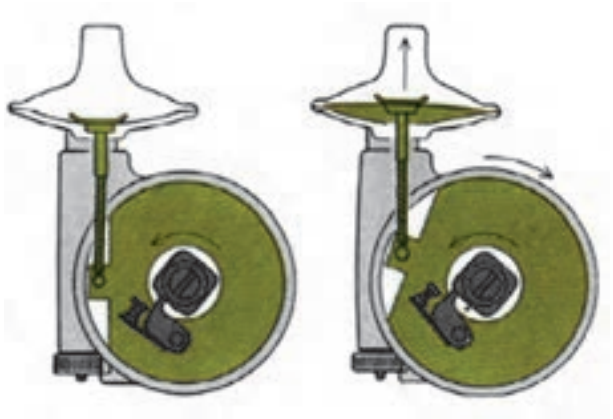

زمانی‌که دریچه‌ی گاز باز می‌شود سرعت عبور هوا (در مقابل مجرای متصل به محفظه‌ی دیافراگم) زیاد می‌شود و محفظه‌ی پشت دیافراگم دستگاه آوانس خلئی، عامل افت فشار(خلاء) می‌گردد. خلأ ایجاد شده، بر دیافراگم اثر می‌کند و باعث ایجاد حرکت خطی در میله‌ی متصل به صفحه‌ی متحرک دلکو می‌شود. نیروی کشش مؤثر بر میله، صفحه‌ی متحرک دلکو را در جهت خلاف چرخش میل دلکو چند درجه می‌گرداند و به این ترتیب دهانه‌ی پلاتین‌ها زودتر باز می‌شود (شکل ۲۹ــ۱۰).

شکل ۲۹ــ ۱۰ــ نحوه‌ی عمل دستگاه آوانس خلئی

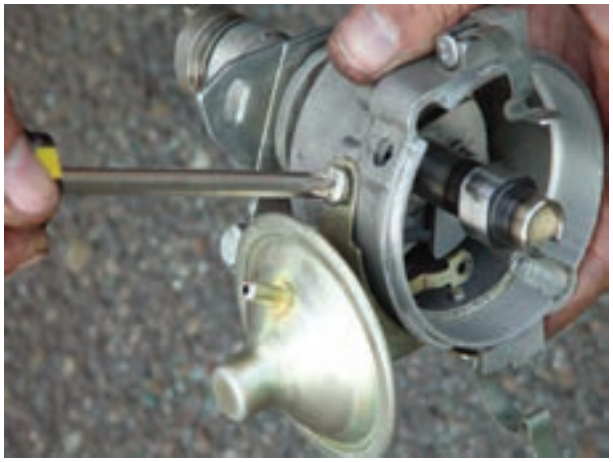

برای جدا کردن مجموعه‌ی آوانس خلئی لازم است، بعد از بیرون آوردن صفحه‌های دلکو، با بازکردن پیچ‌های اتصال محفظه‌ی خلئی و آزاد نمودن میله‌ی متصل به صفحه‌ی متحرک الگو، مجموعه‌ی دستگاه آوانس خلئی را از بدنه‌ی دلکو جدا نمود. در شکل ۳۰ــ۱۰ بازکردن پیچ اتصال بست دستگاه آوانس خلئی به بدنه‌ی دلکو دیده می‌شود.

شکل ۳۰ــ ۱۰

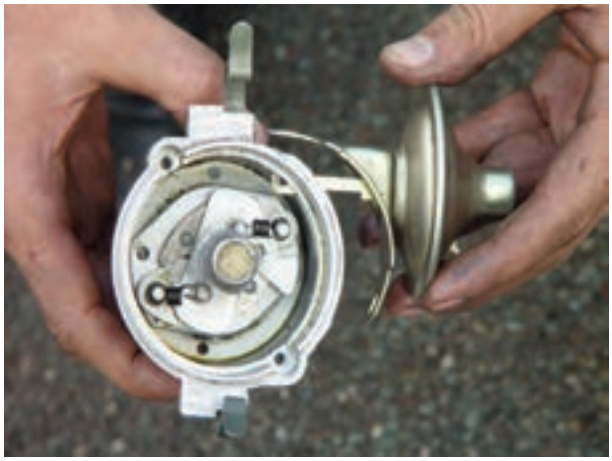

در شکل ۳۱ــ ۱۰ جدا کردن دستگاه آوانس خلئی دلکو دیده می‌شود.

شکل ۳۱ــ ۱۰ــ جدا کردن مجموعه‌ی آوانس خلئی

اجزای داخلی یک نوع دلکو به صورت شماتیک، در شکل ۳۲ــ۱۰، نشان داده شده است.

۱ــ درِ دلکو
۲ــ پیچ و واشر پلاتین
۳ــ چکش برق
۴ــ محور پلاتین متحرک
۵ــ پلاتین متحرک (مثبت)
۶ــ صفحه‌ی اتصال سیم خازن و دلکو
۷ــ سیم خازن
۸ــ صفحه‌ی متحرک
۹ــ صفحه‌ی ثابت
۱۰ــ پایه‌ی صفحه‌ی ثابت
۱۱ــ بادامک
۱۲ــ فنر وزنه‌های آوانس
۱۳ــ وزنه‌ها
۱۴ــ محور دلکو
۱۵ــ واشر پلاستیکی
۱۶ــ واشر فلزی
۱۷ــ پیچ آوانس خلئی
۱۸ــ بدنه‌ی دلکو

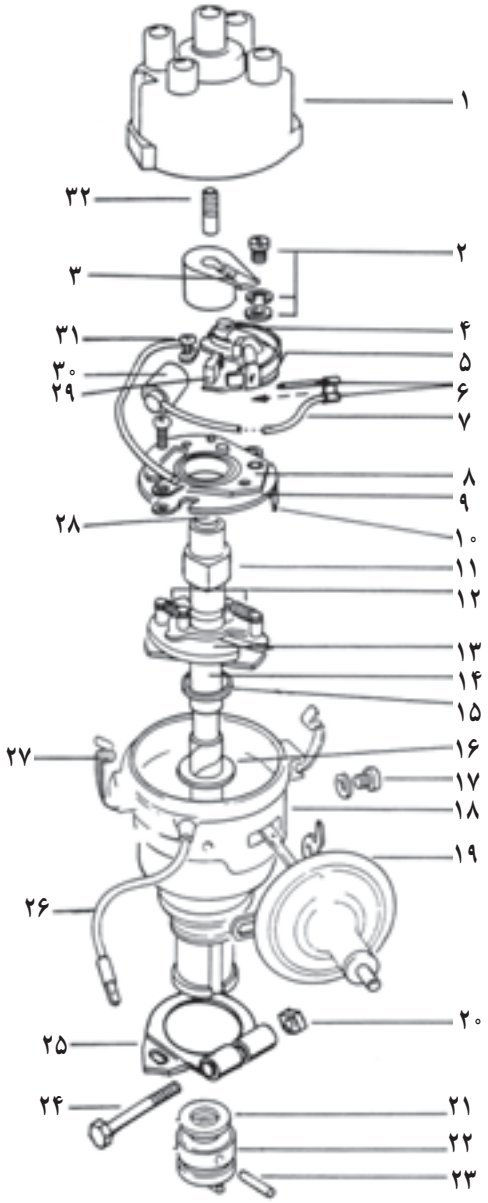

۱۹ــ کپسول آوانس خلئی
۲۰ــ مهره‌ی بست دلکو
۲۱ــ واشر
۲۲ــ محور دو شاخه‌ای محرک دلکو
۲۳ــ پین اتصال دو شاخه به محور
۲۴ــ پیچ بست دلکو
۲۵ــ صفحه‌ی بست دلکو
۲۶ــ عایق سیم دلکو
۲۷ــ بست
۲۸ــ نمد روی محور چهار پهلو
۲۹ــ نمد روغن‌کاری بادامک
۳۰ــ خازن
۳۱ــ پیچ خازن
۳۲ــ زغال و فنر زغال درِ دلکو

شکل ۳۲ــ ۱۰

۵ــ۱۰ــ دستورالعمل پیاده و سوارکردن دلکو از روی خودرو و تعویض پلاتین و خازن

زمان : ۱۲ ساعت

وسایل لازم:

آچار تخت، آچار پیچ‌گوشتی، پلاتین، خازن، لامپ آزمایش، فیلر

برای بازکردن دلکو از روی خودرو به ترتیب زیر عمل کنید :

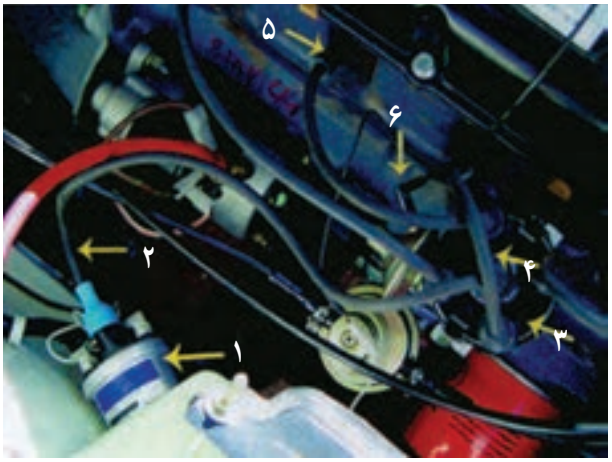

ــ لوله‌ی رابط آوانس خلئی به کاربراتور را جدا کنید (شکل ۳۳ــ۱۰، شماره‌ی ۶).

شکل ۳۳ــ۱۰

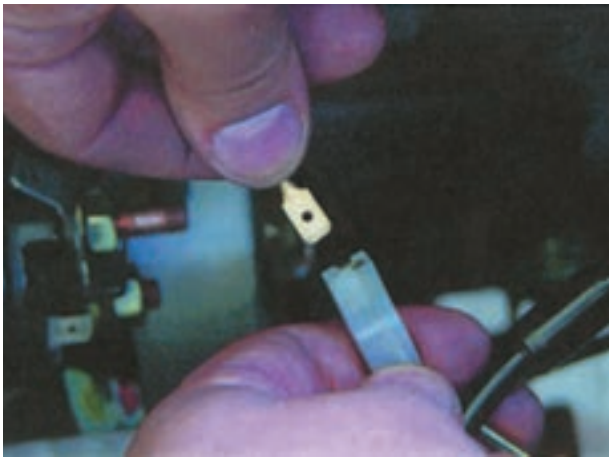

ــ اتصال سیم‌کویل به دلکو را جدا کنید. این سیم ترمینال منفی کویل را به پلاتین مثبت و خازن دلکو متصل می‌کند. در شکل ۳۴ــ۱۰، جداکردن اتصال سیم‌ها نشان داده شده است.

شکل ۳۴ــ۱۰

ــ وایر مرکزی کویل به دلکو را جدا کنید.

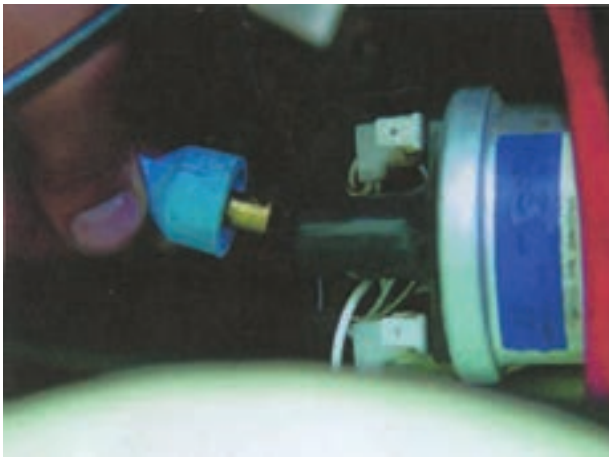

در شکل ۳۵ــ۱۰، خارج‌کردن وایر از برجک کوئل دیده می‌شود.

شکل ۳۵ــ۱۰

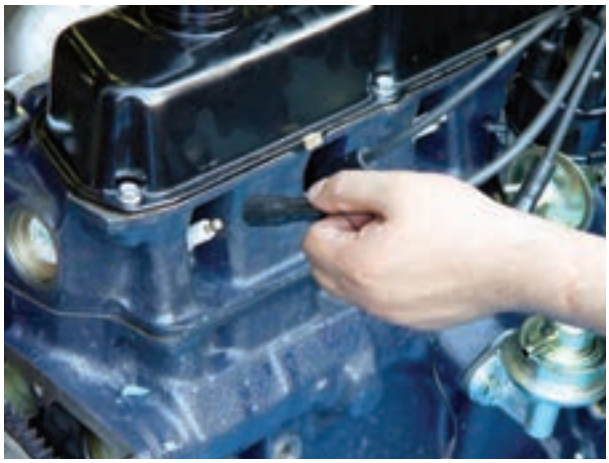

ــ وایرهای رابط بین دلکو و شمع‌ها را جدا کنید و به منظور جلوگیری از اشتباه در اتصال وایرها، آن‌ها را شماره‌گذاری کنید. در شکل ۳۶ــ۱۰ جداکردن وایرها از شمع‌های خودرو نشان داده شده است.

شکل ۳۶ــ۱۰

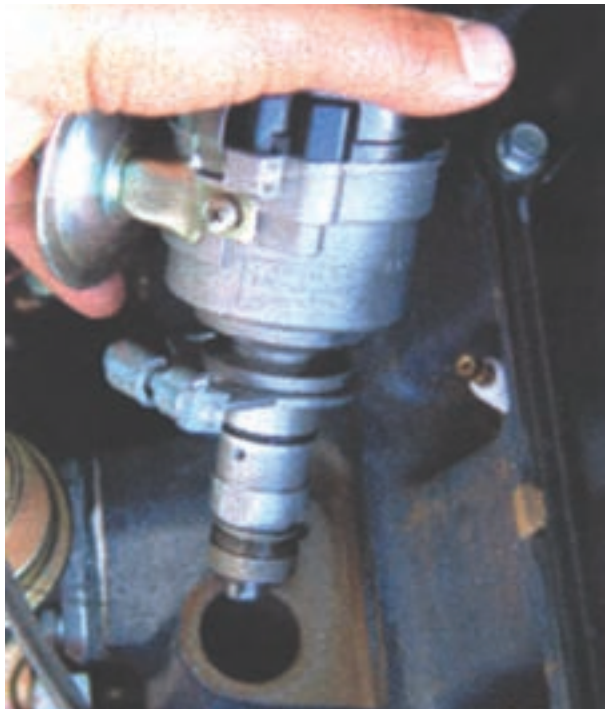

ــ دلکو به‌وسیله‌ی بست فلزی و پیچ روی بدنه‌ی موتور ثابت می‌شود. پس از بازکردن پیچ بست دلکو آن را از محل خود خارج کنید. در شکل ۳۷ــ۱۰ بیرون آوردن دلکو نشان داده شده است.

شکل ۳۷ــ۱۰

برای باز کردن، تعویض و بستن مجدد پلاتین و خازن دلکو به ترتیب زیر عمل کنید :

ــ فنرهای تیغه‌ای نگه‌دارنده‌ی درِ دلکو را از محل خود در روی درِ دلکو آزاد کنید.

ــ درِ دلکو را از بدنه‌ی دلکو جدا کنید.

ــ چکَش برق را از میل دلکو جدا کنید.

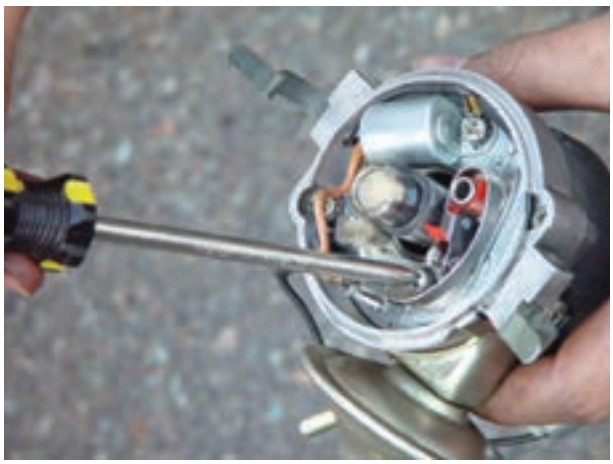

ــ به‌وسیله‌ی پیچ‌گوشتی چهارسو پیچ اتصال پایه‌ی پلاتین به صفحه‌ی دلکو را بازکنید. در شکل ۳۸ــ۱۰، بازکردن پیچ نگه‌دارنده‌ی پایه‌ی پلاتین دیده می‌شود.

شکل ۳۸ــ۱۰

ــ برای آزادکردن پلاتین دلکو، ابتدا فنر پلاتین را به سمت داخل فشار دهید. سپس از تکیه‌گاه پلاستیکی آن جدا کنید.

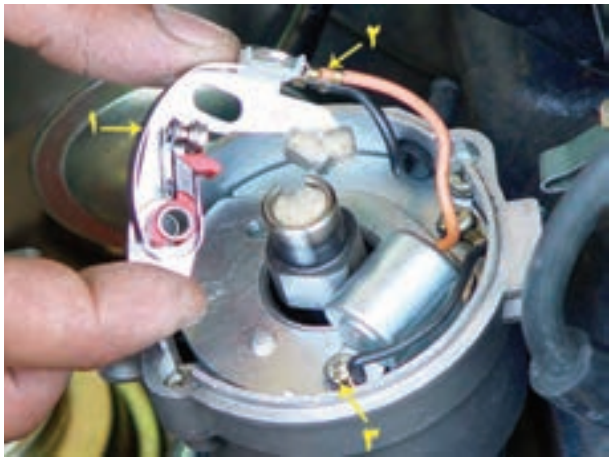

ــ اتصال خازن دلکو را از فنر پلاتین جدا کنید. در شکل ۳۹ــ۱۰، جداکردن پلاتین از خازن دلکو دیده می‌شود.

توجه: پس از نصب پلاتین دقت کنید که اتصال خازن به فنر تیغه‌ای پلاتین با بدنه یا صفحه‌ی دلکو تماس نداشته باشد زیرا اتصال کوتاه مدار اولیه از اشباع‌شدن کویل جلوگیری می‌کند و موتور روشن نمی‌شود.

۱ــ پلاتین ۲ــ محل اتصال سیم خازن به پلاتین ۳ــ پیچ اتصال خازن

شکل ۳۹ــ ۱۰

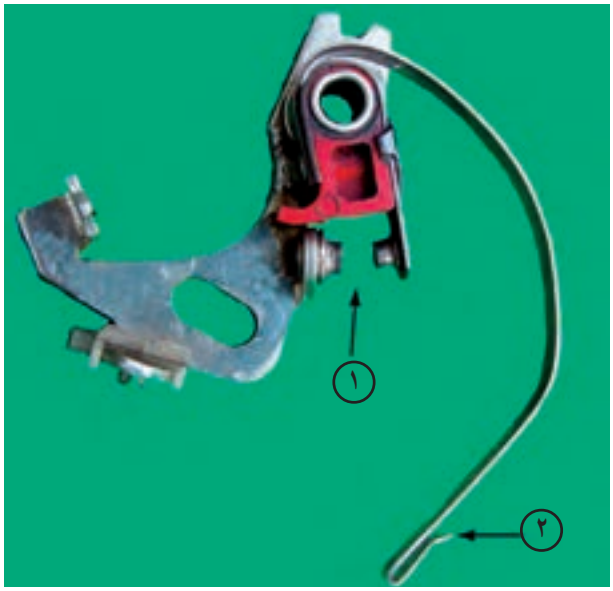

ــ دهانه‌ی پلاتین‌های مثبت و منفی را از نظر سالم بودن آن‌ها، بررسی کنید و در صورت معیوب‌بودن دهانه‌ی پلاتین‌ها، آن را تعویض نمایید. شکل ۴۰ــ۱۰، پلاتین دلکو را پس از خارج‌کردن آن از دلکو نشان می‌دهد.

۱ــ پلاتین‌های مثبت و منفی ۲ــ محل اتصال پلاتین به سیم خازن دلکو

شکل۴۰ــ ۱۰

ایجاد جرقه در دهانه‌ی پلاتین‌ها باعث انتقال فلز پلاتین‌ها و در نتیجه خال زدن پلاتین می‌شود.

معیوب بودن خازن دلکو باعث معیوب شدن پلاتین‌ها میگردد.

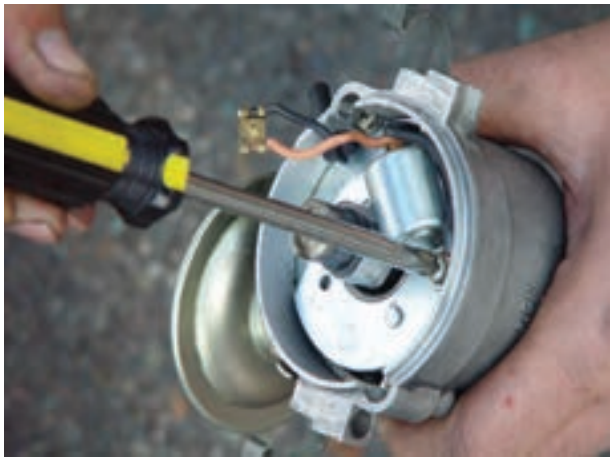

ــ پیچ اتصال خازن به صفحه‌ی دلکو را باز کنید و با خارج نمودن سیم خازن از سوراخ بدنه‌ی دلکو خازن را از روی دلکو جدا کنید. در شکل ۴۱ــ۱۰، بازکردن پیچ اتصال خازن به دلکو دیده می‌شود.

شکل۴۱ــ ۱۰

برای بستن پلاتین و خازن عکس مراحل باز کردن آن‌ها عمل کنید.

برای سوارکردن دلکو به ترتیب زیر عمل کنید :

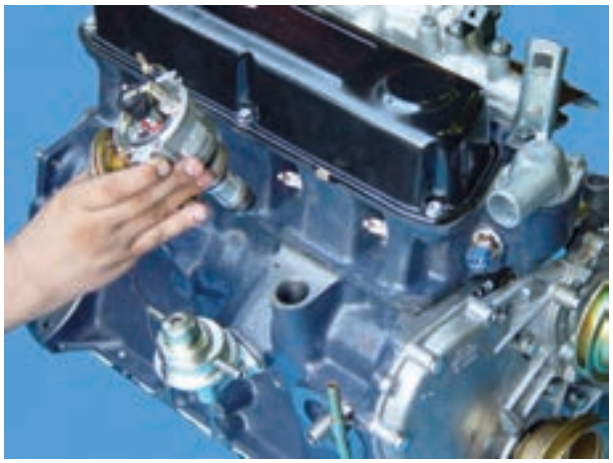

ــ مطابق شکل ۴۲ــ۱۰، پایه‌ی دلکو را در محل خود، روی بلوکه‌ی سیلندر موتور قرار دهید.

شکل۴۲ــ۱۰

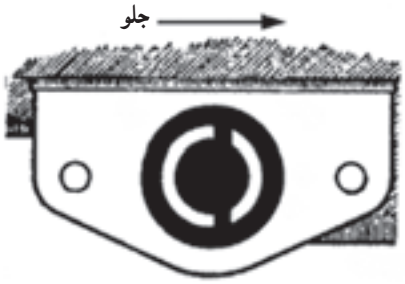

همان‌طور که در شکل ۴۳ــ۱۰ دیده می‌شود، محل قرار گرفتن دو شاخه‌ی محور دلکو دارای شکاف خارج از مرکزی است که دارای دو هلالی کوچک و بزرگ است و با توجه به این‌که دو شاخه‌ی محور دلکو نیز دقیقاً در راستای محور قرار نگرفته و مانند شکاف روی پمپ روغن است، این امر موجب سهولت در نصب دلکو می‌شود.

شکل ۴۳ــ۱۰ــ راستای شکاف پمپ روغن

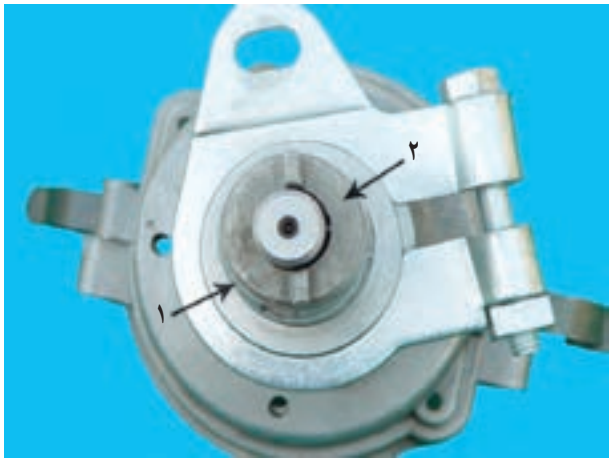

در شکل ۴۴ــ۱۰ تصویر محور دلکو نشان داده شده است و در آن و هلالی بزرگ، با شماره‌ی (۱) و هلالی کوچک با شماره‌ی (۲) و زائده‌های روی محور دیده می‌شوند.

شکل ۴۴ــ۱۰

ــ برای اطمینان از درگیر شدن محور دلکو با محور پمپ روغن، محور دلکو را بچرخانید. حرکت نداشتن محور دلکو نشانه‌ی درگیری و نصب صحیح دلکوست.

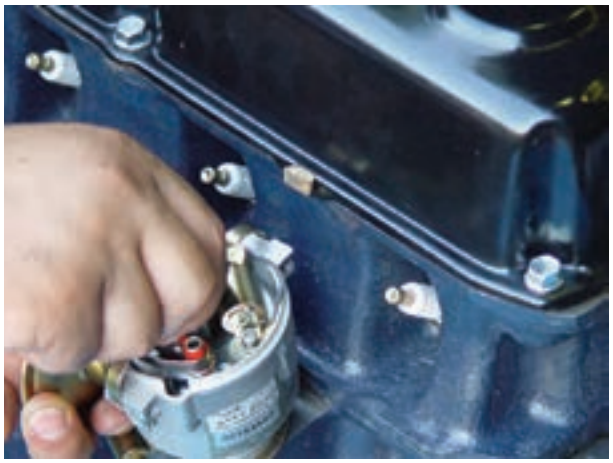

در شکل ۴۵ــ۱۰، آزمایش درگیرشدن محور دلکو با محور پمپ روغن دیده می‌شود.

ــ پیچ پایه‌ی دلکو را ببندید.

شکل ۴۵ــ۱۰

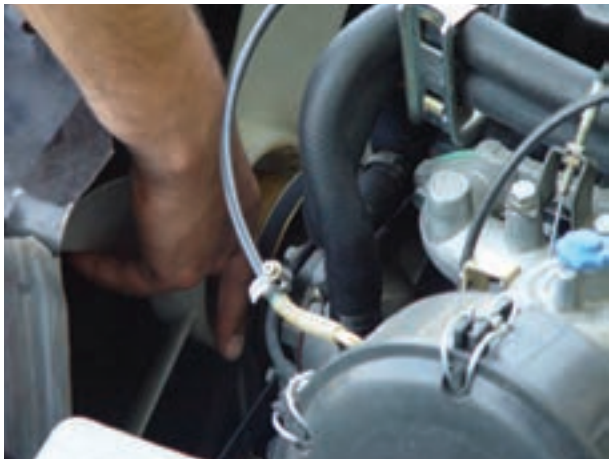

ــ جعبه‌دنده‌ی خودرو را در حالت خلاص قراردهید و به کمک پروانه، موتور را بچرخانید (شکل ۴۶ــ۱۰) تا یکی از بادامک‌های میل دلکو در مقابل فیبری پلاتین قرار گیرد و دهانه‌ی پلاتین کاملاً باز شود. در شکل ۴۶ــ۱۰، چگونگی چرخاندن پروانه‌ی موتور نشان داده شده است.

شکل ۴۶ــ۱۰

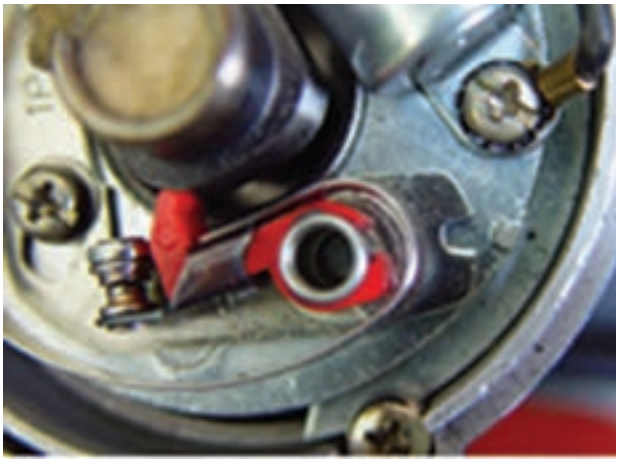

ــ وضعیت قرار گرفتن بادامک و باز بودن دهانه‌ی پلاتین برای تنظیم فاصله‌ی دهانه‌ی آن‌ها (فیلرگیری)، در شکل ۴۷ــ۱۰، نشان داده شده است.

شکل ۴۷ــ۱۰

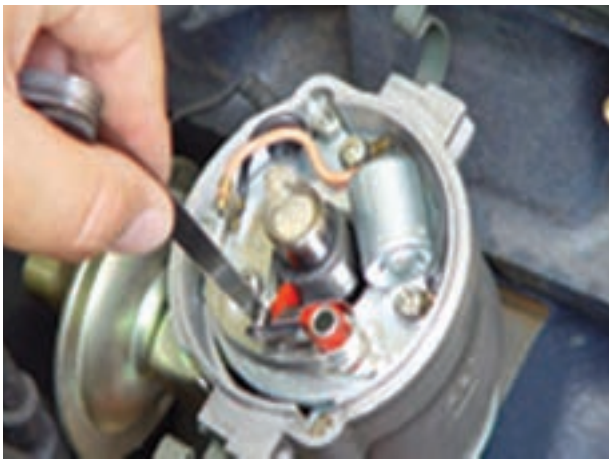

ــ فیلر مناسب را بر مبنای توصیه‌ی کارخانه‌ی سازنده‌ی خودرو انتخاب و فاصله‌ی دهانه‌ی پلاتین‌ها را فیلرگیری کنید. فاصله‌ی صحیح دهانه‌ی پلاتین‌ها زمانی است که سطوح فیلر با پلاتین‌ها تماس داشته باشد. شکل ۴۸ــ۱۰، فیلرگیری فاصله‌ی دهانه‌ی پلاتین‌ها را نشان می‌دهد.

شکل ۴۸ــ۱۰ــ قرار دادن فیلر در دهانه‌ی پلاتین

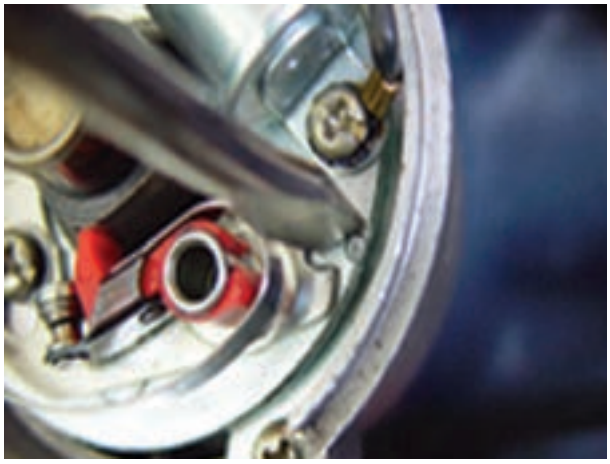

ــ در صورتی که فاصله‌ی دهانه‌ی پلاتین‌ها صحیح نباشد پیچ اتصال پلاتین به صفحه‌ی دلکو را شل کنید و لبه‌ی پیچ گوشتی را در شکاف پلاتین، که برای این منظور طراحی شده است، قرار دهید و با اهرم کردن آن به زائده‌ی صفحه‌ی دلکو، انتهای پلاتین را به چپ یا راست حرکت دهید. در نتیجه‌ی این عمل فاصله‌ی دهانه‌ی پلاتین‌ها کم یا زیاد می‌شود. در شکل ۴۹ــ۱۰، تنظیم فاصله‌ی دهانه‌ی پلاتین‌ها نشان داده شده است.

شکل ۴۹ــ۱۰

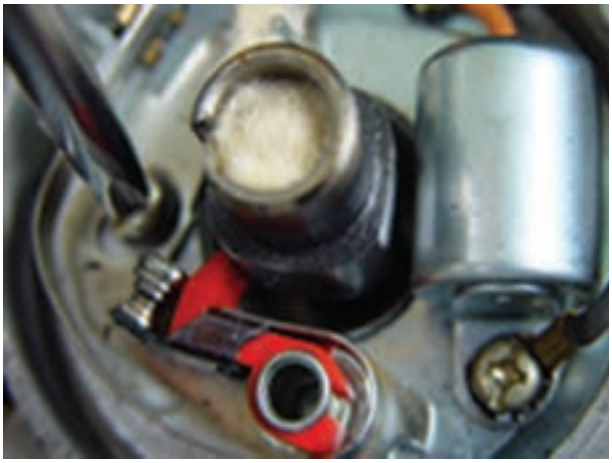

ــ پس از تنظیم فاصله‌ی پلاتین‌ها، پیچ پلاتین را محکم کنید. در شکل ۵۰ــ۱۰، ثابت‌نمودن وضعیت پلاتین‌ها به وسیله‌ی بستن پیچ نگه‌دارنده‌ی پایه‌ی پلاتین‌ها به صفحه‌ی دلکو دیده می‌شود.

شکل ۵۰ــ۱۰ــ محکم کردن پیچ پلاتین پس از تنظیم دهانه

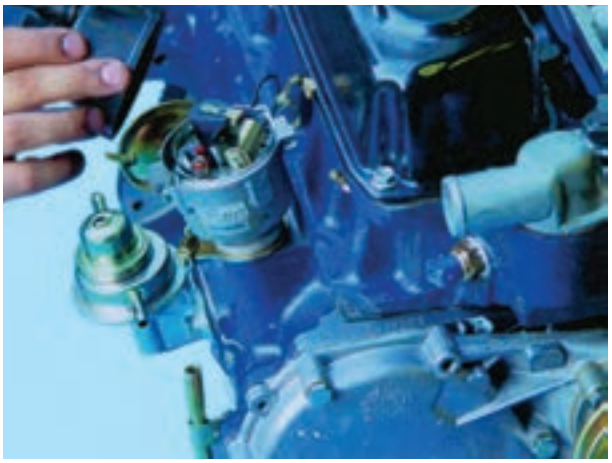

ــ چکش برق را روی محور بادامک نصب کنید. سپس با در نظر گرفتن موقعیت زائده‌ی بدنه‌ی دلکو و درِ دلکو اقدام به نصب آن کنید .در شکل ۵۱ــ۱۰، نصب درِ دلکو دیده می‌شود.

شکل ۵۱ ــ ۱۰

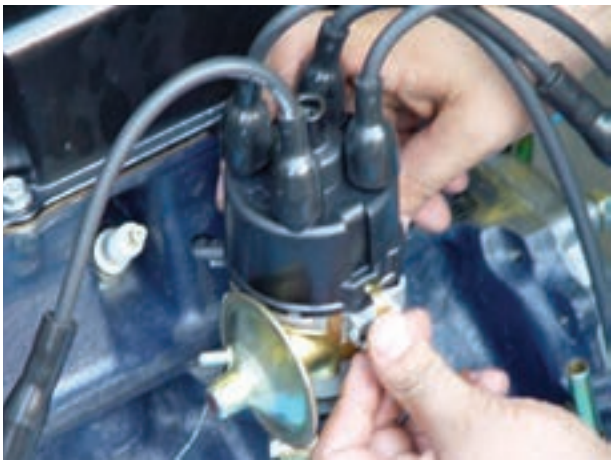

ــ پس از اطمینان از صحیح قرار گرفتن درِ دلکو، بست‌های فنری درِ دلکو را با فشار دادن آن‌ها در محل خود، روی درِ دلکو ثابت کنید. در شکل ۵۲ــ۱۰، ثابت کردن درِ دلکو با اتصال فنرهای نگه‌دارنده روی دلکو نشان داده شده است.

شکل ۵۲ ــ ۱۰

ــ وایر شمع‌ها را وصل کنید.
ــ وایر مرکزی کویل را وصل کنید.

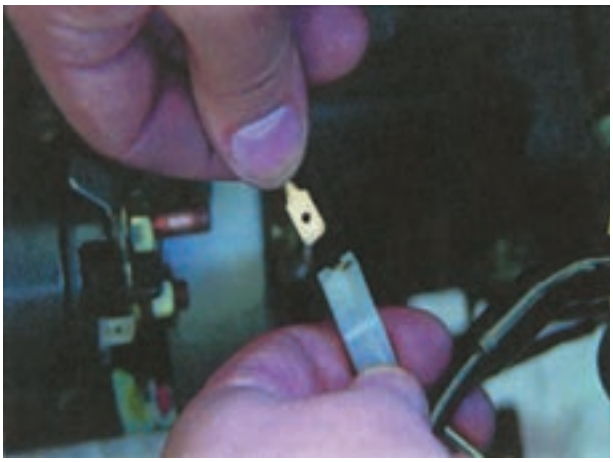

ــ سر سیم متصل به خازن و پلاتین دلکو را به سیم ترمینال منفی کویل متصل کنید (شکل ۵۳ــ۱۰).

شکل ۵۳ ــ ۱۰

برای تنظیم آوانس استاتیکی دلکو، به ترتیب زیر عمل کنید :

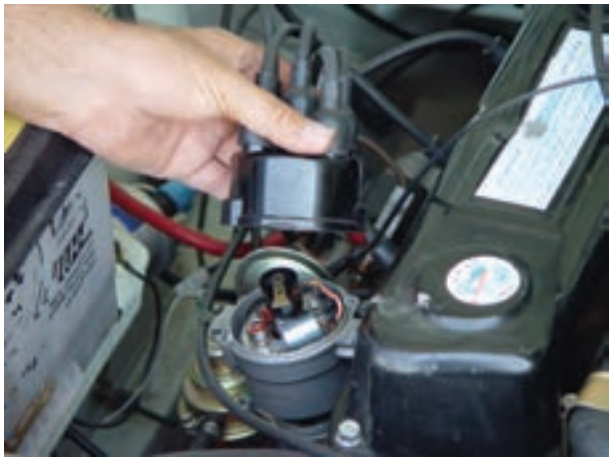

ــ درِ دلکو را با آزاد کردن بست‌های آن از روی دلکو جدا کنید شکل ۵۴ــ۱۰ جدا کردن درِ دلکوی خودرو را پس از آزاد کردن بست‌های نگه‌دارنده‌ی آن نشان می‌دهد.

شکل ۵۴ ــ ۱۰

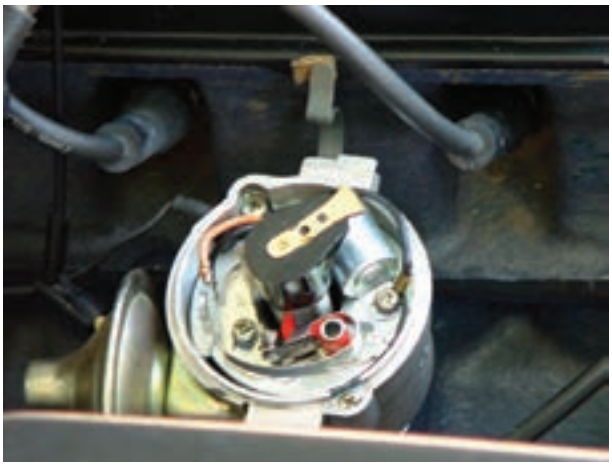

ــ موتور را به کمک تسمه و پروانه‌ی موتور بچرخانید تا چکش برق، زیر وایر شمع شماره (۱) و یا (۴) قرارگیرد. شکل ۵۵ــ۱۰، موقعیت چکش برق را نشان می‌دهد.

شکل ۵۵ــ ۱۰ــ راستای چکش برق به سمت سیلندر یک

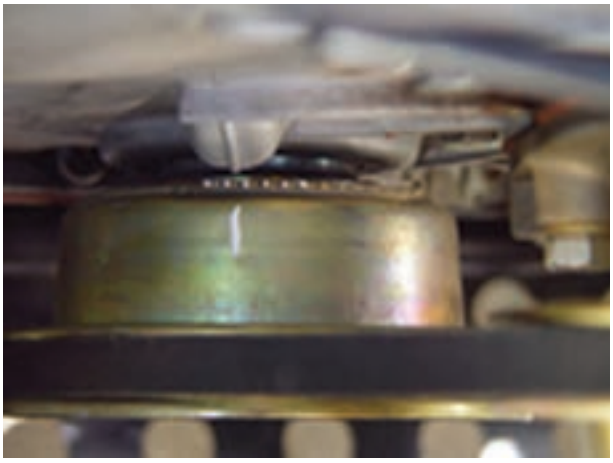

ــ میل‌لنگ موتور را به اندازه‌ای به چرخانید تا علامت تایمینگ روی پولی میل‌لنگ و شاخص ثابت در امتداد هم قرار گیرند (مقدار درجه‌ی آوانس استاتیکی توسط کارخانه‌ی سازنده‌ی خودرو تعیین می‌شود) برای موتور خودرو، (نشان داده شده در شکل ۵۶ــ۱۰)، مقدار آوانس استاتیکی ۷/۵ درجه است (فاصله‌ی دندانه‌ها با یکدیگر برابر ۵ درجه است).

شکل ۵۶ ــ ۱۰

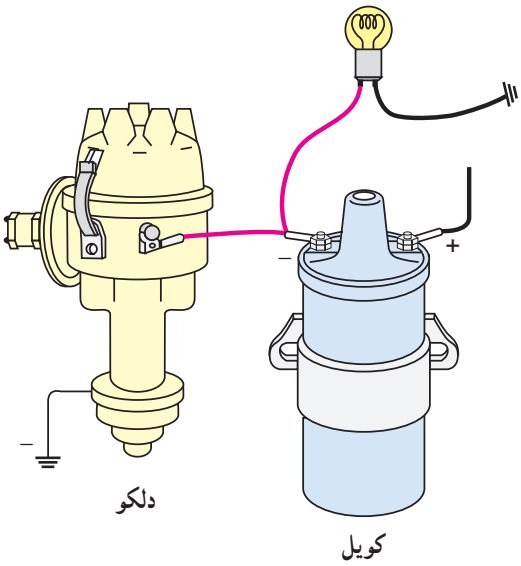

ــ یک سیم لامپ آزمایش را به سیم رابط بین خروجی کویل (–) و دلکو و سر سیم دیگر لامپ را به بدنه متصل کنید. در شکل شماتیک ۵۷ــ۱۰، نحوه‌ی اتصال لامپ به مدار اولیه‌ی جرقه نشان داده شده است.

شکل ۵۷ــ۱۰ــ نحوه‌ی اتصال لامپ

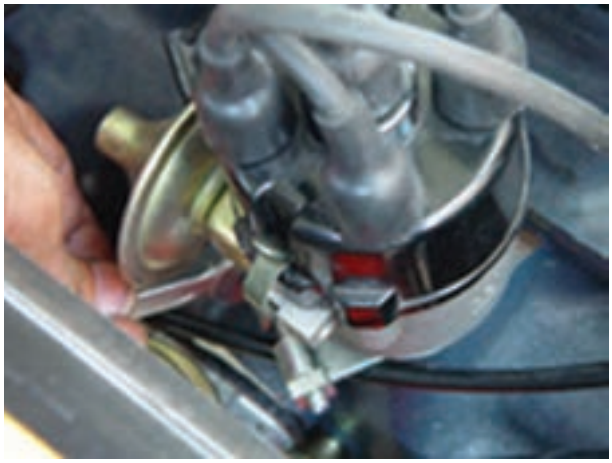

ــ پیچ بست پایه‌ی دلکو را به وسیله‌ی آچار تخت شل کنید (شکل ۵۸ــ۱۰).

شکل ۵۸ ــ ۱۰

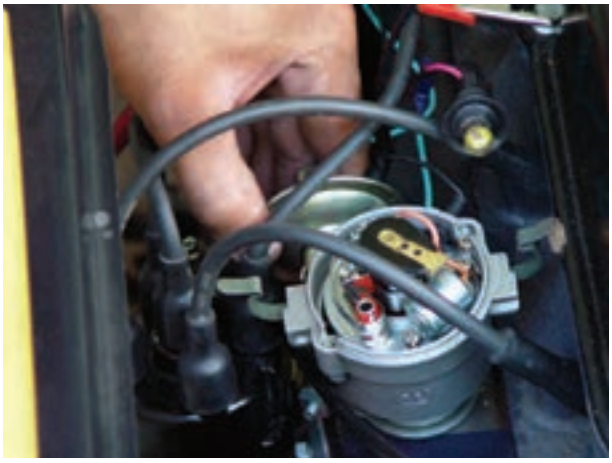

ــ سوئیچ اصلی را در وضعیت برقراری جریان الکتریکی مدار اولیه‌ی جرقه قرار دهید. در صورت روشن بودن لامپ (باز بودن دهانه‌ی پلاتین) دلکو را در جهت چرخش چکش برق بچرخانید تا لامپ خاموش گردد (شکل ۵۹ ــ ۱۰) در این حالت دهانه‌ی پلاتین بسته می‌شود.

شکل ۵۹ ــ ۱۰

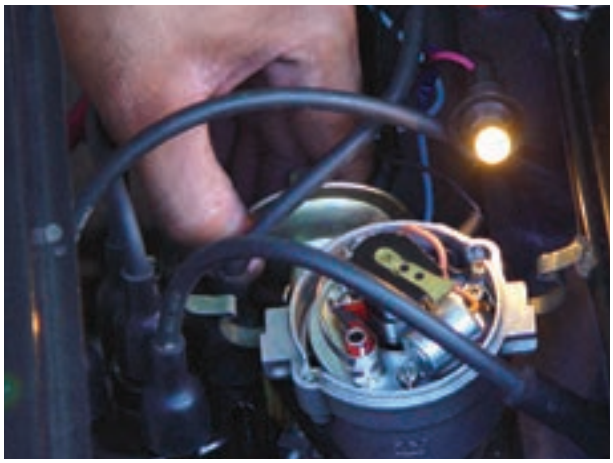

سپس، در جهت خلاف چرخش چکش برق، مجدداً به آرامی دلکو را حرکت دهید و دقت کنید تا لحظه‌ی روشن شدن لامپ تعیین شود (شکل ۶۰ــ۱۰).

شکل ۶۰ــ۱۰ــ لحظه‌ی باز شدن دهانه پلاتین و روشن شدن لامپ

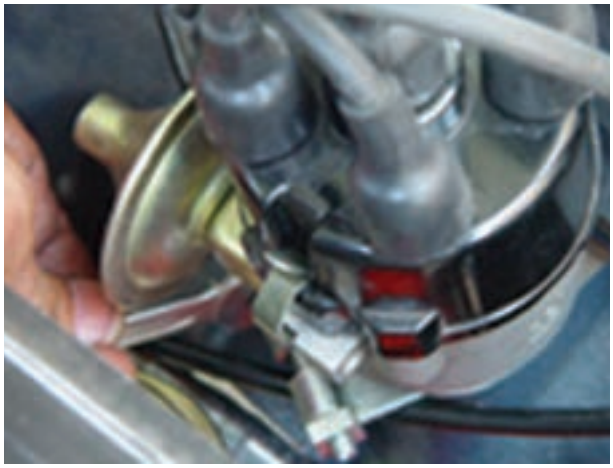

ــ در لحظه‌ی روشن شدن لامپ، بدون این‌که دلکو را حرکت دهید، پیچ بست پایه‌ی دلکو را سفت کنید (شکل ۶۱ــ۱۰).

شکل ۶۱ــ۱۰

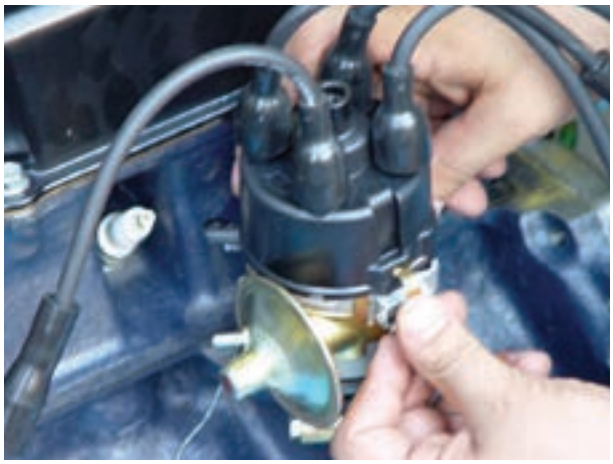

ــ درِ دلکو را در محل خود قرار دهید و بست‌های آن را روی درِ دلکو ثابت کنید در شکل ۶۲ــ۱۰، اتصال بست‌های فلزی به درِ دلکو نشان داده شده است.

شکل ۶۲ــ۱۰

۶ــ۱۰ــ دلکوهای الکترونیکی

دلکوهای الکترونیکی نیز همانند دلکوهای مکانیکی مدار اوّلیه‌ی کویل را کنترل می‌کنند. این نوع دلکوها از نظر مکانیزم قطع و وصل مدار اوّلیه‌ی کویل با دلکوهای مکانیکی (پلاتین‌دار) متفاوت‌اند. هدف از طراحی آن‌ها از بین‌بردن معایب دلکوهای مکانیکی در سیستم جرقه‌زنی خودرو است.

دوام و عمر دلکوهای الکترونیکی از دلکوهای مکانیکی بیش‌تر است و نیاز به تعمیر و نگه‌داری کم‌تری دارند. در سیستم جرقه‌زنی پلاتینی با گردش میل دلکو (شافت دلکو) بادامک‌ها زیر پاشنه‌ی پلاتین قرار می‌گیرند و باعث باز و بسته‌شدن آن‌ها می‌گردند. با هر بار بازشدن پلاتین‌ها، مدار اولیه‌ی کویل قطع می‌گردد و باعث ریزش میدان مغناطیسی هسته می‌شود، که با ریزش خطوط قوای مغناطیسی، ولتاژ زیادی در سیم‌پیچ ثانویه‌ی کویل القا می‌شود. در سیستم جرقه‌زنی الکترونیکی از ترانزیستور قدرتی برای قطع و وصل‌کردن مدار اوّلیه و یک مولد پالس برای ایجاد سیگنال استفاده شده است. شکل شماتیک ۶۳ــ۱۰، مقایسه‌ی دو سیستم جرقه‌زنی مکانیکی و الکترونیکی را نشان می‌دهد. در دلکوهای الکترونیکی، مکانیزم پلاتین و خازن حذف شده و اجزای زیر در ساختمان دلکو به کار رفته است:

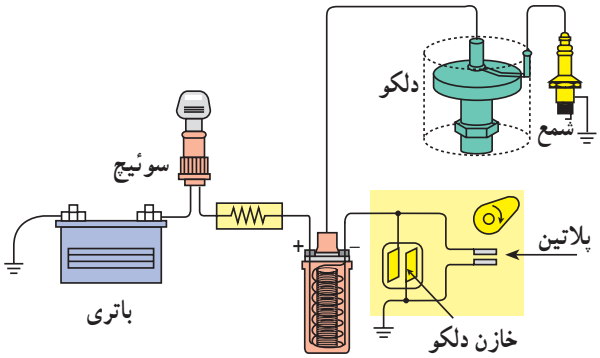

سیستم جرقه‌ی مکانیکی

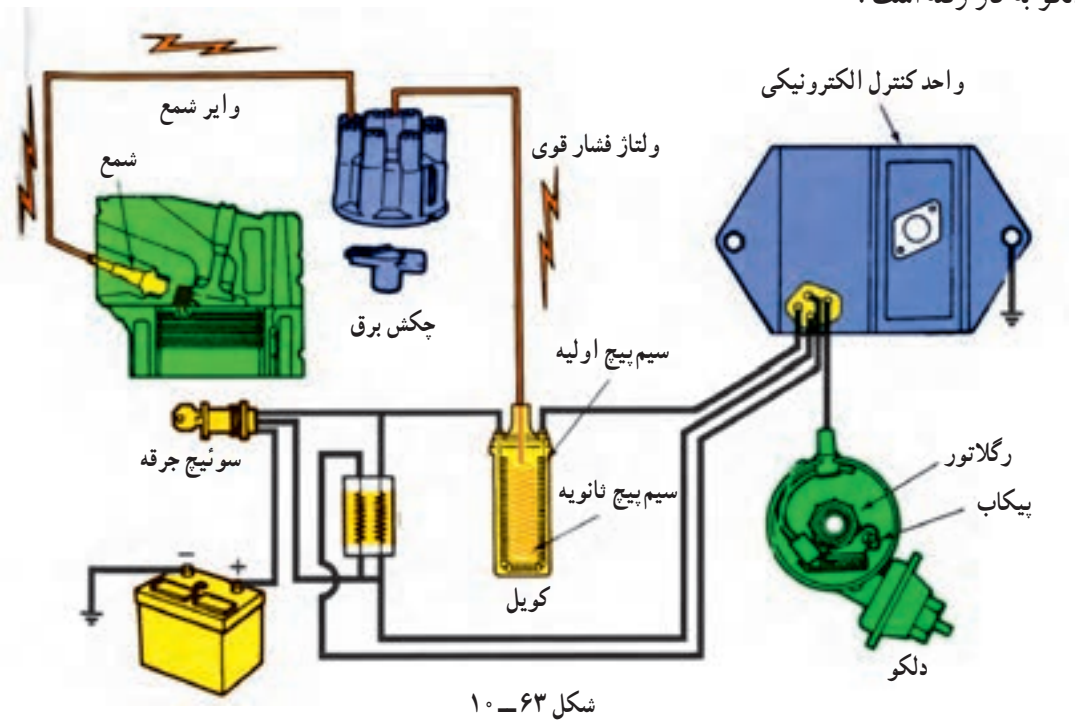

شکل ۶۳ــ۱۰

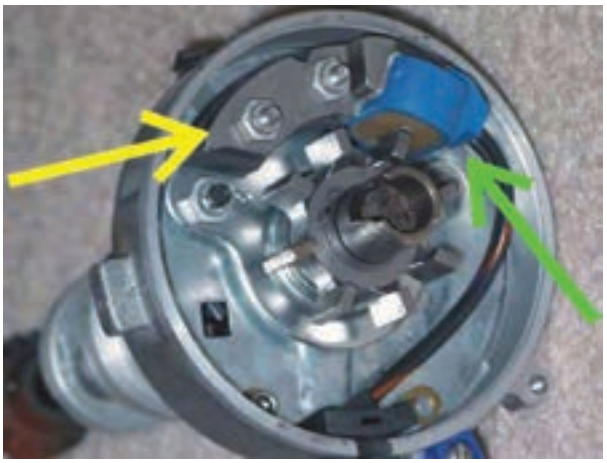

ــ پیکاب[1] مغناطیسی: پیکاب مغناطیسی از سیم‌پیچ و هسته و مغناطیسی دائمی[2] تشکیل شده است، که در داخل دلکو قرار داده می‌شود. پیکاب به وسیله دو رشته سیم به واحد کنترل[3] (مدول کنترل) متصل می‌گردد. در شکل ۶۴ــ۱۰، سیم‌پیچ و هسته پیکاب با فلش سبزرنگ و مغناطیس دائم نصب شده در داخل دلکو با فلش زردرنگ نشان داده شده است.

شکل ۶۴ــ۱۰

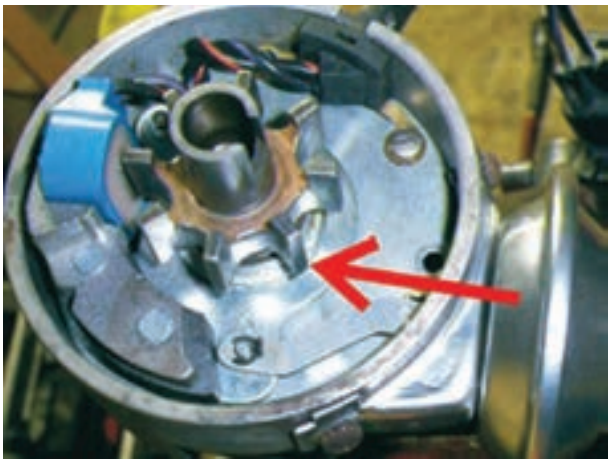

ــ چرخ‌دندانه‌دار[4] یا چرخ‌فرمان: در دلکوهای الکترونیکی صفحه‌ی دندانه‌داری در روی شفت دلکو (میل دلکو) قرار دارد که همراه با آن دوران می‌کند. تعداد دندانه‌های طراحی شده در روی صفحه برابر با تعداد سیلندرهای موتور انتخاب می‌شود. در شکل ۶۵ــ۱۰، چرخ فرمان یا چرخ دندانه‌دار دلکوی یک موتور هشت سیلندر دیده می‌شود که دندانه‌ی روی آن با فلش قرمزرنگ نشان داده شده است.

شکل ۶۵ــ۱۰

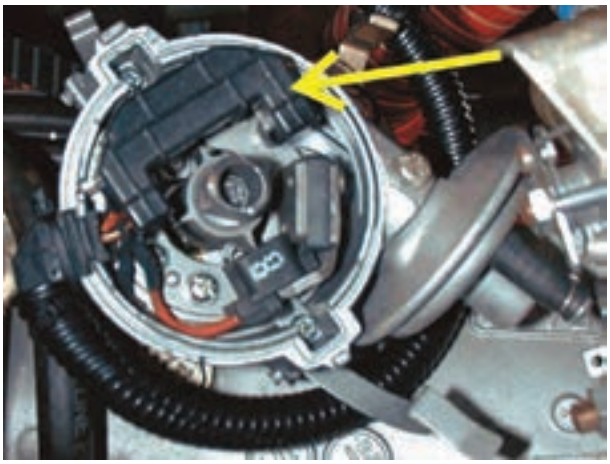

ــ واحد کنترل یا مدول کنترل جرقه: کنترل مدار اوّلیه‌ی جرقه به وسیله‌ی اجزای الکترونیکی (ترانزیستور، دیود، مقاومت و ...)، نصب شده در داخل مدول کنترل صورت می‌گیرد که از طریق سوئیچ اصلی موتور به باتری خودرو متصل می‌شود و به وسیله‌ی دسته سیم در مدار دلکو (پیکاب الکترومغناطیس) و کویل قرار می‌گیرد. مدول کنترل جرقه در بعضی از خودروها در داخل دلکو قرار می‌گیرد و در بعضی دیگر در خارج آن نصب می‌شود در شکل ۶۶ــ۱۰، مدول کنترل الکترونیکی طراحی شده در داخل دلکوی خودرویی دیده می‌شود که در تصویر با فلش زردرنگ نشان داده شده است.

شکل ۶۶ــ۱۰

۱ــ Pickup coil ۲ــ Permanent magnet ۳ــ Unit control ۴ــ Trigger

عملکرد پیکاب مغناطیسی در دلکوی الکترونیکی به‌شرح زیر است :

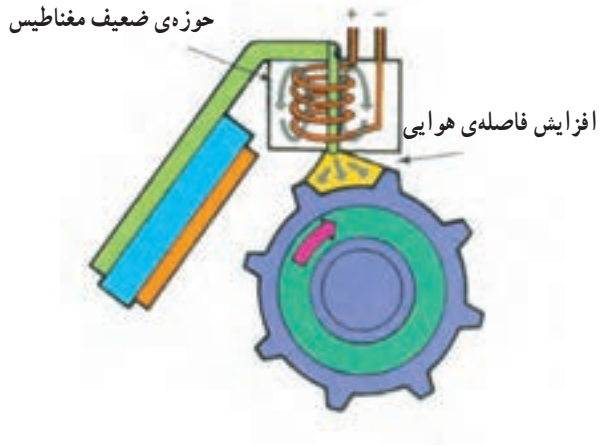

زمانی که دندانه‌ی روی چرخ فرمان دلکو در مقابل هسته‌ی پیکاب قرار نداشته باشد حوزه ی مغناطیسی هسته کم می‌شود و جریان الکتریکیِ ایجاد شده در سیم پیچ پیکاب، کاهش پیدا می کند. در این حالت مدار اولیه‌ی کویل از طریق مدول کنترل جرقه برقرار می شود. در شکل ۶۷ــ۱۰، افزایش فاصله‌ی هوایی دندانه با هسته‌ی کویل و حوزه‌ی ضعیف مغناطیسی مؤثر بر سیم‌پیچ پیکاب نشان داده شده است.

شکل ۶۷ــ۱۰

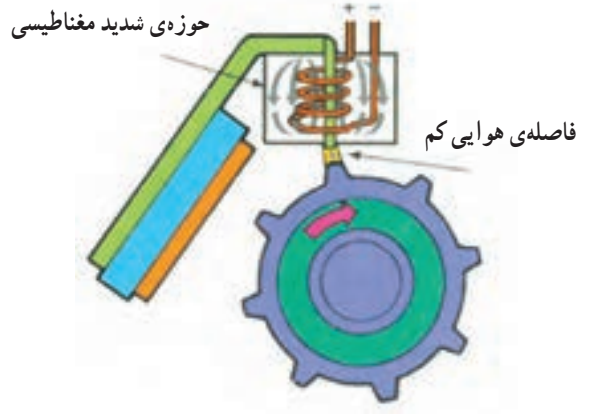

هنگامی که دندانه‌ی چرخ فرمان در راستای هسته‌ی پیکاب قرار می‌گیرد به سبب کاهش فاصله‌ی هوایی، خطوط قوا بین دندانه و هسته‌ی پیکاب متمرکز می‌شود و جریان الکتریکی قوی‌تری در سیم‌پیچ پیکاب مغناطیس به‌وجود می‌آید. افزایش جریان الکتریکی سیم‌پیچ پیکاب ترانزیستور مدول کنترل را تحریک می کند و باعث قطع مدار اولیه‌ی کویل می‌شود و همان‌گونه که ذکر شد، ریزش خطوط قوای مغناطیسی هسته‌ی کویل، ولتاژ بالایی را در سیم‌پیچ ثانویه ایجاد می کند. در شکل ۶۸ــ۱۰، قرارگرفتن دندانه در مقابل هسته‌ی پیکاب و افزایش میدان مغناطیسی در پیکاب نشان داده شده است.

شکل ۶۸ــ۱۰

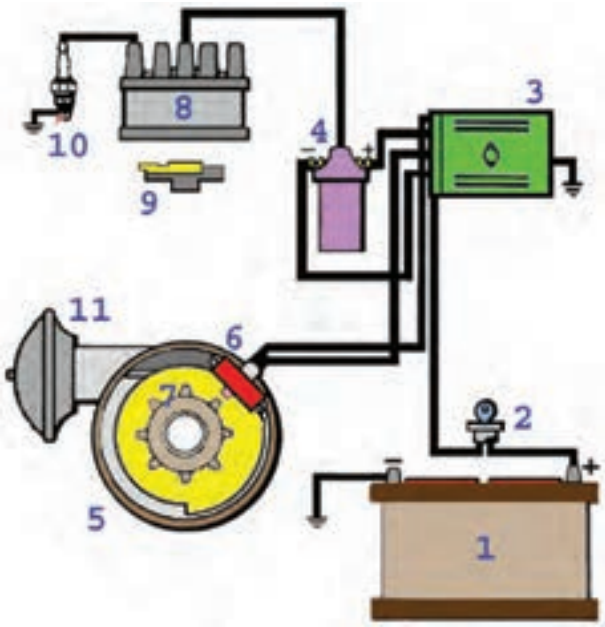

در شک ۶۹ــ۱۰، مدار شماتیک سیستم جرقه‌زنی الکترونیکی نشان داده شده است. در تصویر، باتری با شماره‌ی (۱)، سوئیچ اصلی موتور (سوئیچ جرقه) با شماره‌ی (۲)، واحد کنترل الکترونیکی با شماره‌ی (۳)، کویل با شماره‌ی (۴)، دلکو با شماره‌ی (۵)، پیکاب با شماره‌ی (۶)، چرخ دندانه‌دار یا چرخ فرمان با شماره‌ی (۷)، درِ دلکو با شماره‌ی (۸)، چکش برق با شماره‌ی (۹)، شمع موتور با شماره‌ی (۱۰) و دستگاه آوانس خلئی با شماره‌ی (۱۱) مشخص شده است.

شکل ۶۹ــ۱۰ــ مدار شماتیک سیستم جرقه‌زنی الکترونیکی

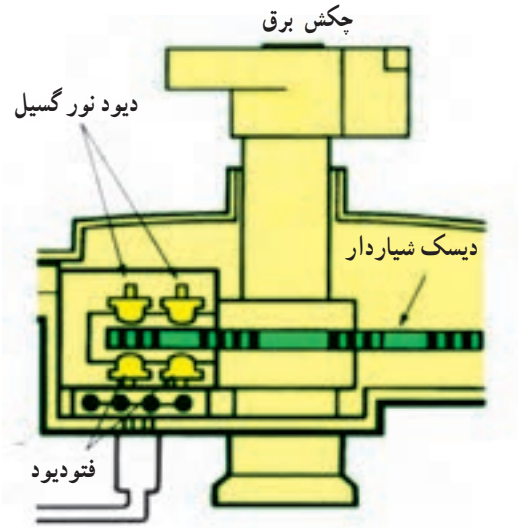

در نوع دیگری از دلکوهای الکترونیکی از سنسور فتوالکتریک برای تولید پالس نوری استفاده شده است. در این مکانیزم، دیسک شیارداری روی میل‌دلکو (شافت دلکو) نصب گردیده است که همراه آن دوران می‌کند. طراحی سنسور فتوالکتریک به نحوی است که دیسک شیاردار در حین گردش خود از داخل شکاف سنسور عبور می‌کند. در سنسور فتوالکتریک از دو عدد دیود نور گسیل (LED) و دو عدد فتوسل (فتودیود) استفاده شده است که دیودهای نورگسیل در قسمت بالای دیسک و فتودیودها در قسمت پایین آن قرار می‌گیرند. در شکل ۷۰ـ۱۰، دیسک شیاردار و نحوه‌ی قرارگرفتن سنسور فتوالکتریک در داخل دلکو به صورت شماتیک نشان داده شده است.

شکل ۷۰ـ۱۰

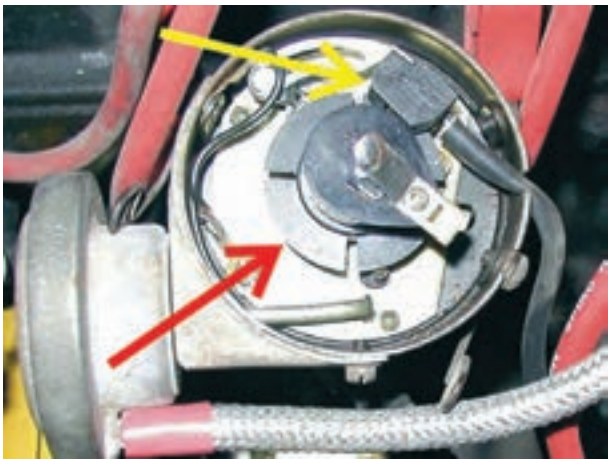

تعداد شیارهای روی دیسک بر مبنای تعداد سیلندرهای خودرو انتخاب و در روی دیسک ایجاد می‌شود. شعاع‌های نورانی توسط دیودهای نور گسیل ارسال و به وسیله‌ی فتودیودها دریافت می‌شود. با چرخش دیسک شیاردار پرتوهای نور قطع و وصل می‌شود و توسط فتودیودها پالس‌های نوری به سیگنال ولتاژ تبدیل می‌گردد. سیگنال‌های ارسال شده به واحد کنترل جرقه مدار اوّلیه‌ی کویل را قطع و وصل می‌کند و ولتاژ القایی در سیم پیچ ثانویه‌ی کویل ایجاد می‌شود. در شکل ۷۱ـ۱۰، دیسک شیاردار با فلش قرمزرنگ و سنسور فتوالکتریک با فلش زردرنگ در دلکوی الکترونیکی نصب شده در خودرویی نشان داده شده است.

شکل ۷۱ـ۱۰

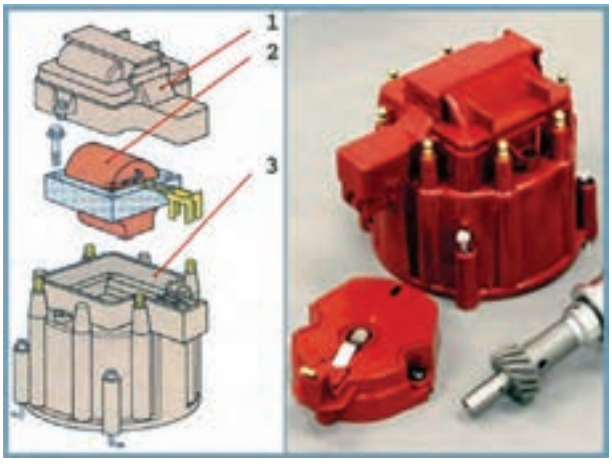

در بعضی از دلکوهای الکترونیکی، کویل مدار جرقه در داخل دلکو طراحی و تعبیه می‌شود. در شکل ۷۲ـ۱۰، یک‌نوع دلکوی الکترونیکی و کویل نصب شده در داخل درِ دلکوی آن دیده می‌شود. در تصویر شماتیک سمت چپ، درپوش کویل با شماره‌ی (۱)، کویل مدار جرقه با شماره‌ی (۲) و محفظه‌ی قرارگرفتن کویل در داخل درِ دلکو با شماره‌ی (۳) مشخص شده است.

شکل ۷۲ـ۱۰

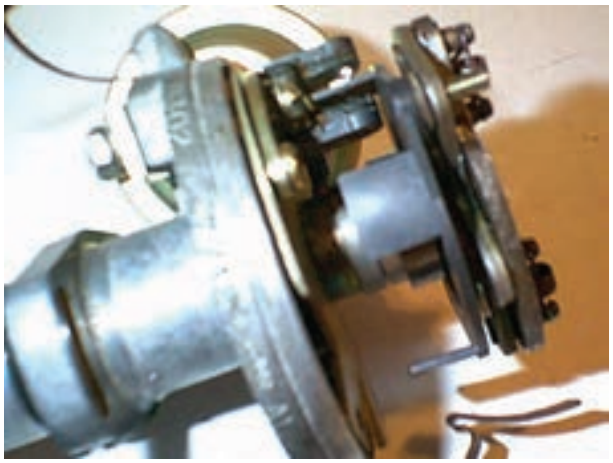

در دلکوهایی که برای ارسال پالس به مدول کنترل جرقه از حسگر اثرهال استفاده شده است. دیسک‌پره‌داری در روی میل دلکو قرار دارد که همراه با شفت دلکو گردش می‌کند. پره‌های دیسک به تعداد سیلندرهای موتور خودرو انتخاب و ایجاد می‌شود. در شکل ۷۳ــ۱۰، سنسور اثر هال نصب شده در یک‌نوع دلکوی الکترونیکی نشان داده شده است. پره‌ی روی دیسک و فضای خالی (پنجره) بین پره‌ها نیز در تصویر دیده می‌شوند.

شکل ۷۳ــ۱۰ــ دلکوی الکترونیکی با حسگر اثرهال

پره‌های روی دیسک پره‌دار هنگام گردش شفت دلکو، به طور متناوب تراشه‌ی اثرهال را می‌پوشاند. به این صورت که هنگام عبور پره و پنجره از فاصله‌ی هوایی مابین مغناطیس دائم و تراشه‌ی هال، اثر میدان مغناطیسی به سنسورهال قطع و وصل می‌شود با این عمل، سیگنال ولتاژی به صورت متناوب از سنسور به مدول کنترل جرقه ارسال می‌گردد و در نتیجه مدار اولیه‌ی جرقه در کویل به وسیله‌ی مدار الکترونیکی داخل واحد کنترل قطع و وصل می‌شود. همان‌گونه که ذکر شد، قطع و وصل مدار اوّلیه‌ی جرقه باعث اشباع کویل می‌شود و ولتاژ فشارقوی را در مدار ثانویه‌ی کویل به‌وجود می‌آورد. در شکل الف ــ ۷۴ــ۱۰، پره و دریچه (فاصله‌ی خالی مابین دو پره‌ی دیسک) روی دیسک نصب شده در شفت دلکو و نحوه‌ی قرارگرفتن پره‌ها در فاصله‌ی هوایی مابین سنسورهال و مغناطیس دائم نشان داده شده است در این وضعیت ارسال سیگنال به مدول کنترل جرقه قطع است. حوزه‌ی میدان مغناطیسی موثر بر تراشه‌ی هال پس از ردشدن پره و قرارگرفتن دریچه در مقابل، سنسور، که باعث ارسال سیگنال ولتاژ به مدول کنترل جرقه می‌شود، در شکل ب ــ ۷۴ــ۱۰ نشان داده شده است.

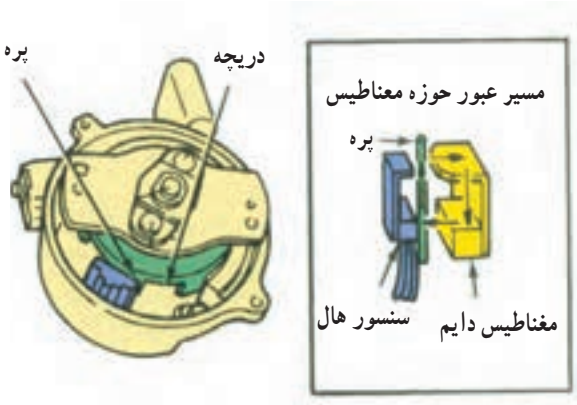

الف ــ قرارگرفتن پره در مقابل سنسور و مغناطیس دائم

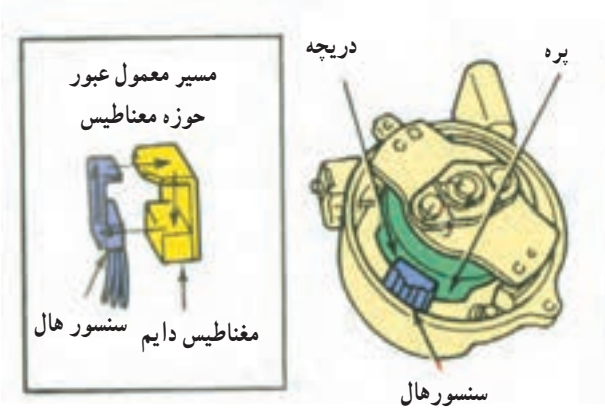

ب ــ قرارگرفتن دریچه در مقابل سنسور و مغناطیس دائم و ارسال سیگنال

شکل ۷۴ــ۱۰

آزمون پایانی (۱۰)

۱ــ عملکرد دلکو را در مدار سیستم جرقه‌زنی خودرو توضیح دهید.

۲ــ ساختمان دلکو را توضیح دهید.

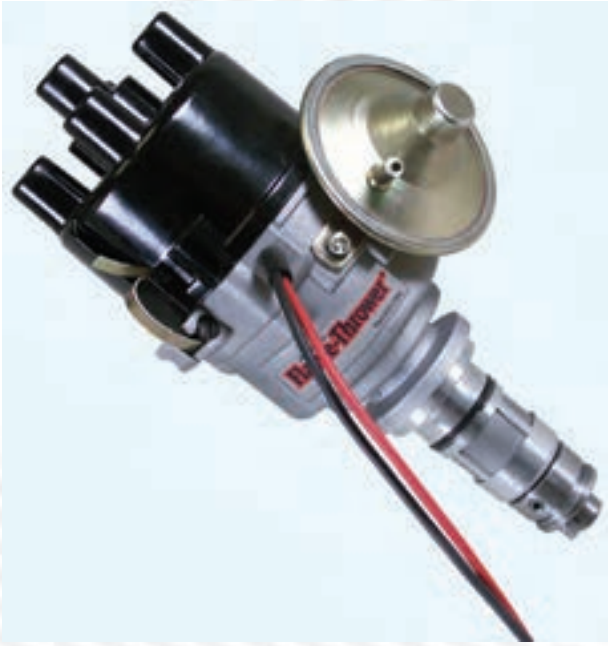

۳ــ عملکرد چکش برق دلکو را توضیح دهید.

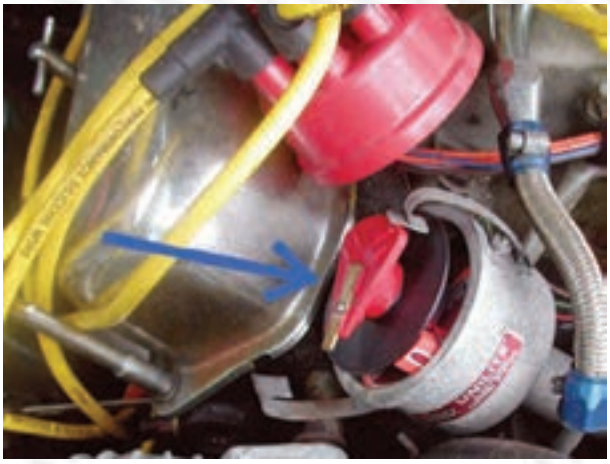

۴ــ اجزای نشان داده شده در شکل زیر را توضیح دهید.

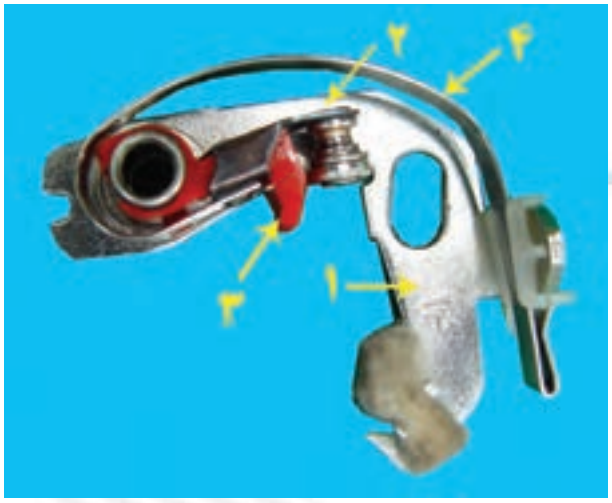

۵ــ زاویه‌ی داول را تعریف و مقدار آن را در موتورهای چهارزمانه‌ی چهار سیلندر محاسبه کنید.

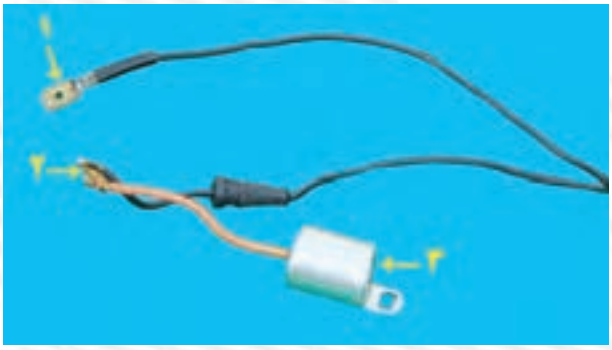

۶ــ نحوه‌ی اتصال خازن را در مدار اولیه‌ی جرقه، توضیح دهید.

۷ــ دستگاه آوانس خلئی براساس کدام گزینه عمل می‌کند؟

الف ــ سرعت عبور هوا از کاربراتور

ب ــ مقدار خلأ مؤثر بر پشت دیافراگم

ج ــ باز بودن دریچه‌ی گاز

د ــ سرعت خودرو

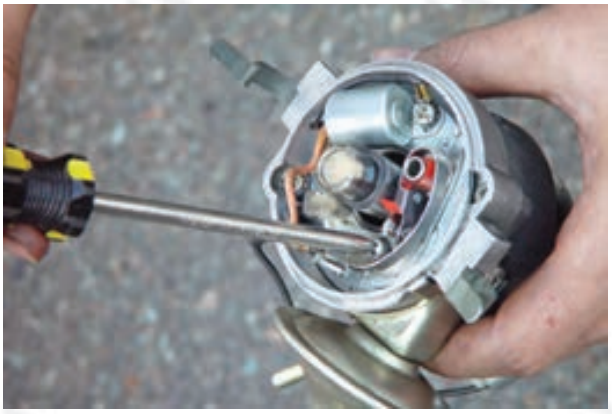

۸ــ طریقه‌ی تعویض پلاتین دلکو را توضیح دهید.

۹ــ نحوه‌ی تنظیم دهانه‌ی پلاتین به وسیله‌ی فیلر را توضیح دهید.

۱۰ــ تنظیم آوانس استاتیکی دلکو را توضیح دهید.

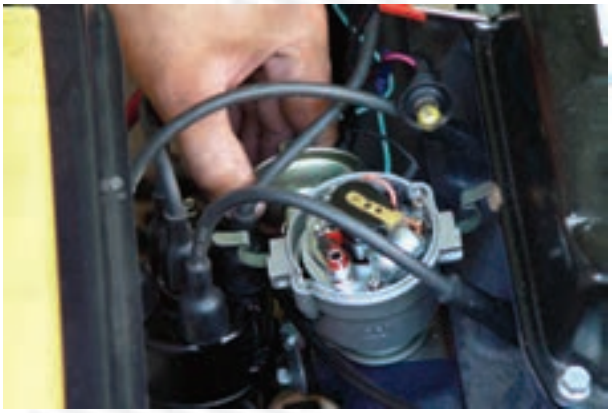

۱۱ــ عملکرد پیکاب دلکوی نشان داده شده در شکل را توضیح دهید.

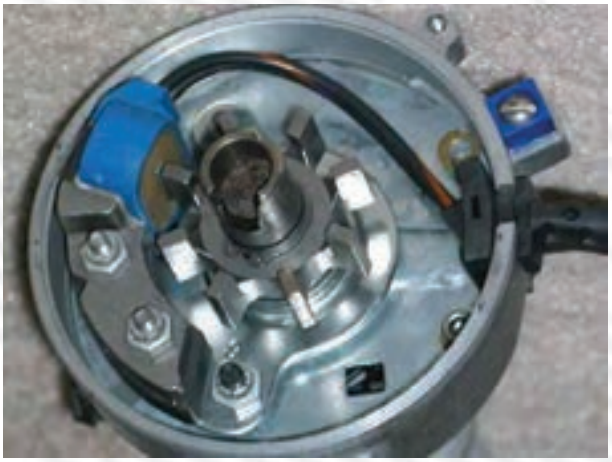

۱۲ــ عملکرد سنسور فتوالکتریک در دلکوهای الکترونیکی را توضیح دهید.

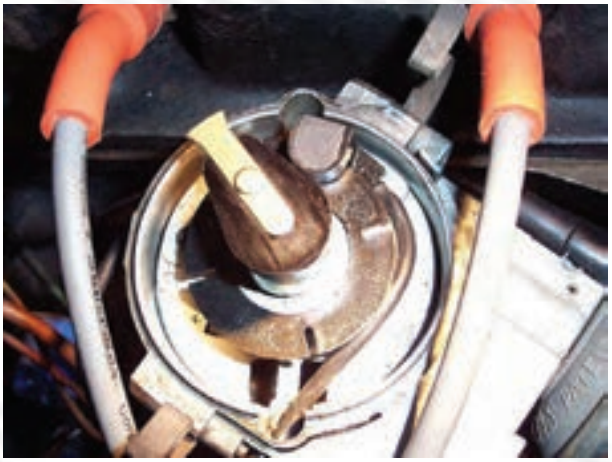

واحد کار یازدهم

توانایی پیاده و سوارکردن، عیب‌یابی و رفع عیوب سوئیچ خودرو

هدف کلی

پیاده و سوارکردن، عیب‌یابی و رفع عیب سوئیچ خودرو

هدف‌های رفتاری: از فراگیرنده انتظار می‌رود پس از آموزش این واحد کار بتواند :

۱ــ ساختمان و کاربرد سوئیچ را توضیح دهد ؛
۲ــ ترمینال‌های سوئیچ را توضیح دهد ؛
۳ــ سوئیچ موتور را پیاده و سوار کند ؛
۴ــ سوئیچ را عیب‌یابی و رفع عیب کند ؛
۵ــ سوئیچ موتور را آزمایش و راه‌اندازی کند.

ساعات آموزش		
نظری	عملی	جمع
۲	۶	۸

پیش‌آزمون (۱۱)

۱ــ وظیفه‌ی سوئیچ را توضیح دهید.

۲ــ اگر سوئیچ اصلی خودروی در حال حرکت در وضعیت خاموش قرار داده شود چه اتفاقی می‌افتد؟ توضیح دهید.

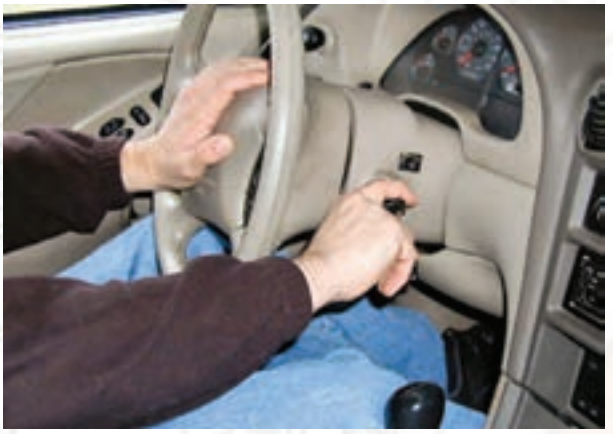

۳ــ آن‌چه را که از قطعه‌ی نشان داده شده در شکل دریافت می‌کنید، توضیح دهید.

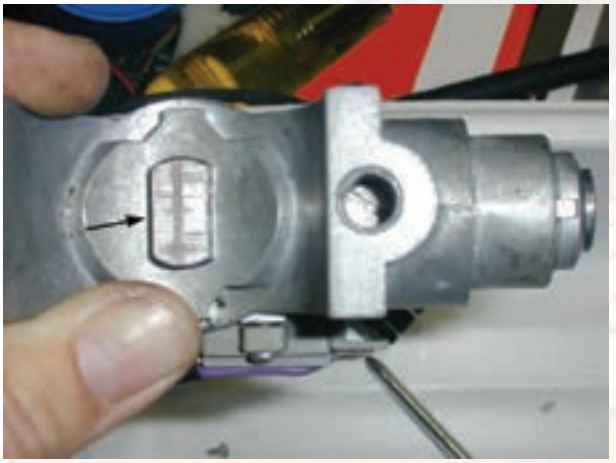

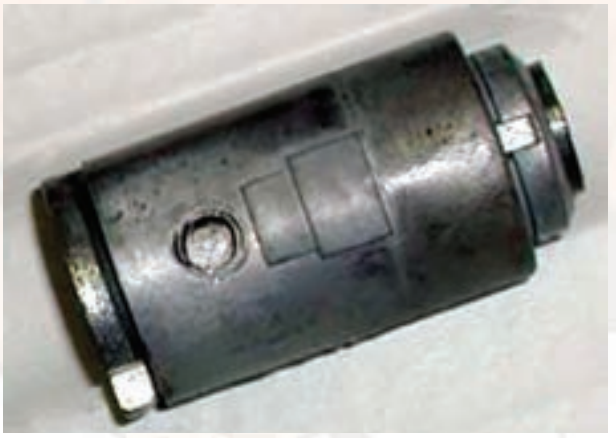

۴ــ در شکل، کدام قسمت از سوئیچ نشان داده شده است؟

۱ــ۱۱ــ آشنایی با سوئیچ موتور

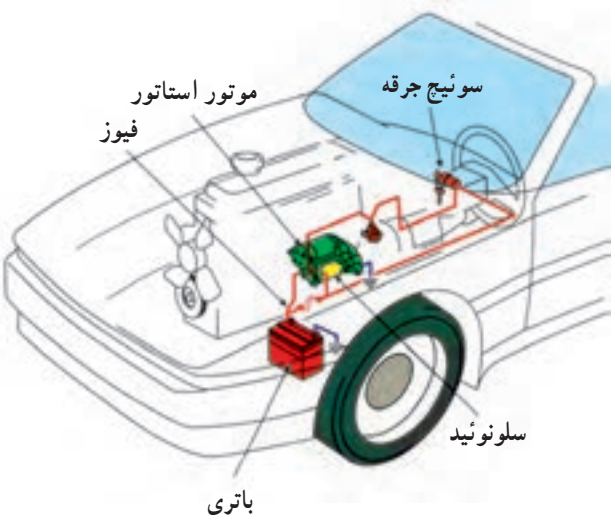

سوئیچ موتور یا سوئیچ جرقه به عنوان سوئیچ اصلی در مدارهای الکتریکی خودرو طراحی و نصب می‌گردد و از وظایف اصلی آن قطع و وصل جریان سیستم جرقه و استارت موتور است (شکل ۱ــ۱۱).

شکل ۱ــ۱۱ــ مدار سیستم استارت

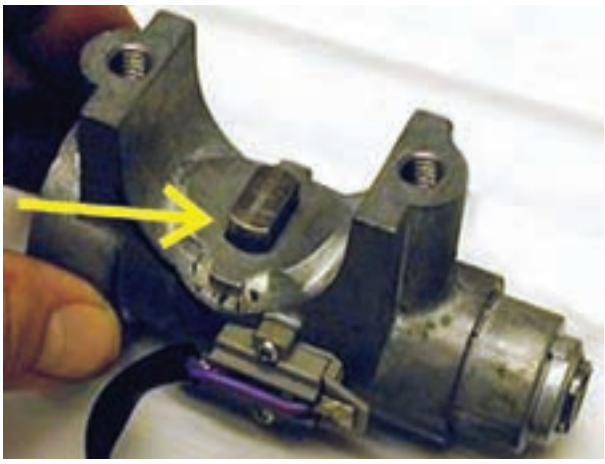

وظیفه‌ی دیگر سوئیچ، قفل‌کردن فرمان خودرو در حالت خاموش موتور خورو است. این عمل توسط قسمت مکانیکی سوئیچ و به‌وسیله‌ی پین یا زائده‌ی فلزی روی سیستم سوئیچ صورت می‌گیرد. زمانی‌که کلید از داخل سوئیچ موتور خارج گردد، زائده یا پین از محل خود آزاد می‌شود و از چرخش فلکه‌ی فرمان جلوگیری می‌کند. در شکل ۲ــ۱۱، پین قفل مکانیکی فرمان یک نوع خودرو دیده می‌شود، که با فلش زرد رنگ نشان داده شده است.

شکل ۲ــ۱۱

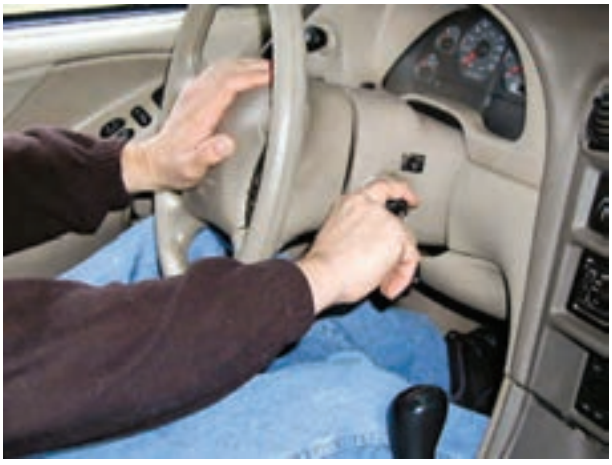

محل نصب سوئیچ طوری انتخاب می‌شود که دسترسی به آن برای راننده به سهولت امکان‌پذیر باشد. در شکل ۳ــ۱۱، محل نصب سوئیچ در یک نوع خودرو نشان داده شده است.

شکل ۳ــ۱۱

نکته‌ی ایمنی : در حین حرکت خودرو، به هیچ عنوان سوئیچ اصلی **نباید** در حالت خاموش موتور قرار گیرد. زیرا با این عمل فلکه‌ی فرمان قفل می‌شود و کنترل خودرو از اختیار راننده خارج می‌گردد و ممکن است به فاجعه منجر شود. در شکل۴ــ۱۱، سوئیچ یک نوع خودرو و علائم روی آن دیده می‌شود. این نوع سوئیچ چهار ترمینال دارد که یک ترمینال به عنوان ورودی جریان باتری به سوئیچ و سه ترمینال دیگر خروجی از سوئیچ هستند (شکل ۵ــ۱۱). معمولاً ترمینال ورودی سوئیچ را با علامت BAT نشان می‌دهند. سیم متصل به ترمینال ورودی به رنگ قهوه‌ای است. ترمینال ACC در حالت خاموش بودن موتور نیاز دستگاه‌های الکتریکی خودرو، مانند رادیو پخش و سایر تجهیزات جانبی خودرو را تأمین می‌کند. سیم خروجی از ترمینال ACC به رنگ سفید با خط سبز است. ترمینال خروجی IG جریان مورد نیاز سیستم جرقه، مدار بوق، مدار راهنما، برف پاک‌کن و ... را تأمین می‌کند. سیم خروجی از ترمینال IG سفید رنگ است. ترمینال ST سوئیچ جریان مصرفی حالت استارت خودرو را برقرار می‌کند و سیم خروجی از این ترمینال به رنگ سفید با خط قرمز مشخص می‌شود (رنگ سیم‌های مورد اشاره مربوط به یک نوع خودرو است).

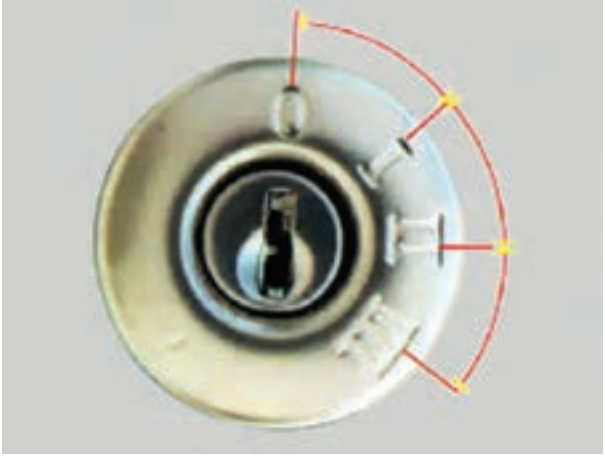

۴ــ۱۱ــ نمای روبه‌روی سوئیچ

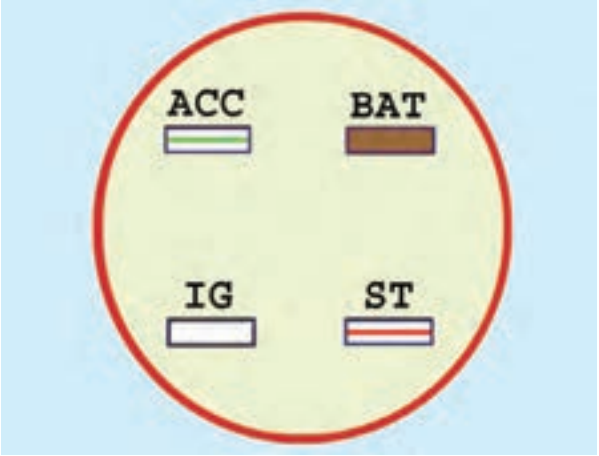

۵ــ۱۱ــ ترمینال‌های سوئیچ

۲ــ۱۱ــ ساختمان سوئیچ موتور

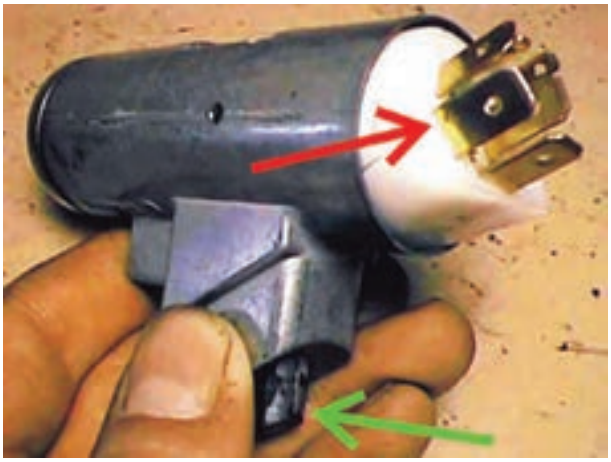

سوئیچ نصب شده در خودروها از سه قسمت اصلی «مغزی و قفل سوئیچ»، «قفل فرمان» و «فیبری سوئیچ» شامل ترمینال‌ها و اتصالات الکتریکی تشکیل یافته است. مجموعه‌ی سوئیچ به‌وسیله‌ی پیچ‌های روی میله‌ی فرمان بسته می‌شود و برحسب نوع طراحی کارخانه‌ی سازنده‌ی خودرو داخل قاب پلاستیکی یا کائوچویی قرار می‌گیرد. در شکل ۶ــ۱۱، سوئیچ استفاده شده در یک نوع خودرو نشان داده شده است. ترمینال‌های سوئیچ با فلش قرمز رنگ و پین قفل فرمان با فلش سبز رنگ مشخص شده است.

شکل ۶ــ۱۱ــ سوئیچ اصلی موتور

فیبری سوئیچ وظیفه اتصال ترمینال حامل جریان الکتریکی باتری (BAT) را، به سایر ترمینال‌های خروجی از سوئیچ اصلی موتور، به‌عهده دارد. در بعضی از سوئیچ‌ها ترمینال‌های خروجی به‌وسیله‌ی سوکت (کائوچی) به مدار الکتریکی (سیم‌کشی) خودرو متصل می‌شود و فیبری توسط پیچ به بدنه‌ی سوئیچ وصل می‌گردد. در شکل ۷ــ۱۱، فیبری سوئیچ یک نوع خودرو و محل اتصال فیبری به بدنه‌ی سوئیچ نشان داده شده است.

کد رنگ سیم‌ها در خودروهای مختلف یک‌سان نیست و برحسب طرح کارخانه‌ی سازنده استاندارد می‌شود. لذا لازم است هنگام عیب‌یابی مدار الکتریکی به کد رنگ سیم‌های ارائه شده در دفترچه راهنمای تعمیراتی خودرو توجه نمود. در شکل ۸ــ۱۱، سوکت اتصال سوئیچ اصلی خودرویی دیده می‌شود. سیم متصل به ترمینال BAT با روپوش عایق قرمز رنگ، سیم متصل به ترمینال ACC سوئیچ با روپوش عایق مشکی رنگ با راه سفید، سیم متصل به ترمینال IG سوئیچ با روپوش عایق قهوه‌ای و سیم متصل به ترمینال SI سوئیچ با روپوش عایق قرمز رنگ انتخاب شده است.

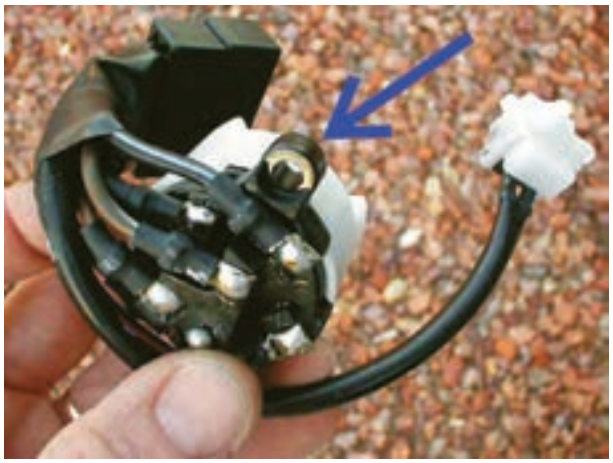

شکل ۷ــ۱۱ــ فیبری سوئیچ یک نوع خودرو

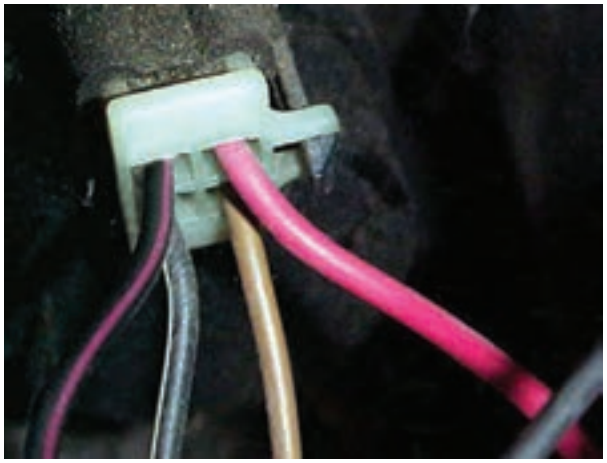

شکل ۸ــ۱۱ــ کد رنگ سیم‌های سوکت سوئیچ اصلی در یک نوع خودرو

۳ــ۱۱ــ دستورالعمل پیاده و سوار کردن و عیب‌یابی سوئیچ اصلی موتور (سوئیچ جرقه)

زمان : ۳ ساعت

وسایل لازم:

ــ جعبه ابزار برق خودرو

برای پیاده کردن سوئیچ اصلی موتور به‌ترتیب زیر اقدام کنید :

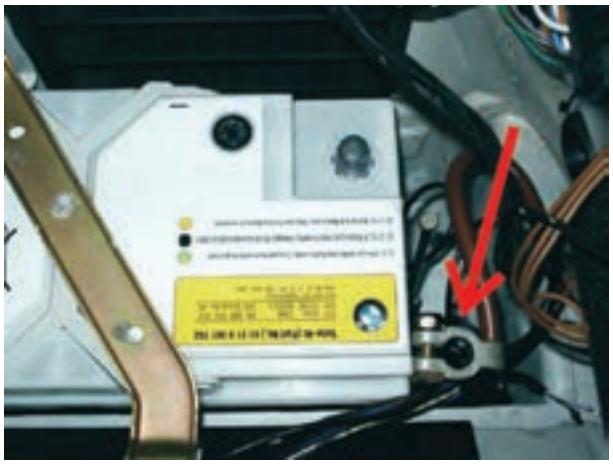

ــ بست کابل اتصال بدنه‌ی باتری را باز و آن را از ترمینال منفی باتری جدا کنید. شکل ۹ــ۱۱، کابل اتصال بدنه‌ی باتری را، پس از جدا کردن آن، نشان می‌دهد.

شکل ۹ــ۱۱ــ باز کردن کابل اتصال بدنه‌ی باتری

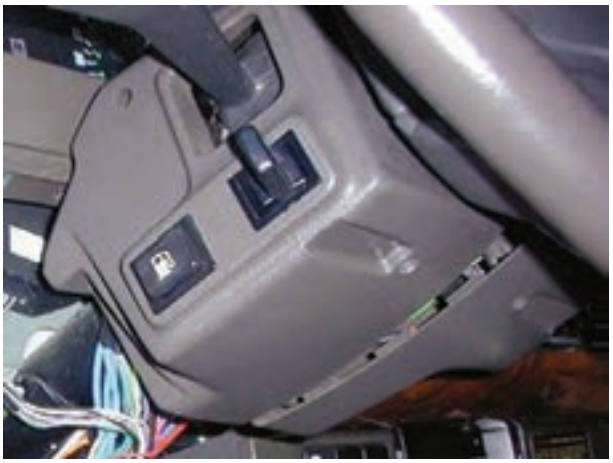

ــ قاب روی میله‌ی فرمان دو قسمتی طراحی شده و به‌وسیله‌ی پیچ‌هایی به یکدیگر متصل شده است. با استفاده از پیچ‌گوشتی مناسبی پیچ‌های اتصال قاب را باز کنید. سپس با احتیاط آن‌ها را از یکدیگر جدا و از محل خود خارج کنید. در شکل ۱۰ــ۱۱، قاب روی لوله‌ی فرمان یک نوع خودرو نشان داده شده است.

شکل ۱۰ــ۱۱ــ قاب روی فرمان

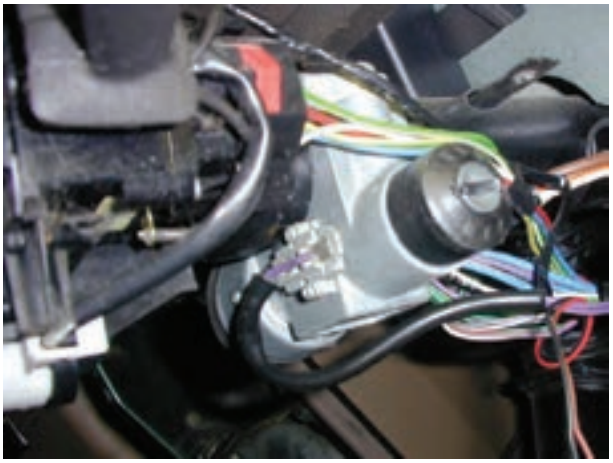

ــ قاب دوْر فرمان از جنس پلاستیک فشرده و یا کائوچویی است، که در مقابل ضربه شکننده و آسیب‌پذیر است. لذا پس از جدا کردن آن، سوکت اتصال الکتریکی سایر سوئیچ‌های مدار الکتریکی نصب شده در روی قاب را آزاد کنید و قاب را در محل مناسبی قرار دهید. در شکل ۱۱ــ۱۱، سوئیچ اصلی موتور و موقعیت آن پس از خارج کردن قاب پلاستیکی از روی میله‌ی فرمان خودرو دیده می‌شود.

شکل ۱۱ــ۱۱ــ سوئیچ اصلی موتور

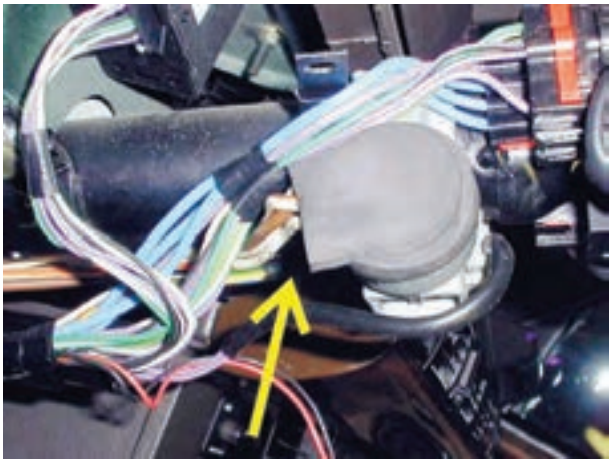

سوئیچ اصلی موتور (سوئیچ جرقه) به‌وسیله‌ی چهار رشته سیم (ورودی و خروجی‌های سوئیچ) در مدار الکتریکی سیم‌کشی خودرو قرار گرفته است و محل اتصال سیم‌ها به کائوچویی پشت سوئیچ به‌وسیله‌ی روپوش (کاور) لاستیکی محافظت می‌شود. در شکل ۱۲ــ۱۱، سیم‌های پشت سوئیچ و روپوش لاستیکی آن با فلش نشان داده شده است.

شکل ۱۲ــ۱۱ــ روپوش یا کاور محافظ پشت سوئیچ

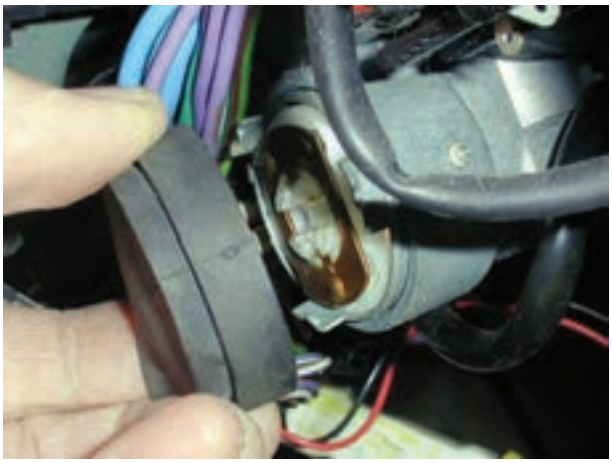

ــ کائوچویی (فیبری) پشت سوئیچ اصلی موتور به‌وسیله‌ی سه عدد خار فلزی (زائده‌های روی پوسته‌ی سوئیچ) تعبیه شده در روی بدنه‌ی سوئیچ ثابت نگه داشته می‌شود. لذا با اعمال نیرو، روپوش (کاور) لاستیکی و کائوچویی داخل آن را از خارهای روی پوسته‌ی سوئیچ جدا کنید. در شکل ۱۳ــ۱۱، بیرون آوردن فیبری پشت سوئیچ دیده می‌شود.

شکل ۱۳ــ۱۱ــ بیرون‌آوردن فیبری پشت سوئیچ

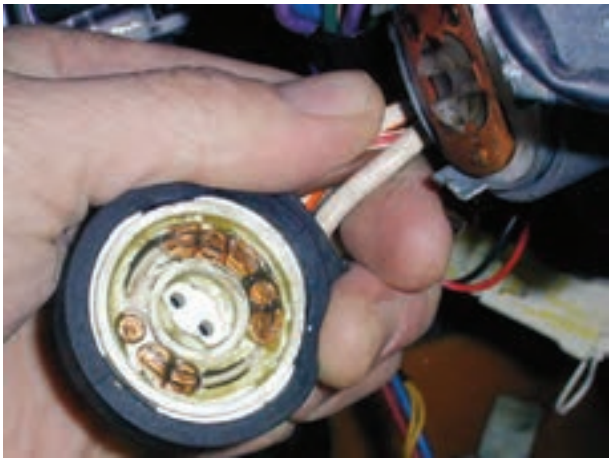

ــ ترمینال‌های ورودی و خروجی داخل فیبری (کائوچویی) سوئیچ اصلی موتور را از نظر ساییدگی و رسوب گرفتن سطح آن‌ها بازدید و بررسی کنید. در شکل ۱۴ــ۱۱، ترمینال‌های داخل فیبری سوئیچ دیده می‌شوند.

شکل ۱۴ــ۱۱ــ ترمینال داخل فیبری سوئیچ

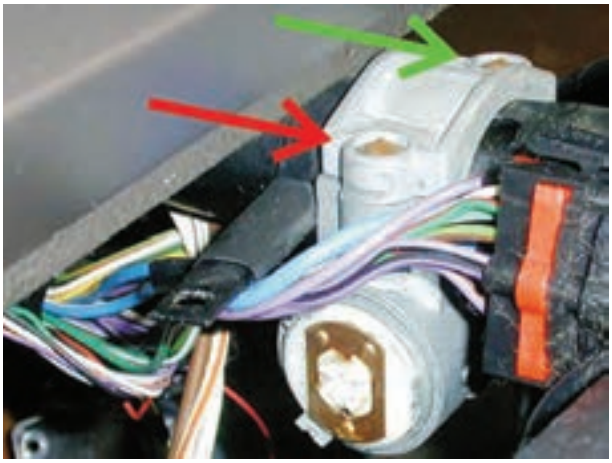

ــ بدنه‌ی سوئیچ اصلی موتور به‌وسیله‌ی اتصال پیچ و مهره در روی لوله‌ی فرمان خودرو بسته شده است. با استفاده از پیچ‌گوشتی تخت، دو عدد پیچ اتصال کپه‌ی بالایی سوئیچ را باز کنید. در شکل ۱۵ــ۱۱، پیچ‌های اتصال کپه‌ی بالایی به پوسته‌ی سوئیچ با فلش نشان داده شده است.

شکل ۱۵ــ۱۱ــ پیچ‌های اتصال سوئیچ

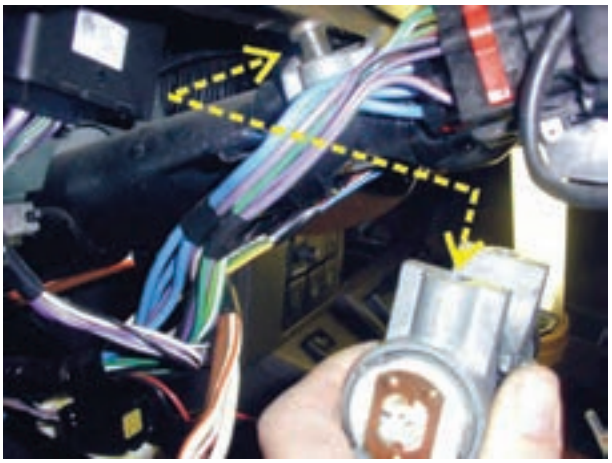

ــ پس از باز کردن پیچ‌ها، سوئیچ را از لوله‌ی فرمان جدا کنید. در شکل ۱۶ــ۱۱، پیچ اتصال و محل قرار گرفتن آن روی کپه‌ی پایین پوسته‌ی سوئیچ با فلش نشان داده شده است.

شکل ۱۶ــ۱۱ــ جدا کردن بدنه‌ی سوئیچ از لوله‌ی فرمان

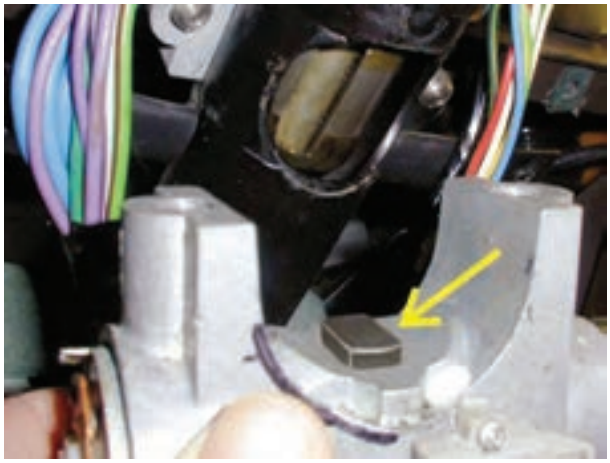

در پشت قفل‌کن فرمان خودرو فنری تعبیه شده است، که هنگام قرار گرفتن سوئیچ در وضعیت خاموش (off)، میله‌ی قفل‌کن را به داخل شیار روی میله‌ی فرمان هدایت و از چرخش فلکه‌ی فرمان جلوگیری می‌کند. در شکل ۱۷ــ۱۱، قفل‌کن مکانیکی فرمان با فلش نشان داده شده‌است. قفل را، جهت اطمینان از عملکرد صحیح آن، بازدید و بررسی کنید.

شکل ۱۷ــ۱۱ــ قفل‌کن میله‌ی فرمان

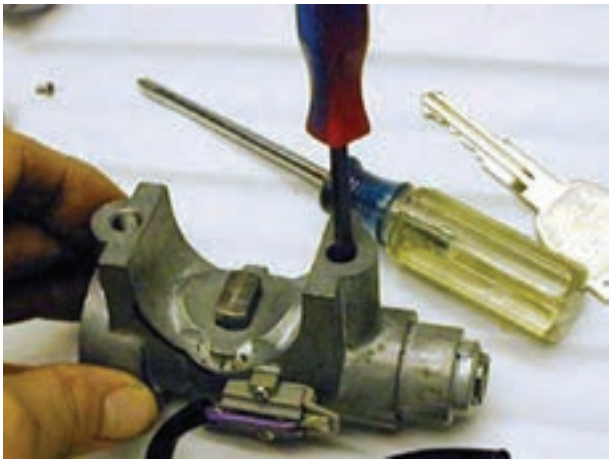

ــ مغزی سوئیچ به‌وسیله‌ی پیچ در داخل سیلندر سوئیچ اصلی ثابت نگه داشته می‌شود. برای خارج کردن مغزی سوئیچ ابتدا به‌وسیله‌ی پیچ‌گوشتی تخت، پیچ نگه‌دارنده‌ی مغزی سوئیچ را باز کنید. سپس مغزی را از داخل سیلندر بیرون آورید. در شکل ۱۸ــ۱۱، باز کردن پیچ نگه‌دارنده و ثابت‌کننده‌ی مغزی سوئیچ نشان داده شده است.

شکل ۱۸ــ۱۱ــ باز کردن پیچ مغزی سوئیچ

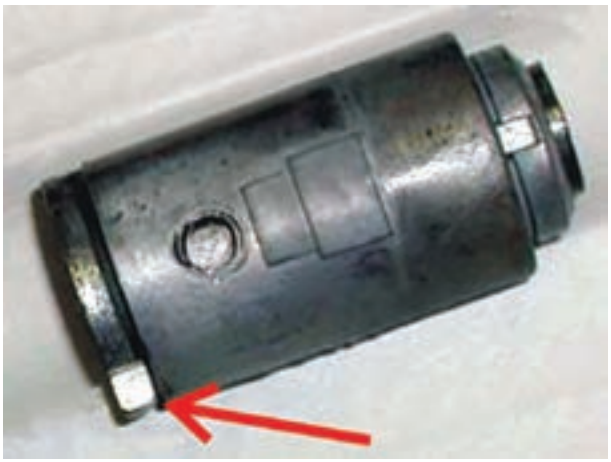

ــ پس از خارج کردن مغزی سوئیچ، آن را در محل مناسبی قرار دهید. در روی وینگی انتهای مغزی سوئیچ، زائده‌ای طراحی شده است که به‌وسیله‌ی کلید سوئیچ به چرخش درمی‌آید و با روشن کردن موتور قفل کن میله‌ی فرمان آزاد می‌شود. در شکل ۱۹ــ۱۱، مغزی سوئیچ و زائده‌ی روی رینگ انتهای مغزی، که با فلش قرمز رنگ مشخص شده است، دیده می‌شود.

شکل ۱۹ــ۱۱ــ مغزی سوئیچ اصلی موتور

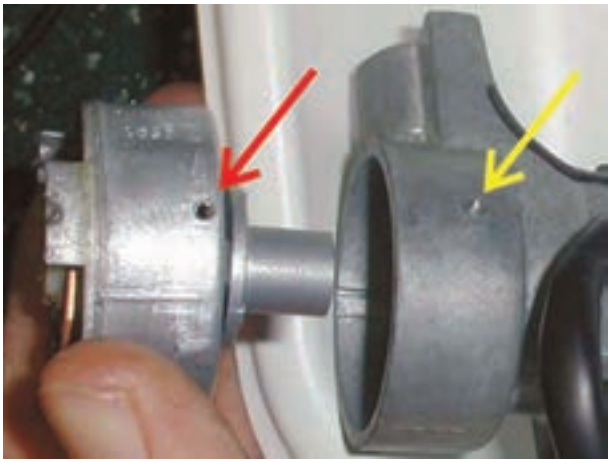

ــ برای خارج کردن فیبری زیرین، که در داخل پوسته‌ی سوئیچ قرار دارد، ابتدا به‌وسیله‌ی پیچ‌گوشتی چهارسو پیچ ثابت‌کننده‌ی محفظه‌ی فلزی فیبری را باز کنید. سپس محفظه‌ی فیبری را از داخل بدنه‌ی سوئیچ بیرون آورید. در شکل ۲۰ــ۱۱، محل پیچ اتصال در روی پوسته‌ی سوئیچ با فلش زرد رنگ و در روی محفظه‌ی فیبری با فلش قرمز رنگ نشان داده شده است.

شکل ۲۰ــ۱۱ــ بیرون آوردن محفظه‌ی فیبری زیرین سوئیچ

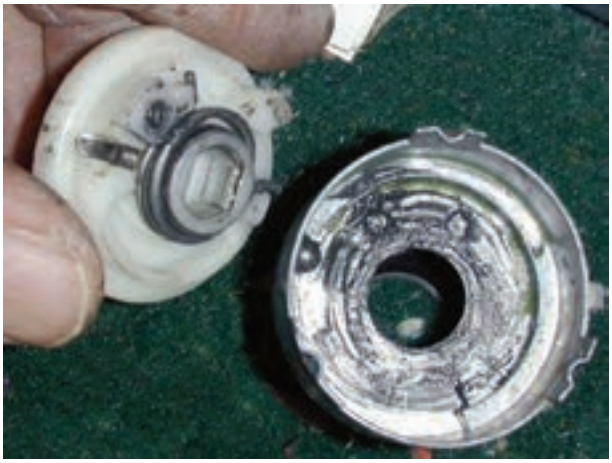

ــ کائوچویی یا فیبری زیرین را از داخل محفظه‌ی فلزی آن بیرون آورید. در پشت فیبری، فنر و ساچمه‌ای قرار می‌گیرد. فنر وظیفه دارد وضعیت سوئیچ را، پس از استارت زدن و روشن شدن موتور، به حالت اتصال IG سوئیچ برگرداند و ساچمه‌ی تعبیه شده در پشت فیبری، درون سوراخ کائوچویی و تورفتگی‌های سطح داخل محفظه قرار می‌گیرد و موقعیت‌های ACC و IG سوئیچ را تثبیت می‌کند و باعث اتصال مطمئن ترمینال‌های داخل سوئیچ می‌گردد. در شکل ۲۱ــ۱۱، فیبری زیرین سوئیچ پس از خارج کردن آن از داخل محفظه‌ی فلزی دیده می‌شود.

ــ مراحل سوار کردن سوئیچ اصلی موتور عکس مراحل پیاده کردن آن است.

شکل ۲۱ــ۱۱ــ بیرون آوردن فیبری زیرین از داخل محفظه‌ی فلزی

۴ــ۱۱ــ دستورالعمل آزمایش و عیب‌یابی سوئیچ اصلی موتور

زمان : ۳ ساعت

وسایل لازم:

سوئیچ، لامپ آزمایش ۱۲ ولتی، باتری، سیم رابط

برای آزمایش سالم بودن سوئیچ موتور به ترتیب زیر اقدام کنید :

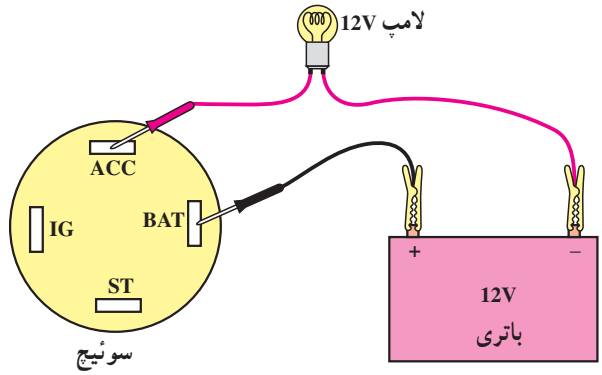

ــ به وسیله‌ی سیم رابط ترمینال مثبت باتری را به ترمینال BAT سوئیچ وصل کنید (شکل ۲۲ــ۱۱).

شکل ۲۲ــ۱۱

ــ یک سر سیم لامپ آزمایش را به ترمینال منفی باتری و سر دیگر آن را به ترمینال ACC سوییچ متصل کنید.

ــ کلید را داخل سوئیچ قرار دهید و در جهت عقربه‌های ساعت بچرخانید تا در موقعیت ACC قرار گیرد.

ــ روشن شدن لامپ آزمایش دلیل سالم بودن اتصال ترمینال ACC است.

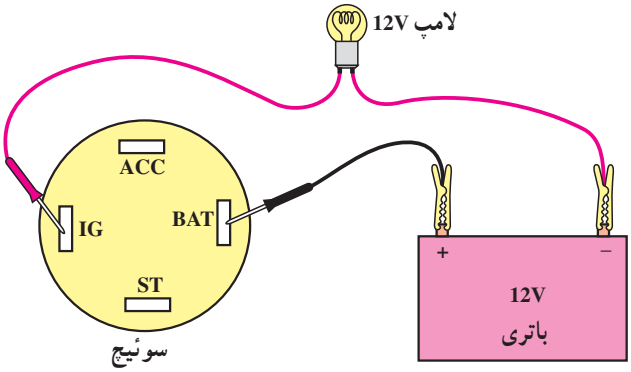

ــ سیم متصل به ترمینال ACC را جدا و به ترمینال IG سوئیچ وصل کنید (شکل ۲۳ــ۱۱).

شکل ۲۳ــ۱۱

ــ کلید سوئیچ را در مرحله‌ی دوم (موقعیت IG) قرار دهید. در این حالت نیز روشن شدن لامپ دلیل سالم بودن ترمینال IG سوئیچ است.

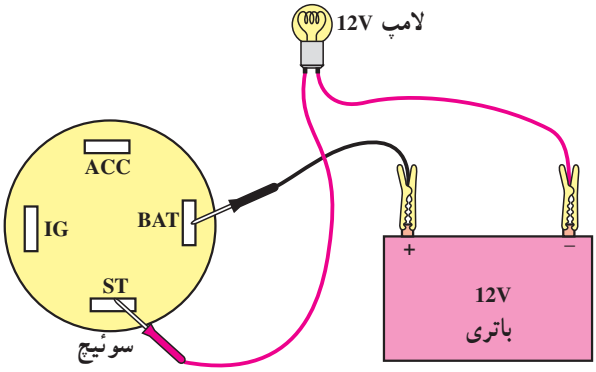

ــ در مرحله‌ی بعد سیم متصل به ترمینال IG را جدا و به ترمینال ST سوییچ وصل کنید و کلید سوئیچ را در وضعیت استارت قرار دهید و لحظاتی نگه‌دارید. روشن شدن لامپ، دلیل سالم بودن ترمینال ST سوئیچ است (شکل ۲۴ــ۱۱).

آزمایش‌های فوق را می‌توان با اهم‌متر دی‌سی (DC) نیز اجرا کرد.

شکل ۲۴ــ۱۱

عیب‌های متداول در سوئیچ اصلی موتور و مدار الکتریکی آن عبارت‌اند از :

ــ معیوب شدن فیبری (کائوچویی) سوئیچ

ــ معیوب شدن سوکت اتصال سیم‌کشی به سوئیچ اصلی موتور

ــ قطع شدن سیم‌ها

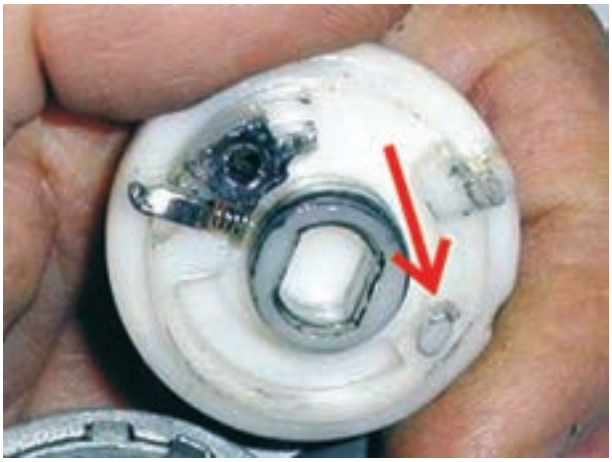

پایه‌های نگه‌دارنده‌ی فنر در روی فیبری به مرور زمان سائیده و مستهلک می‌شود و لازم است فیبری سوئیچ را تعویض نمود. در شکل ۲۵ــ۱۱، آسیب دیدن محل تکیه‌گاه فنر در روی فیبری نشان داده شده است.

شکل ۲۵ــ۱۱ــ آسیب دیدن تکیه‌گاه فنر در روی فیبری سوئیچ

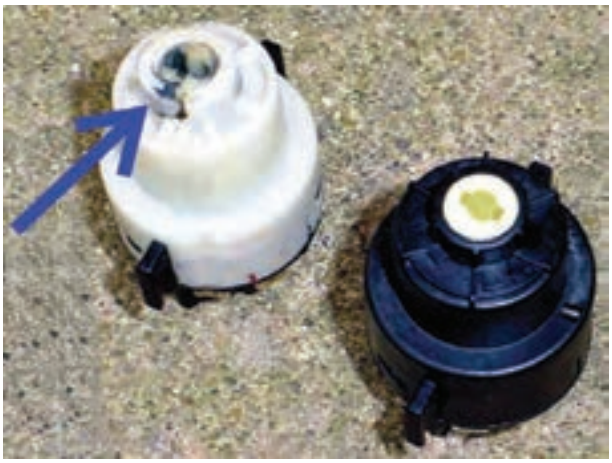

ــ ایجاد ترک در محل اتصال میله‌ی رابط سوئیچ با فیبری، لقی ترمینال‌ها و اتصالات الکتریکی فیبری سوئیچ، از معایب دیگری است که مانع از عملکرد صحیح سوئیچ اصلی موتور (سوئیچ جرقه) می‌شود و در برقراری صحیح جریان الکتریکی مدارهای مختلف خودرو اختلال ایجاد می‌کند. برای رفع عیب به‌وجود آمده لازم است که فیبری سوئیچ با نوع سالم آن تعویض گردد. در شکل ۲۶ــ۱۱، فیبری معیوب و نوع سالم آن نشان داده شده است.

شکل ۲۶ــ۱۱ــ فیبری سالم و معیوب سوئیچ اصلی

ــ عبور شدت جریان زیاد و مداوم و نیز اتصال ضعیف سوکت با ترمینال‌های سوئیچ، آسیب دیدن روکش عایق سیم‌ها و رعایت نکردن اصول ایمنی به هنگام کار بر روی مدارهای الکتریکی خودرو، از عوامل ایجاد عیب در سیم‌کشی خودرو به‌شمار می‌رود و لازم است هنگام بررسی و عیب‌یابی سیم‌کشی مدار الکتریکی، از اتصال صحیح سوکت‌ها و سرسیم‌ها اطمینان حاصل کنید.

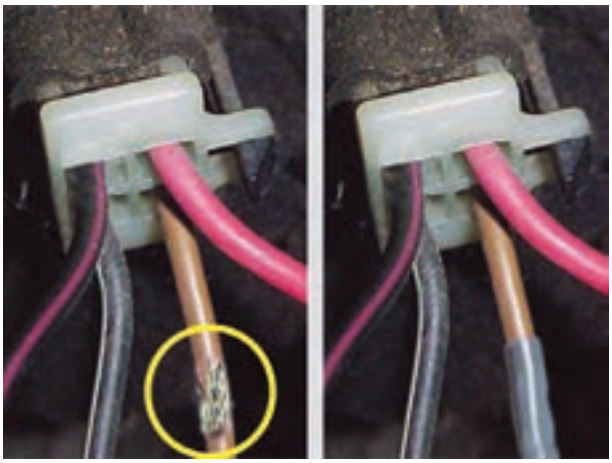

در صورت تعویض قسمتی از سیم‌کشی خودرو، از رشته سیم، با مشخصات فنی سیم معیوب شده، استفاده نمایید و محل اتصال سیم‌ها و یا قسمت آسیب‌دیده‌ی روکش سیم را مجدداً عایق‌بندی کنید. در شکل ۲۷ــ۱۱، عایق‌بندی سیم معیوب نشان داده شده است.

شکل ۲۷ــ۱۱ــ عایق‌بندی سیم معیوب

ــ برای اندازه‌گیری ولتاژ ورودی و خروجی از سوئیچ اصلی موتور به‌ترتیب زیر عمل کنید :

ــ سلکتور مولتی‌متر را برای اندازه‌گیری ولت تنظیم کنید.

ــ سیم‌های متصل به ترمینال‌های سوئیچ را با استفاده از کد رنگ سیم‌های ارائه شده در دفترچه‌ی راهنمای تعمیرات خودرو شناسایی کنید.

ــ سیم سیاه رنگ (منفی) مولتی‌متر را اتصال بدنه کنید.

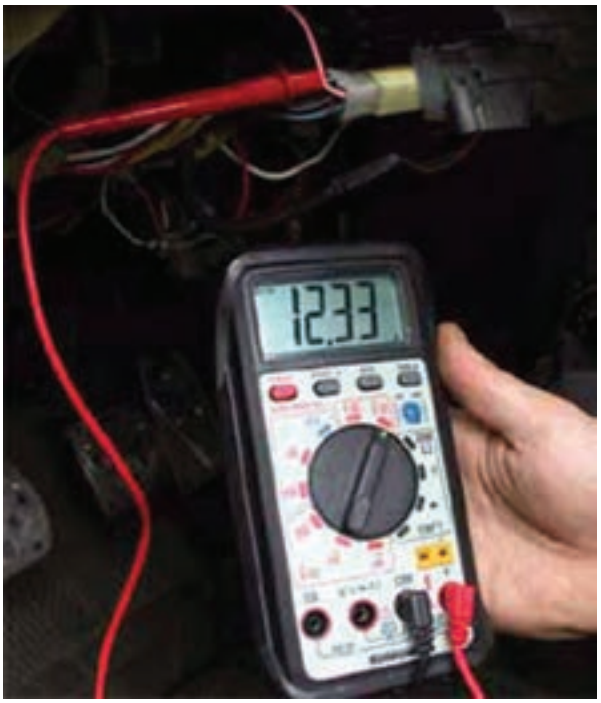

ــ سیم قرمز رنگ (مثبت) مولتی‌متر را به سیم ترمینال ورودی سوئیچ (BAT) متصل کنید. در صورت سالم بودن سیم‌کشی مدار مقدار ولتاژ باتری در این مرحله از آزمایش در صفحه‌ی نشان‌دهنده‌ی مولتی‌متر اندازه‌گیری و نمایش داده می‌شود. در شکل ۲۸ــ۱۱، نحوه‌ی آزمایش نشان داده شده است.

شکل ۲۸ــ۱۱ــ اندازه‌گیری ولتاژ در ترمینال ورودی سوئیچ

ــ برای آزمایش ولتاژ خروجی از سوئیچ، سیم مثبت (قرمز رنگ) مولتی را به ترمینال ACC فیبری متصل کنید و سوئیچ اصلی را نیز در وضعیت ACC سوئیچ قرار دهید و مقدار ولتاژ اندازه‌گیری شده را یادداشت کنید.

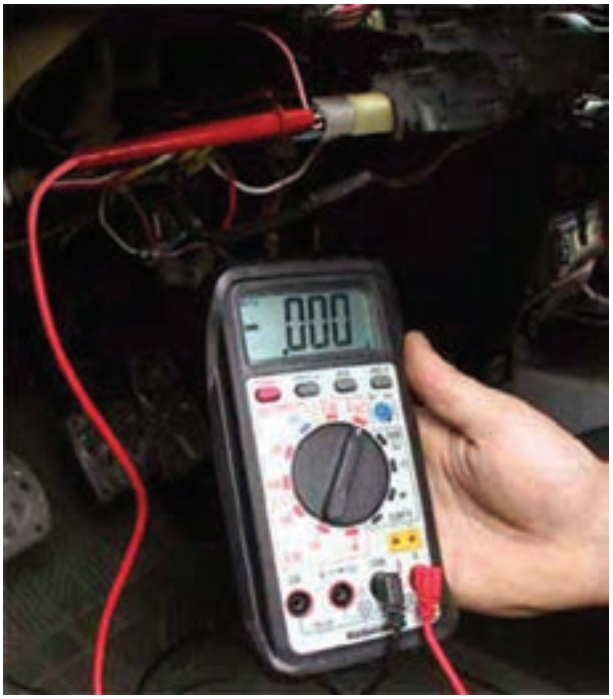

برای مرحله‌ی بعدی سوئیچ (IG) نیز، آزمایش را تکرار و مقدار ولتاژ اندازه‌گیری شده را به‌وسیله‌ی مولتی یادداشت کنید و با مراجعه به دفترچه‌ی تعمیراتی خودرو، مقادیر اندازه‌گیری شده را با مقدار ولتاژ توصیه شده در دفترچه‌ی راهنمای تعمیراتی خودرو مقایسه و بررسی کنید. در شکل ۲۹ــ۱۱ اتصال مولتی‌متر به ترمینال ACC فیبری قبل از باز کردن (قبل از قرار دادن سوئیچ در وضعیت ACC) سوئیچ نشان داده شده است.

شکل ۲۹ــ۱۱ــ اتصال سیم مثبت مولتی‌متر به سیم ترمینال ACC فیبری

آزمون پایانی (۱۱)

۱ــ وظیفه و عملکرد سوئیچ اصلی موتور را توضیح دهید.

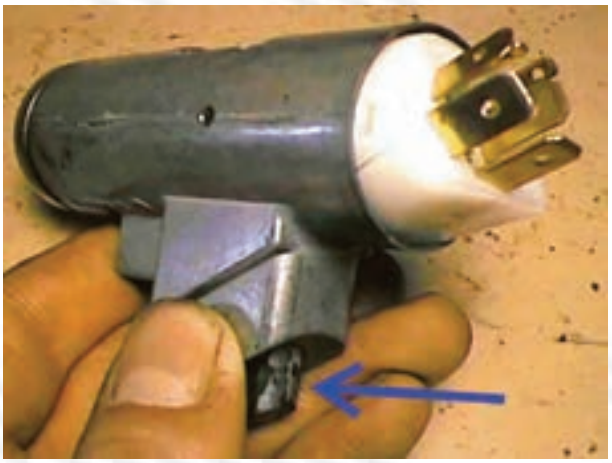

۲ــ در شکل زیر کدام قسمت از سوئیچ اصلی موتور نشان داده شده است؟ وظیفه و عملکرد آن را توضیح دهید.

۳ــ مدار آزمایش ترمینال IG سوئیچ اصلی موتور را کامل کنید و نحوه‌ی آزمایش و نتیجه‌ی آن را توضیح دهید.

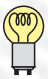

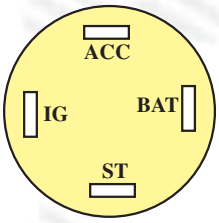

سوئیچ

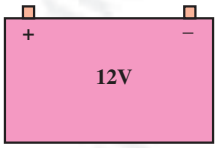

۴ــ نام و وظیفه‌ی قطعه‌ی نشان داده شده در شکل را توضیح دهید.

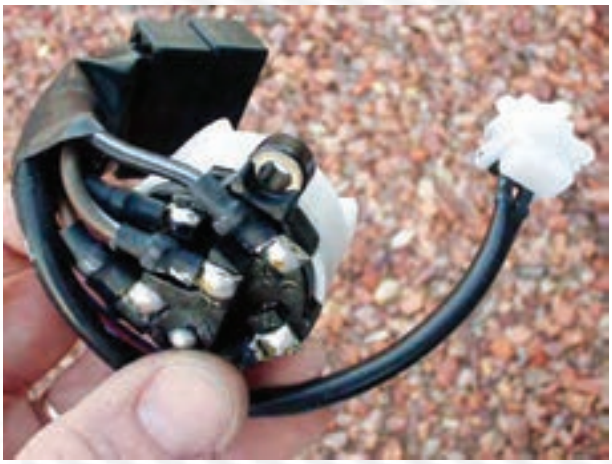

۵ــ آزمایش سوئیچ اصلی موتور را با استفاده از مولتی‌متر توضیح دهید.

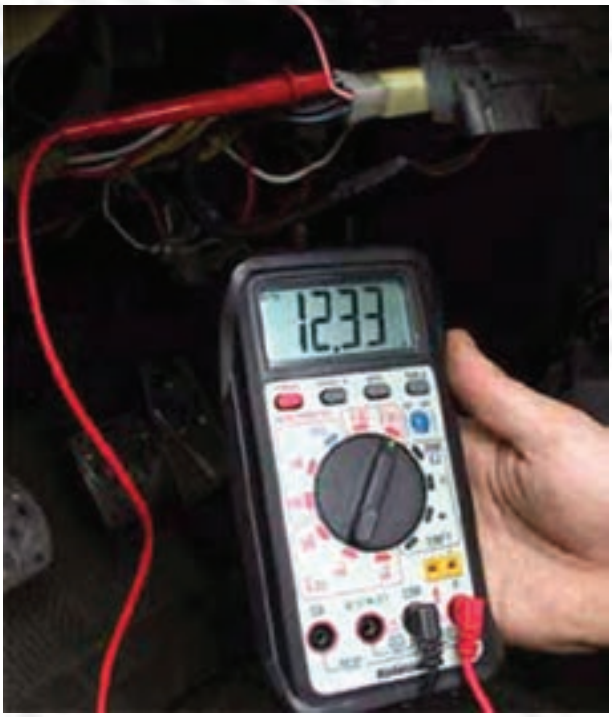

واحد کار دوازدهم

توانایی پیاده و سوار کردن، آزمایش و عیب‌یابی سرعت‌سنج و دورسنج خودروها

هدف کلی

پیاده و سوار کردن، آزمایش و عیب‌یابی سرعت‌سنج و دورسنج خودروها

هدف‌های رفتاری: از فراگیرنده انتظار می‌رود پس از آموزش این واحد کار بتواند :

۱ــ انواع سرعت‌سنج خودرو را نام ببرد ؛
۲ــ طرز کار سرعت‌سنج را توضیح دهد ؛
۳ــ کیلومتر شمار را توضیح دهد.
۴ــ سرعت‌سنج خودرو را پیاده و سوار کند.
۵ــ طرزکار دورسنج را توضیح دهد.
۶ــ انواع دورسنج را نام ببرد ؛
۷ــ مدارالکتریکی دورسنج را توضیح دهد.
۸ــ دورسنج را پیاده و سوار کند.
۹ــ مدار اخطار سرعت‌سنج را توضیح دهد.

ساعات آموزش		
نظری	عملی	جمع
۲	۶	۸

پیش‌آزمون (۱۲)

۱ــ شکل زیر را توضیح دهید (نام و وظیفه).

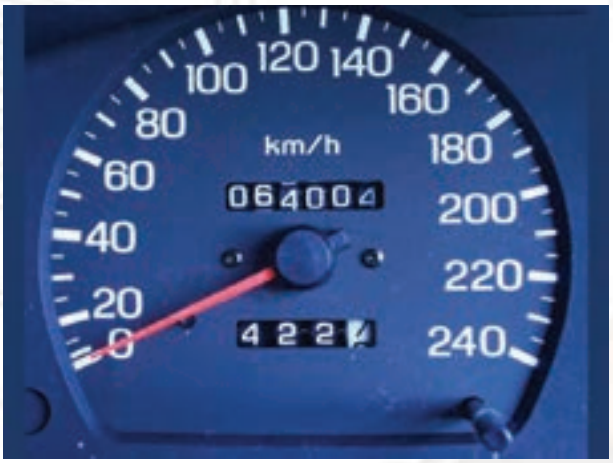

۲ــ تفاوت شکل زیر با شکل سؤال (۱) را توضیح دهید.

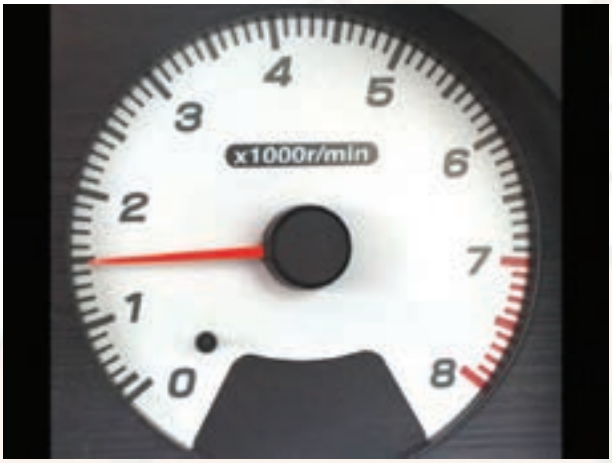

۳ــ نام و وظیفه‌ی قطعه‌ی نشان‌داده شده در شکل را توضیح دهید.

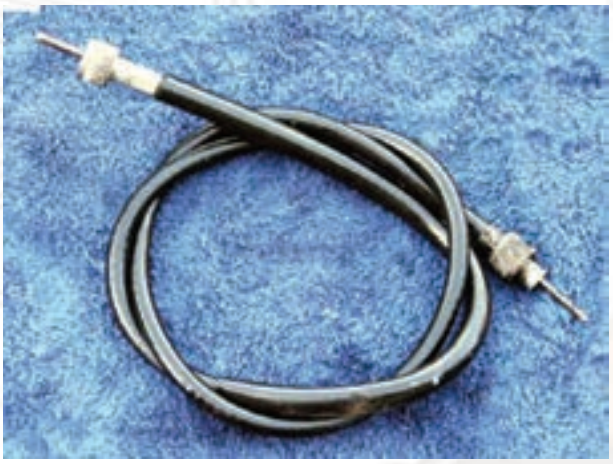

۴ــ درجه‌بندی سرعت‌سنج خودروها برحسب کدام یک از واحدهای اندازه‌گیری است؟

الف ــ کیلومتر در ساعت

ب ــ کیلومتر

ج ــ مایل در ساعت

د ــ گزینه‌های الف و ج

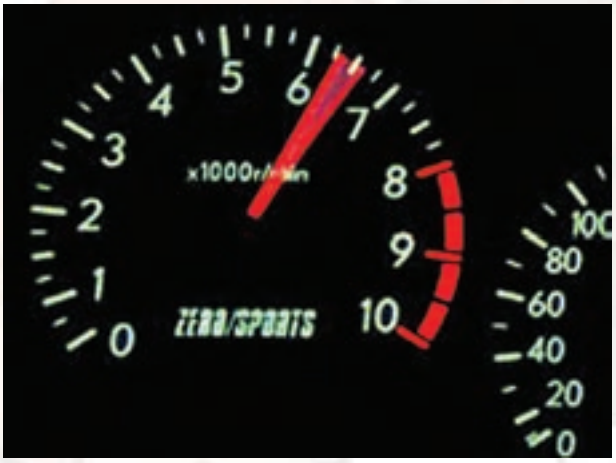

۵ــ دور موتور اندازه گیری شده در شکل چه‌قدر است؟

۱ــ ۱۲ــ آشنایی با سرعت‌سنج خودرو

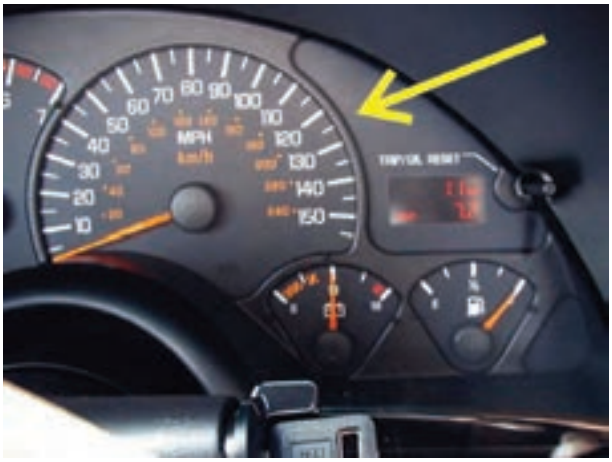

سرعت‌سنج[1] در صفحه‌ی نشان‌دهنده‌های جلوی راننده قرار گرفته است و سرعت حرکت خودرو را برحسب کیلومتر یا مایل در ساعت نشان می‌دهد. در شکل ۱ــ۱۲، سرعت‌سنج یک نوع خودرو نشان داده شده است.

شکل ۱ــ ۱۲

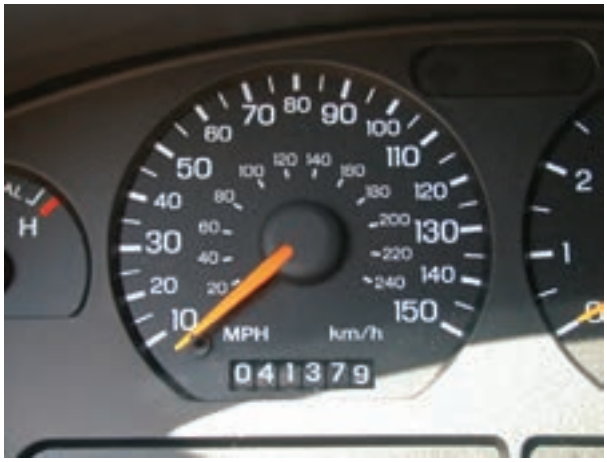

حداکثر سرعت خودرو از طرف کارخانه‌ی سازنده تعیین و روی درجه‌بندی نشان‌دهنده‌ی سرعت درج می‌شود. در بعضی از خودروها سرعت‌سنج برحسب هر دو نوع واحد سنجش سرعت درجه‌بندی شده است. در شکل ۲ــ۱۲، نشان‌دهنده‌ی سرعت خودرویی دیده می‌شود.

شکل ۲ــ ۱۲

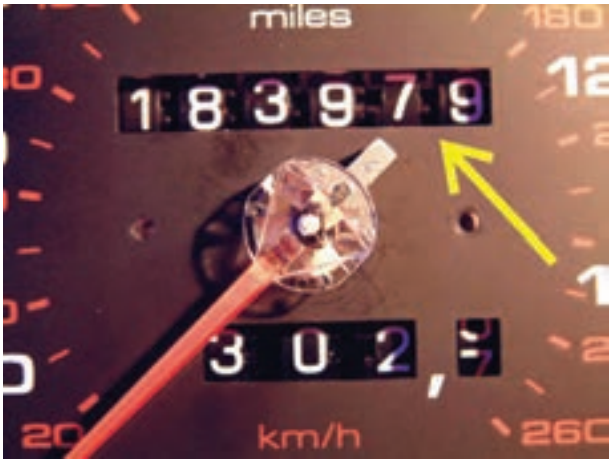

در روی نشان‌دهنده‌ی سرعت، نمایشگر مسافت (کیلومترشمار) نیز پیش‌بینی و نصب می‌شود، که مسافت پیموده شده توسط خودرو را اندازه‌گیری و برحسب کیلومتر یا مایل نشان می‌دهد. مسافت‌سنج تا یک‌صد هزار کیلومتر یا مایل را اندازه‌گیری می‌کند و نشان می‌دهد. سپس دومرتبه از صفر شروع می‌کند و به نمایش می‌گذارد. در شکل ۳ــ۱۲ کیلومتر شمار (مسافت‌سنج) یک نوع خودرو با فلش نشان‌داده شده است.

شکل ۳ــ ۱۲

۱ــ Speedometer

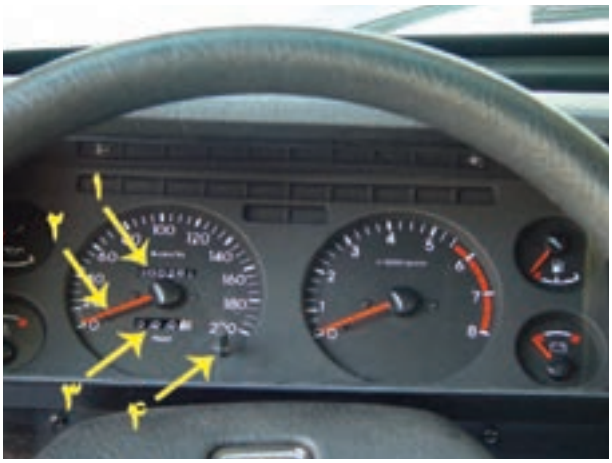

در بعضی خودروها علاوه بر نمایشگر مسافت، نمایشگر چهاررقمی دیگری نصب می‌شود که تا یک‌هزار کیلومتر یا مایل را اندازه‌گیری می‌کند. این مسافت‌سنج به راننده امکان می‌دهد تا مسافت‌های کوتاه را نیز اندازه‌گیری نماید. بدین منظور یک اهرم فشاری روی صفحه‌ی نشان‌دهنده پیش‌بینی شده است که می‌توان به وسیله‌ی آن و به دلخواه راننده، پس از اندازه‌گیری مسافت قبلی دوباره مسافت‌سنج موقت را در وضعیت ابتدایی شروع اندازه‌گیری (حالت صفر) قرار داد و مسافت دیگر مورد نیاز را اندازه‌گیری نمود (شکل ۴ــ ۱۲).

۱ــ کیلومترشمار اصلی ۲ــ سرعت‌سنج
۳ــ مسافت‌سنج ۴ــ صفر کن مسافت‌سنج

شکل ۴ــ ۱۲ــ سرعت‌سنج و کیلومترشمار

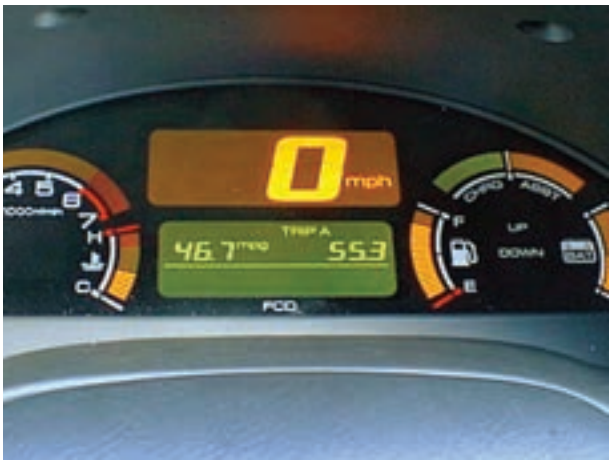

در بعضی از خودروها نشان دهنده‌های نصب شده در پانل جلوی راننده از نوع الکترونیکی است. در این نوع خودروها نمایشگر نشان‌دهنده‌ها دیجیتالی‌اند و به صورت عددی (رقمی) و یا نمودار میله‌ای مقدار سرعت خودرو، میزان مسافت طی شده، دور موتور، مقدار سوخت داخل پاک خودرو، درجه‌ی حرارت سیستم خنکاری (آب‌موتور)، فشار روغن موتور و ... را نشان می‌دهد. در شکل ۵ــ۱۲ــ الف، صفحه‌ی نشان‌دهنده‌های یک نوع خودرو دیده می‌شود.

(الف)

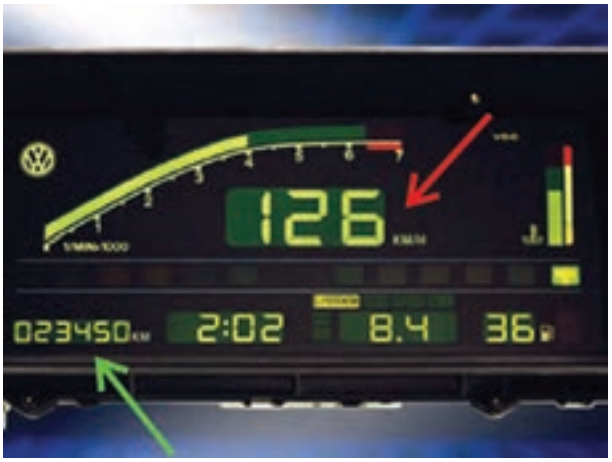

فرم ظاهری صفحه‌ی نشان‌دهنده‌ها متنوع است و در شکل ظاهری گوناگونی طراحی شده و در پانل جلوی راننده نصب می‌شود. در شکل ۵ــ۱۲ــ ب، طرح دیگری از صفحه‌ی نشان‌دهنده‌های خودرویی دیده می‌شود، که در آن سرعت‌سنج با فلش قرمزرنگ و کیلومتر شمار با فلش سبزرنگ نشان داده شده است.

(ب)

شکل۵ــ ۱۲

۲ــ ۱۲ــ ساختمان و طرز کار سرعت‌سنج

سرعت‌سنج از قطعات زیر تشکیل یافته است :

ــ عقربه

ــ صفحه‌ی مدرج

ــ آهن‌ربای دائم

ــ پوسته‌ی ثابت

ــ فنر حلزونی

ــ صفحه‌ی غیرفلزی نگه‌دارنده عقربه

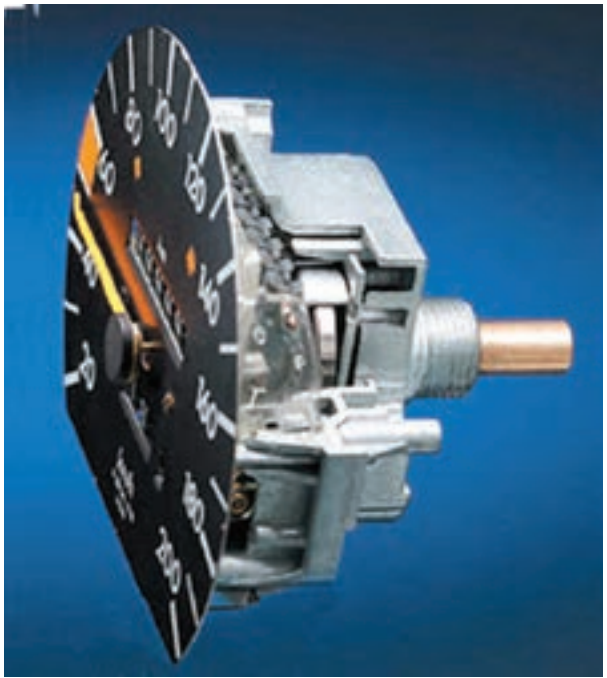

در شکل ۶ــ۱۲، سرعت‌سنج یک نوع خودرو نشان داده شده است.

شکل ۶ــ ۱۲ــ سرعت‌سنج

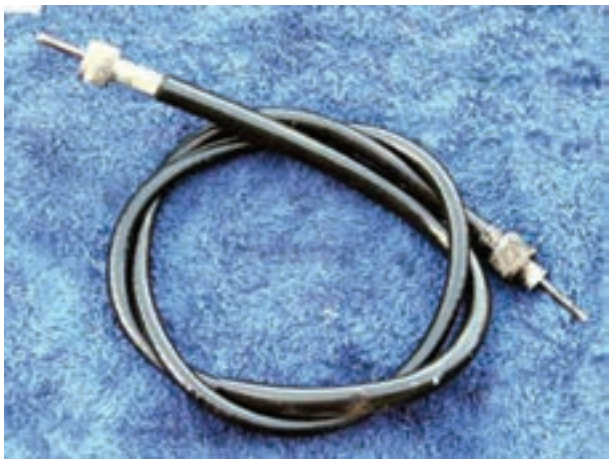

در این نوع سرعت‌سنج دور تبدیل شده‌ی شفت خروجی جعبه‌دنده (گیربکس) به وسیله‌ی سیم کیلومتر به آهن‌ربای دائم روی محور سرعت‌سنج منتقل و باعث چرخش آن می‌شود. در شکل ۷ــ۱۲، یک نوع سیم کیلومتر مورد استفاده در خودروهای سواری نشان داده شده است. در ابتدا و انتهای سیم کیلومتر مهره‌ی آج‌داری قرار دارد که سیم کیلومتر را به سرعت‌سنج و واسطه روی جعبه دنده متصل می‌کند.

شکل ۷ــ ۱۲ــ سیم‌کیلومتر

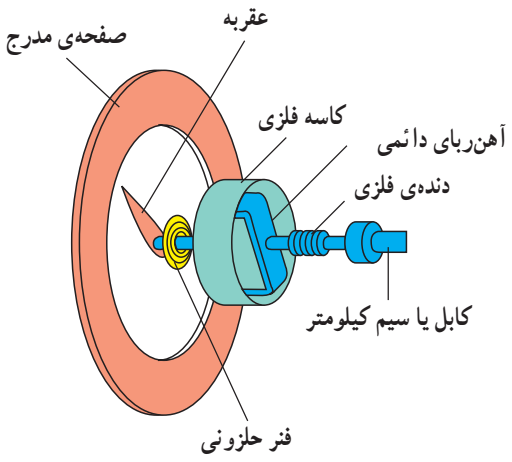

هنگام حرکت خودرو و چرخش آهن‌ربای سرعت‌سنج، میدان مغناطیسی متحرکی ایجاد می‌گردد که دور صفحه‌ی متصل به عقربه، نیروی کششی دورانی وارد می‌کند و باعث حرکت عقربه در جهت دوران خود می‌شود. فنر حلزونی متصل به عقربه‌ی سرعت‌سنج نیز همواره در مقابل حرکت چرخشی عقربه مقاومت می‌کند و تمایل دارد آن را روی عدد صفر صفحه نگه‌دارد. بنابراین، عقربه‌ی سرعت‌سنج در هر لحظه توسط دو نیروی متقابل به نوسان در می‌آید و با برآیند نیروها وضع متعادلی پیدا می‌کند. با افزایش نیروی حوزه‌ی مغناطیسی دوّار، نیروی فنر خنثی می شود و عقربه در روی صفحه‌ی مدرج حرکت می‌کند. با کاهش نیروی حوزه‌ی مغناطیسی دراثر کاهش دور شفت خروجی جعبه‌دنده، عقربه به سمت عدد صفر منحرف می‌شود. تغییر موقعیت عقربه روی صفحه‌ی مدرج، که دراثر تغییرات سرعت حوزه‌ی

شکل ۸ــ ۱۲ــ مکانیزم سرعت‌سنج

مغناطیسی آهن‌ربای گردان به وجود می‌آید، برحسب درجه‌بندی صفحه‌ی سرعت‌سنج مقدار سرعت خودرو را نشان می‌دهد. شکل ۸ــ۱۲، تصویر شماتیک ساختمان سرعت‌سنج نشان داده شده است.

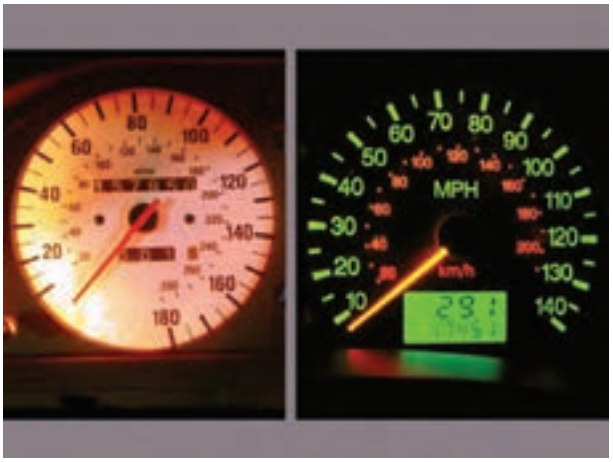

برای تأمین روشنایی صفحه‌ی نشان‌دهنده‌ها از لامپ‌های کوچکی استفاده می‌شود که در مدار الکتریکی چراغ‌های پارک قرار دارد و با سوئیچ، چراغ‌های پارک خودرو روشن می‌شود تا در شب‌ها و هنگام تاریک شدن هوا امکان مشاهده‌ی سرعت‌سنج و سایر نشان‌دهنده‌ها برای راننده‌ی خودرو فراهم آید. در شکل ۹ــ۱۲، روشنایی صفحه‌ی سرعت‌سنج دو نوع خودرو دیده می‌شود.

شکل ۹ــ۱۲

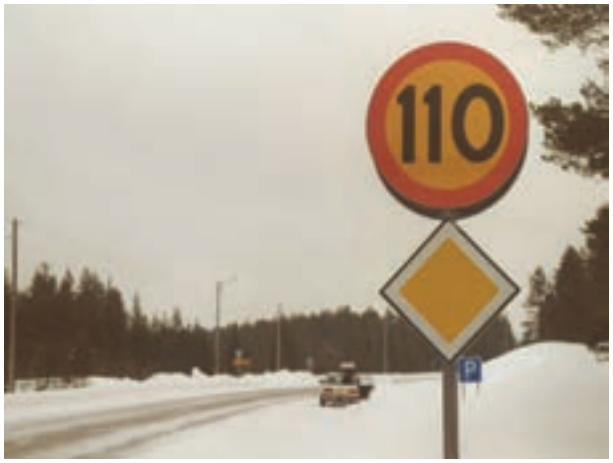

ــ **نکته‌ی ایمنی:** تعیین حداکثر سرعت مجاز حرکت خودروها به وسیله‌ی علائم و تابلوهای هشداردهنده در جاده مشخص می‌شود و رانندگان خودروها موظف‌اند، قوانین و مقررات اعلام شده را رعایت کنند (شکل ۱۰ــ۱۲).

شکل ۱۰ــ۱۲

۳ــ ۱۲ــ ساختمان و مکانیزم کار کیلومترشمار

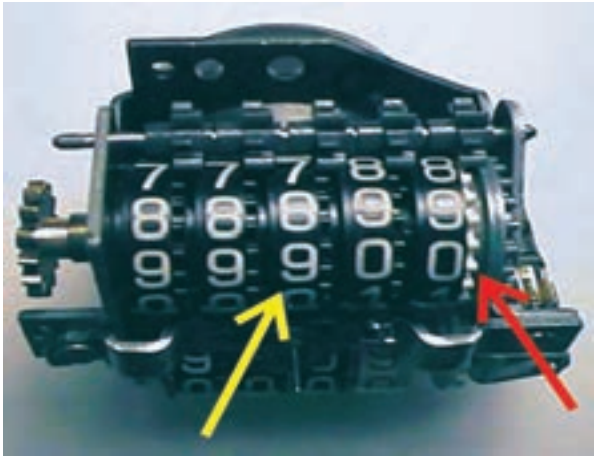

مسافت‌سنج یا کیلومترشمار مکانیکی دارای حلقه‌های شماره‌گذاری شده‌اند، که روی محورهای دندانه‌دار سوار شده و نیروی محرک آن‌ها از طریق دنده‌ی حلزونی روی محور آهن‌ربای دائم سرعت‌سنج به وسیله‌ی چرخ‌دنده تأمین می‌گردد. در شکل ۱۱ــ۱۲، شماره‌های روی حلقه‌ها با فلش زردرنگ و دندانه‌های روی محور با فلش قرمز رنگ نشان داده شده است.

شکل ۱۱ــ۱۲

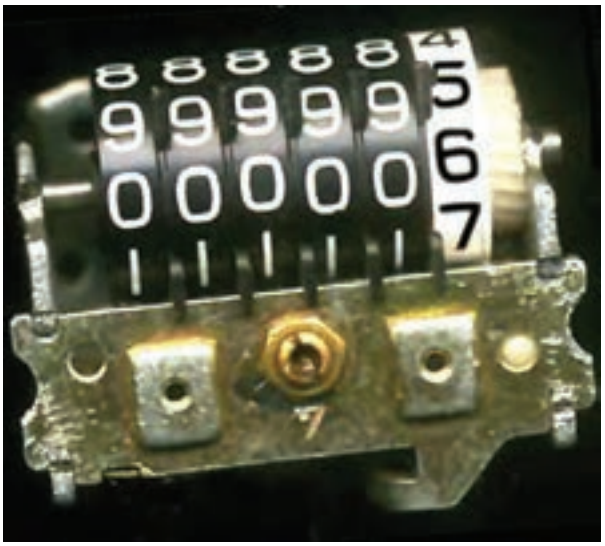

ارتباط چرخ‌دنده‌ها در کیلومترشمار به گونه‌ای طراحی شده است که ابتدا اولین حلقه‌ی سمت راست کیلومترشمار چرخش می‌کند و به ازای یک دور چرخش خود، که معادل یک کیلومتر یا یک مایل مسافت پیموده شده است، باعث چرخش $\frac{1}{10}$ دور دومین حلقه می‌گردد. حلقه‌های بعدی نیز به ترتیب با یک دور چرخش خود، حلقه‌ی سمت چپ را به اندازه‌ی $\frac{1}{10}$ دور می‌چرخانند و به این ترتیب مسافت طی شده توسط خودرو اندازه‌گیری می‌شود. در شکل ۱۲ــ۱۲، نوع دیگری از کیلومترشمار دیده می‌شود.

شکل ۱۲ــ ۱۲

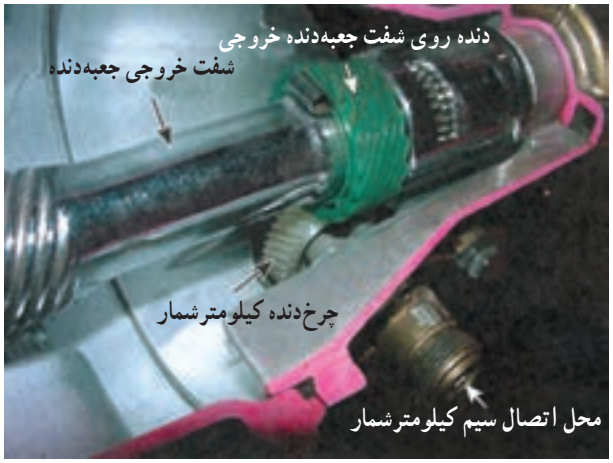

همان‌طور که ذکر شده انتقال دور به سرعت‌سنج به وسیله‌ی سیم کیلومترشمار صورت می‌گیرد. در شکل ۱۳ــ ۱۲ مکانیزم انتقال دور به سیم کیلومترشمار دیده می‌شود. چرخ‌دنده‌ی روی محور داخل واسطه‌ی سرعت‌سنج با دنده‌ی روی شفت خروجی جعبه‌دنده درگیر می‌شود و دور خروجی از طریق چرخ‌دنده‌ها به سیم کیلومترشمار منتقل می‌گردد.

شکل ۱۳ــ ۱۲

پوسته‌ی نگه‌دارنده‌ی چرخ‌دنده‌ی انتقال دور شفت خروجی جعبه‌دنده (گیربکس) به سرعت‌سنج به وسیله‌ی پیچ در روی بدنه‌ی جعبه‌دنده بسته می‌شود. برای خارج کردن چرخ‌دنده لازم است با بازکردن پیچ نگه‌دارنده، پوسته را از روی بدنه جدا نمود. در شکل ۱۴ــ ۱۲ پیچ نگه‌دارنده‌ی پوسته‌ی چرخ‌دنده با فلش نشان داده شده است.

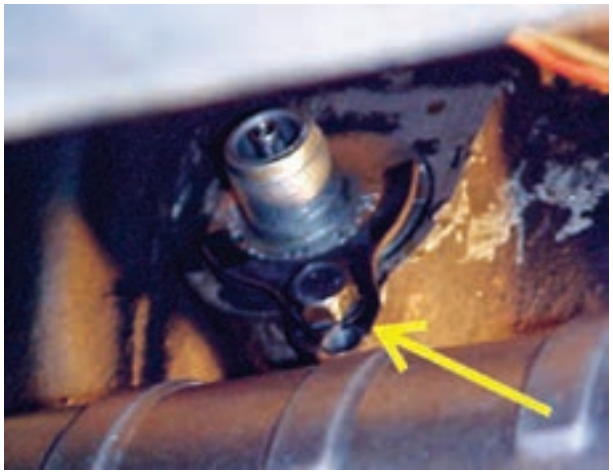

برای جلوگیری از آسیب دیدن دنده‌ی روی شفت خروجی جعبه‌دنده و کاهش هزینه‌ی تعمیرات خودرو، چرخ‌دنده‌ی کیلومترشمار از جنس پلاستیک فشرده انتخاب و ساخته می‌شود.

شکل ۱۴ــ ۱۲

۴ــ۱۲ــ دستورالعمل پیاده و سوارکردن چرخ‌دنده‌ی کیلومترشمار

زمان : ۱ ساعت

وسایل لازم:

ــ جعبه ابزار

برای باز کردن دنده‌ی کیلومترشمار و تعویض آن به ترتیب زیر عمل کنید :

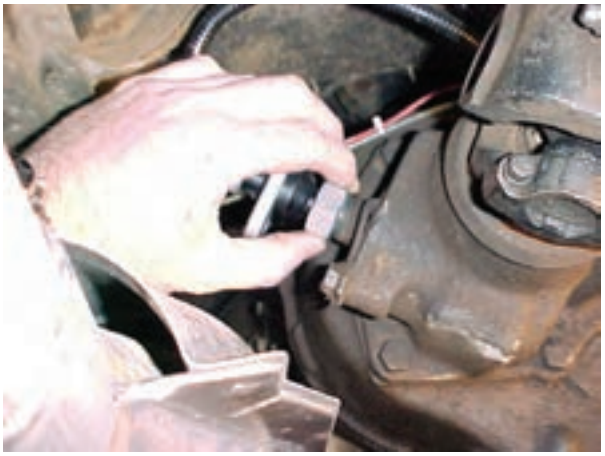

ــ اتصال سیم کیلومترشمار به پوسته‌ی چرخ‌دنده را باز کنید. در شکل ۱۵ــ ۱۲ بازکردن مهره‌ی اتصال سیم کیلومترشمار به پوسته‌ی چرخ‌دنده در یک نوع خودرو دیده می‌شود.

شکل ۱۵ــ ۱۲

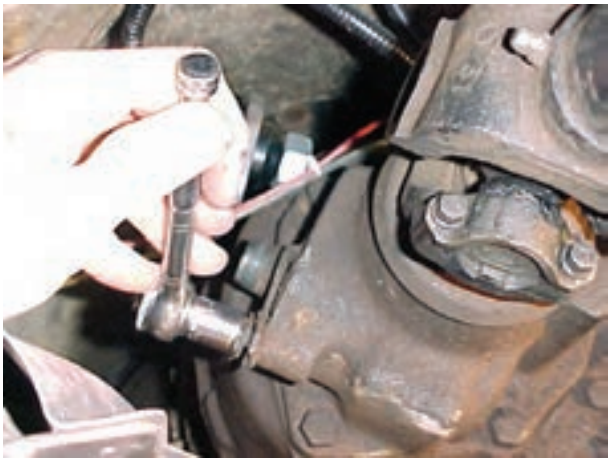

ــ به وسیله‌ی آچار بکس یا آچار رینگی، پیچ اتصال پوسته‌ی چرخ‌دنده به بدنه‌ی جعبه‌دنده را باز کنید. شکل ۱۶ــ ۱۲ بازکردن پیچ به وسیله‌ی آچار بکس را نشان می‌دهد.

شکل ۱۶ــ ۱۲

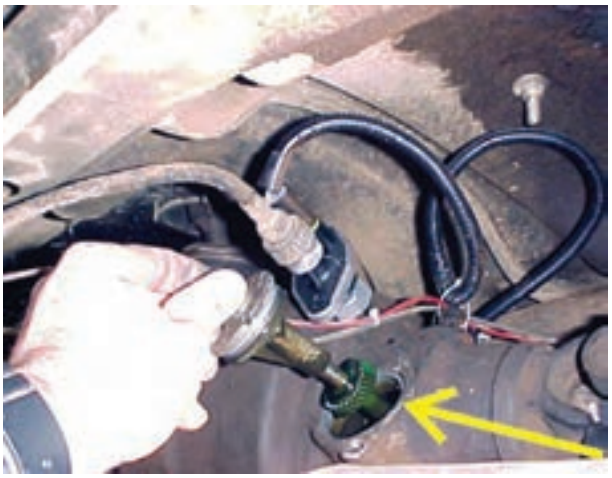

ــ چرخ‌دنده‌ی سیم کیلومترشمار را از دنده‌ی روی شفت جعبه‌دنده جدا و آن را خارج کنید. شکل ۱۷ــ ۱۲، بیرون آوردن پوسته و چرخ‌دنده را نشان می‌دهد.

شکل ۱۷ــ ۱۲

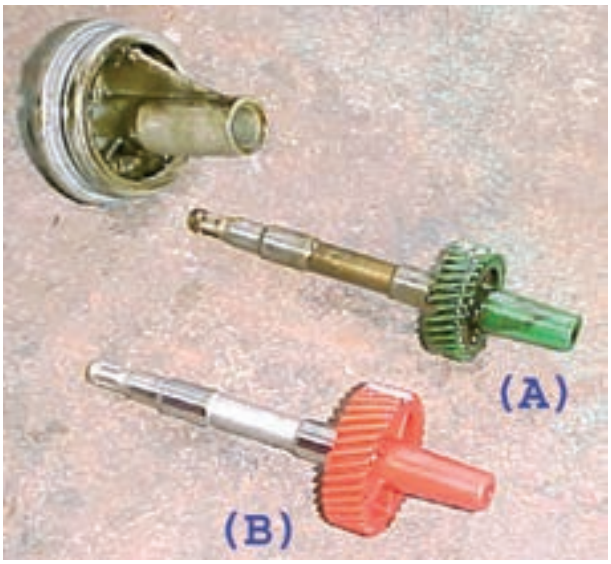

ـ محور چرخ‌دنده را از روی پوسته‌ی نگه‌دارنده‌ی آن آزاد کنید و چرخ‌دنده‌ی معیوب را با چرخ‌دنده‌ی سالم و با همان مشخصات تعویض کنید. شکل ۱۸ــ ۱۲ تعویض چرخ‌دنده‌ی معیوب و چرخ‌دنده‌ی سالم را نشان می‌دهد. (چرخ‌دنده‌ی معیوب با حرف (A) و چرخ‌دنده‌ی سالم با (B) مشخص شده است)

ـ مراحل سوارکردن چرخ‌دنده‌ی کیلومتر شمار عکس مراحل پیاده‌کردن آن است.

شکل۱۸ــ ۱۲

۵ــ۱۲ــ مدار اخطار سرعت‌سنج

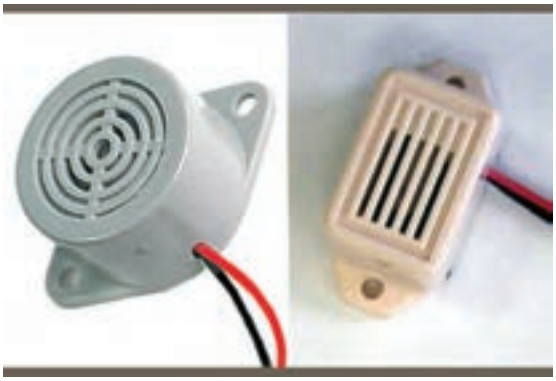

در مکانیزم سرعت‌سنج بعضی از خودروها به منظور اخطار و جلب توجه راننده به سرعت خودرو از مدار اخطار سرعت استفاده می‌شود که در دو نوع مکانیکی و الکترونیکی طراحی و در روی خودرو نصب می‌شود. مکانیزم کار مدار اخطار به گونه‌ای است که از یک سرعت مشخص شده به بعد که بر حسب نظر کارخانه‌ی سازنده‌ی خودرو تعیین می‌شود مدار هشدار صوتی تعبیه شده در پشت صفحه‌ی نشان دهنده‌ها را فعّال می‌کند. در شکل ۱۹ــ۱۲. دو نوع واحد تولید صدا[1] نشان داده شده است.

شکل ۱۹ــ ۱۲ــ واحد تولید صدا

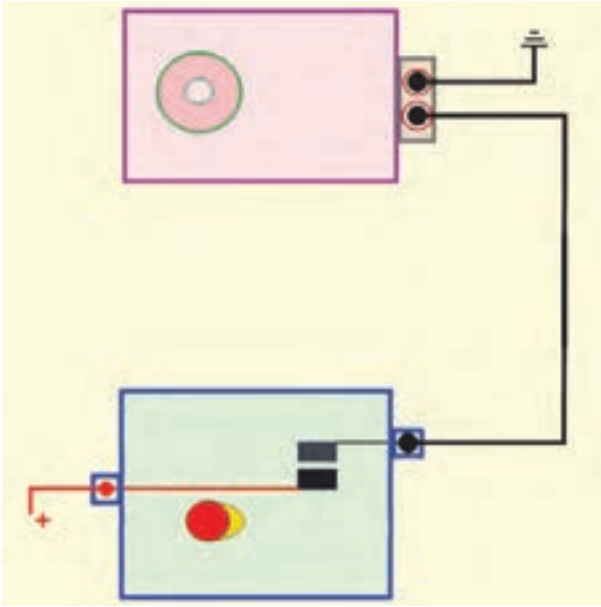

در نوع مکانیکی مدار اخطار سرعت‌سنج از پلاتین و بادامک استفاده شده است، که پس از رسیدن عقربه‌ی نشان‌دهنده به سرعت تعیین می‌شود و پلاتین‌ها به وسیله‌ی بادامک روی هم قرار می‌گیرد و جریان الکتریکی واحد تولید صدا برقرار می‌گردد (مدار اخطار معمولاً برای سرعت ۱۲۰ کیلومتر در ساعت و بیش‌تر طراحی می‌شود). وظیفه‌ی واحد تولید صدا ایجاد فرکانس معین صوتی قابل شنیدن و پخش آن در داخل اتاق خودرو است. در شکل ۲۰ــ۱۲ مدار شماتیک اخطار سرعت نشان داده شده است.

شکل ۲۰ــ ۱۲ــ مدار شماتیک سیستم اخطار سرعت

۱ــ BUZZER

۶ــ۱۲ــ دورسنج موتور

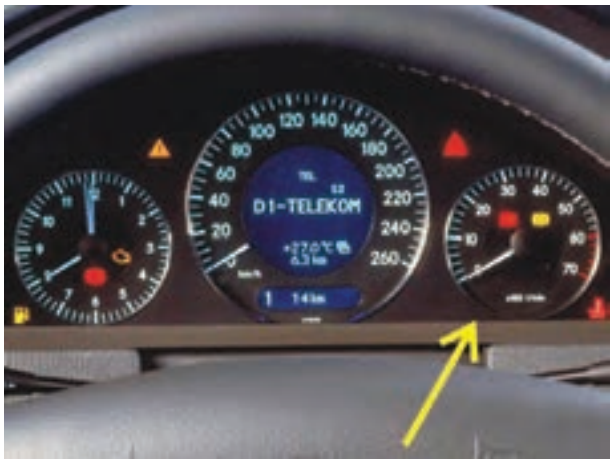

دورسنج[1] موتور جزء دستگاه‌های اطلاع‌رسانی خودرو است، که در هر لحظه از کار موتور تعداد دوران میل‌لنگ را اندازه‌گیری می‌کند و آن را برحسب دور در دقیقه (RPM) نشان می‌دهد. دورسنج در کنار سرعت‌سنج خودرو در روی صفحه‌ی نشان‌دهنده‌های جلوی راننده نصب می شود. در شکل ۲۱ــ۱۲، دورسنج نصب شده در پانل جلوی راننده‌ی یک نوع خودرو نشان داده شده است.

شکل ۲۱ــ۱۲

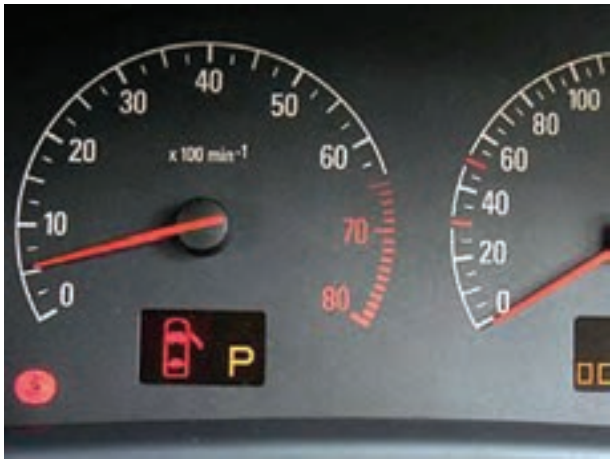

صفحه‌ی دورسنج بر مبنای نوع طراحی کارخانه‌ی سازنده برحسب $\frac{۱}{۱۰۰}$ یا $\frac{۱}{۱۰۰۰}$ دور درجه‌بندی می‌شود. در شکل ۲۲ــ۱۲ تقسیم‌بندی صفحه‌ی دورسنج خودرویی دیده می‌شود، که بر مبنای $\frac{۱}{۱۰۰}$ است و تعداد واقعی دور موتور، از حاصل ضرب عدد نشان داده شده به وسیله‌ی عقربه در ضریب ۱۰۰ به دست می‌آید.

شکل ۲۲ــ۱۲

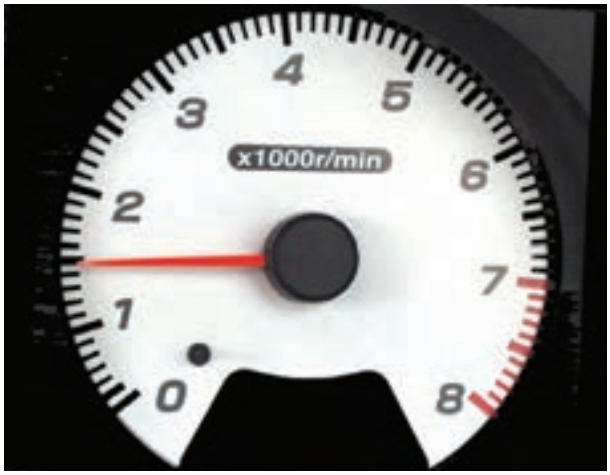

در دورسنج‌هایی که صفحه‌ی آن بر مبنای $\frac{۱}{۱۰۰۰}$ تقسیم‌بندی شده، تعداد دوران میل‌لنگ (دور موتور) ۱۰۰۰ برابر عدد نشان داده شده به وسیله‌ی عقربه‌ی دورسنج است. در شکل ۲۳ــ۱۲، دورسنج خودرویی دیده می‌شود که تقسیمات صفحه‌ی آن $\frac{۱}{۱۰۰۰}$ و تعداد در موتور خودرو در لحظه‌ی تصویربرداری برابر است با :

۱/۵ . ۱۰۰۰ . ۱۵۰۰ RPM

شکل۲۳ــ۱۲

۱ــ Tachometer

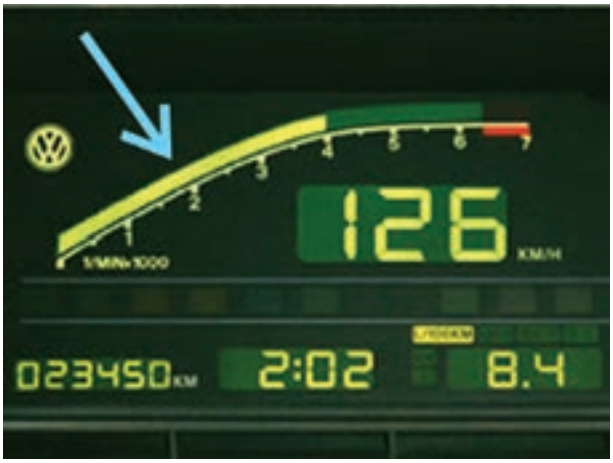

دور موتور در خودروهایی که مکانیزم نشان‌دهنده‌ی آن دیجیتالی است، به صورت عددی (رقمی) و یا نمودار میله‌ای در روی صفحه‌ی نشان‌دهنده درج می‌شود. تقسیم‌بندی نشان دهنده‌ی دور موتور دیجیتالی نیز بر مبنای $\frac{۱}{۱۰۰}$ یا $\frac{۱}{۱۰۰۰}$ صورت می‌گیرد. در شکل ۲۴ــ۱۲، دورسنج یک نوع خودرو با فلش نشان داده شده است.

شکل۲۴ــ۱۲

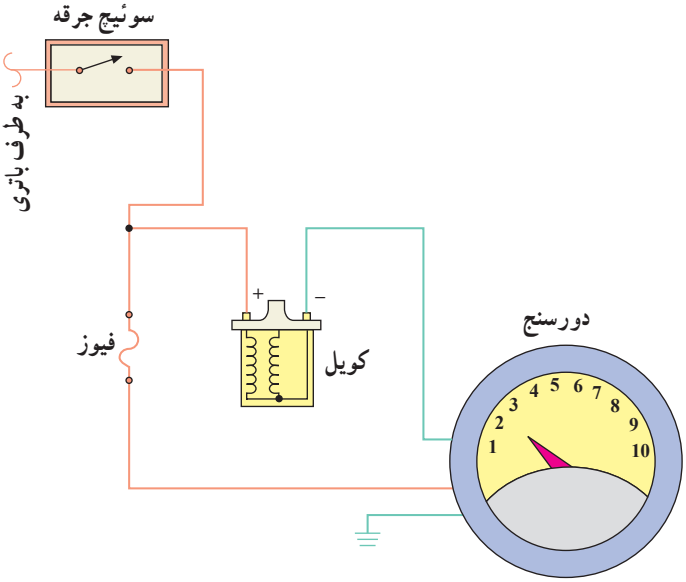

در خودروهای قدیمی، مکانیزم کار دورسنج مکانیکی بود و از طریق اتصال چرخ‌دنده به دنده‌ی روی شفت میل دلکو دور موتور اندازه‌گیری و نشان داده می‌شد. در خودروهای جدید دورسنج‌ها، الکتریکی و یا الکترونیکی‌اند. دورسنج الکتریکی در مدار کویل قرار می‌گیرد و برحسب تعداد دفعات قطع و وصل شدن مدار اوّلیه‌ی جرقه، دور موتور را اندازه‌گیری می‌کند و روی صفحه‌ی مدرج با انحراف عقربه نشان می‌دهد. در شکل ۲۵ــ۱۲ مدار الکتریکی دورسنج نشان داده شده است.

شکل ۲۵ــ ۱۲ ــ مدار الکتریکی دورسنج

۷ــ۱۲ــ دستگاه دورسنج

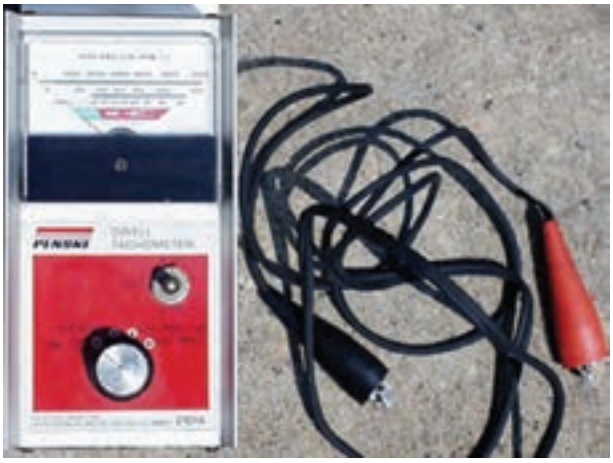

در خودروهایی که فاقد نشان‌دهنده‌ی دور موتور (دورسنج) هستند از دستگاه دورسنج برای اندازه‌گیری دور موتور استفاده می‌شود. در شکل ۲۶ــ۱۲ یک نوع دستگاه دورسنج نشان داده شده است. این دستگاه علاوه بر اندازه‌گیری دور موتور، برای اندازه‌گیری زاویه‌ی داول و مقاومت دهانه‌ی پلاتین در حالت بسته بودن نیز مورد استفاده قرار می‌گیرد.

شکل ۲۶ــ ۱۲

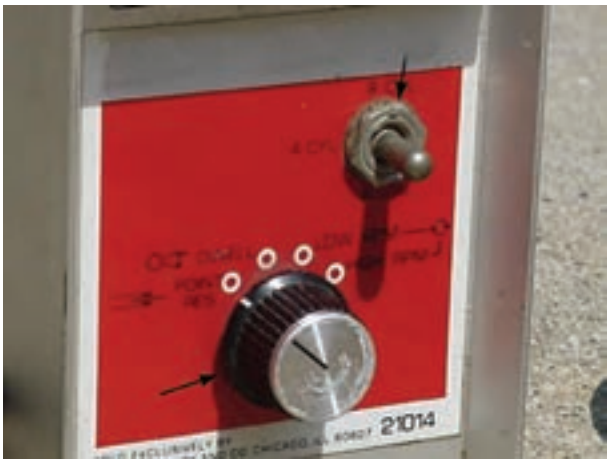

دستگاه دارای دو رشته سیم یا کابل با گیره‌هایی به رنگ قرمز و سیاه است، که سیم با گیره‌ی قرمز رنگ به ترمینال سی‌بی (CB) یا منفی کویل وصل شده و سیم یا کابل دوم با گیره‌ی سیاه رنگ اتصال بدنه می‌شود. کلید وضعیت شماره ی(۱) برای تعیین تعداد سیلندر موتور و ولوم شماره‌ی (۲) برای مشخص نمودن نوع کاربری دستگاه است (اندازه‌گیری دور موتور، زاویه‌ی داول[1] یا مقاومت دهانه پلاتین در حالت بسته بودن آن) (شکل ۲۷ــ۱۲).

شکل ۲۷ــ ۱۲

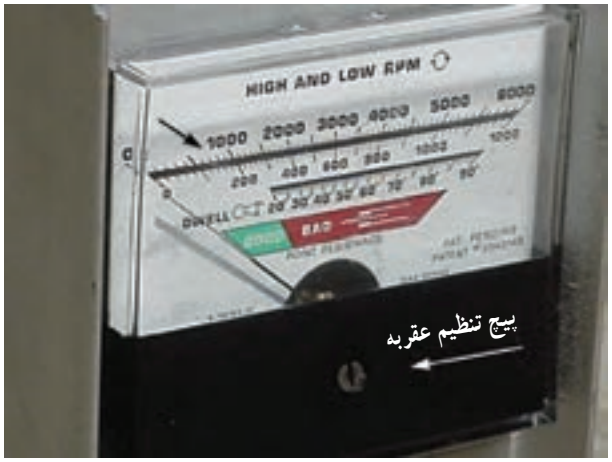

برای اندازه‌گیری دور موتور صفحه‌ی نمایشگر این نوع دستگاه دارای دو ردیف عدد گذاری شده برحسب دور در دقیقه (RPM) است. زمانی که ولوم تعیین وضعیت در حالت Lo -RPM قرار گیرد دور اندازه‌گیری شده در محدوده‌ی صفرالی ۱۲۰۰ RPM است و از روی اعداد ردیف پایین خوانده می‌شود (شکل ۲۸ ــ۱۲).

با قرار دادن ولوم تعیین وضعیت در حالت Hi - RPM می‌توان دورهای مختلف موتور را در حدّ فاصله‌ی صفر تا ۶۰۰۰ RPM با توجه به اعداد ردیف بالا اندازه‌گیری نمود.

در روی دستگاه دورسنج پیچ تنظیم موقعیت عقربه‌ی صفحه‌ی نمایش پیش‌بینی شده است که به‌وسیله‌ی آن قبل از استفاده از دستگاه عقربه روی عدد صفر میزان می‌شود.

شکل ۲۸ــ ۱۲

۸ــ۱۲ــ عوامل مؤثر بر دور موتور (شکل ۲۹ــ۱۲)

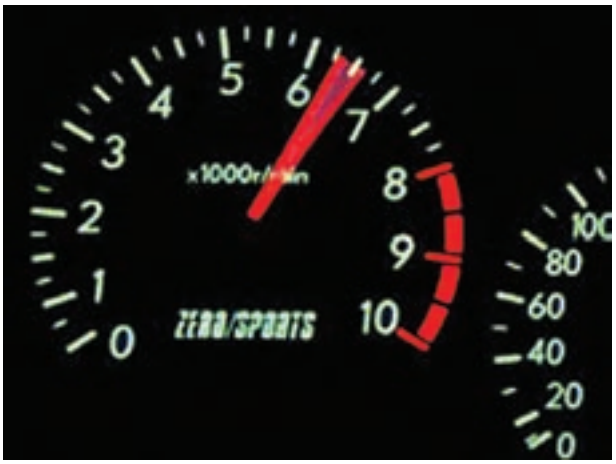

عوامل زیر در ایجاد تغییرات دور موتور مؤثر است :

- زاویه‌ی داول
- فاصله‌ی دهانه‌ی پلاتین در دلکوهای پلاتین‌دار
- آوانس استاتیکی، وزنه‌ای و خلئی دلکو
- فاصله‌ی الکترودهای شمع‌ها
- اختلاف سوخت و هوا

شکل ۲۹ــ ۱۲

۱ــ Dwell

۹ــ۱۲ــ دستورالعمل اندازه‌گیری دور آرام موتور

زمان : ۱ ساعت

وسایل لازم:

خودرو، دستگاه دورسنج موتور

برای اندازه‌گیری دور موتور به ترتیب زیر اقدام کنید :

ــ ولوم دستگاه دورسنج را در موقعیت Lo- RPM قرار دهید.

ــ کلید وضعیت تعداد سیلندر را بر مبنای تعداد سیلندرهای موتور خودرو در موقعیت صحیح قرار دهید.

ــ گیره‌ی قرمز رنگ متصل به سیم دستگاه دورسنج را به CB یا (-) کویل وصل کنید.

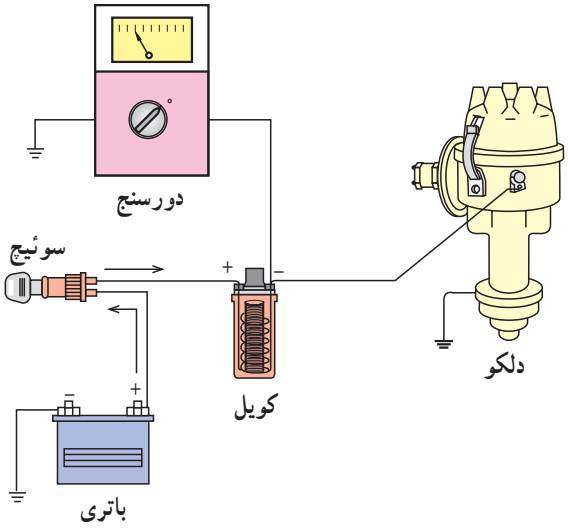

ــ گیره‌ی سیاه‌رنگ دستگاه دورسنج را اتصال بدنه کنید در شکل شماتیک ۳۰ــ۱۲ نحوه‌ی قرارگرفتن دورسنج در مدار الکتریکی جرقه‌ی خودرو نشان داده شده است.

شکل ۳۰ــ۱۲ــ نحوه‌ی اتصال دورسنج به مدار جرقه

ــ موتور خودرو را روشن کنید. و اجازه دهید تا درجه‌ی حرارت آب موتور و رادیاتور در وضعیت نرمال قرار گیرد.

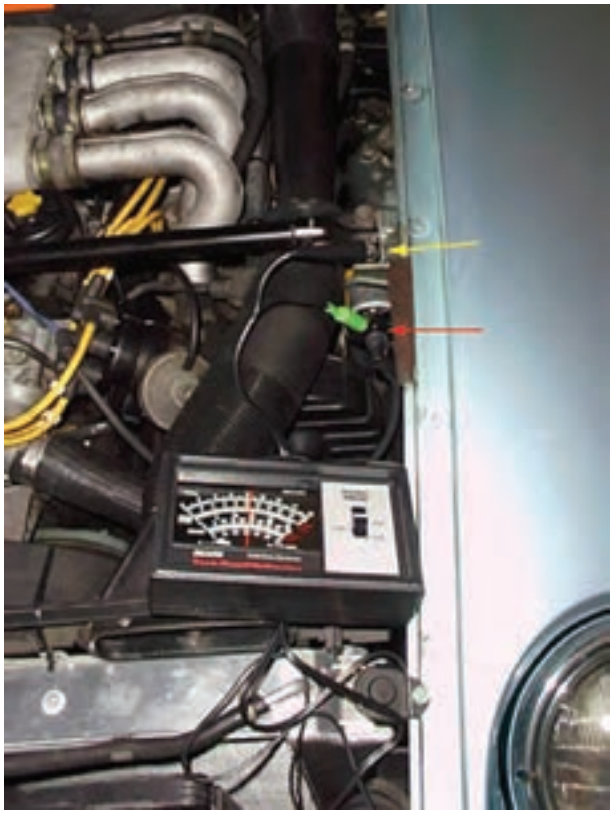

ــ دور موتور را در روی صفحه‌ی نمایش دورسنج مشاهده کنید و مقدار آن را یادداشت کرده و با میزان توصیه شده در دفترچه‌ی راهنمای تعمیرات خودرو مقایسه نمایید. در شکل ۳۱ــ۱۲، اندازه‌گیری دور موتور خودرویی دیده می‌شود که سیم متصل به کویل دستگاه دورسنج با فلش قرمزرنگ و سیم اتصال بدنه‌ی دستگاه با فلش زرد رنگ مشخص شده است.

شکل ۳۱ــ۱۲

توجه:

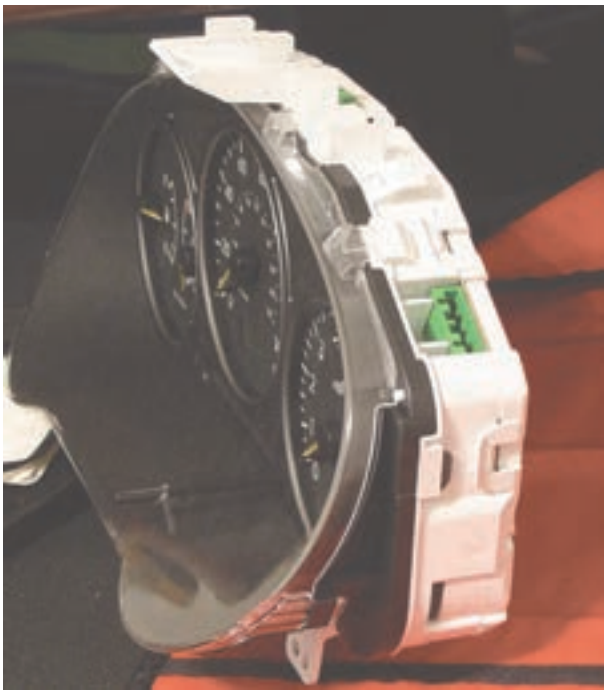

طرح قاب مجموعه‌ی نشان‌دهنده‌های روی پانل جلو راننده در خودروهای مختلف متفاوت است و براساس طرح متعلقات آن توسط کارخانه‌ی سازنده‌ی خودرو ساخته می‌شود. لذا هنگام پیاده کردن آن‌ها لازم است ابتدا دفترچه‌ی تعمیراتی خودرو را مطالعه و به توصیه‌های آن عمل کنید. در شکل ۳۲ــ ۱۲ یک نوع از قاب مجموعه‌ی نشان‌دهنده‌های خودرویی دیده می‌شود.

شکل ۳۲ــ ۱۲

۱۰ــ ۱۲ــ دستورالعمل پیاده و سوار کردن سرعت‌سنج و دورسنج خودرو و عیب‌یابی و رفع عیب آن‌ها

زمان : ۴ ساعت

وسایل لازم :

ــ جعبه ابزار

برای پیاده و سوار کردن سیم کیلومترشماربه ترتیب زیر اقدام کنید :

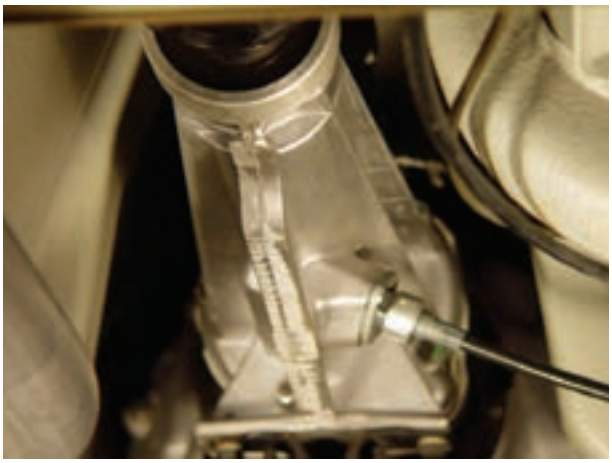

ــ مهره‌ی آج‌دار اتصال سیم‌کیلومتر به رابط جعبه دنده را در جهت عکس حرکت عقربه‌های ساعت بپیچانید و آن را از محل خود خارج کنید. در شکل ۳۳ــ۱۲، موقعیت اتصال سیم کیلومتر شمار به جعبه دنده‌ی یک‌نوع خودرو نشان داده شده است.

شکل ۳۳ــ ۱۲

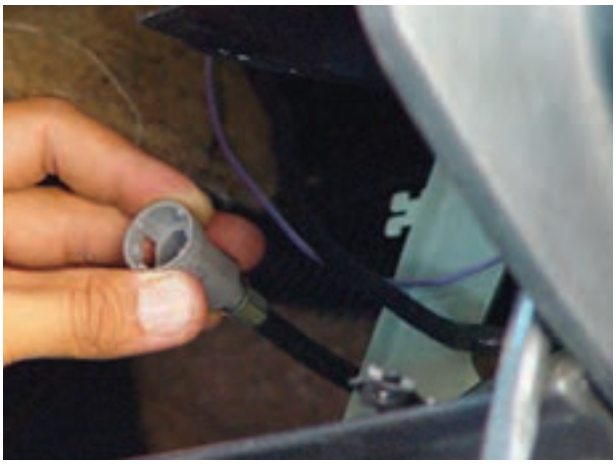

ــ انتهای دیگر این نوع سیم کیلومترشمار دارای خار ضامن است، لذا با فشار دادن به خار ضامن، آن را از محل خود در روی سرعت‌سنج خارج کنید. شکل ۳۴ــ۱۲، واسطه‌ی اتصال سیم کیلومتر شمار به سرعت‌سنج خودرو را پس از جدا کردن آن نشان می‌دهد.

(سوار کردن سیم کیلومترشمار عکس مراحل باز کردن آن است).

شکل ۳۴ــ ۱۲

برای پیاده‌کردن مجموعه‌ی نشان‌دهنده‌های خوردو به ترتیب زیر عمل کنید :

ــ کابل اتصال بدنه‌ی باتری را جدا کنید.

ــ قاب روی فلکه‌ی (غربالک) فرمان را از محل خود جدا کنید.

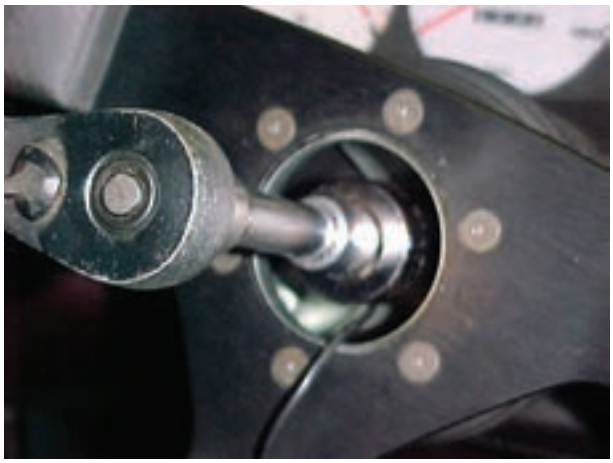

ــ مهره‌ی نگه‌دارنده‌ی فلکه‌ی فرمان را به وسیله‌ی آچار بکس باز کنید و آن را در محل مناسبی قرار دهید. شکل ۳۵ــ۱۲، بازکردن مهره ثابت‌کننده‌ی فلکه‌ی فرمان در روی میله‌ی فرمان را نشان می‌دهد.

شکل ۳۵ــ۱۲

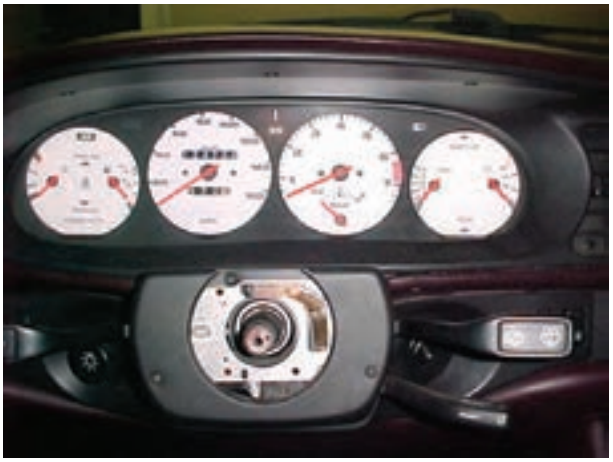

ــ فلکه فرمان را از محل خود خارج نمایید و آن را در محل پیش‌بینی شده قرار دهید. در شکل ۳۶ــ۱۲ قاب و نشان‌دهنده‌های روی پانل جلوی راننده دیده میشود.

شکل ۳۶ــ۱۲

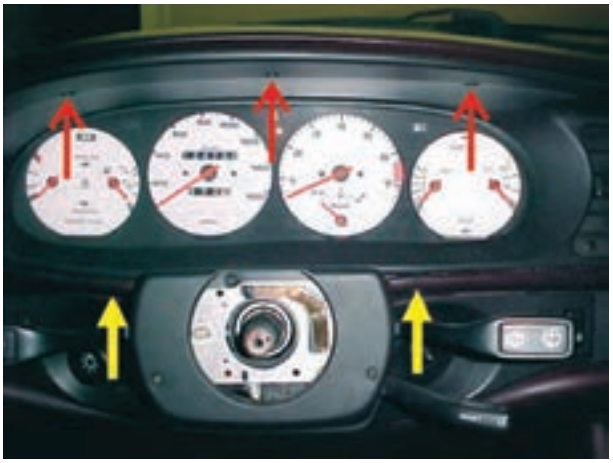

برای دسترسی به مجموعه نشان‌دهنده‌های خودرو لازم است که قاب دور صفحه‌ی نشان‌دهنده‌ها را از روی پانل جلوی راننده جدا نمود. در شکل ۳۷ــ۱۲ محل پیچ‌های قسمت زیرین قاب با فلش زرد رنگ و محل اتصال پیچ‌های بالای قاب دور صفحه‌ی نشان‌دهنده‌ها با فلش قرمز رنگ مشخص شده است.

شکل ۳۷ــ۱۲

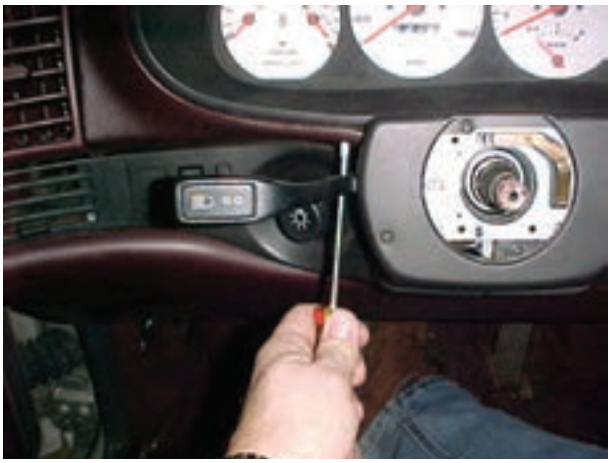

ــ با استفاده از پیچ‌گوشتی چهارسو، دو عدد پیچ نگه‌دارنده‌ی پایین قاب دور صفحه‌ی نشان‌دهنده‌ها را باز کنید، در شکل ۳۸ــ۱۲ بازکردن پیچ‌های اتصال قاب به پانل جلوی راننده نشان داده شده است.

شکل ۳۸ــ۱۲

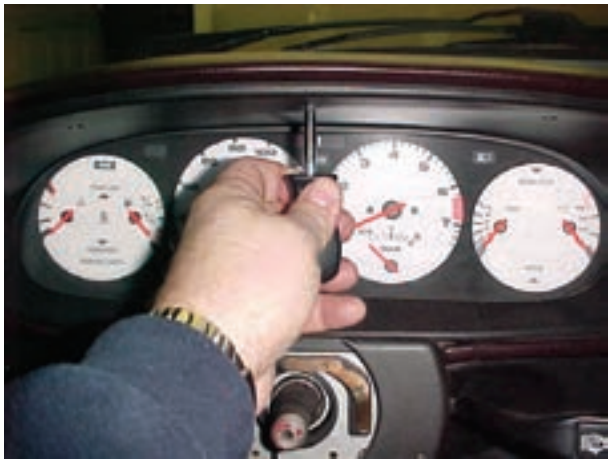

ــ با توجه به محدودیت فضای داخل قاب صفحه‌ی نشان‌دهنده‌ها، استفاده از پیچ‌گوشتی معمولی برای بازکردن پیچ‌ها امکان‌پذیر نیست و باید از پیچ‌گوشتی چهارسوی کوتاه‌تری برای بازکردن پیچ‌های اتصال قاب به بدنه‌ی پانل، استفاده کرد. در شکل ۳۹ــ۱، بازکردن سه عدد پیچ قسمت بالای قاب دور صفحه‌ی نشان‌دهنده‌ها دیده می‌شود.

شکل ۳۹ــ۱۲

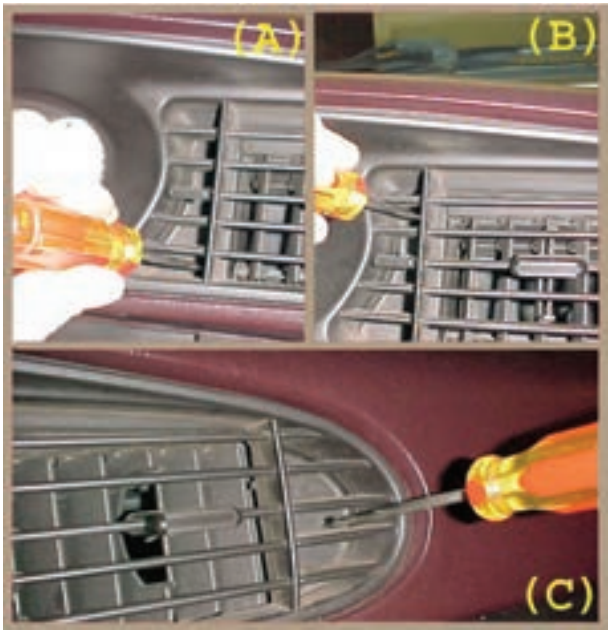

ــ قسمت سمت راست قاب در روی محفظه‌ی پره‌های سیستم تهویه‌ی خودرو قرار گرفته است و به وسیله‌ی سه عدد پیچ چهارسو به بدنه‌ی پانل متصل می‌شود. با استفاده از پیچ‌گوشتی چهارسو، پیچ‌های نگه‌دارنده‌ی قاب را بازکنید و آن‌ها را در کنار سایر پیچ‌ها قرار دهید. در شکل ۴۰ــ۱۲ محل اتصال پیچ‌ها و بازکردن آن‌ها در تصاویر A و B و C نشان داده شده است.

شکل ۴۰ــ۱۲

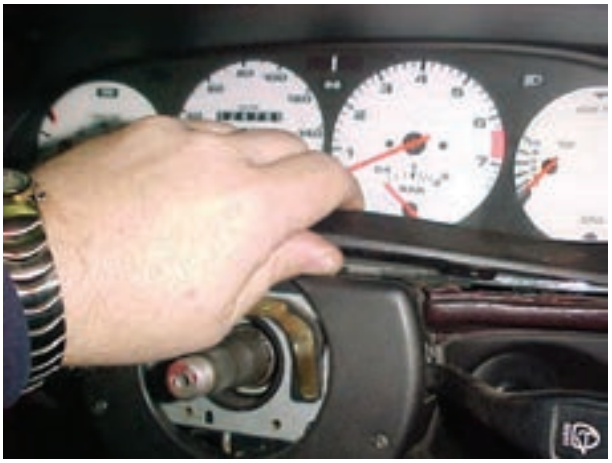

ــ قاب دور مجموعه‌ی نشان‌دهنده‌ها را با احتیاط از محل خود جدا کنید. در شکل ۴۱ــ۱۲، خارج کردن قاب دیده می‌شود.

توجه: قاب دور صفحه‌ی نشان‌دهنده‌ها در بعضی از خودروها از جنس پلاستیک فشرده و کائوچویی است، که در مقابل ضربه آسیب‌پذیر و شکننده است. لذا پس از جداکردن از محل خود، آن را در محل مناسبی قرار دهید و از آن حفاظت کنید.

شکل ۴۱ــ۱۲

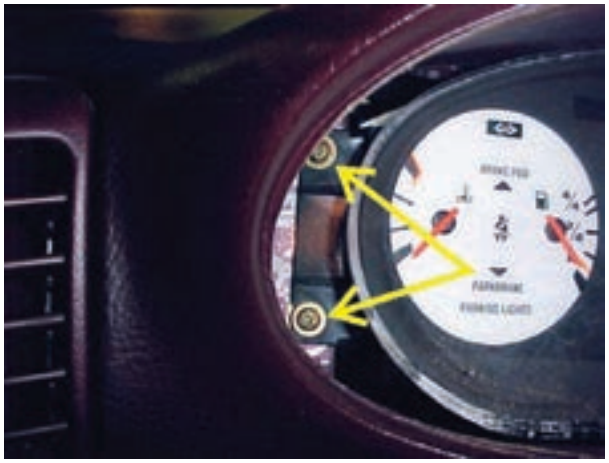

ــ قاب نشان‌دهنده‌ها به وسیله‌ی چهار عدد پیچ چهارسو به بدنه‌ی پانل متصل می‌شود. تعداد دو پیچ در سمت راست قاب قرار می‌گیرد و دو عدد پیچ دیگر نیز در سمت چپ قاب را به بدنه متصل می‌کند. به وسیله‌ی پیچ‌گوشتی چهارسو، دو عدد پیچ سمت چپ را باز کنید و آن‌ها را در کنار سایر پیچ‌ها قرار دهید. در شکل ۴۲ــ۱۲، پیچ‌های اتصال سمت چپ قاب با فلش زردرنگ نشان داده شده است.

شکل ۴۲ــ۱۲

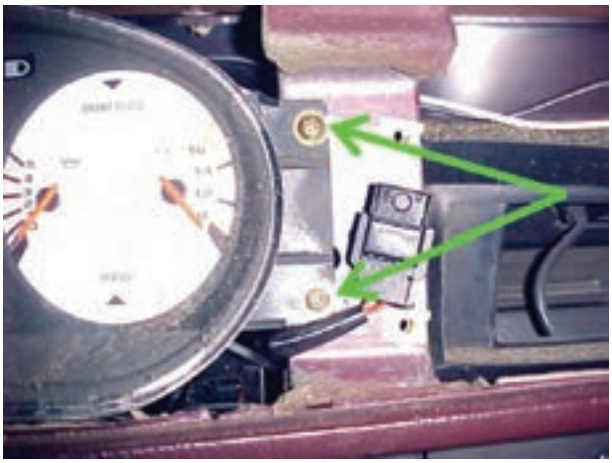

ــ پیچ‌های اتصال سمت راست قاب نشان‌دهنده‌ها را نیز به وسیله‌ی پیچ‌گوشتی باز کنید. در شکل ۴۳ــ۱۲ پیچ‌های نگه‌دارنده‌ی مجموعه‌ی نشان‌دهنده‌های جلو خودرو با فلش سبزرنگ نشان داده شده است.

ــ پس از آزادشدن قاب نشان‌دهنده‌ها، آن را با احتیاط به سمت داخل خودرو بکشید و از محفظه‌ی پانل جلوی راننده جدا کنید.

شکل ۴۳ــ۱۲

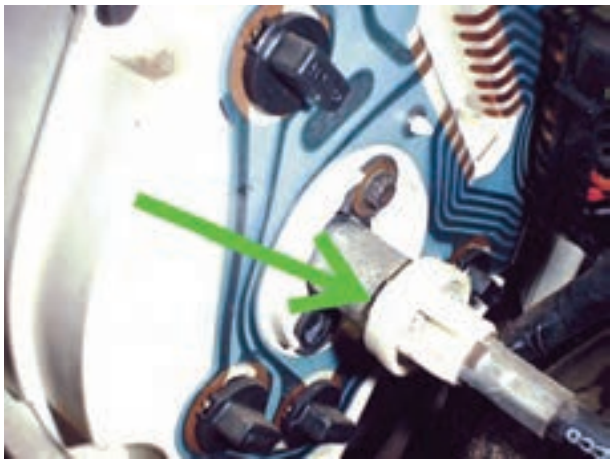

ــ خار پلاستیکی روی واسطه سیم کیلومتر شمار را فشار دهید و پس از آزادکردن واسطه، آن را از محور سرعت‌سنج جدا کنید. در شکل ۴۴ــ۱۲ اتصال سیم کیلومتر شمار به محور سرعت در پشت صفحه‌ی نشان‌دهنده‌ها، که با فلش سبزرنگ مشخص شده است، دیده می‌شود.

شکل ۴۴ــ۱۲

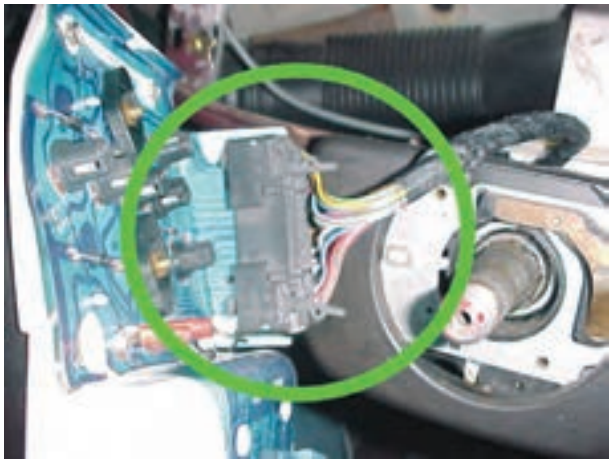

ــ سوکت اتصال دسته سیم مدار الکتریکی به صفحه چاپی نشان‌دهنده‌های خودرو را با احتیاط جدا کنید. در شکل ۴۵ــ۱۲، سوکت اتصال مدار الکتریکی به صفحه‌ی چاپی دیده می‌شود. در بعضی از خودروها سوکت دسته سیم به وسیله‌ی خار پلاستیکی در محل خود قفل و ثابت می‌شود.

شکل ۴۵ــ۱۲

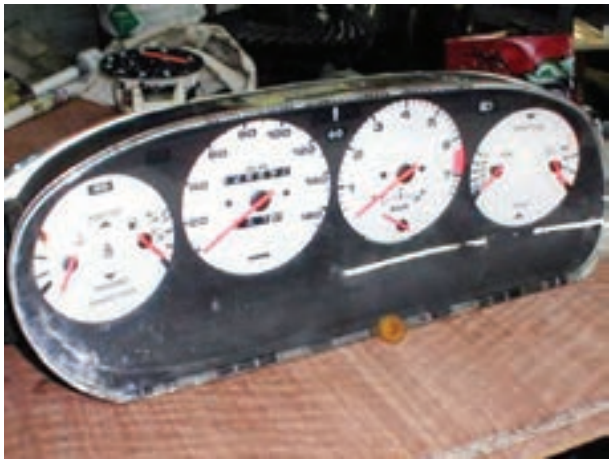

ــ مجموعه‌ی نشان‌دهنده‌ها را در روی میز کار قرار دهید. شکل ۴۶ــ۱۲، نشان‌دهنده‌های خودرو را، پس از پیاده‌کردن آن از پانل جلوی راننده، نشان می‌دهد.

شکل ۴۶ــ۱۲

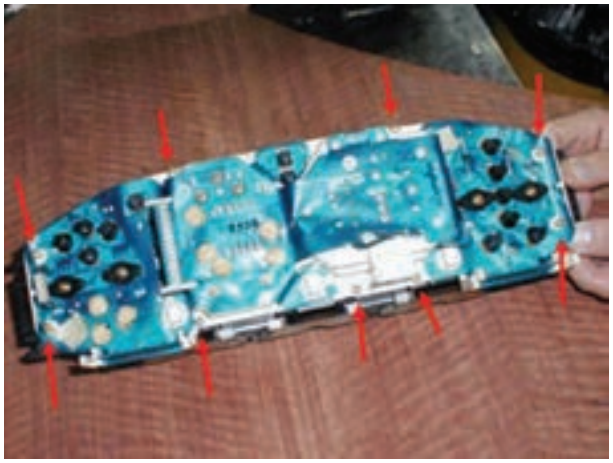

ــ نشان‌دهنده‌های روی صفحه‌ی چاپی به وسیله‌ی طلق و قاب دور آن، که به وسیله‌ی نه عدد پیچ چهارسو روی صفحه چاپی بسته شده است، حفاظت می‌شود لذا با استفاده از پیچ‌گوشتی چهارسو، پیچ‌های اتصال تلق به صفحه‌ی چاپی نشان‌دهنده‌ها را باز کنید. در شکل ۴۷ــ۱۲، محل قرارگرفتن پیچ‌ها با فلش قرمز رنگ نشان داده شده است.

شکل ۴۷ــ۱۲

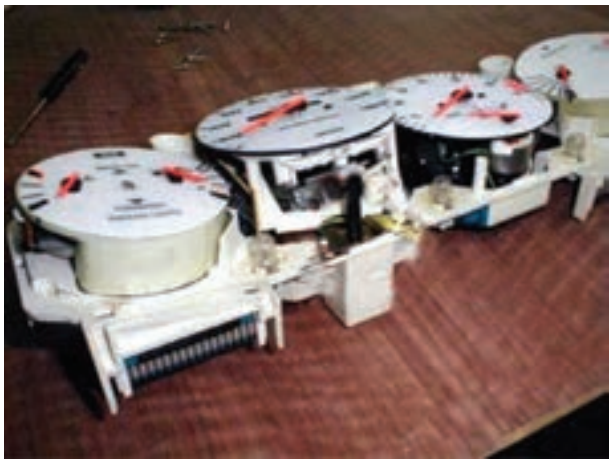

ــ پس از بازکردن پیچ‌ها، تلق روی صفحه‌ی نشان‌دهنده‌ها را جدا کنید. در شکل ۴۸ــ۱۲ سرعت‌سنج، دورسنج موتور، سوخت‌نما، نشان‌دهنده‌ی درجه‌ی آب موتور، فشارسنج روغن و نشان‌دهنده‌ی مدار شارژ و لامپ‌های روشنایی نصب شده در صفحه‌ی نشان‌دهنده‌ها، پس از جداکردن تلق محافظ، دیده می‌شوند.

شکل ۴۸ــ۱۲

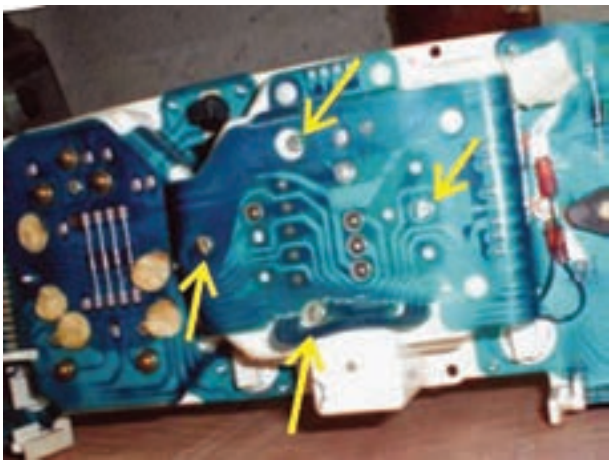

ــ سرعت‌سنج به وسیله‌ی چهارعدد پیچ روی صفحه‌ی چاپی ثابت شده است. با بازکردن پیچ‌ها سرعت‌سنج را از محل خود روی صفحه‌ی چاپی جدا کنید و آن را روی میز کار قرار دهید. در شکل ۴۹ــ۱۲ پیچ‌های اتصال سرعت‌سنج با فلش نشان‌داده شده است.

شکل ۴۹ــ۱۲

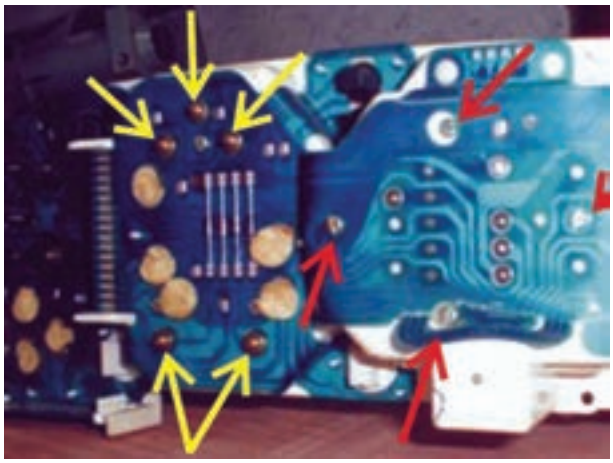

ــ دورسنج موتور در کنار سرعت‌سنج به وسیله‌ی پنج عدد پیچ روی صفحه‌ی نشان‌دهنده‌ها نصب شده است. برای خارج‌نمودن دورسنج، ابتدا به وسیله‌ی پیچ‌گوشتی چهارسو، پیچ‌های نگهدارنده‌ی دورسنج را باز و سپس آن را از محل خود روی صفحه چاپی جدا کنید. در شکل ۵۰ــ۱۲، پیچ‌های اتصال دورسنج با فلش زرد رنگ نشان داده شده است.

شکل ۵۰ــ۱۲

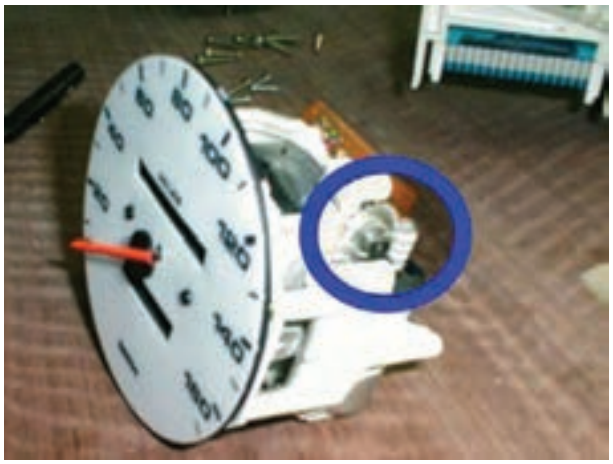

ــ همان‌گونه که ذکر شد، کیلومتر شمار، کیلومتر شمار موقت و سرعت‌سنج، هر سه در یک مجموعه طراحی و ساخته می‌شوند. شکل ۵۱ــ۱۲، سرعت‌سنج خودرو، پس از جدا کردن آن از صفحه‌ی نشان‌دهنده‌ها، دیده می‌شود. چرخ‌دنده‌ی انتقال دور به کیلومترشمار و چرخ حلزونی درگیر با آن نیز در تصویر مشخص شده است.

شکل ۵۱ــ۱۲

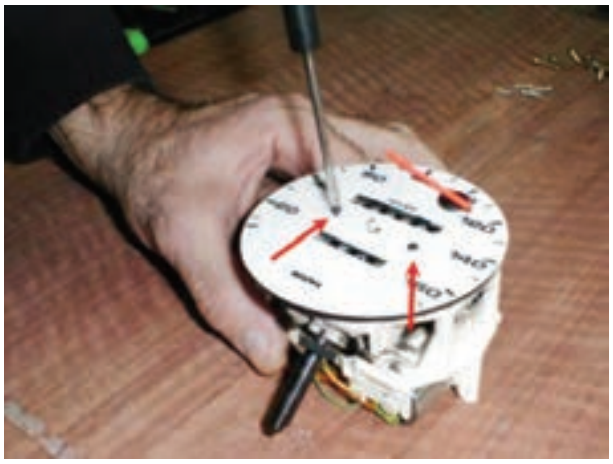

ــ برای دست‌یابی به کیلومترشمار، ابتدا عقربه‌ی سرعت‌سنج را با احتیاط جدا کنید و آن را در محل مناسبی قرار دهید. سپس با استفاده از پیچ‌گوشتی تخت، دو عدد پیچ نگه‌دارنده‌ی صفحه‌ی سرعت‌سنج روی بدنه را باز کنید و صفحه‌ی مدرج را از بدنه‌ی سرعت‌سنج جدا نمایید. در شکل ۵۲ــ۱۲، باز کردن پیچ نگه‌دارنده‌ی صفحه‌ی مدرج سرعت‌سنج دیده می‌شود.

شکل ۵۲ــ۱۲

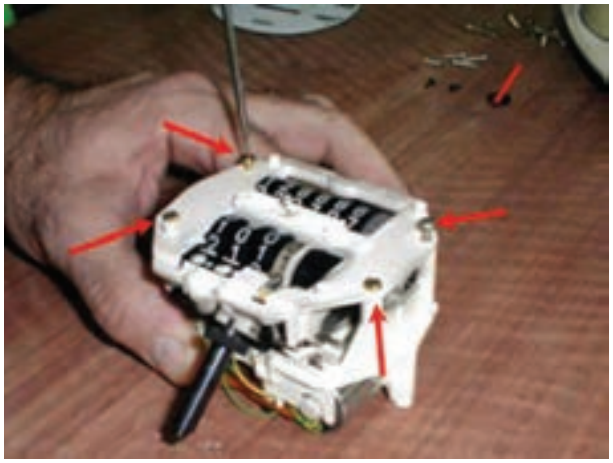

ــ کیلومترشمار، کیلومترشمار موقت، آهن‌ربای دائمی و سایر متعلقات آن‌ها در داخل پوسته‌ی (قاب) دو قسمتی قرار دارند که به‌وسیله‌ی چهار عدد پیچ به یکدیگر متصل شده‌اند. به‌وسیله‌ی پیچ‌گوشتی تخت، پیچ‌های اتصال پوسته‌ی دو قسمتی را باز کنید. در شکل ۵۳ــ۱۲، باز کردن پیچ‌های پوسته یا قاب کیلومترشمار نشان داده شده است.

شکل ۵۳ــ۱۲

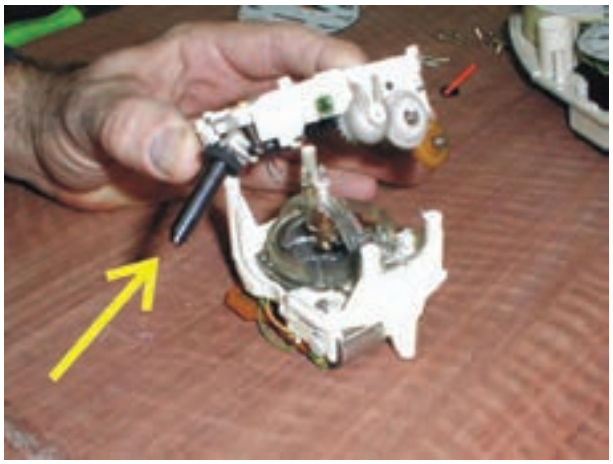

ــ پس از باز کردن پیچ‌های اتصال، قاب قسمت بالایی را با احتیاط از قاب پایینی جدا کنید. در شکل ۵۴ــ۱۲، جدا کردن دو قسمت قاب کیلومترشمار دیده می‌شود. اهرم صفرکن کیلومترشمار موقت با فلش زرد رنگ در تصویر مشخص شده است.

شکل ۵۴ــ۱۲

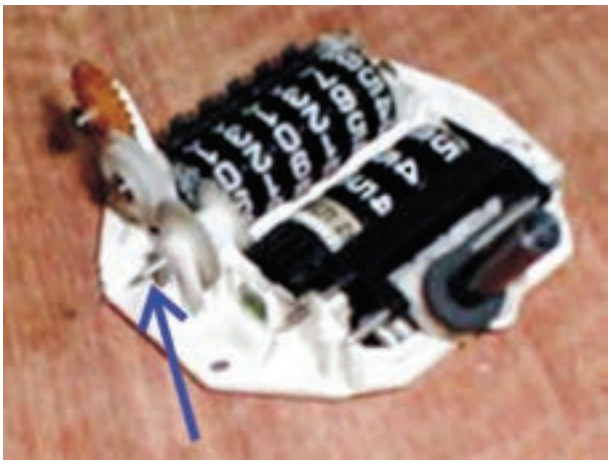

ــ چرخ‌دنده‌های کیلومترشمار و کیلومترشمار موقت را از نظر معیوب بودن (شکستگی یا ترک در چرخ‌دنده) بررسی کنید و در صورت نیاز نسبت به تعویض آن‌ها اقدام کنید. برای پیاده کردن چرخ‌دنده‌ها پین نگه‌دارنده‌ی چرخ‌دنده پایینی را از محل خود خارج نمایید و سپس چرخ‌دنده را از محل خود جدا کنید. در شکل ۵۵ــ۱۲، بیرون آوردن پین نگه‌دارنده‌ی چرخ‌دنده با فلش آبی رنگ نشان داده شده است.

شکل ۵۵ــ۱۲

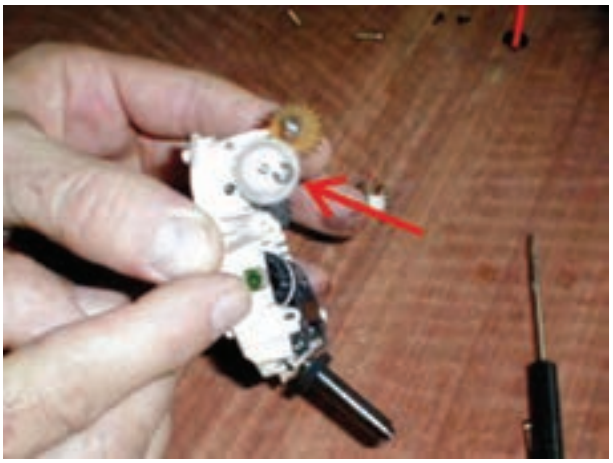

ــ برای جدا کردن و خارج نمودن سایر چرخ‌دنده‌ها، ابتدا خار فلزی ثابت‌کننده‌ی چرخ‌دنده را با استفاده از پیچ‌گوشتی تخت، از روی پین فلزی چرخ‌دنده جدا و سپس چرخ‌دنده‌ها را خارج نمایید. شکل ۵۶ــ۱۲، خار فلزی نگه‌دارنده‌ی چرخ‌دنده را پس از جدا کردن آن از روی محور چرخ‌دنده نشان می‌دهد.

شکل ۵۶ــ۱۲

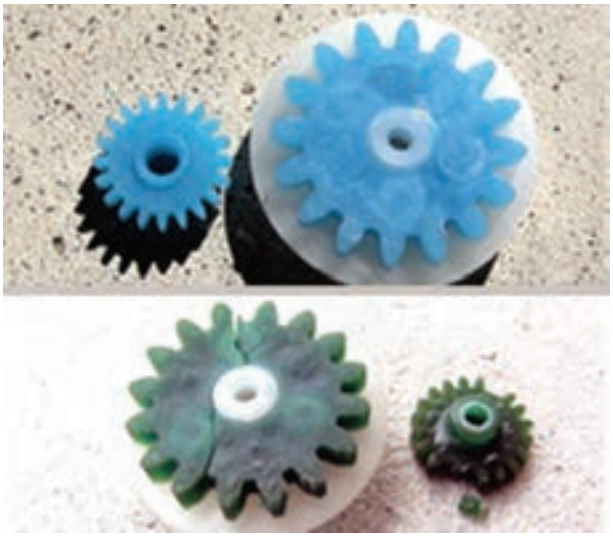

ــ عیب متداول چرخ‌دنده‌های استفاده شده در مکانیزم کیلومترشمار، ایجاد ترک در سطوح چرخ‌دنده و ساییده شدن یا شکستگی در دنده‌های آن است. در شکل ۵۷ــ۱۲، چرخ‌دنده‌های معیوب و نوع سالم آن‌ها نشان داده شده است.

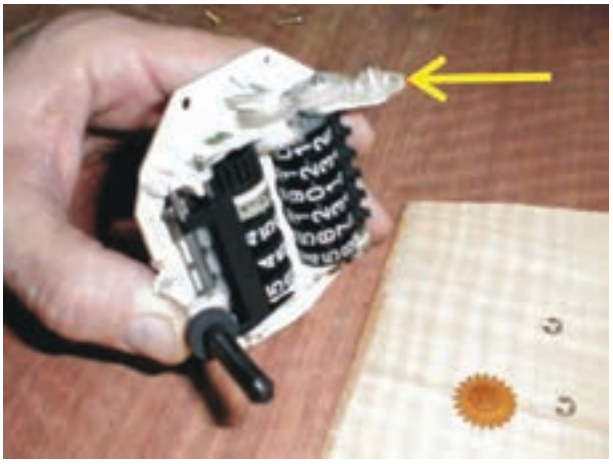

شکل ۵۷ــ۱۲

ــ پس از بررسی چرخ‌دنده‌های مکانیزم انتقال حرکت کیلومترشمار، چرخ‌دنده‌های سالم را با چرخ‌دنده‌های معیوب تعویض کنید و سپس عکس مراحل باز کردن و خارج نمودن چرخ‌دنده‌های معیوب، چرخ‌دنده‌های سالم را مجدداً نصب کنید. در شکل ۵۸ــ۱۲، تعویض چرخ‌دنده‌ی سالم با چرخ‌دنده‌ی معیوب نشان داده شده است.

ــ خارهای فلزی را در روی محور چرخ‌دنده‌ها نصب کنید.

مراحل سوار کردن نشان‌دهنده‌ها عکس مراحل پیاده کردن آن است.

شکل ۵۸ــ۱۲

آزمون پایانی (۱۲)

۱ــ با توجه به شکل وظیفه و طرز کار سرعت‌سنج خودرو را توضیح دهید.

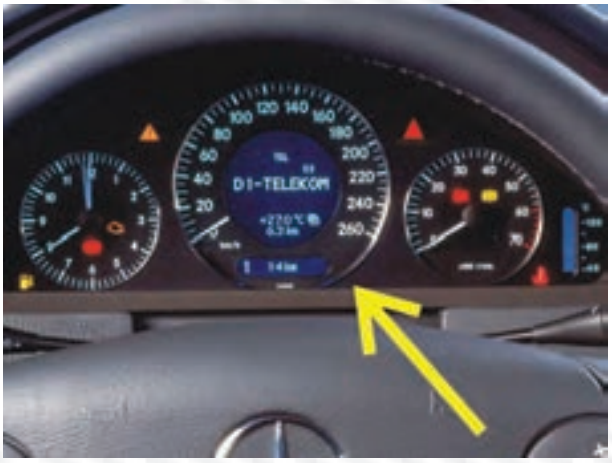

۲ــ اجزای نشان داده شده در شکل را نام ببرید.

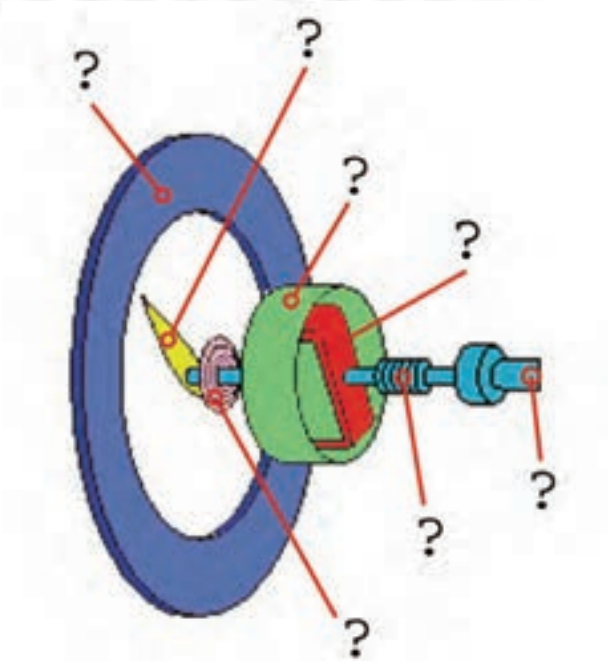

۳ــ در شکل زیر، فلش چه قسمتی را نشان می‌دهد؟ توضیح دهید.

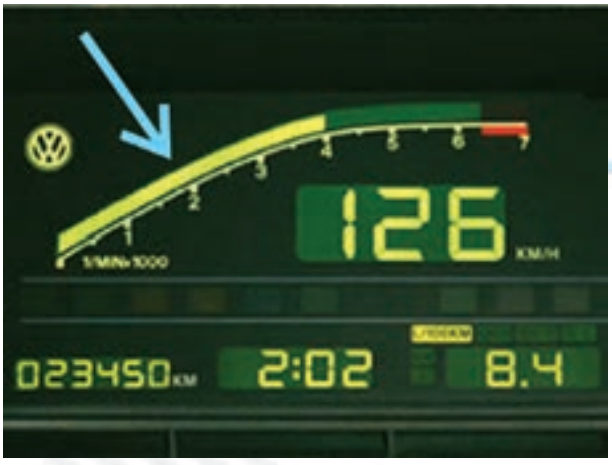

۴ــ مکانیزم کار قطعه‌ی نشان داده شده در شکل را توضیح دهید.

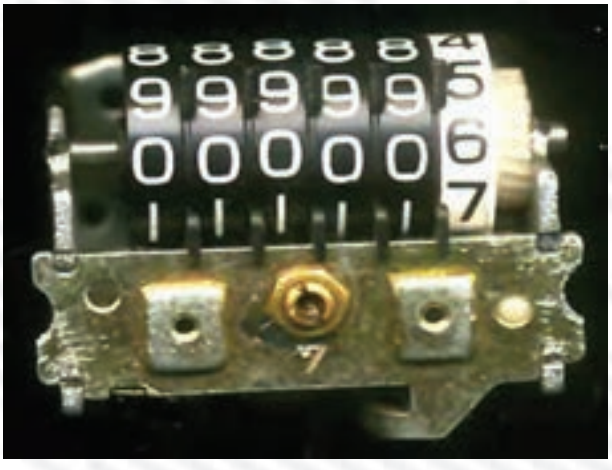

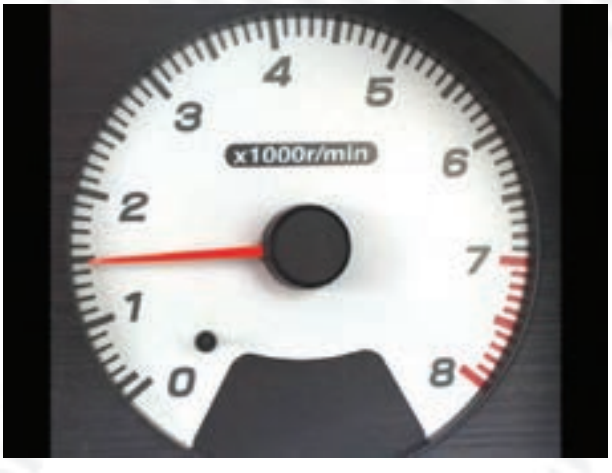

۵ــ تعداد دور موتور اندازه‌گیری شده در دورسنج شکل زیرچه‌قدر است؟

۶ــ نحوه‌ی اندازه‌گیری دور موتور خودرویی را، که فاقد دورسنج است، توضیح دهید.

واحد کار سیزدهم

توانایی آزمایش و تعویض گرم‌کن موتور دیزل

هدف کلی

آزمایش و تعویض گرم‌کن موتور دیزل

هدف‌های رفتاری: از فراگیرنده انتظار می‌رود پس از آموزش این واحد کار بتواند :

۱ــ وظیفه‌ی گرم‌کن موتور دیزل را توضیح دهد ؛
۲ــ انواع شمع و طرز کار شمع گرم‌کن موتور دیزل را نام ببرد ؛
۳ــ ساختمان شمع گرم‌کن موتور دیزل را توضیح دهد ؛
۴ــ اصول آزمایش شمع گرم‌کن موتور دیزل را توضیح دهد ؛
۵ ــ شمع گرم‌کن را پیاده و سوار کند ؛
۶ــ مدار شمع گرم‌کن را آزمایش و عیب‌یابی کند.

ساعات آموزش		
نظری	عملی	جمع
۱	۳	۴

پیش‌آزمون (۱۳)

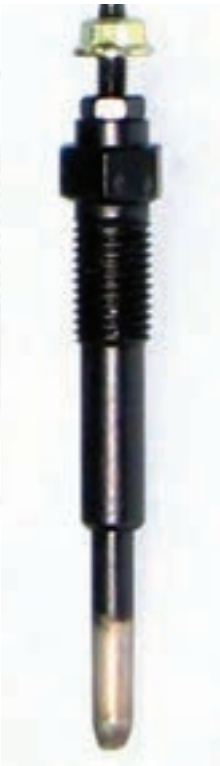

۱ــ نام و چگونگی عملکرد قطعه‌ی نشان داده شده در شکل را توضیح دهید.

۲ــ شمع گرم‌کن موتور دیزل در کدام قسمت از موتور نصب می‌شود؟

۳ــ جریان مصرفی شمع گرم‌کن موتور دیزل از کدام طریق تأمین می‌شود؟

الف ــ دینام　　ب ــ آلترناتور　　ج ــ باتری　　د ــ آلترناتور و دینام

۴ــ اتصال الکتریکی شمع گرم‌کن‌های موتور دیزل به کدام صورت اجرا می‌شود؟

الف ــ موازی　　ب ــ سری　　ج ــ سری و موازی　　د ــ هیچ‌کدام

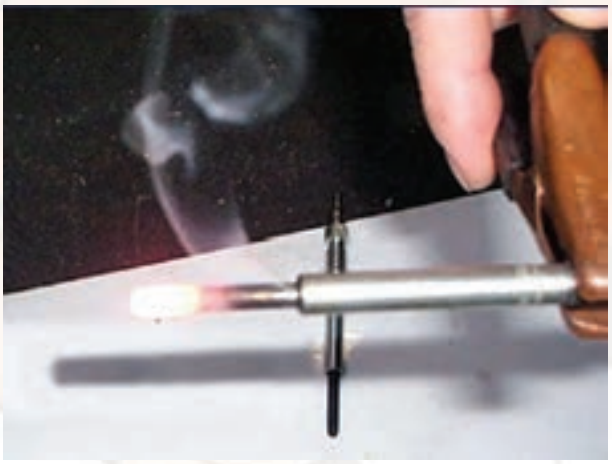

۵ــ آزمایش نشان داده شده در شکل را توضیح دهید.

۱ــ۱۳ــ شمع گرم‌کن موتور دیزل

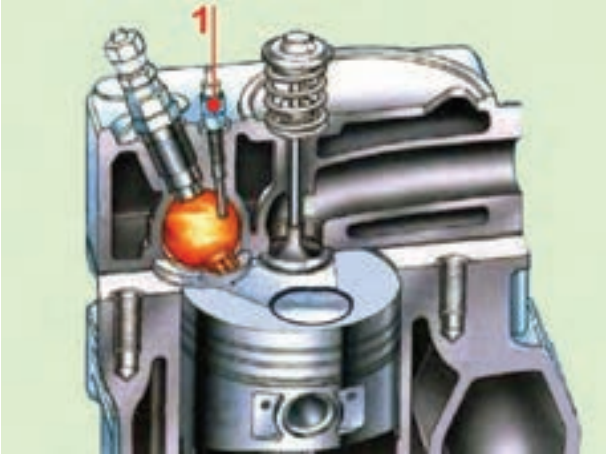

در موتورهای دیزلی با اتاق احتراق تقسیم شده (روش تزریق غیرمستقیم) به منظور راه‌اندازی سریع موتور در زمان استارت زدن، از شمع گرم‌کن استفاده می‌شود. زیرا، حرارت ایجاد شده در زمان تراکم موتور برای احتراق سوخت پاشیده شده‌ی حالت استارت، کافی نیست. شمع گرم‌کن در اتاق احتراق موتور دیزل و در مسیر پاشش سوخت قرار می‌گیرد تا هوا و سوخت محفظه‌ی احتراق گرمای لازم و مناسب برای اشتعال را داشته باشد. در شکل ۱ــ۱۳ شمع گرم‌کن موتور دیزل و نحوه‌ی قرار گرفتن آن در اتاق احتراق دیده می‌شود.

شکل ۱ــ۱۳

۲ــ۱۳ــ ساختمان شمع گرم‌کن، انواع و طرز کار آن

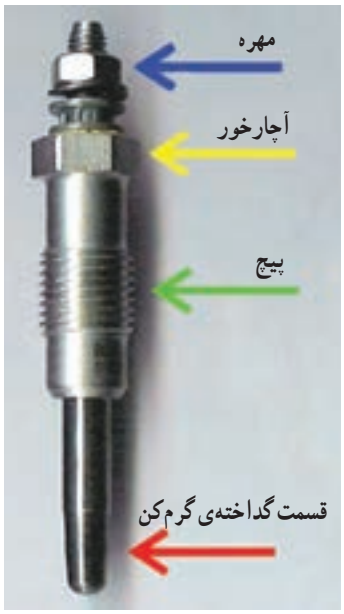

در ساختمان شمع گرم‌کن اتاق احتراق یک المنت حرارتی به‌کار رفته است که انرژی الکتریکی باتری را به انرژی حرارتی تبدیل می‌کند. حرارت ایجاد شده باعث گداخته شدن قسمت سر شمع گرم‌کن می‌شود و موضع سرخی را در مسیر پاشیده شدن سوخت به وجود می‌آورد. قسمتی از بدنه‌ی شمع گرم‌کن که روی بدنه‌ی موتور بسته می‌شود، دارای پیچ آچارخور است. قسمت بیرونی شمع گرم‌کن برای اتصال سیم یا کابل حامل جریان الکتریکی باتری (ترمینال ورودی) پیش‌بینی شده است که به وسیله‌ی مهره‌ی سر سیم کابل در روی شمع گرم‌کن ثابت می‌شود. در شکل ۲ــ۱۳، مهره‌ی ثابت‌کننده‌ی سرسیم سیم‌کشی مدار الکتریکی شمع گرم‌کن با فلش آبی رنگ، قسمت آچارخور بدنه‌ی شمع گرم‌کن با فلش زرد رنگ، دنده‌های پیچ روی بدنه‌ی گرم‌کن با فلش سبز رنگ و المنت حرارتی با فلش قرمز رنگ نشان داده شده است.

شکل ۲ــ۱۳ــ شمع گرم‌کن موتور دیزل

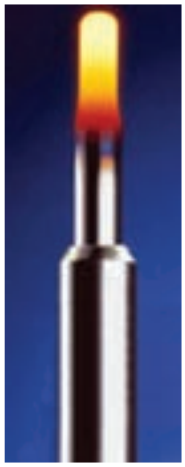

عملکرد المنت حرارتی گرم‌کن یک نوع موتور دیزل و گداخته شدن آن، هنگام برقراری جریان الکتریکی باتری، در شکل ۳ــ۱۳ نشان داده شده است.

شکل ۳ــ۱۳ــ شمع گرم‌کن در حالت گداخته بودن

طول بدنه‌ی گرم‌کن بر حسب طرح اتاق احتراق موتور به نحوی تعیین می‌گردد که سرِ گرم‌کن (قسمت گداخته) در مسیر پاشش سوخت قرار گیرد.

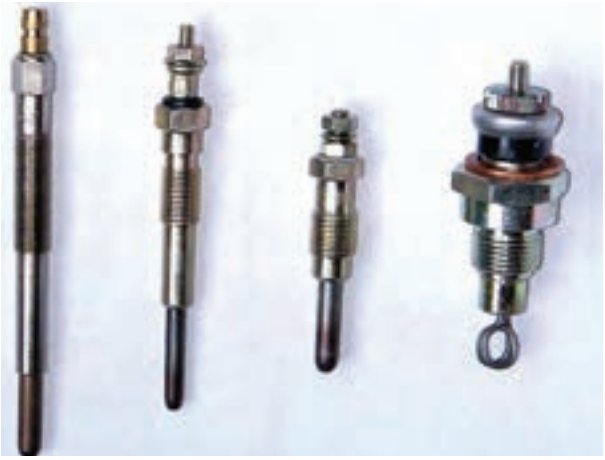

شکل ۴ـ۱۳، چند نوع شمع گرم‌کن موتور دیزل را نشان می‌دهد. لازم به توضیح است که سوخت، مستقیماً، به روی شمع گرم‌کن پاشیده نمی‌شود.

شکل ۴ـ۱۳

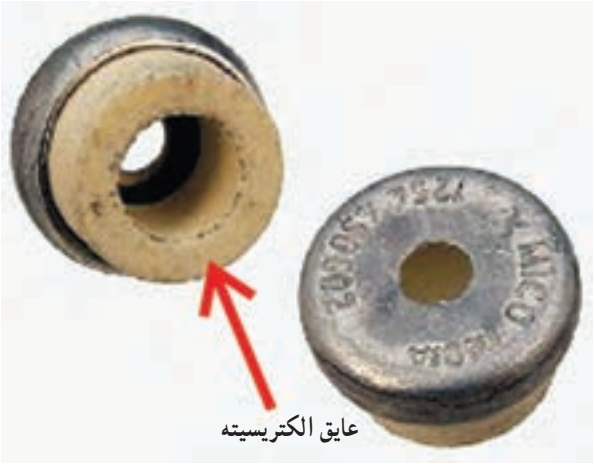

طراحی شمع گرم‌کن به گونه‌ای است که قسمت گداخته‌ی گرم‌کن نسبت به قسمت بیرونی بدنه عایق‌بندی شده است. عایق کردن دو قسمت المنت حرارتی و بدنه‌ی خارجی، به دلیل جلوگیری از اتصال بدنه شدن و نشتی گازهای حاصل از احتراق، در شمع گرم‌کن اجرا می‌شود. عمل اتصال جریان الکتریکی باتری (ترمینال مثبت شمع گرم‌کن) نیز به بدنه‌ی شمع عایق‌بندی شده است. در شکل ۵ ـ۱۳، یک نوع عایق بین ترمینال ورودی و بدنه‌ی شمع گرم‌کن دیده می‌شود.

شکل ۵ـ۱۳

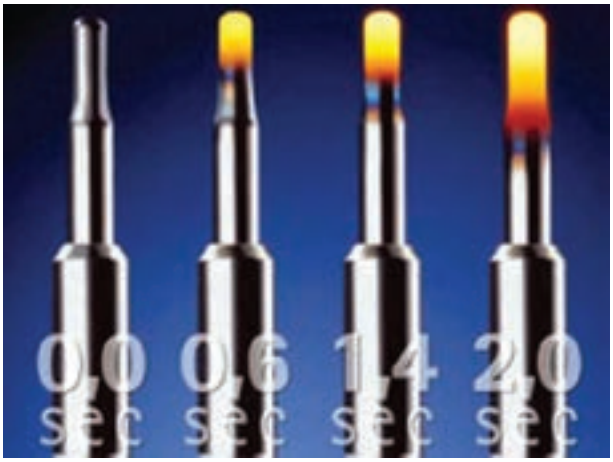

مقاومت المنت حرارتی به‌کار رفته در شمع گرم‌کن در مقابل عبور جریان الکتریکی باتری بسیار کم است. با توجه به این‌که شمع گرم‌کن برای گداخته کردن قسمت سر شمع در داخل محفظه‌ی احتراق موتور به جریان الکتریکی زیادی نیاز دارد لذا بیش‌ترین میزان مصرف از باتری به زمان برقراری مدار گرم‌کن‌ها و حالت استارت خودرو مربوط می‌شود. قسمتِ سرِ گرم‌کن برای رسیدن به دمایی معادل $860^{\circ}C$ در مدت ۲ ثانیه طراحی می‌شود. شکل ۶ـ۱۳ مراحل گداخته شدن گرم‌کن را برحسب زمان‌بندی ۲ ثانیه نشان می‌دهد.

شکل ۶ ـ۱۳ـ مراحل گداخته شدن شمع گرم‌کن در مدت ۲ ثانیه

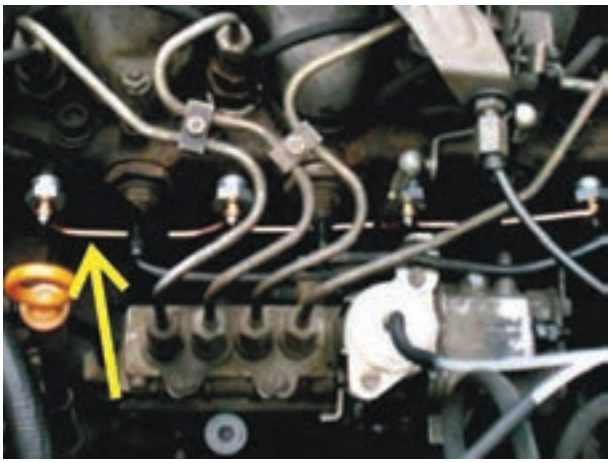

هم‌بندی یا اتصال الکتریکی شمع گرم‌کن‌های موتور دیزل به دو صورت سری یا موازی صورت می‌گیرد. شکل ۷ــ۱۳، ارتباط الکتریکی شمع گرم‌کن‌های موتور دیزلی را نشان می‌دهد که به صورت سری به یکدیگر وصل شده است. در روش اتصال موازی، سیم‌کشی جریان الکتریکی شمع گرم‌کن‌ها به صورت مستقل از هم صورت می‌گیرد.

شکل ۷ــ۱۳ــ اتصال سری شمع گرم‌کن

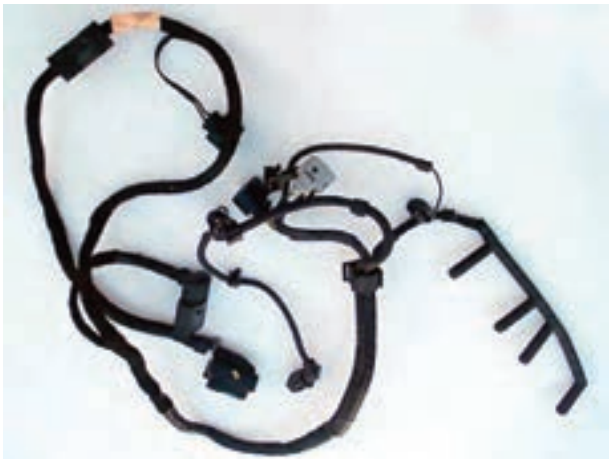

در شکل ۸ ــ۱۳، دسته سیم مدار الکتریکی شمع گرم‌کن‌های یک نوع موتور دیزل دیده می‌شود.

شکل ۸ــ۱۳

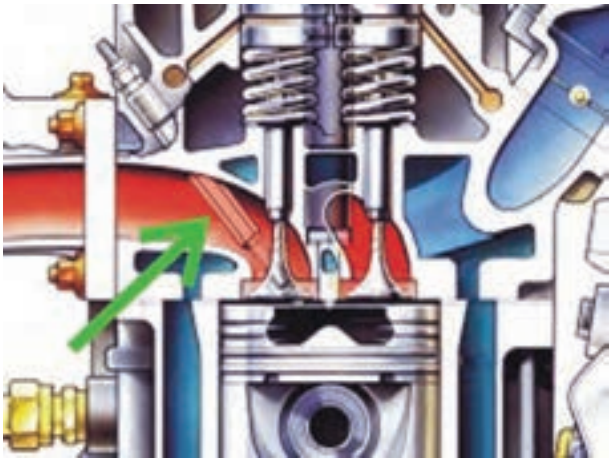

ــ در بعضی از موتورهای دیزلی، به منظور روشن شدن آسان موتور، از طرح پیش‌گرم‌کردن هوای ورودی به داخل سیلندر استفاده می‌شود. در این طرح گرم‌کن در منیفولد هوا نصب می‌شود و با برقراری جریان الکتریکی مدار گرم‌کن، دمای هوای ورودی را افزایش می‌دهد. در تصویر برش خورده از موتور دیزل شکل ۹ــ۱۳ شمع گرم‌کن نصب شده در منیفولد هوا دیده می‌شود.

شکل ۹ــ۱۳

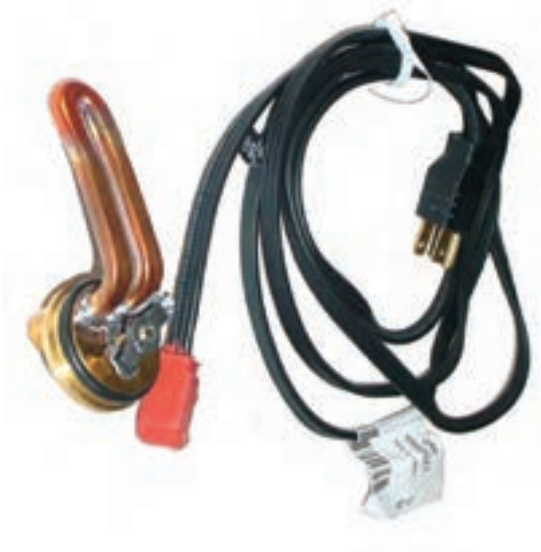

ــ طرح دیگری، که به روشن شدن موتور دیزل در هوای بسیار سرد کمک می‌کند استفاده از گرم‌کن آب موتور است. این نوع گرم‌کن روی بدنه‌ی موتور و در محل یکی از پولک‌های کانال آب بسته می‌شود. در ساختمان گرم‌کن آب از یک المنت حرارتی استفاده شده است که با ولتاژ ۱۱۰ ولت کار می‌کند. با اتصال کابل گرم‌کن به پریز برق ۱۱۰ ولتی گرمای ایجاد شده در المنت حرارتی باعث گرم شدن آب موتور و انتقال حرارت به بدنه‌ی اتاق احتراق می‌شود. در شکل ۱۰ــ۱۳، یک نوع گرم‌کن آب موتور دیزل و کابل اتصال آن نشان داده شده است.

شکل ۱۰ــ۱۳ــ گرم‌کن اب موتور

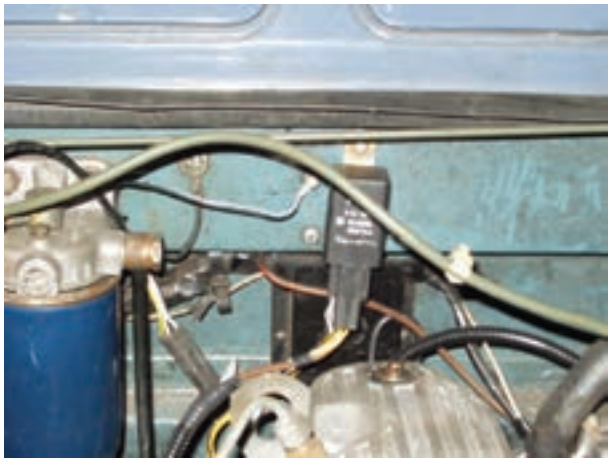

هنگام راه‌اندازی موتور با باز کردن سوییچ، جریان مصرفی شمع گرم‌کن‌ها از طریق رله‌ی مدار (شکل ۱۱ــ۱۳) برقرار می‌شود. در این حالت، لامپ تعبیه شده در پانل جلوی راننده روشن می‌شود و برقراری جریان الکتریکی به شمع گرم‌کن‌ها را نشان می‌دهد. پس از گداخته شدن گرم‌کن‌ها و ایجاد گرمای لازم برای احتراق سوخت در اتاق احتراق موتور دیزل، مدار لامپ اعلام وضعیت قطع می‌شود. با خاموش شدن لامپ، راننده استارت می‌زند و موتور به راحتی روشن می‌شود.

شکل ۱۱ــ۱۳

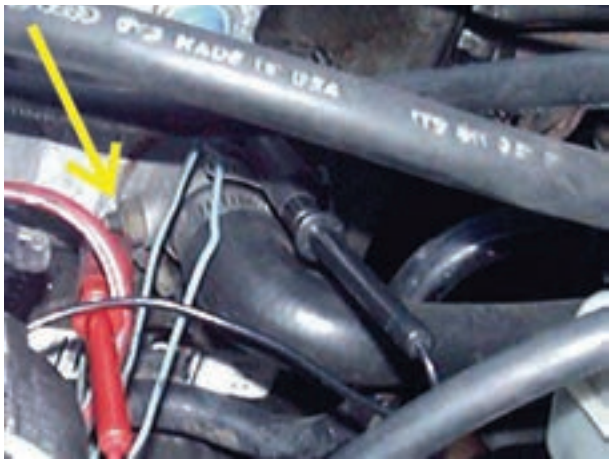

در بعضی از موتورهای دیزلی، مدت زمان برقراری جریان الکتریکی به شمع گرم‌کن‌ها به وسیله‌ی سنسور حرارتی نصب شده در مدار آب موتور کنترل می‌شود. عملکرد سنسور، متناسب با درجه‌ی حرارت آب موتور، اجرا می‌شود. در شکل ۱۲ــ۱۳، سنسور حرارتی نصب شده در انتهای سر سیلندر خودرو (محل اتصال شیلنگ بخاری) دیده می‌شود.

شکل ۱۲ــ۱۳

۳ــ۱۳ــ دستورالعمل پیاده و سوار کردن، آزمایش و عیب‌یابی شمع گرم‌کن:

زمان : ۳ساعت

وسایل لازم:

آچار تخت و رینگی، خودروی دیزلی، مولتی‌متر یا اهم‌متر، منبع تغذیه (دستگاه شارژ)

برای پیاده کردن و آزمایش شمع گرم‌کن به ترتیب زیر عمل کنید :

ــ کابل اتصال بدنه‌ی باتری را جدا کنید.

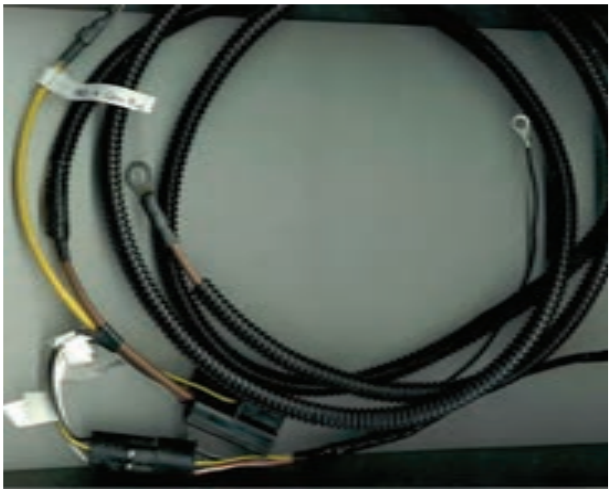

ــ به وسیله‌ی آچار تخت، مهره‌ی روی شمع گرم‌کن را باز و کابل الکتریکی را جدا کنید. این عمل را برای تمامی شمع گرم‌کن‌ها تکرار و سیم و کابل‌های مدار را ازنظر پوسیدگی عایق‌ها کنترل کنید و در صورت نیاز، آن‌ها را تعویض نمایید. در شکل ۱۳ــ۱۳، سیم‌های مدار الکتریکی شمع گرم‌کن‌های یک نوع خودرو نشان داده شده است.

شکل ۱۳ــ۱۳

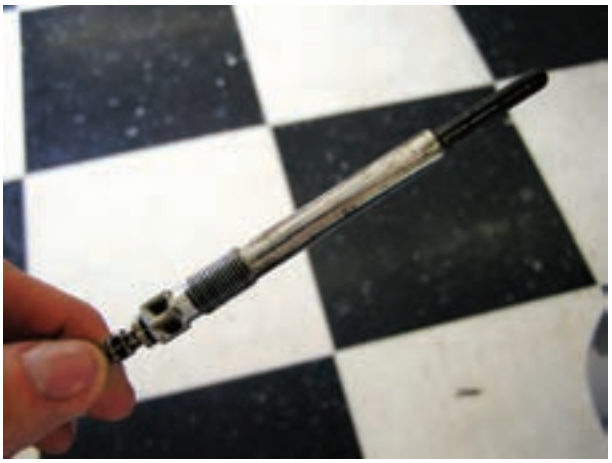

ــ شمع گرم‌کن را با آچار رینگی باز کنید و آن را از روی بدنه‌ی موتور خارج سازید. این عمل را برای تمامی شمع گرم‌کن‌ها تکرار و سپس آن‌ها را به‌طور کامل تمیز کنید. شکل ۱۴ــ۱۳ گرم‌کن باز شده‌ی یک نوع خودرو را نشان می‌دهد.

شکل ۱۴ــ۱۳

برای آزمایش سالم بودن المنت حرارتی شمع گرم‌کن به ترتیب زیر عمل کنید :

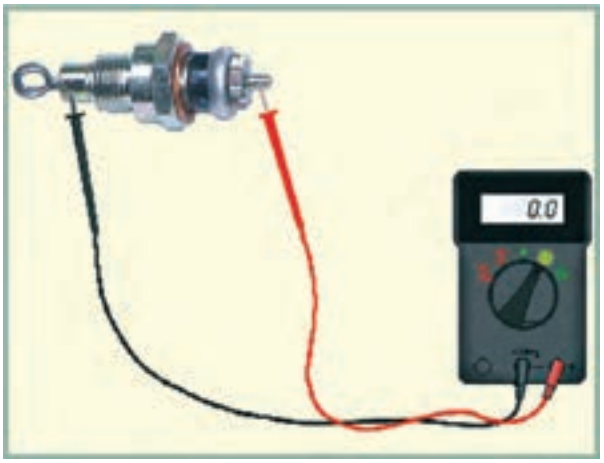

ــ سلکتور اهم‌متر را برای اندازه‌گیری اهم تنظیم کنید. سیم مثبت اهم‌متر را به ترمینال ورودی جریان شمع گرم‌کن و سیم منفی اهم‌متر را به بدنه‌ی شمع گرم‌کن متصل کنید (شکل ۱۵ــ۱۳). علامت (∞) نشانه‌ی قطع بودن المنت حرارتی و مقدار اندازه‌گیری شده (صفر) دلیل سالم بودن المنت حرارتی شمع گرم‌کن است. این آزمایش را می‌توانید با لامپ آزمایش نیز اجرا کنید.

شکل ۱۵ــ۱۳ــ آزمایش اتصال بدنه‌ی شمع گرم‌کن

برای آزمایش عملکرد المنت حرارتی شمع گرم‌کن به ترتیب زیر عمل کنید :

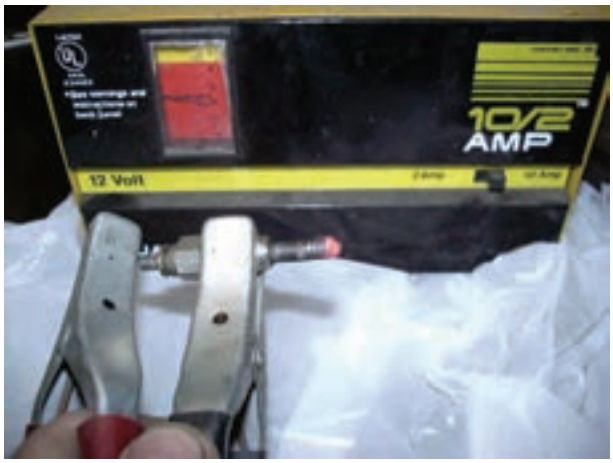

ــ آمپر خروجی دستگاه شارژ ۱۲ولتی (منبع تغذیه) را روی ۱۰ آمپر تنظیم کنید (شکل ۱۶ــ۱۳).

ــ بدنه‌ی شمع گرم‌کن را بین گیره‌ی کابل منفی دستگاه قرار دهید.

ــ به مدّت ۲ ثانیه اتصال کابل مثبت دستگاه را با ترمینال ورودی شمع گرم‌کن برقرار کنید. گداخته شدن سر شمع گرم‌کن نشانه‌ی سالم بودن آن است.

شکل ۱۶ــ۱۳ــ آزمایش سالم بودن المنت حرارتی شمع گرم‌کن

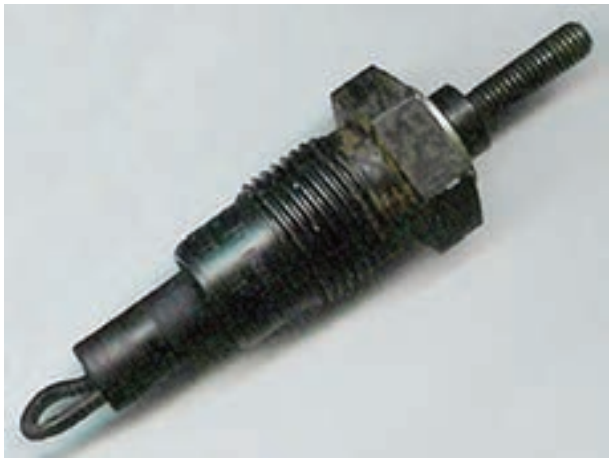

در غیر این‌صورت شمع گرم‌کن معیوب است و باید آن را با شمع نو (سالم) و با همان مشخصات تعویض کنید. در شکل ۱۷ــ۱۳ یک نوع شمع گرم‌کن معیوب دیده می‌شود.

ــ آزمایش را برای تمامی شمع گرم‌کن‌های موتور تکرار و نتیجه را بررسی کنید.

مراحل بستن (سوار کردن) شمع‌گرم‌کن عکس باز کردن آن است. در هنگام بستن شمع‌گرم‌کن، مقدار گشتاور سفت کردن پیچ گرم‌کن را مطابق با اندازه‌ی تعیین شده از طرف کارخانه‌ی سازنده درنظر بگیرید.

شکل ۱۷ــ۱۳

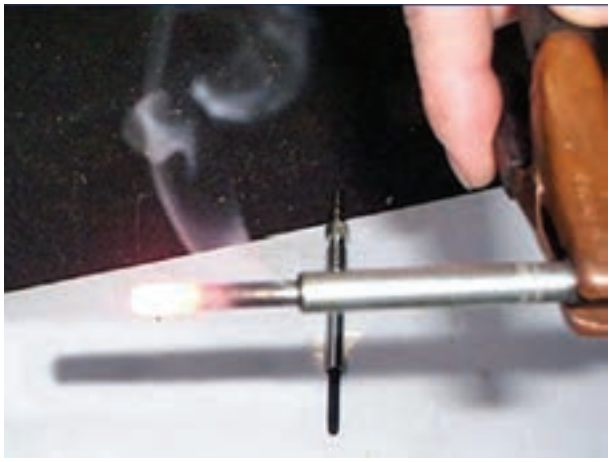

در شکل ۱۸ــ۱۳، آزمایش شمع گرم‌کن پرقدرت یک نوع خودروی دیزلی دیده می‌شود.

شکل ۱۸ــ۱۳

برای اطمینان از سالم بودن المنت حرارتی شمع گرم‌کن در روی موتور به ترتیب زیر عمل کنید :

ــ سلکتور مولتی‌متر را برای اندازه‌گیری اهم تنظیم کنید.

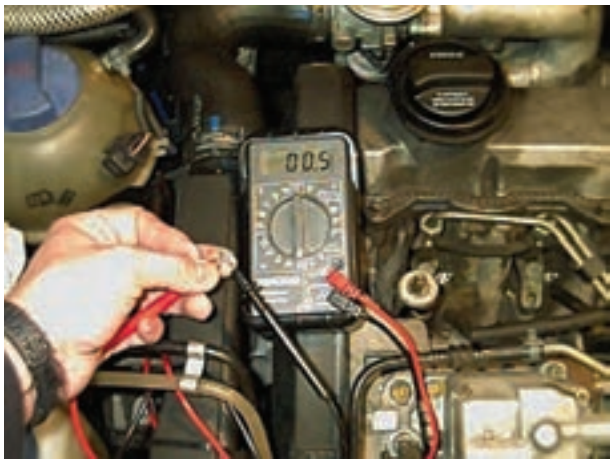

ــ سیم‌های مثبت و منفی اهم‌متر را به هم متصل کنید و در صورت اندازه‌گیری حداقل اهم (خطای دستگاه)، مقدار اندازه‌گیری شده را یادداشت کنید (شکل ۱۹ــ۱۳).

شکل ۱۹ــ۱۳

ــ کابل اتصال کلیه‌ی شمع گرم‌کن‌ها را جدا کنید.

ــ محل مناسبی را برای اتصال سیم منفی (سیاه رنگ) مولتی‌متر انتخاب و مولتی‌متر را اتصال بدنه کنید.

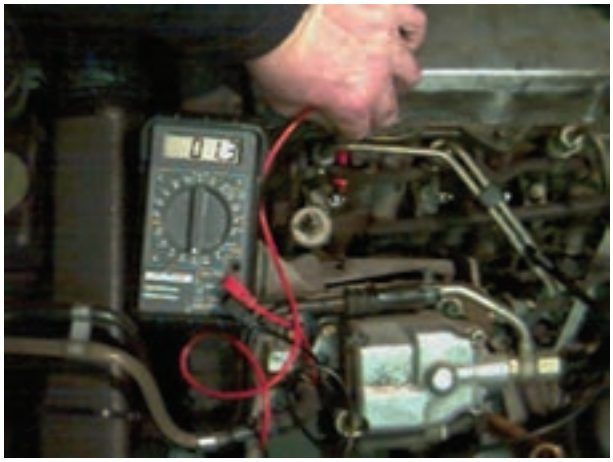

ــ سیم مثبت (قرمز رنگ) مولتی‌متر را به ورودی شمع گرم‌کن متصل و مقدار اهم اندازه‌گیری شده را یادداشت کنید (شکل ۲۰ــ۱۳).

با کم کردن خطای اوّلیه از مقدار اندازه‌گیری شده، مقدار مقاومت المنت حرارتی شمع گرم‌کن سیلندر اوّل موتور را به‌دست آورید.

شکل ۲۰ــ۱۳

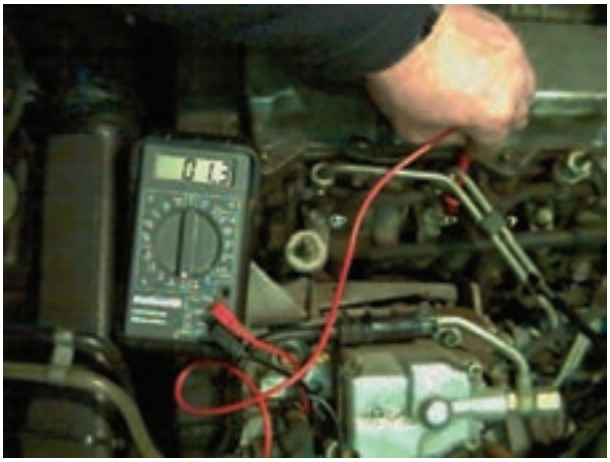

ــ برای اندازه‌گیری مقدار مقاومت المنت حرارتی شمع گرم‌کن سیلندر دوم موتور نیز مانند مرحله‌ی قبل اتصال سیم مثبت مولتی‌متر را با شمع گرم‌کن برقرار و مقدار اهم اندازه‌گیری شده را یادداشت کنید (شکل ۲۱ــ۱۳). مقدار حقیقی مقاومت المنت حرارتی شمع گرم‌کن را، با احتساب مقاومت حالت تنظیم دستگاه، محاسبه کنید.

شکل ۲۱ــ۱۳ــ اندازه‌گیری مقاومت شمع گرم‌کن سیلندر دوم موتور

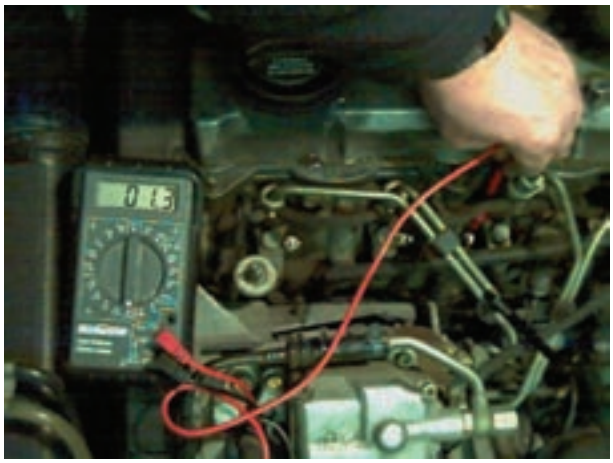

ــ برای اندازه‌گیری مقاومت المنت حرارتی شمع گرم‌کن سیلندر سوم موتور نیز سیم مثبت مولتی‌متر را به ترمینال مثبت شمع گرم‌کن متصل کنید. مقدار اهم اندازه‌گیری شده را یادداشت و مقدار حقیقی مقاومت در شمع گرم‌کن را محاسبه کنید (شکل ۲۲ــ۱۳). مقایسه‌ی مقادیر اندازه‌گیری شده نشان‌دهنده‌ی یک‌سان بودن مقاومت الکتریکی المنت‌های حرارتی سیلندرهای شماره‌ی (۱) و شماره‌ی (۲) و شماره‌ی (۳) موتور است.

شکل ۲۲ــ۱۳

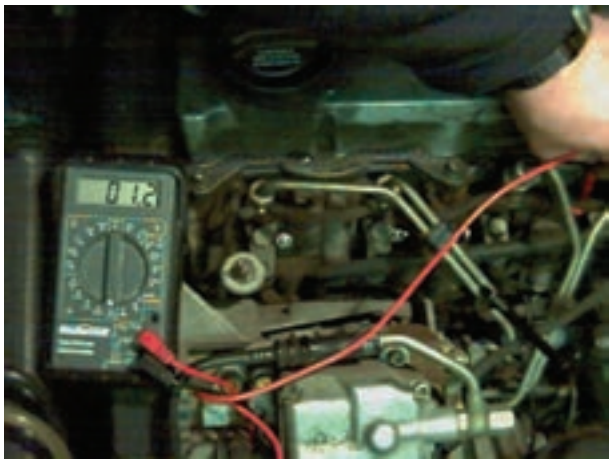

ــ برای اندازه‌گیری مقاومت المنت حرارتی شمع گرم‌کن سیلندر چهارم موتور نیز عملیات قبل را تکرار کنید و مقدار مقاومت اندازه‌گیری شده را یادداشت و مقاومت المنت حرارتی را محاسبه کنید (شکل ۲۳ــ۱۳).

بررسی نتایج به‌دست آمده از آزمایش، متفاوت بودن مقدار اهم اندازه‌گیری سیلندرهای ۱، ۲ و ۳ با سیلندر چهارم موتور را نشان می‌دهد. با مراجعه به دفترچه‌ی راهنمای خودرو توصیه‌های ارائه شده را به‌کار ببندید.

شکل ۲۳ــ ۱۳ــ اندازه‌گیری مقاومت شمع گرم‌کن سیلندر چهارم

ــ برای آزمایش سالم بودن سنسور حرارتی موتور دیزل به ترتیب زیر عمل کنید :

ــ سلکتور دستگاه را برای اندازه‌گیری کیلواهم تنظیم کنید.

ــ سیم منفی اهم‌متر را اتصال بدنه کنید.

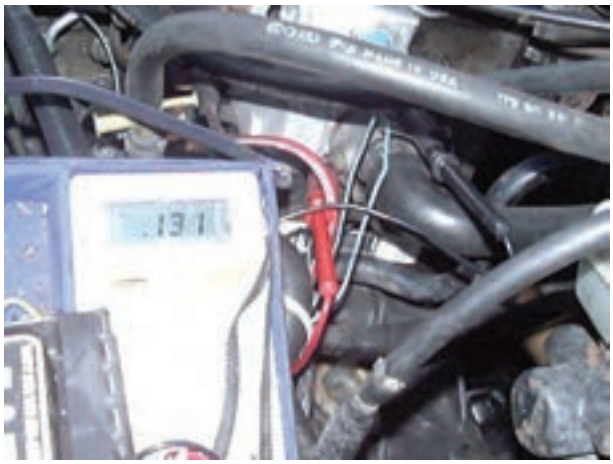

ــ سیم مثبت اهم‌متر را به ترمینال مثبت سنسور حرارتی وصل کنید (شکل ۲۴ــ۱۳). این آزمایش را در حالت سرد بودن موتور اجرا کنید.

ــ مقدار اهم اندازه‌گیری شده را یادداشت کنید.

شکل ۲۴ــ۱۳

ــ سوییچ را باز کنید تا مدار الکتریکی شمع گرم‌کن‌ها برقرار شود (در این حالت لامپ روی پانل جلو راننده روشن می‌شود).

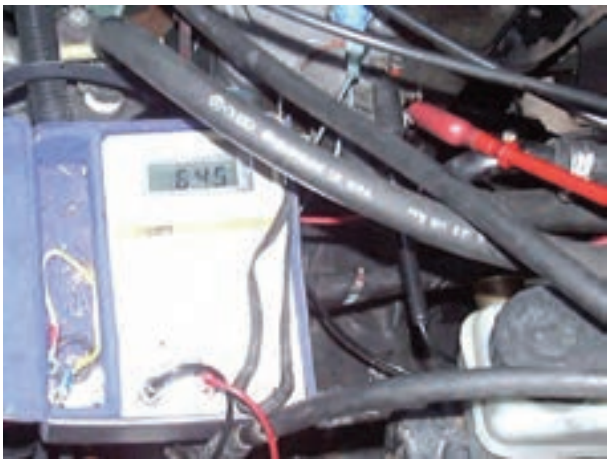

ــ پس از فراهم شدن حالت استارت (خاموش شدن لامپ پانل جلوی راننده)، مقاومت سنسور حرارتی را اندازه‌گیری کنید. در شکل ۲۵ــ۱۳، اندازه‌گیری مقدار مقاومت سنسور حرارتی به‌وسیله‌ی اهم‌متر دیده می‌شود.

تفاوت در مقادیر اندازه‌گیری شده نشان‌دهنده‌ی سالم بودن (کار کردن) سنسور حرارتی موتور است.

شکل ۲۵ــ۱۳

برای آزمایش رله‌ی مدار گرم‌کن‌ها به ترتیب زیر اقدام کنید:

ــ سلکتور ولت‌متر را برای اندازه‌گیری ولت تنظیم کنید.

ــ سیم منفی (سیاه رنگ) ولت‌متر را اتصال بدنه کنید.

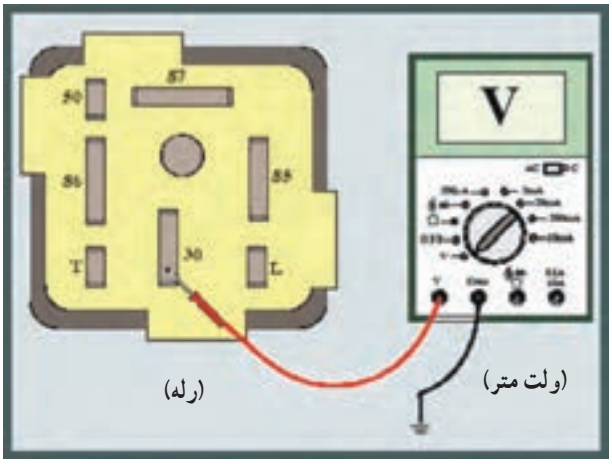

ــ سیم مثبت (قرمز رنگ) ولت‌متر را به ترمینال (۳۰) رله متصل کنید. این ترمینال در همه‌ی شرایط ولتاژ باتری را نشان می‌دهد. در شکل ۲۶ــ۱۳، نحوه‌ی آزمایش و اندازه‌گیری ولتاژ در ترمینال شماره‌ی ۳۰ رله دیده می‌شود.

شکل ۲۶ــ۱۳

ــ سیم مثبت ولت‌متر را به ترمینال ۵۰ رله متصل و سیم منفی دستگاه را اتصال بدنه کنید. در حالت استارت زدن، ولت‌متر ولتاژ جریان مدار استارتر را نشان می‌دهد.

ــ سیم مثبت ولت‌متر را به ترمینال (۸۶) رله وصل کنید. در حالت باز بودن، سوییچ دارای ولتاژ باتری است.

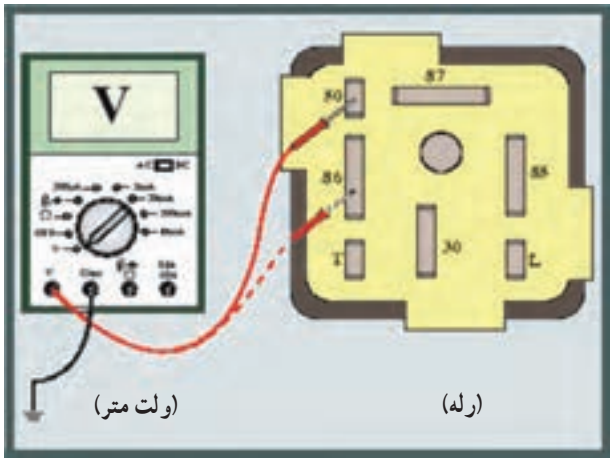

در شکل شماتیک ۲۷ــ۱۳، نحوه‌ی اندازه‌گیری ولتاژ در دو حالت ذکر شده دیده می‌شود.

شکل ۲۷ــ۱۳

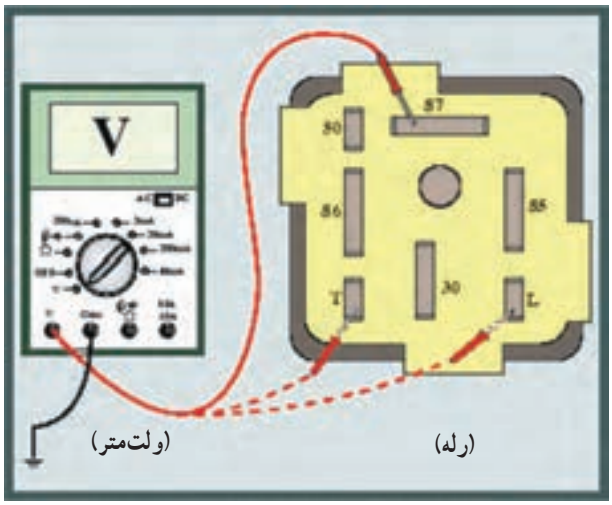

ــ سیم مثبت ولت‌متر را به ترمینال (۸۷) رله وصل کنید. در حالت برقراری مدار گرم‌کن‌ها این ترمینال دارای ولتاژ است. در شکل ۲۸ــ۱۳، نحوه‌ی آزمایش به‌صورت شماتیک نشان داده شده است.

ــ ترمینال L رله‌ی جریان لامپ پانل جلوی راننده را تأمین می‌کند و ترمینال T رله‌ی جریان ورودی از سنسور حرارتی را دریافت می‌کند. با اتصال ولت‌متر در زمان برقراری جریان مدار، ولتاژ قابل اندازه‌گیری است (ترمینال (۸۵) رله‌ی اتصال بدنه است).

شکل ۲۸ــ۱۳

آزمون پایانی (۱۳)

۱ــ وظیفه‌ی شمع گرم‌کن در موتور دیزل چیست؟

الف ــ پیش گرم‌کن محفظه‌ی احتراق　　ب ــ تبدیل انرژی

ج ــ احتراق سوخت　　د ــ انفجار در سوخت

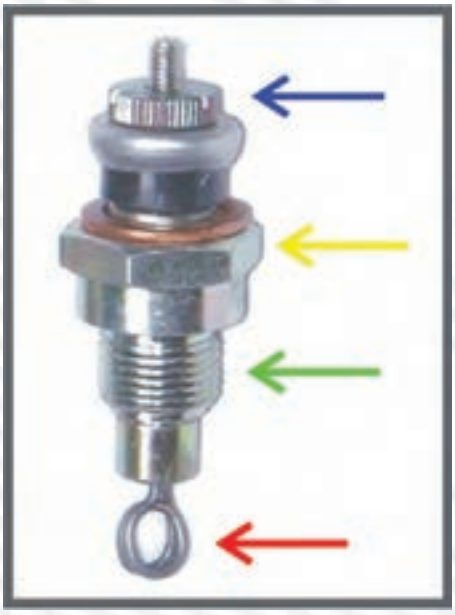

۲ــ با توجه به شکل، اجزای ساختمان شمع گرم‌کن را نام ببرید.

۳ــ شمع گرم‌کن‌ها به چند طریق در مدار الکتریکی قرار می‌گیرند؟ شکل زیر، کدام نوع اتصال شمع گرم‌کن‌ها را نشان می‌دهد؟

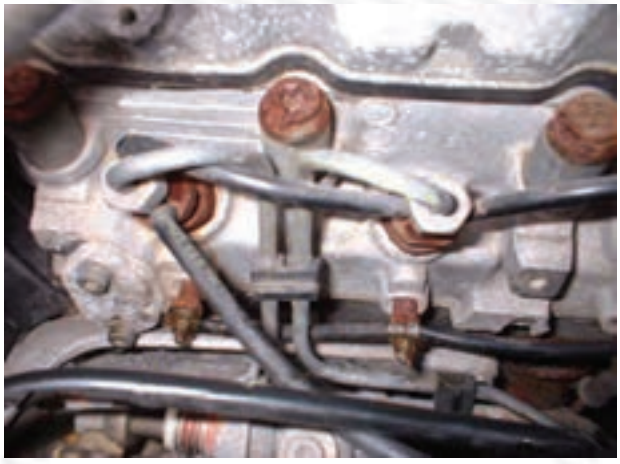

۴ــ کاربرد قطعه‌ی نشان داده شده در شکل را توضیح دهید.

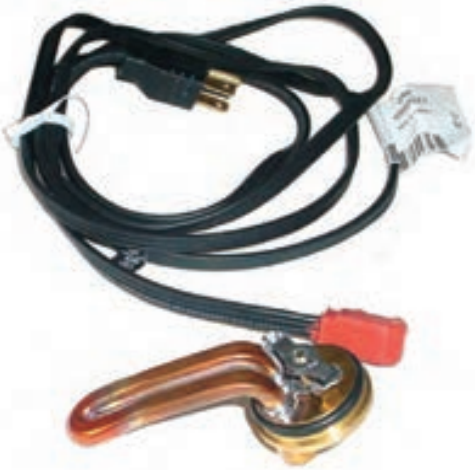

۵ ــ وظیفه‌ی سنسور حرارتی مدار گرم‌کن نشان داده شده در شکل را توضیح دهید.

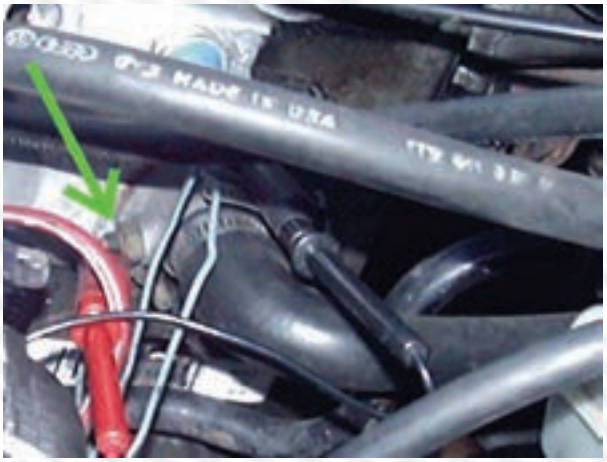

۶ــ در شکل زیر چه آزمایشی اجرا می‌شود؟ نحوه‌ی آزمایش را توضیح دهید.

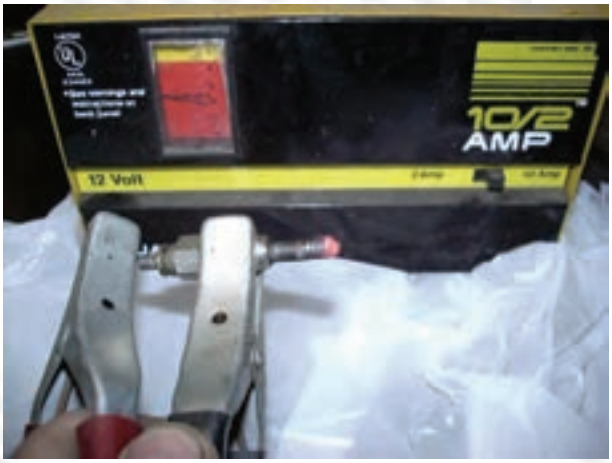

۷ــ آزمایش شکل زیر را توضیح دهید.

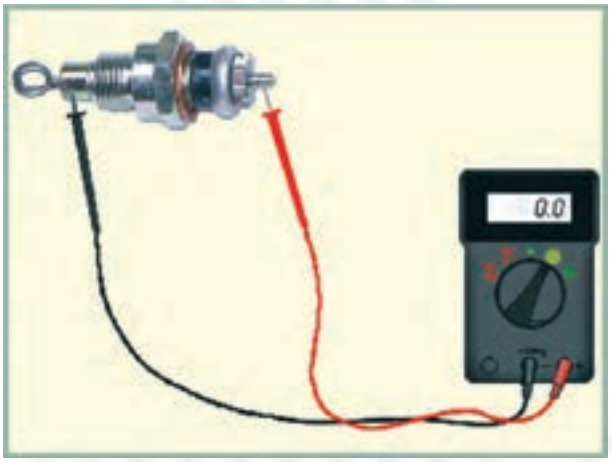

۸ ــ نحوه‌ی آزمایش سالم بودن سنسور حرارتی را توضیح دهید.

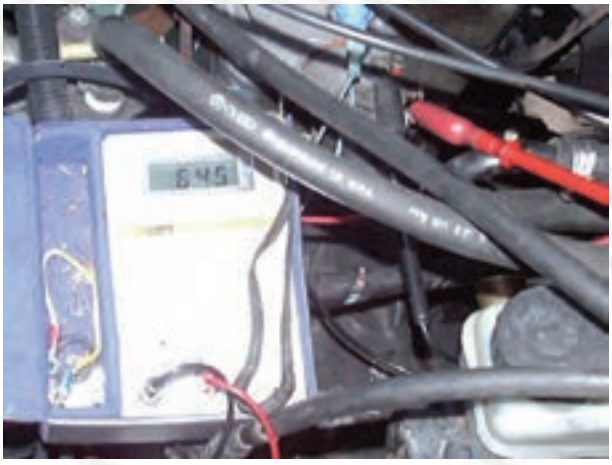

منابع و مآخذ

۱ــ مدارهای الکتریکی خودرو ــ جلد اول ــ وزارت آموزش و پرورش
۲ــ مدارهای الکتریکی خودرو ــ جلد دوم ــ وزارت آموزش و پرورش